Um Curso de Geometria Analítica e Álgebra Linear

Reginaldo J. Santos
Departamento de Matemática-ICEx
Universidade Federal de Minas Gerais
http://www.mat.ufmg.br/~regi

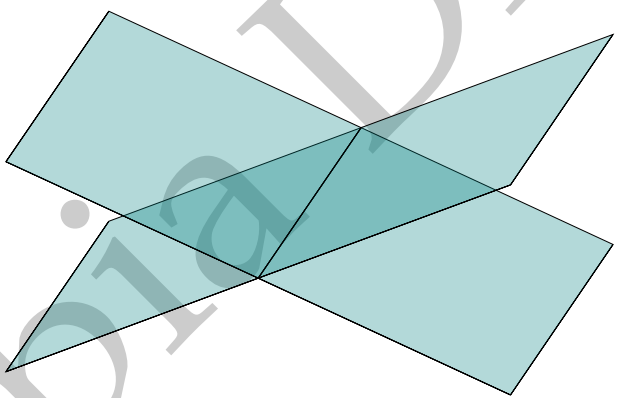

Imprensa Universitária da UFMG - Belo Horizonte
Julho 2014

Cópia Digital

Um Curso de Geometria Analítica e Álgebra Linear
Copyright © 2017 by Reginaldo J. Santos (2017.4.5)

Nenhuma parte desta publicação poderá ser reproduzida por qualquer meio sem a prévia autorização, por escrito, do autor.

Editor, Coordenador de Revisão, Supervisor de Produção, Capa e Ilustrações:
Reginaldo J. Santos

ISBN 85-7470-006-1

Ficha Catalográfica

Santos, Reginaldo J.
S237u Um Curso de Geometria Analítica e Álgebra Linear / Reginaldo J. Santos - Belo Horizonte: Imprensa Universitária da UFMG, 2017.

1. Álgebra Linear 2. Geometria Analítica I. Título

CDD: 512.5
516.3

Cópia Digital

Sumário

Apresentação vii

1 Matrizes e Sistemas Lineares 1
- 1.1 Matrizes . . . 1
  - 1.1.1 Operações com Matrizes . . . 3
  - 1.1.2 Propriedades da Álgebra Matricial . . . 9
  - 1.1.3 Aplicação: Cadeias de Markov . . . 15
  - Exercícios . . . 17
  - Apêndice I: Notação de Somatório . . . 28
- 1.2 Sistemas de Equações Lineares . . . 30
  - 1.2.1 Método de Gauss-Jordan . . . 34
  - 1.2.2 Matrizes Equivalentes por Linhas . . . 44
  - 1.2.3 Sistemas Lineares Homogêneos . . . 47
  - 1.2.4 Aplicação: Cadeias de Markov . . . 49
  - 1.2.5 Matrizes Elementares (opcional) . . . 51
  - Exercícios . . . 57

2 Inversão de Matrizes e Determinantes 69
- 2.1 Matriz Inversa . . . 69
  - 2.1.1 Propriedades da Inversa . . . 71
  - 2.1.2 Matrizes Elementares e Inversão (opcional) . . . 74

Cópia Digital

2.1.3 Método para Inversão de Matrizes . . . 77
2.1.4 Aplicação: Interpolação Polinomial . . . 88
2.1.5 Aplicação: Criptografia . . . 91
Exercícios . . . 93
2.2 Determinantes . . . 98
2.2.1 Propriedades do Determinante . . . 103
2.2.2 Matrizes Elementares e o Determinante (opcional) . . . 117
Exercícios . . . 119
Apêndice II: Demonstração do Teorema 2.11 . . . 124

3 Vetores no Plano e no Espaço 130
3.1 Soma de Vetores e Multiplicação por Escalar . . . 132
Exercícios . . . 154
3.2 Produto Escalar e Projeção Ortogonal . . . 162
3.2.1 Norma e Produto Escalar . . . 162
3.2.2 Projeção Ortogonal . . . 171
Exercícios . . . 175
3.3 Produtos Vetorial e Misto . . . 178
3.3.1 Produto Vetorial . . . 178
3.3.2 Produto Misto . . . 190
Exercícios . . . 199
Apêndice III: Demonstração do item (e) do Teorema 3.5 . . . 203

4 Retas e Planos 206
4.1 Equações do Plano . . . 206
4.1.1 Equação Geral . . . 206
4.1.2 Equações Paramétricas . . . 220
Exercícios . . . 222
4.2 Equações da Reta . . . 224
4.2.1 Equações Paramétricas e Equação Vetorial . . . 224
4.2.2 Equações na Forma Simétrica . . . 237

Cópia Digital

Exercícios . . . 241
4.3 Ângulos e Distâncias . . . 245
4.3.1 Ângulos . . . 245
4.3.2 Distâncias . . . 256
Exercícios . . . 271

5 Espaços $\mathbb{R}^n$ 278
5.1 Independência Linear . . . 278
5.1.1 Os Espaços $\mathbb{R}^n$ . . . 278
5.1.2 Combinação Linear . . . 282
5.1.3 Independência Linear . . . 289
5.1.4 Posições Relativas de Retas e Planos . . . 300
Exercícios . . . 306
5.2 Subespaços, Base e Dimensão . . . 308
Exercícios . . . 328
Apêndice IV: Outros Resultados . . . 333
5.3 Produto Escalar em $\mathbb{R}^n$ . . . 341
5.3.1 Produto Interno . . . 341
5.3.2 Bases Ortogonais e Ortonormais . . . 351
Exercícios . . . 356
5.4 Mudança de Coordenadas . . . 359
5.4.1 Rotação . . . 368
5.4.2 Translação . . . 370
5.4.3 Aplicação: Computação Gráfica - Projeção Ortográfica . . . 371
Exercícios . . . 379

6 Diagonalização 384
6.1 Diagonalização de Matrizes . . . 384
6.1.1 Motivação . . . 384
6.1.2 Autovalores e Autovetores . . . 386
6.1.3 Diagonalização . . . 396

Cópia Digital

6.1.4 Aplicação: Cadeias de Markov . . . 404
Exercícios . . . 409
6.2 Diagonalização de Matrizes Simétricas . . . 415
6.2.1 Motivação . . . 415
6.2.2 Matrizes Ortogonais . . . 417
Exercícios . . . 423
Apêndice V: Autovalores Complexos . . . 426
6.3 Aplicação: Identificação de Cônicas . . . 430
6.3.1 Elipse . . . 430
6.3.2 Hipérbole . . . 440
6.3.3 Parábola . . . 448
Exercícios . . . 465

RESPOSTAS DOS EXERCÍCIOS 486

BIBLIOGRAFIA 643

ÍNDICE ALFABÉTICO 647

Cópia Digital

Apresentação

Este texto cobre o material para um curso de um semestre de Geometria Analítica e Álgebra Linear ministrado nos primeiros semestres para estudantes da área de Ciências Exatas. O texto pode, mas **não** é necessário, ser acompanhado de um programa como o MATLAB® * ou o Maxima.

O conteúdo é dividido em seis capítulos. O Capítulo 1 trata das matrizes e sistemas lineares. Aqui todas as propriedades da álgebra matricial são demonstradas. A resolução de sistemas lineares é feita usando somente o método de Gauss-Jordan (transformando a matriz até que ela esteja na forma escalonada reduzida). Este método requer mais trabalho do que o método de Gauss (transformando a matriz, apenas, até que ela esteja na forma escalonada). Ele foi o escolhido, por que também é usado no estudo da inversão de matrizes no Capítulo 2. Neste Capítulo é também estudado o determinante, que é definido usando cofatores. As demonstrações dos resultados deste capítulo podem ser, a critério do leitor, feitas somente para matrizes 3×3.

O Capítulo 3 trata de vetores no plano e no espaço. Os vetores são definidos de forma geométrica, assim como a soma e a multiplicação por escalar. São provadas algumas propriedades geometricamente. Depois são introduzidos sistemas de coordenadas de forma natural sem a necessidade da definição de base. Os produtos escalar e vetorial são definidos também geometricamente. O Capítulo 4 trata de retas e planos no espaço. São estudados ângulos e distâncias entre retas e planos.

O Capítulo 5 cobre a teoria dos espaços $\mathbb{R}^n$. O conceito de dependência e independência linear é introduzido de forma algébrica, acompanhado da interpretação geométrica para os casos de $\mathbb{R}^2$ e $\mathbb{R}^3$. Aqui são estudadas as posições relativas de retas e planos como uma aplicação do conceito de dependência linear. São

*MATLAB® é marca registrada de The Mathworks, Inc.

Cópia Digital

também tratados os conceitos de geradores e de base de subespaços. São abordados também o produto escalar e bases ortonormais. O Capítulo é terminado com mudança de coordenadas, preparando para o Capítulo de diagonalização.

O Capítulo 6 traz um estudo da diagonalização de matrizes em geral e diagonalização de matrizes simétricas através de uma matriz ortogonal. É feita uma aplicação ao estudo das seções cônicas.

Os exercícios estão agrupados em três classes. Os "Exercícios Numéricos", que contém exercícios que são resolvidos fazendo cálculos, que podem ser realizados sem a ajuda de um computador ou de uma máquina de calcular. Os "Exercícios Teóricos", que contém exercícios que requerem demonstrações. Alguns são simples, outros são mais complexos. Os mais difíceis complementam a teoria e geralmente são acompanhados de sugestões. Os "Exercícios usando o MATLAB®", que contém exercícios para serem resolvidos usando o MATLAB® ou outro software. Os comandos necessários a resolução destes exercícios são também fornecidos juntamente com uma explicação rápida do uso. Os exercícios numéricos são imprescindíveis, enquanto a resolução dos outros, depende do nível e dos objetivos pretendidos para o curso.

O MATLAB® é um software destinado a fazer cálculos com matrizes (MATLAB® = MATrix LABoratory). Os comandos do MATLAB® são muito próximos da forma como escrevemos expressões algébricas, tornando mais simples o seu uso. Podem ser incorporados às funções pré-definidas, pacotes de funções para tarefas específicas. Um pacote chamado `gaal` com funções que são direcionadas para o estudo de Geometria Analítica e Álgebra Linear pode ser obtido na web na página do autor, assim como um texto com uma introdução ao MATLAB® e instruções de como instalar o pacote `gaal`. O MATLAB® não é um software gratuito, embora antes a versão estudante vinha grátis ao se comprar o guia do usuário. O Maxima é um programa de computação algébrica gratuito. Ambos podem ser usados como ferramenta auxiliar na aprendizagem de Geometria Analítica e Álgebra Linear. Na página do autor na web podem ser encontrados pacotes de funções para estes programas além de links para as páginas do Maxima e várias páginas interativas que podem auxiliar na aprendizagem.

No fim de cada capítulo temos um "Teste do Capítulo" para que o aluno possa avaliar os seus conhecimentos. Os Exercícios Numéricos e os Exercícios usando o MATLAB® estão resolvidos após o último capítulo.

Gostaria de agradecer aos professores que colaboraram apresentando correções, críticas e sugestões, entre eles Joana Darc A. S. da Cruz, Francisco Dutenhefner, Jorge Sabatucci, Seme Gebara, Alexandre Washington, Vivaldo R. Filho, Hamilton P. Bueno, Paulo A. F. Machado, Helder C. Rodrigues, Nikolai A. Goussevskii, Israel Vainsencher, Leopoldo G. Fernandes, Rodney J. Biezuner, Wilson D. Barbosa, Flaviana A. Ribeiro, Cristina Marques, Rogério S. Mol, Denise Burgarelli, Paulo C. de Lima, José Barbosa Gomes, Francisco Satuf, Viktor

Cópia Digital

Beckkert, Moacir G. dos Anjos, Daniel C. de Morais Filho, Michel Spira, Dan Avritzer, Maria Laura M. Gomes, Armando Neves, Maria Cristina C. Ferreira, Kennedy Pedroso, Marcelo de O. Terra Cunha e Marcelo D. Marchesin.

Histórico

Julho 2014 Algumas correções. As seções 'Produtos de Vetores' e 'Retas e Planos' foram divididas. Foram acrescentados exercícios em algumas seções. Um deles é a demonstração da Lei dos Cossenos. As soluções dos Exercícios Numéricos, com exceção das seções 4.3, 6.2 e 6.3, foram reescritas e agora não usam o MATLAB®.

Março 2012 Algumas correções. Várias figuras foram refeitas. Foram acrescentados o exercício 6.3.16 sobre a propriedade refletora da elipse e o exercício 6.3.17 sobre a propriedade refletora da hipérbole.

Julho 2007, 2009 e 2010 Algumas correções. As respostas de alguns exercícios foram reescritas. Mudança na formatação do texto. Várias figuras foram refeitas.

Março 2007 Várias figuras foram refeitas e outras acrescentadas. Foram reescritos o Exemplo 3.12 e o Corolário 3.10. Na seção 5.2 um exemplo foi reescrito e acrescentado mais um. Os Exemplos 5.25 e 5.26 foram reescritos, saíram do apêndice e voltaram ao texto normal. A seção 5.4 'Mudança de Coordenadas' foi reescrita e acrescentada uma aplicação à computação gráfica. Foram acrescentados dois exercícios na seção 'Matrizes', um em 'Inversão de Matrizes', um em seção 'Determinantes', dois em 'Produto de Vetores', um em 'Subespaços', um em 'Produto Escalar em $\mathbb{R}^n$', três em 'Mudança de Coordenadas', quatro em 'Diagonalização de Matrizes' e um em 'Diagonalização de Matrizes Simétricas'. Foram corrigidos alguns erros.

Julho 2006 Foi acrescentado o Exemplo 2.16 na página 113. A seção 'Produtos de Vetores' foi reescrita. Foi acrescentado um exercício na seção 4.2. O Capítulo 5 foi reescrito. Foram corrigidos alguns erros.

Março 2006 A Seção 1.1 de Matrizes e a Seção 2.2 de Determinantes foram reescritas. Na seção 1.2 o Teorema 1.4 voltou a ser que toda matriz é equivalente por linhas a uma única matriz na forma escalonada

Cópia Digital

reduzida. Foram acrescentados vários exercícios aos Capítulos 3 e 4. O Capítulo 5 foi reescrito. Foram acrescentados exercícios teóricos à seção 'Aplicação à Cônicas'.

Julho 2004 Foram acrescentadas aplicações à criptografia (Exemplo na página 91) e a cadeias de Markov (Exemplos 1.9 na página 16, 1.16 na página 49 e 6.8 na página 404). Foi acrescentado um exercício na seção 1.1. O Teorema 1.4 agora contém as propriedades da relação "ser equivalente por linhas" com a demonstração. O que antes era Exemplo 1.14 passou para o lugar do Exemplo 1.10. O Exemplo 2.5 foi modificado. No Capítulo 3 foram acrescentados 2 exercícios na seção 3.1, 1 exercício na seção 3.2. No Capítulo 4 a seção 4.1 foi reescrita e foram acrescentados 2 exercícios. O Capítulo 5 foi reescrito. Foi incluída no Apêndice III da seção 5.2. a demonstração de que a forma escalonada reduzida de uma matriz é única. A seção 'Diagonalização de Matrizes' ganhou mais um exercício teórico.

Setembro 2003 Foi acrescentada a regra de Cramer na seção 'Determinantes' (Exemplo 2.20). A seção 'Subespaços, Base e Dimensão' foi reescrita. Foi acrescentado um apêndice a esta seção com 'Outros resultados'. A Proposição 5.15 da seção 'Produto Escalar em $\mathbb{R}^n$ foi reescrita. A seção 'Diagonalização de Matrizes' ganhou mais dois exercícios teóricos. A seção 'Diagonalização de Matrizes Simétricas' ganhou um apêndice sobre 'Autovalores Complexos'.

Novembro 2002 Várias correções incluindo respostas de exercícios. A seção 'Subespaços, Base e Dimensão' ganhou mais um exemplo e um exercício. A seção 'Diagonalização de Matrizes Simétricas' ganhou mais um exemplo.

Julho 2001 Revisão completa no texto. Novos exercícios nas seções 'Matrizes' e 'Sistemas Lineares'. As seções 'Subespaços' e 'Base e Dimensão' tornaram-se uma só. A seção 'Mudança de Coordenadas' passou do Capítulo 6 para o Capítulo 5.

Julho 2000 Criado a partir do texto 'Geometria Analítica e Álgebra Linear' para ser usado numa disciplina de Geometria Analítica e Álgebra Linear.

Cópia Digital

Sugestão de Cronograma

Capítulo 1	8 aulas
Capítulo 2	8 aulas
Capítulo 3	8 aulas
Capítulo 4	8 aulas
Capítulo 5	12 (16) aulas
Capítulo 6	12 aulas
Total	56 (60) aulas

Cópia Digital

Cópia Digital

1

Matrizes e Sistemas Lineares

1.1 Matrizes

Uma **matriz** A, $m \times n$ (m por n), é uma tabela de mn números dispostos em m linhas e n colunas

$$A = \begin{bmatrix} a_{11} & a_{12} & \dots & a_{1n} \\ a_{21} & a_{22} & \dots & a_{2n} \\ \vdots & & \dots & \vdots \\ a_{m1} & a_{m2} & \dots & a_{mn} \end{bmatrix}.$$

A **i-ésima linha** de A é

$$\begin{bmatrix} a_{i1} & a_{i2} & \dots & a_{in} \end{bmatrix},$$

Cópia Digital

para $i = 1, \ldots, m$ e a j**-ésima coluna** de A é

$$\begin{bmatrix} a_{1j} \\ a_{2j} \\ \vdots \\ a_{mj} \end{bmatrix},$$

para $j = 1, \ldots, n$. Usamos também a notação $A = (a_{ij})_{m \times n}$. Dizemos que a_{ij} ou $[A]_{ij}$ é o **elemento** ou a **entrada** de posição i, j da matriz A.

Se $m = n$, dizemos que A é uma **matriz quadrada de ordem** n e os elementos $a_{11}, a_{22}, \ldots, a_{nn}$ formam a **diagonal (principal)** de A.

Exemplo 1.1. Considere as seguintes matrizes:

$$A = \begin{bmatrix} 1 & 2 \\ 3 & 4 \end{bmatrix}, \quad B = \begin{bmatrix} -2 & 1 \\ 0 & 3 \end{bmatrix}, \quad C = \begin{bmatrix} 1 & 3 & 0 \\ 2 & 4 & -2 \end{bmatrix},$$

$$D = \begin{bmatrix} 1 & 3 & -2 \end{bmatrix}, \quad E = \begin{bmatrix} 1 \\ 4 \\ -3 \end{bmatrix} \text{ e } F = \begin{bmatrix} 3 \end{bmatrix}.$$

As matrizes A e B são 2×2. A matriz C é 2×3, D é 1×3, E é 3×1 e F é 1×1. De acordo com a notação que introduzimos, exemplos de elementos de algumas das matrizes dadas acima são $a_{12} = 2$, $c_{23} = -2$, $e_{21} = 4$, $[A]_{22} = 4$, $[D]_{12} = 3$.

Uma matriz que só possui uma linha é chamada **matriz linha**, e uma matriz que só possui uma coluna é chamada **matriz coluna**, No Exemplo 1.1 a matriz D é uma

Cópia Digital

matriz linha e a matriz E é uma matriz coluna. Matrizes linha e matrizes coluna são chamadas de **vetores**. O motivo ficará claro na Seção 5.1 na página 278.

Dizemos que duas matrizes são iguais se elas têm o mesmo tamanho e os elementos correspondentes são iguais, ou seja, $A = (a_{ij})_{m\times n}$ e $B = (b_{ij})_{p\times q}$ são **iguais** se $m = p$, $n = q$ e $a_{ij} = b_{ij}$ para $i = 1, \ldots, m$ e $j = 1, \ldots, n$.

Vamos definir operações matriciais análogas às operações com números e provar propriedades que são válidas para essas operações. Veremos, mais tarde, que um sistema de equações lineares pode ser escrito em termos de uma única equação matricial.

Vamos, agora, introduzir as operações matriciais.

1.1.1 Operações com Matrizes

Definição 1.1. A **soma** de duas matrizes de **mesmo tamanho** $A = (a_{ij})_{m\times n}$ e $B = (b_{ij})_{m\times n}$ é definida como sendo a matriz $m \times n$

$$C = A + B$$

obtida somando-se os elementos correspondentes de A e B, ou seja,

$$c_{ij} = a_{ij} + b_{ij},$$

para $i = 1, \ldots, m$ e $j = 1, \ldots, n$. Escrevemos também $[A + B]_{ij} = a_{ij} + b_{ij}$.

Cópia Digital

Exemplo 1.2. Considere as matrizes:

$$A = \begin{bmatrix} 1 & 2 & -3 \\ 3 & 4 & 0 \end{bmatrix}, \quad B = \begin{bmatrix} -2 & 1 & 5 \\ 0 & 3 & -4 \end{bmatrix}$$

Se chamamos de C a soma das duas matrizes A e B, então

$$C = A + B = \begin{bmatrix} 1+(-2) & 2+1 & -3+5 \\ 3+0 & 4+3 & 0+(-4) \end{bmatrix} = \begin{bmatrix} -1 & 3 & 2 \\ 3 & 7 & -4 \end{bmatrix}$$

Definição 1.2. A **multiplicação de uma matriz** $A = (a_{ij})_{m\times n}$ **por um escalar** (número) α é definida pela matriz $m \times n$

$$B = \alpha A$$

obtida multiplicando-se cada elemento da matriz A pelo escalar α, ou seja,

$$b_{ij} = \alpha\ a_{ij}\,,$$

para $i = 1, \ldots, m$ e $j = 1, \ldots, n$. Escrevemos também $[\alpha A]_{ij} = \alpha\ a_{ij}$. Dizemos que a matriz B é um **múltiplo escalar** da matriz A.

Digital

Exemplo 1.3. O produto da matriz $A = \begin{bmatrix} -2 & 1 \\ 0 & 3 \\ 5 & -4 \end{bmatrix}$ pelo escalar -3 é dado por

$$-3\,A = \begin{bmatrix} (-3)(-2) & (-3)\,1 \\ (-3)\,0 & (-3)\,3 \\ (-3)\,5 & (-3)(-4) \end{bmatrix} = \begin{bmatrix} 6 & -3 \\ 0 & -9 \\ -15 & 12 \end{bmatrix}.$$

Definição 1.3. O **produto** de duas matrizes, tais que **o número de colunas da primeira matriz é igual ao número de linhas da segunda**, $A = (a_{ij})_{m\times p}$ e $B = (b_{ij})_{p\times n}$ é definido pela matriz $m \times n$

$$C = AB$$

obtida da seguinte forma:

$$c_{ij} = a_{i1}b_{1j} + a_{i2}b_{2j} + \ldots + a_{ip}b_{pj}, \tag{1.1}$$

para $i = 1, \ldots, m$ e $j = 1, \ldots, n$. Escrevemos também $[AB]_{ij} = a_{i1}b_{1j} + a_{i2}b_{2j} + \ldots + a_{ip}b_{pj}$.

Digital

A equação (1.1) está dizendo que o elemento i, j do produto é igual à soma dos produtos dos elementos da i-ésima linha de A pelos elementos correspondentes da j-ésima coluna de B.

$$\begin{bmatrix} c_{11} & \dots & c_{1n} \\ \vdots & \boxed{c_{ij}} & \vdots \\ c_{m1} & \dots & c_{mn} \end{bmatrix} = \begin{bmatrix} a_{11} & a_{12} & \dots & a_{1p} \\ \vdots & & \dots & \vdots \\ a_{i1} & a_{i2} & \dots & a_{ip} \\ \vdots & & \dots & \vdots \\ a_{m1} & a_{m2} & \dots & a_{mp} \end{bmatrix} \begin{bmatrix} b_{11} & \dots & b_{1j} & \dots & b_{1n} \\ b_{21} & \dots & b_{2j} & \dots & b_{2n} \\ \vdots & \dots & \vdots & \dots & \vdots \\ b_{p1} & \dots & b_{pj} & \dots & b_{pn} \end{bmatrix}$$

A equação (1.1) pode ser escrita de forma compacta usando a **notação de somatório**.

$$[AB]_{ij} = a_{i1}b_{1j} + a_{i2}b_{2j} + \ldots + a_{ip}b_{pj} = \sum_{k=1}^{p} a_{ik}b_{kj}$$

e dizemos "somatório de k variando de 1 a p de $a_{ik}b_{kj}$". O símbolo $\sum_{k=1}^{p}$ significa que estamos fazendo uma soma em que o índice k está variando de $k = 1$ até $k = p$. Algumas propriedades da notação de somatório estão explicadas no Apêndice I na página 28.

Exemplo 1.4. Considere as matrizes:

$$A = \begin{bmatrix} 1 & 2 & -3 \\ 3 & 4 & 0 \end{bmatrix}, \quad B = \begin{bmatrix} -2 & 1 & 0 \\ 0 & 3 & 0 \\ 5 & -4 & 0 \end{bmatrix}.$$

Cópia Digital

Se chamamos de C o produto das duas matrizes A e B, então

$$C = AB = \begin{bmatrix} 1\,(-2) + 2\cdot 0 + (-3)\,5 & 1\cdot 1 + 2\cdot 3 + (-3)\,(-4) & 0 \\ 3\,(-2) + 4\cdot 0 + 0\cdot 5 & 3\cdot 1 + 4\cdot 3 + 0\,(-4) & 0 \end{bmatrix} = \begin{bmatrix} -17 & 19 & 0 \\ -6 & 15 & 0 \end{bmatrix}.$$

Observação. No exemplo anterior o produto BA não está definido (por quê?). Entretanto, mesmo quando ele está definido, BA pode não ser igual à AB, ou seja, o produto de matrizes **não é comutativo**, como mostra o exemplo seguinte.

Exemplo 1.5. Sejam $A = \begin{bmatrix} 1 & 2 \\ 3 & 4 \end{bmatrix}$ e $B = \begin{bmatrix} -2 & 1 \\ 0 & 3 \end{bmatrix}$. Então,

$$AB = \begin{bmatrix} -2 & 7 \\ -6 & 15 \end{bmatrix} \quad \text{e} \quad BA = \begin{bmatrix} 1 & 0 \\ 9 & 12 \end{bmatrix}.$$

Vamos ver no próximo exemplo como as matrizes podem ser usadas para descrever quantitativamente um processo de produção.

Exemplo 1.6. Uma indústria produz três produtos, X, Y e Z, utilizando dois tipos de insumo, A e B. Para a manufatura de cada kg de X são utilizados 1 grama do insumo A e 2 gramas do insumo B; para cada kg de Y, 1 grama de insumo A e 1 grama de insumo B e, para cada kg de Z, 1 grama de A e 4 gramas de B. Usando

Cópia Digital

matrizes podemos determinar quantos gramas dos insumos A e B são necessários na produção de x kg do produto X, y kg do produto Y e z kg do produto Z.

$$\begin{array}{r} \\ \text{gramas de A/kg} \\ \text{gramas de B/kg} \end{array} \begin{array}{c} \begin{array}{ccc} \text{X} & \text{Y} & \text{Z} \end{array} \\ \begin{bmatrix} 1 & 1 & 1 \\ 2 & 1 & 4 \end{bmatrix} \end{array} = A \qquad X = \begin{bmatrix} x \\ y \\ z \end{bmatrix} \begin{array}{l} \text{kg de X produzidos} \\ \text{kg de Y produzidos} \\ \text{kg de Z produzidos} \end{array}$$

$$AX = \begin{bmatrix} x+y+z \\ 2x+y+4z \end{bmatrix} \begin{array}{l} \text{gramas de A usados} \\ \text{gramas de B usados} \end{array}$$

Definição 1.4. A **transposta** de uma matriz $A = (a_{ij})_{m\times n}$ é definida pela matriz $n \times m$

$$B = A^t$$

obtida trocando-se as linhas com as colunas, ou seja,

$$b_{ij} = a_{ji}\,,$$

para $i = 1, \ldots, n$ e $j = 1, \ldots, m$. Escrevemos também $[A^t]_{ij} = a_{ji}$.

Copy Digital

Exemplo 1.7. As transpostas das matrizes

$$A = \begin{bmatrix} 1 & 2 \\ 3 & 4 \end{bmatrix}, \quad B = \begin{bmatrix} -2 & 1 \\ 0 & 3 \end{bmatrix} \quad \text{e} \quad C = \begin{bmatrix} 1 & 3 & 0 \\ 2 & 4 & -2 \end{bmatrix} \quad \text{são}$$

$$A^t = \begin{bmatrix} 1 & 3 \\ 2 & 4 \end{bmatrix}, \quad B^t = \begin{bmatrix} -2 & 0 \\ 1 & 3 \end{bmatrix} \quad \text{e} \quad C^t = \begin{bmatrix} 1 & 2 \\ 3 & 4 \\ 0 & -2 \end{bmatrix}.$$

A seguir, mostraremos as propriedades que são válidas para a álgebra matricial. Várias propriedades são semelhantes àquelas que são válidas para os números reais, mas deve-se tomar cuidado com as diferenças.

Uma propriedade importante que é válida para os números reais, mas não é válida para as matrizes é a comutatividade do produto, como foi mostrado no Exemplo 1.5.

Por ser compacta, usaremos a notação de somatório na demonstração de várias propriedades. Algumas propriedades desta notação estão explicadas no Apêndice I na página 28.

1.1.2 Propriedades da Álgebra Matricial

Teorema 1.1. *Sejam A, B e C matrizes com tamanhos apropriados, α e β escalares. São válidas as seguintes propriedades para as operações matriciais:*

(a) *(comutatividade)* $A + B = B + A$;

Cópia Digital

(b) *(associatividade)* $A + (B + C) = (A + B) + C$;

(c) *(elemento neutro) A matriz* $\bar{0}$, $m \times n$, *definida por* $[\bar{0}]_{ij} = 0$, *para* $i = 1, \ldots, m$, $j = 1, \ldots, n$ *é tal que*

$$A + \bar{0} = A,$$

para toda matriz A, $m \times n$. *A matriz* $\bar{0}$ *é chamada* ***matriz nula*** $m \times n$.

(d) *(elemento simétrico) Para cada matriz* A, *existe uma única matriz* $-A$, *definida por* $[-A]_{ij} = -a_{ij}$ *tal que*

$$A + (-A) = \bar{0}.$$

(e) *(associatividade)* $\alpha(\beta A) = (\alpha\beta)A$;

(f) *(distributividade)* $(\alpha + \beta)A = \alpha A + \beta A$;

(g) *(distributividade)* $\alpha(A + B) = \alpha A + \alpha B$;

(h) *(associatividade)* $A(BC) = (AB)C$;

(i) *(elemento neutro) Para cada inteiro positivo* p *a matriz*, $p \times p$,

$$I_p = \begin{bmatrix} 1 & 0 & \ldots & 0 \\ 0 & 1 & \ldots & 0 \\ \vdots & & \ddots & \vdots \\ 0 & 0 & \ldots & 1 \end{bmatrix},$$

chamada ***matriz identidade*** *é tal que*

$$A\, I_n = I_m A = A, \quad \textit{para toda matriz } A = (a_{ij})_{m \times n}.$$

(j) *(distributividade)* $A(B + C) = AB + AC$ *e* $(B + C)A = BA + CA$;

(k) $\alpha(AB) = (\alpha A)B = A(\alpha B)$;

(l) $(A^t)^t = A$;

(m) $(A + B)^t = A^t + B^t$;

(n) $(\alpha A)^t = \alpha\, A^t$;

(o) $(AB)^t = B^t A^t$;

Demonstração. Para provar as igualdades acima, devemos mostrar que os elementos da matriz do lado esquerdo são iguais aos elementos correspondentes da matriz do lado direito. Serão usadas várias propriedades dos números sem citá-las explicitamente.

(a) $[A + B]_{ij} = a_{ij} + b_{ij} = b_{ij} + a_{ij} = [B + A]_{ij}$;

(b) $[A + (B + C)]_{ij} = a_{ij} + [B + C]_{ij} = a_{ij} + (b_{ij} + c_{ij}) = (a_{ij} + b_{ij}) + c_{ij} =$
$= [A + B]_{ij} + c_{ij} = [(A + B) + C]_{ij}$;

(c) Seja X uma matriz $m \times n$ tal que

$$A + X = A \tag{1.2}$$

para qualquer matriz A, $m \times n$. Comparando os elementos correspondentes, temos que

$$a_{ij} + x_{ij} = a_{ij}\,,$$

ou seja, $x_{ij} = 0$, para $i = 1 \ldots, m$ e $j = 1 \ldots, n$. Portanto, a única matriz que satisfaz (1.2) é a matriz em que todos os seus elementos são iguais a zero. Denotamos a matriz X por $\bar{0}$.

Cópia Digital

(d) Dada uma matriz A, $m \times n$, seja X uma matriz $m \times n$, tal que

$$A + X = \bar{0}\,. \tag{1.3}$$

Comparando os elementos correspondentes, temos que

$$a_{ij} + x_{ij} = 0\,,$$

ou seja, $x_{ij} = -a_{ij}$, para $i = 1\ldots, m$ e $j = 1\ldots, n$. Portanto, a única matriz que satisfaz (1.3) é a matriz em que todos os seus elementos são iguais aos simétricos dos elementos de A. Denotamos a matriz X por $-A$.

(e) $[\alpha(\beta A)]_{ij} = \alpha[\beta A]_{ij} = \alpha(\beta a_{ij}) = (\alpha\beta)a_{ij} = [(\alpha\beta)A]_{ij}$.

(f) $[(\alpha+\beta)A]_{ij} = (\alpha+\beta)a_{ij} = (\alpha a_{ij}) + (\beta a_{ij}) = [\alpha A]_{ij} + [\beta A]_{ij} = [\alpha A + \beta A]_{ij}$.

(g)
$$\begin{aligned}[\alpha(A+B)]_{ij} &= \alpha[A+B]_{ij} = \alpha(a_{ij}+b_{ij}) = \alpha a_{ij} + \alpha b_{ij} = [\alpha A]_{ij} + [\alpha B]_{ij} \\ &= [\alpha A + \alpha B]_{ij}.\end{aligned}$$

(h) A demonstração deste item é a mais trabalhosa. Sejam A, B e C matrizes $m \times p$, $p \times q$ e $q \times n$ respectivamente. A notação de somatório aqui pode ser muito útil, pelo fato de ser compacta.

$$\begin{aligned}[A(BC)]_{ij} &= \sum_{k=1}^{p} a_{ik}[BC]_{kj} = \sum_{k=1}^{p} a_{ik}(\sum_{l=1}^{q} b_{kl}c_{lj}) = \sum_{k=1}^{p}\sum_{l=1}^{q} a_{ik}(b_{kl}c_{lj}) = \\ &= \sum_{k=1}^{p}\sum_{l=1}^{q}(a_{ik}b_{kl})c_{lj} = \sum_{l=1}^{q}\sum_{k=1}^{p}(a_{ik}b_{kl})c_{lj} = \sum_{l=1}^{q}(\sum_{k=1}^{p} a_{ik}b_{kl})c_{lj} = \\ &= \sum_{l=1}^{q}[AB]_{il}c_{lj} = [(AB)C]_{ij}\,.\end{aligned}$$

(i) Podemos escrever a matriz identidade em termos do delta de Kronecker que é definido por

$$\delta_{ij} = \begin{cases} 1, & \text{se } i = j \\ 0, & \text{se } i \neq j \end{cases}$$

Cópia Digital

como $[I_n]_{ij} = \delta_{ij}$. Assim,

$$[AI_n]_{ij} = \sum_{k=1}^{n} a_{ik}[I_n]_{kj} = \sum_{k=1}^{n} a_{ik}\delta_{kj} = a_{ij}.$$

A outra igualdade é análoga.

(j) $$\begin{aligned}[A(B+C)]_{ij} &= \sum_{k=1}^{p} a_{ik}[B+C]_{kj} = \sum_{k=1}^{p} a_{ik}(b_{kj}+c_{kj}) = \sum_{k=1}^{p}(a_{ik}b_{kj}+a_{ik}c_{kj}) = \\ &= \sum_{k=1}^{p} a_{ik}b_{kj} + \sum_{k=1}^{p} a_{ik}c_{kj} = [AB]_{ij} + [AC]_{ij} = [AB+AC]_{ij}.\end{aligned}$$

A outra igualdade é inteiramente análoga a anterior e deixamos como exercício.

(k) $[\alpha(AB)]_{ij} = \alpha \sum_{k=1}^{p} a_{ik}b_{kj} = \sum_{k=1}^{p}(\alpha a_{ik})b_{kj} = [(\alpha A)B]_{ij}$ e

$[\alpha(AB)]_{ij} = \alpha \sum_{k=1}^{p} a_{ik}b_{kj} = \sum_{k=1}^{p} a_{ik}(\alpha b_{kj}) = [A(\alpha B)]_{ij}$.

(l) $[(A^t)^t]_{ij} = [A^t]_{ji} = a_{ij}$.

(m) $[(A+B)^t]_{ij} = [A+B]_{ji} = a_{ji} + b_{ji} = [A^t]_{ij} + [B^t]_{ij}$.

(n) $[(\alpha A)^t]_{ij} = [\alpha A]_{ji} = \alpha a_{ji} = \alpha[A^t]_{ij} = [\alpha A^t]_{ij}$.

(o) $[(AB)^t]_{ij} = [AB]_{ji} = \sum_{k=1}^{p} a_{jk}b_{ki} = \sum_{k=1}^{p}[A^t]_{kj}[B^t]_{ik} = \sum_{k=1}^{p}[B^t]_{ik}[A^t]_{kj} = [B^tA^t]_{ij}$.

■

A **diferença** entre duas matrizes de mesmo tamanho A e B é definida por

$$A - B = A + (-B),$$

ou seja, é a soma da matriz A com a simétrica da matriz B.

Cópia Digital

Sejam A uma matriz $n \times n$ e p um inteiro positivo. Definimos a **potência** p de A, por $A^p = \underbrace{A \ldots A}_{p \text{ vezes}}$. E para $p = 0$, definimos $A^0 = I_n$.

Exemplo 1.8. Vamos verificar se para matrizes A e B, quadradas, vale a igualdade

$$(A+B)(A-B) = A^2 - B^2. \tag{1.4}$$

Usando a propriedade (i) do teorema anterior obtemos

$$\begin{aligned}(A+B)(A-B) &= (A+B)A + (A+B)(-B)\\ &= AA + BA - AB - BB = A^2 + BA - AB - B^2\end{aligned}$$

Assim, $(A+B)(A-B) = A^2 - B^2$ se, e somente se, $BA - AB = 0$, ou seja, se, e somente se, $AB = BA$. Como o produto de matrizes não é comutativo, a conclusão é que a igualdade (1.4), **não** vale para matrizes em geral. Como contra-exemplo basta tomarmos duas matrizes que não comutem entre si. Sejam

$$A = \begin{bmatrix} 0 & 0 \\ 1 & 1 \end{bmatrix} \quad \text{e} \quad B = \begin{bmatrix} 1 & 0 \\ 1 & 0 \end{bmatrix}.$$

Para estas matrizes

$$A+B = \begin{bmatrix} 1 & 0 \\ 2 & 1 \end{bmatrix}, \quad A-B = \begin{bmatrix} -1 & 0 \\ 0 & 1 \end{bmatrix}, \quad A^2 = A = \begin{bmatrix} 0 & 0 \\ 1 & 1 \end{bmatrix}, \quad B^2 = B = \begin{bmatrix} 1 & 0 \\ 1 & 0 \end{bmatrix}.$$

Assim,

$$(A+B)(A-B) = \begin{bmatrix} -1 & 0 \\ -2 & 1 \end{bmatrix} \neq \begin{bmatrix} -1 & 0 \\ 0 & 1 \end{bmatrix} = A^2 - B^2.$$

Cópia Digital

1.1.3 Aplicação: Cadeias de Markov

Vamos supor que uma população é dividida em três estados (por exemplo: ricos, classe média e pobres) e que em cada unidade de tempo a probabilidade de mudança de um estado para outro seja constante no tempo, só dependa dos estados. Este processo é chamado **cadeia de Markov**.

Seja t_{ij} a probabilidade de mudança do estado j para o estado i em uma unidade de tempo (geração). Tome cuidado com a ordem dos índices. A matriz

$$T = \begin{array}{c} \begin{array}{ccc} ① & ② & ③ \end{array} \\ \begin{bmatrix} t_{11} & t_{12} & t_{13} \\ t_{21} & t_{22} & t_{23} \\ t_{31} & t_{32} & t_{33} \end{bmatrix} \end{array} \begin{array}{c} \\ ① \\ ② \\ ③ \end{array}$$

é chamada **matriz de transição**. A distribuição da população inicial entre os três estados pode ser descrita pela seguinte matriz:

$$P_0 = \begin{bmatrix} p_1 \\ p_2 \\ p_3 \end{bmatrix} \begin{array}{l} \text{está no estado 1} \\ \text{está no estado 2} \\ \text{está no estado 3} \end{array}$$

A matriz P_0 caracteriza a distribuição inicial da população entre os três estados e é chamada **vetor de estado**. Após uma unidade de tempo a população estará dividida entre os três estados da seguinte forma

$$P_1 = \begin{bmatrix} t_{11}p_1 + t_{12}p_2 + t_{13}p_3 \\ t_{21}p_1 + t_{22}p_2 + t_{23}p_3 \\ t_{31}p_1 + t_{32}p_2 + t_{33}p_3 \end{bmatrix} \begin{array}{l} \text{estará no estado 1} \\ \text{estará no estado 2} \\ \text{estará no estado 3} \end{array}$$

Lembre-se que t_{ij} é a probabilidade de mudança do estado j para o estado i. Assim, o vetor de estado após uma unidade de tempo é dada pelo produto de matrizes:

$$P_1 = TP_0.$$

Cópia Digital

Exemplo 1.9. Vamos considerar a matriz de transição

$$T = \begin{array}{c} \begin{array}{ccc} ① & ② & ③ \end{array} \\ \begin{bmatrix} \frac{1}{2} & \frac{1}{4} & 0 \\ \frac{1}{2} & \frac{1}{2} & \frac{1}{2} \\ 0 & \frac{1}{4} & \frac{1}{2} \end{bmatrix} \end{array} \begin{array}{c} \\ ① \\ ② \\ ③ \end{array} \tag{1.5}$$

e o vetor de estados inicial

$$P_0 = \begin{bmatrix} \frac{1}{3} \\ \frac{1}{3} \\ \frac{1}{3} \end{bmatrix} \begin{array}{l} \text{está no estado 1} \\ \text{está no estado 2} \\ \text{está no estado 3} \end{array} \tag{1.6}$$

que representa uma população dividida de forma que 1/3 da população está em cada estado.

Após uma unidade de tempo a matriz de estado será dada por

$$P_1 = TP_0 = \begin{bmatrix} \frac{1}{2} & \frac{1}{4} & 0 \\ \frac{1}{2} & \frac{1}{2} & \frac{1}{2} \\ 0 & \frac{1}{4} & \frac{1}{2} \end{bmatrix} \begin{bmatrix} \frac{1}{3} \\ \frac{1}{3} \\ \frac{1}{3} \end{bmatrix} = \begin{bmatrix} \frac{1}{4} \\ \frac{1}{2} \\ \frac{1}{4} \end{bmatrix}$$

Como estamos assumindo que em cada unidade de tempo a matriz de transição é a mesma, então após k unidades de tempo a população estará dividida entre os três estados segundo a matriz de estado

$$P_k = TP_{k-1} = T^2P_{k-2} = \cdots = T^kP_0$$

Assim, a matriz T^k dá a transição entre k unidades de tempo.

Veremos na Seção 6.1 na página 384 como calcular rapidamente potências k de matrizes e assim como determinar a distribuição da população após k unidades de tempo para k um inteiro positivo qualquer.

Cópia Digital

Exercícios Numéricos (respostas na página 486)

1.1.1. Considere as seguintes matrizes

$$A = \begin{bmatrix} 2 & 0 \\ 6 & 7 \end{bmatrix}, \quad B = \begin{bmatrix} 0 & 4 \\ 2 & -8 \end{bmatrix}, C = \begin{bmatrix} -6 & 9 & -7 \\ 7 & -3 & -2 \end{bmatrix}, D = \begin{bmatrix} -6 & 4 & 0 \\ 1 & 1 & 4 \\ -6 & 0 & 6 \end{bmatrix}, E = \begin{bmatrix} 6 & 9 & -9 \\ -1 & 0 & -4 \\ -6 & 0 & -1 \end{bmatrix}$$

Se for possível calcule:

(a) $AB - BA$,

(b) $2C - D$,

(c) $(2D^t - 3E^t)^t$,

(d) $D^2 - DE$.

1.1.2. Conhecendo-se somente os produtos AB e AC, como podemos calcular $A(B+C)$, B^tA^t, C^tA^t e $(ABA)C$?

1.1.3. Considere as seguintes matrizes

$$A = \begin{bmatrix} -3 & 2 & 1 \\ 1 & 2 & -1 \end{bmatrix}, B = \begin{bmatrix} 2 & -1 \\ 2 & 0 \\ 0 & 3 \end{bmatrix} C = \begin{bmatrix} -2 & 1 & -1 \\ 0 & 1 & 1 \\ -1 & 0 & 1 \end{bmatrix}, D = \begin{bmatrix} d_1 & 0 & 0 \\ 0 & d_2 & 0 \\ 0 & 0 & d_3 \end{bmatrix},$$

$$E_1 = \begin{bmatrix} 1 \\ 0 \\ 0 \end{bmatrix}, E_2 = \begin{bmatrix} 0 \\ 1 \\ 0 \end{bmatrix}, E_3 = \begin{bmatrix} 0 \\ 0 \\ 1 \end{bmatrix}.$$

Verifique que:

(a) AB é diferente de BA.

(b) AE_j é a j-ésima coluna de A, para $j = 1, 2, 3$ e E_i^tB é a i-ésima linha de B, para $i = 1, 2, 3$ (o caso geral está no Exercício 1.1.16 na página 23).

Cópia Digital

(c) $CD = [\ d_1C_1\ d_2C_2\ d_3C_3\ ]$, em que $C_1 = \begin{bmatrix} -2 \\ 0 \\ -1 \end{bmatrix}$, $C_2 = \begin{bmatrix} 1 \\ 1 \\ 0 \end{bmatrix}$ e $C_3 = \begin{bmatrix} -1 \\ 1 \\ 1 \end{bmatrix}$, são as colunas de C (o caso geral está no Exercício 1.1.17 (a) na página 24).

(d) $DC = \begin{bmatrix} d_1C_1 \\ d_2C_2 \\ d_3C_3 \end{bmatrix}$, em que $C_1 = [\ -2 \quad 1 \quad -1\ ]$, $C_2 = [\ 0 \quad 1 \quad 1\ ]$ e $C_3 = [\ -1 \quad 0 \quad 1\ ]$ são as linhas de C (o caso geral está no Exercício 1.1.17 (b) na página 24).

(e) Escrevendo B em termos das suas colunas, $B = [\ B_1\ B_2\ ]$, em que $B_1 = \begin{bmatrix} 2 \\ 2 \\ 0 \end{bmatrix}$ e $B_2 = \begin{bmatrix} -1 \\ 0 \\ 3 \end{bmatrix}$, o produto AB pode ser escrito como $AB = A\,[\ B_1\ B_2\ ] = [\ AB_1\ AB_2\ ]$ (o caso geral está no Exercício 1.1.18 (a) na página 25).

(f) escrevendo A em termos das suas linhas, $A_1 = [\ -3 \quad 2 \quad 1\ ]$ e $A_2 = [\ 1 \quad 2 \quad -1\ ]$, o produto AB pode ser escrito como $AB = \begin{bmatrix} A_1 \\ A_2 \end{bmatrix} B = \begin{bmatrix} A_1B \\ A_2B \end{bmatrix}$ (o caso geral está no Exercício 1.1.18 (b) na página 25).

1.1.4. Sejam

$$A = \begin{bmatrix} 1 & -3 & 0 \\ 0 & 4 & -2 \end{bmatrix} \quad \text{e} \quad X = \begin{bmatrix} x \\ y \\ z \end{bmatrix}.$$

Verifique que $xA_1 + yA_2 + zA_3 = AX$, em que A_j é a j-ésima coluna de A, para $j = 1, 2, 3$ (o caso geral está no Exercício 1.1.19 na página 25).

1.1.5. Encontre um valor de x tal que $AB^t = 0$, em que

$$A = [\ x \quad 4 \quad -2\ ] \quad \text{e} \quad B = [\ 2 \quad -3 \quad 5\ ].$$

Cópia Digital

1.1.6. Mostre que as matrizes $A = \begin{bmatrix} 1 & \frac{1}{y} \\ y & 1 \end{bmatrix}$, em que y é uma número real não nulo, verificam a equação $X^2 = 2X$.

1.1.7. Mostre que se A e B são matrizes que comutam com a matriz $M = \begin{bmatrix} 0 & 1 \\ -1 & 0 \end{bmatrix}$, então $AB = BA$.

1.1.8. (a) Determine todas as matrizes A, 2×2, **diagonais** (os elementos que estão fora da diagonal são iguais a zero) que comutam com toda matriz B, 2×2, ou seja, tais que $AB = BA$, para toda matriz B, 2×2.

(b) Determine todas as matrizes A, 2×2, que comutam com toda matriz B, 2×2, ou seja, tais que $AB = BA$, para toda matriz B, 2×2.

1.1.9. Verifique que $A^3 = \bar{0}$, para

$$A = \begin{bmatrix} 0 & 1 & 0 \\ 0 & 0 & 1 \\ 0 & 0 & 0 \end{bmatrix}.$$

O caso geral está no Exercício 1.1.29 na página 27.

1.1.10. Em uma cadeia de Markov considere a matriz de transição

$$T = \begin{array}{c} \begin{array}{ccc} ① & ② & ③ \end{array} \\ \begin{bmatrix} \frac{1}{3} & \frac{1}{3} & 0 \\ \frac{2}{3} & \frac{1}{3} & \frac{2}{3} \\ 0 & \frac{1}{3} & \frac{1}{3} \end{bmatrix} \end{array} \begin{array}{c} \\ ① \\ ② \\ ③ \end{array} \tag{1.7}$$

e o vetor de estados inicial

$$P_0 = \begin{bmatrix} \frac{1}{3} \\ \frac{1}{3} \\ \frac{1}{3} \end{bmatrix} \begin{array}{l} \text{está no estado 1} \\ \text{está no estado 2} \\ \text{está no estado 3} \end{array} \tag{1.8}$$

que representa uma população dividida de forma que $1/3$ da população está em cada estado.

Cópia Digital

Após uma unidade de tempo qual será a matriz de estado?

Exercícios usando o MATLAB®

Uma vez inicializado o MATLAB®, aparecerá na janela de comandos um prompt » ou `EDU»`. O prompt significa que o MATLAB® está esperando um comando. Todo comando deve ser finalizado teclando-se **Enter**. Comandos que foram dados anteriormente podem ser obtidos novamente usando as teclas ↑ e ↓. Enquanto se estiver escrevendo um comando, este pode ser corrigido usando as teclas ←, →, **Delete** e **Backspace**. O MATLAB® faz diferença entre letras maiúsculas e minúsculas.

No MATLAB®, pode-se obter ajuda sobre qualquer comando ou função. O comando
» `help`
(sem o prompt ») mostra uma listagem de todos os pacotes disponíveis. Ajuda sobre um pacote específico ou sobre um comando ou função específica pode ser obtida com o comando
» `help nome`,
(sem a vírgula e sem o prompt ») em que `nome` pode ser o nome de um pacote ou o nome de um comando ou função.

Além dos comandos e funções pré-definidas, escrevemos um pacote chamado `gaal` com funções específicas para a aprendizagem de Geometria Analítica e Álgebra Linear. Este pacote pode ser obtido gratuitamente através da internet no endereço `http://www.mat.ufmg.br/~regi`, assim como um texto com uma introdução ao MATLAB® e instruções de como instalar o pacote `gaal`. Depois deste pacote ser devidamente instalado, o comando `help gaal` no prompt do MATLAB® dá informações sobre este pacote.

Mais informações sobre as capacidades do MATLAB® podem ser obtidas em [4, 27].

Vamos descrever aqui alguns comandos que podem ser usados para a manipulação de matrizes. Outros comandos serão introduzidos a medida que forem necessários.

» `syms x y z` diz ao MATLAB® que as variáveis `x` `y` e `z` são simbólicas.

Cópia Digital

» `A=[a11,a12,...,a1n;a21,a22,...; ...,amn]` cria uma matriz, m por n, usando os elementos `a11, a12, ..., amn` e a armazena numa variável de nome `A`. Por exemplo, » `A=[1,2,3;4,5,6]` cria a matriz $A = \begin{bmatrix} 1 & 2 & 3 \\ 4 & 5 & 6 \end{bmatrix}$;

» `I=eye(n)` cria a matriz identidade n por n e a armazena numa variável `I`;

» `O=zeros(n)` ou » `O=zeros(m,n)` cria a matriz nula n por n ou m por n, respectivamente, e a armazena numa variável `O`;

» `A+B` é a soma de `A` e `B`,

» `A*B` é o produto de `A` por `B`,

» `A.'` é a transposta de `A`,

» `A-B` é a diferença `A` menos `B`,

» `num*A` é o produto do escalar `num` por `A`,

» `A^k` é a potência `A` elevado a k.

» `A(:,j)` é a coluna j da matriz `A`, » `A(i,:)` é a linha i da matriz `A`.

» `diag([d1,...,dn])` cria uma matriz diagonal, cujos elementos da diagonal são iguais aos elementos da matriz `[d1,...,dn]`, ou seja, são `d1,...,dn`.

» `A=sym(A)` converte a matriz `A` numa matriz em que os elementos são armazenados no formato simbólico. A função `numeric` faz o processo inverso.

» `solve(expr)` determina a solução da equação `expr=0`. Por exemplo, » `solve(x^2-4)` determina as soluções da equação $x^2 - 4 = 0$;

Comando do pacote GAAL:

» `A=randi(n)` ou » `A=randi(m,n)` cria uma matriz `n` por `n` ou `m` por `n`, respectivamente, com elementos inteiros aleatórios entre -5 e 5.

1.1.11. Use o MATLAB® para calcular alguns membros da sequência A, A^2, ..., A^k, ..., para

(a) $A = \begin{bmatrix} 1 & \frac{1}{2} \\ 0 & \frac{1}{3} \end{bmatrix}$;

(b) $A = \begin{bmatrix} \frac{1}{2} & \frac{1}{3} \\ 0 & -\frac{1}{5} \end{bmatrix}$.

A sequência parece estar convergindo para alguma matriz? Se estiver, para qual?

1.1.12. Calcule as potências das matrizes dadas a seguir e encontre experimentalmente (por tentativa!) o menor inteiro $k > 1$ tal que (use o comando » `A=sym(A)` depois de armazenar a matriz na variável `A`):

Cópia Digital

(a) $A^k = I_3$, em que $A = \begin{bmatrix} 0 & 0 & 1 \\ 1 & 0 & 0 \\ 0 & 1 & 0 \end{bmatrix}$.

(b) $A^k = I_4$, em que $A = \begin{bmatrix} 0 & 1 & 0 & 0 \\ -1 & 0 & 0 & 0 \\ 0 & 0 & 0 & 1 \\ 0 & 0 & 1 & 0 \end{bmatrix}$.

(c) $A^k = \bar{0}$, em que $A = \begin{bmatrix} 0 & 1 & 0 & 0 \\ 0 & 0 & 1 & 0 \\ 0 & 0 & 0 & 1 \\ 0 & 0 & 0 & 0 \end{bmatrix}$.

1.1.13. Vamos fazer um experimento no MATLAB® para tentar ter uma ideia do quão comum é encontrar matrizes cujo produto comuta. No prompt do MATLAB® digite a seguinte linha:

```
» c=0; for n=1:1000,A=randi(3);B=randi(3);if(A*B==B*A),c=c+1;end,end,c
```

(não esqueça das vírgulas e pontos e vírgulas!). O que esta linha está mandando o MATLAB® fazer é o seguinte:

- Criar um contador `c` e atribuir a ele o valor zero.
- Atribuir às variáveis `A` e `B`, 1000 matrizes 3×3 com entradas inteiras e aleatórias entre -5 e 5.
- Se `AB=BA`, ou seja, `A` e `B` comutarem, então o contador `c` é acrescido de 1.
- No final o valor existente na variável `c` é escrito.

Qual a conclusão que você tira do valor obtido na variável `c`?

1.1.14. Faça um experimento semelhante ao anterior, mas para o caso em que cada uma das matrizes é **diagonal**, isto é, os elementos que estão fora da diagonal são iguais a zero. Use a seta para cima $\uparrow$ para obter novamente a linha digitada e edite a linha no prompt do MATLAB® de forma a obter algo semelhante à linha:

```
» c=0; for n=1:1000,A=diag(randi(1,3));B=diag(randi(1,3));if( ....
```

Cópia Digital

Qual a conclusão que você tira do valor obtido na variável `c`?

1.1.15. Faça um experimento semelhante ao anterior, mas para o caso em que uma das matrizes é diagonal. Use a seta para cima ↑ para obter novamente a linha digitada e edite a linha no prompt do MATLAB® de forma a obter a seguinte linha:

```
» c=0; for n=1:1000,A=diag(randi(1,3));B=randi(3);if(A*B==B*A),c=c+1;A,B,end,end,c
```

Aqui são impressas as matrizes `A` e `B` quando elas comutarem. Qual a conclusão que você tira deste experimento? Qual a probabilidade de um tal par de matrizes comutarem?

Exercícios Teóricos

1.1.16. Sejam $E_1 = \begin{bmatrix} 1 \\ 0 \\ 0 \\ \vdots \\ 0 \end{bmatrix}, E_2 = \begin{bmatrix} 0 \\ 1 \\ 0 \\ \vdots \\ 0 \end{bmatrix}, \ldots, E_n = \begin{bmatrix} 0 \\ 0 \\ \vdots \\ 0 \\ 1 \end{bmatrix}$ matrizes $n \times 1$.

(a) Mostre que se

$$A = \begin{bmatrix} a_{11} & a_{12} & \ldots & a_{1n} \\ a_{21} & a_{22} & \ldots & a_{2n} \\ \vdots & & \ldots & \vdots \\ a_{m1} & a_{m2} & \ldots & a_{mn} \end{bmatrix}$$

é uma matriz $m \times n$, então AE_j é igual à coluna j da matriz A.

(b) Mostre que se

$$B = \begin{bmatrix} b_{11} & b_{12} & \ldots & b_{1m} \\ b_{21} & b_{22} & \ldots & b_{2m} \\ \vdots & & \ldots & \vdots \\ b_{n1} & b_{n2} & \ldots & b_{nm} \end{bmatrix},$$

é uma matriz $n \times m$ então $E_i^t B$ é igual à linha i da matriz B.

Cópia Digital

1.1.17. Seja

$$D = \begin{bmatrix} \lambda_1 & 0 & \dots & 0 \\ 0 & \lambda_2 & \dots & 0 \\ \vdots & & \ddots & \vdots \\ 0 & \dots & 0 & \lambda_n \end{bmatrix}$$

uma **matriz diagonal** $n \times n$, isto é, os elementos que estão fora da diagonal são iguais a zero. Seja

$$A = \begin{bmatrix} a_{11} & a_{12} & \dots & a_{1n} \\ a_{21} & a_{22} & \dots & a_{2n} \\ \vdots & & \dots & \vdots \\ a_{n1} & a_{n2} & \dots & a_{nn} \end{bmatrix}.$$

(a) Mostre que o produto AD é obtido da matriz A multiplicando-se cada coluna j por λ_j, ou seja, se $A = [\ A_1\ A_2\ \dots\ A_n\ ]$, em que $A_j = \begin{bmatrix} a_{1j} \\ \vdots \\ a_{nj} \end{bmatrix}$ é a coluna j de A, então

$$AD = [\ \lambda_1 A_1\ \lambda_2 A_2\ \dots\ \lambda_n A_n\ ].$$

(b) Mostre que o produto DA é obtido da matriz A multiplicando-se cada linha i por λ_i, ou seja, se $A = \begin{bmatrix} A_1 \\ A_2 \\ \vdots \\ A_n \end{bmatrix}$, em que $A_i = [\ a_{i1}\ \dots\ a_{in}\ ]$ é a linha i de A, então

$$DA = \begin{bmatrix} \lambda_1 A_1 \\ \lambda_2 A_2 \\ \vdots \\ \lambda_n A_n \end{bmatrix}.$$

Cópia Digital

1.1.18. Sejam A e B matrizes $m \times p$ e $p \times n$, respectivamente.

(a) Mostre que a j-ésima coluna do produto AB é igual ao produto AB_j, em que $B_j = \begin{bmatrix} b_{1j} \\ \vdots \\ b_{pj} \end{bmatrix}$ é a j-ésima coluna de B, ou seja, se $B = [\ B_1\ \ldots\ B_n\ ]$, então

$$AB = A[\ B_1\ \ldots\ B_n\ ] = [\ AB_1\ \ldots\ AB_n\ ];$$

(b) Mostre que a i-ésima linha do produto AB é igual ao produto A_iB, em que $A_i = [\ a_{i1}\ \ldots\ a_{ip}\ ]$ é a i-ésima linha de A, ou seja, se $A = \begin{bmatrix} A_1 \\ A_2 \\ \vdots \\ A_m \end{bmatrix}$, então

$$AB = \begin{bmatrix} A_1 \\ A_2 \\ \vdots \\ A_m \end{bmatrix} B = \begin{bmatrix} A_1B \\ A_2B \\ \vdots \\ A_mB \end{bmatrix}.$$

1.1.19. Seja A uma matriz $m \times n$ e $X = \begin{bmatrix} x_1 \\ \vdots \\ x_n \end{bmatrix}$ uma matriz $n \times 1$. Prove que $AX = \sum_{j=1}^{n} x_j A_j$, em que A_j é a j-ésima coluna de A. (Sugestão: Desenvolva o lado direito e chegue ao lado esquerdo.)

1.1.20. (a) Mostre que se A é uma matriz $m \times n$ tal que $AX = \bar{0}$, para toda matriz X, $n \times 1$, então $A = \bar{0}$. (Sugestão: use o Exercício 16 na página 23.)

Cópia Digital

(b) Sejam B e C matrizes $m \times n$, tais $BX = CX$, para todo X, $n \times 1$. Mostre que $B = C$. (Sugestão: use o item anterior.)

1.1.21. Mostre que a matriz identidade I_n é a única matriz tal que $A\,I_n = I_n A = A$ para qualquer matriz A, $n \times n$. (Sugestão: Seja J_n uma matriz tal que $A\,J_n = J_n\,A = A$. Mostre que $J_n = I_n$.)

1.1.22. Se $AB = BA$ e p é um inteiro positivo, mostre que $(AB)^p = A^p B^p$.

1.1.23. Sejam A, B e C matrizes $n \times n$.

(a) $(A + B)^2 = A^2 + 2AB + B^2$? E se $AB = BA$? Justifique.

(b) $(AB)C = C(AB)$? E se $AC = CA$ e $BC = CB$? Justifique.

(Sugestão: Veja o Exemplo 1.8 na página 14.)

1.1.24. (a) Se A e B são duas matrizes tais que $AB = \bar{0}$, então $A = \bar{0}$ ou $B = \bar{0}$? Justifique.

(b) Se $AB = \bar{0}$, então $BA = \bar{0}$? Justifique.

(c) Se A é uma matriz tal que $A^2 = \bar{0}$, então $A = \bar{0}$? Justifique.

1.1.25. Dizemos que uma matriz A, $n \times n$, é **simétrica** se $A^t = A$ e é **anti-simétrica** se $A^t = -A$.

(a) Mostre que se A é simétrica, então $a_{ij} = a_{ji}$, para $i, j = 1, \ldots n$ e que se A é anti-simétrica, então $a_{ij} = -a_{ji}$, para $i, j = 1, \ldots n$. Portanto, os elementos da diagonal principal de uma matriz anti-simétrica são iguais a zero.

(b) Mostre que se A e B são simétricas, então $A + B$ e αA são simétricas, para todo escalar α.

(c) Mostre que se A e B são simétricas, então AB é simétrica se, e somente se, $AB = BA$.

(d) Mostre que se A e B são anti-simétricas, então $A + B$ e αA são anti-simétricas, para todo escalar α.

(e) Mostre que para toda matriz A, $n \times n$, $A + A^t$ é simétrica e $A - A^t$ é anti-simétrica.

(f) Mostre que toda matriz quadrada A pode ser escrita como a soma de uma matriz simétrica e uma anti-simétrica. (Sugestão: Observe o resultado da soma de $A + A^t$ com $A - A^t$.)

Cópia Digital

1.1.26. Para matrizes quadradas $A = (a_{ij})_{n\times n}$ definimos o **traço** de A como sendo a soma dos elementos da diagonal (principal) de A, ou seja, $\operatorname{tr}(A) = \sum_{i=1}^{n} a_{ii}$.

(a) Mostre que $\operatorname{tr}(A+B) = \operatorname{tr}(A) + \operatorname{tr}(B)$.

(b) Mostre que $\operatorname{tr}(\alpha A) = \alpha \operatorname{tr}(A)$.

(c) Mostre que $\operatorname{tr}(A^t) = \operatorname{tr}(A)$.

(d) Mostre que $\operatorname{tr}(AB) = \operatorname{tr}(BA)$. (Sugestão: Prove inicialmente para matrizes 2×2.)

1.1.27. Seja A uma matriz $n \times n$. Mostre que se $AA^t = \bar{0}$, então $A = \bar{0}$. (Sugestão: use o traço.) E se a matriz A for $m \times n$, com $m \neq n$?

1.1.28. Já vimos que o produto de matrizes não é comutativo. Entretanto, certos conjuntos de matrizes são comutativos. Mostre que:

(a) Se D_1 e D_2 são matrizes diagonais $n \times n$, então $D_1D_2 = D_2D_1$.

(b) Se A é uma matriz $n \times n$ e

$$B = a_0 I_n + a_1 A + a_2 A^2 + \ldots + a_k A^k,$$

em que $a_0, \ldots, a_k$ são escalares, então $AB = BA$.

1.1.29. Uma matriz A é chamada **nilpotente** se $A^k = \bar{0}$, para algum inteiro positivo k. Verifique que a matriz

$$A = \begin{bmatrix} 0 & 1 & 0 & \cdots & 0 \\ 0 & 0 & 1 & \cdots & 0 \\ \vdots & \vdots & \ddots & \ddots & \vdots \\ 0 & 0 & 0 & \cdots & 1 \\ 0 & 0 & 0 & \cdots & 0 \end{bmatrix}_{n\times n},$$

é nilpotente.

Cópia Digital

Apêndice I: Notação de Somatório

São válidas algumas propriedades para a notação de somatório:

(a) O índice do somatório é uma variável muda que pode ser substituída por qualquer letra:

$$\sum_{i=1}^{n} f_i = \sum_{j=1}^{n} f_j.$$

(b) O somatório de uma soma pode ser escrito como uma soma de dois somatórios:

$$\sum_{i=1}^{n}(f_i + g_i) = \sum_{i=1}^{n} f_i + \sum_{i=1}^{n} g_i.$$

Pois,

$$\sum_{i=1}^{n}(f_i + g_i) = (f_1 + g_1) + \ldots + (f_n + g_n) =$$

$$= (f_1 + \ldots + f_n) + (g_1 + \ldots + g_n) = \sum_{i=1}^{n} f_i + \sum_{i=1}^{n} g_i.$$

Aqui foram aplicadas as propriedades associativa e comutativa da soma de números.

(c) Se no termo geral do somatório aparece um produto, em que um fator não depende do índice do somatório, então este fator pode "sair" do somatório:

$$\sum_{i=1}^{n} f_i\, g_k = g_k \sum_{i=1}^{n} f_i.$$

Pois,

$$\sum_{i=1}^{n} f_i\, g_k = f_1 g_k + \ldots + f_n g_k = g_k(f_1 + \ldots + f_n) = g_k \sum_{i=1}^{n} f_i.$$

Cópia Digital

Aqui foram aplicadas as propriedades distributiva e comutativa do produto em relação a soma de números.

(d) Num somatório duplo, a ordem dos somatórios pode ser trocada:

$$\sum_{i=1}^{n}\sum_{j=1}^{m} f_{ij} = \sum_{j=1}^{m}\sum_{i=1}^{n} f_{ij}.$$

Pois,

$$\begin{aligned}\sum_{i=1}^{n}\sum_{j=1}^{m} f_{ij} = \sum_{i=1}^{n}(f_{i1}+\ldots+f_{im}) = \\ = (f_{11}+\ldots+f_{1m})+\ldots+(f_{n1}+\ldots+f_{nm}) = \\ = (f_{11}+\ldots+f_{n1})+\ldots+(f_{1m}+\ldots+f_{nm}) = \\ = \sum_{j=1}^{m}(f_{1j}+\ldots+f_{nj}) = \sum_{j=1}^{m}\sum_{i=1}^{n} f_{ij}.\end{aligned}$$

Aqui foram aplicadas as propriedades comutativa e associativa da soma de números.

Cópia Digital

1.2 Sistemas de Equações Lineares

Muitos problemas em várias áreas da Ciência recaem na solução de sistemas lineares. Vamos ver como a álgebra matricial pode simplificar o estudo dos sistemas lineares.

Uma **equação linear** em n variáveis $x_1, x_2, \ldots, x_n$ é uma equação da forma

$$a_1x_1 + a_2x_2 + \ldots + a_nx_n = b\,,$$

em que $a_1, a_2, \ldots, a_n$ e b são constantes reais;

Um **sistema de equações lineares** ou simplesmente **sistema linear** é um conjunto de equações lineares, ou seja, é um conjunto de equações da forma

$$\left\{\begin{array}{ccccccccc} a_{11}x_1 & + & a_{12}x_2 & + & \ldots & + & a_{1n}x_n & = & b_1 \\ a_{21}x_1 & + & a_{22}x_2 & + & \ldots & + & a_{2n}x_n & = & b_2 \\ \vdots & & & & & & \vdots & = & \vdots \\ a_{m1}x_1 & + & a_{m2}x_2 & + & \ldots & + & a_{mn}x_n & = & b_m \end{array}\right.$$

em que a_{ij} e b_k são constantes reais, para $i, k = 1, \ldots, m$ e $j = 1, \ldots, n$.

Usando o produto de matrizes que definimos na seção anterior, o sistema linear acima pode ser escrito como uma equação matricial

$$\boxed{A\,X = B,}$$

em que

$$A = \begin{bmatrix} a_{11} & a_{12} & \ldots & a_{1n} \\ a_{21} & a_{22} & \ldots & a_{2n} \\ \vdots & & \ldots & \vdots \\ a_{m1} & a_{m2} & \ldots & a_{mn} \end{bmatrix}, \quad X = \begin{bmatrix} x_1 \\ x_2 \\ \vdots \\ x_n \end{bmatrix} \quad \text{e} \quad B = \begin{bmatrix} b_1 \\ b_2 \\ \vdots \\ b_m \end{bmatrix}.$$

Cópia Digital

Uma **solução** de um sistema linear é uma matriz $S = \begin{bmatrix} s_1 \\ s_2 \\ \vdots \\ s_n \end{bmatrix}$ tal que as equações do sistema são satisfeitas quando substituímos $x_1 = s_1, x_2 = s_2, \ldots, x_n = s_n$. O conjunto de todas as soluções do sistema é chamado **conjunto solução** ou **solução geral** do sistema. A matriz A é chamada **matriz do sistema linear.**

Exemplo 1.10. O sistema linear de duas equações e duas incógnitas

$$\begin{cases} x + 2y = 1 \\ 2x + y = 0 \end{cases}$$

pode ser escrito como

$$\begin{bmatrix} 1 & 2 \\ 2 & 1 \end{bmatrix} \begin{bmatrix} x \\ y \end{bmatrix} = \begin{bmatrix} 1 \\ 0 \end{bmatrix}.$$

A solução (geral) do sistema acima é $x = -1/3$ e $y = 2/3$ (verifique!) ou

$$X = \begin{bmatrix} -\frac{1}{3} \\ \frac{2}{3} \end{bmatrix}.$$

Uma forma de resolver um sistema linear é substituir o sistema inicial por outro que tenha o mesmo conjunto solução do primeiro, mas que seja mais fácil de resolver. O outro sistema é obtido depois de aplicar sucessivamente uma série de operações, que não alteram a solução do sistema, sobre as equações. As operações que são usadas são:

- Trocar a posição de duas equações do sistema;

Cópia Digital

- Multiplicar uma equação por um escalar diferente de zero;
- Somar a uma equação outra equação multiplicada por um escalar.

Estas operações são chamadas de **operações elementares**. Quando aplicamos operações elementares sobre as equações de um sistema linear somente os coeficientes do sistema são alterados, assim podemos aplicar as operações sobre a matriz de coeficientes do sistema, que chamamos de **matriz aumentada**, ou seja, a matriz

$$[A \mid B] = \left[\begin{array}{cccc:c} a_{11} & a_{12} & \dots & a_{1n} & b_1 \\ a_{21} & a_{22} & \dots & a_{2n} & b_2 \\ \vdots & & \dots & \vdots & \vdots \\ a_{m1} & a_{m2} & \dots & a_{mn} & b_m \end{array}\right].$$

Cópia Digital

Definição 1.5. Uma **operação elementar sobre as linhas** de uma matriz é uma das seguintes operações:

(a) Trocar a posição de duas linhas da matriz;

(b) Multiplicar uma linha da matriz por um escalar diferente de zero;

(c) Somar a uma linha da matriz um múltiplo escalar de outra linha.

O próximo teorema garante que ao aplicarmos operações elementares às equações de um sistema o conjunto solução não é alterado.

Teorema 1.2. *Se dois sistemas lineares $AX = B$ e $CX = D$, são tais que a matriz aumentada $[C \mid D]$ é obtida de $[A \mid B]$ aplicando-se uma operação elementar, então os dois sistemas possuem as mesmas soluções.*

Demonstração. A demonstração deste teorema segue-se de duas observações:

(a) Se X é solução de um sistema, então X também é solução do sistema obtido aplicando-se uma operação elementar sobre suas equações (verifique!).

(b) Se o sistema $CX = D$, é obtido de $AX = B$ aplicando-se uma operação elementar às suas equações (ou equivalentemente às linhas da sua matriz aumentada), então o sistema $AX = B$ também pode ser obtido de $CX = D$ aplicando-se uma operação elementar às suas equações, pois cada operação elementar possui uma operação elementar inversa do mesmo tipo, que desfaz o que a anterior fez (verifique!).

Pela observação (b), $AX = B$ e $CX = D$ podem ser obtidos um do outro aplicando-se uma operação elementar sobre as suas equações. E pela observação (a), os dois possuem as mesmas soluções. ■

Dois sistemas que possuem o mesmo conjunto solução são chamados **sistemas equivalentes**. Portanto, segue-se do Teorema 1.2 que aplicando-se operações elementares às equações de um sistema linear obtemos sistemas equivalentes.

1.2.1 Método de Gauss-Jordan

O método que vamos usar para resolver sistemas lineares consiste na aplicação de operações elementares às linhas da matriz aumentada do sistema até que obtenhamos uma matriz numa forma em que o sistema associado a esta matriz seja de fácil resolução.

Vamos procurar obter uma matriz numa forma em que todas as linhas não nulas possuam como primeiro elemento não nulo (chamado **pivô**) o número 1 . Além disso, se uma coluna contém um pivô, então todos os seus outros elementos terão que ser iguais a zero. Vamos ver no exemplo seguinte como conseguimos isso. Neste exemplo veremos como a partir do faturamento e do gasto com insumos podemos determinar quanto foi produzido de cada produto manufaturado em uma indústria.

Cópia Digital

Exemplo 1.11. Uma indústria produz três produtos, X, Y e Z, utilizando dois tipos de insumo, A e B. Para a manufatura de cada kg de X são utilizados 1 grama do insumo A e 2 gramas do insumo B; para cada kg de Y, 1 grama de insumo A e 1 grama de insumo B e, para cada kg de Z, 1 grama de A e 4 gramas de B. O preço de venda do kg de cada um dos produtos X, Y e Z é R$ 2,00, R$ 3,00 e R$ 5,00, respectivamente. Com a venda de toda a produção de X, Y e Z manufaturada com 1 kg de A e 2 kg de B, essa indústria arrecadou R$ 2500,00. Vamos determinar quantos kg de cada um dos produtos X, Y e Z foram vendidos. Como vimos no Exemplo 1.6 na página 7, usando matrizes o esquema de produção pode ser descrito da seguinte forma:

$$\begin{array}{r} \\ \text{gramas de A/kg} \\ \text{gramas de B/kg} \\ \text{preço/kg} \end{array} \begin{array}{c} \begin{array}{ccc} \text{X} & \text{Y} & \text{Z} \end{array} \\ \begin{bmatrix} 1 & 1 & 1 \\ 2 & 1 & 4 \\ 2 & 3 & 5 \end{bmatrix} \end{array} = A \qquad X = \begin{bmatrix} x \\ y \\ z \end{bmatrix} \begin{array}{l} \text{kg de X produzidos} \\ \text{kg de Y produzidos} \\ \text{kg de Z produzidos} \end{array}$$

$$AX = \begin{bmatrix} x+y+z \\ 2x+y+4z \\ 2x+3y+5z \end{bmatrix} = \begin{bmatrix} 1000 \\ 2000 \\ 2500 \end{bmatrix} \begin{array}{l} \text{gramas de A usados} \\ \text{gramas de B usados} \\ \text{arrecadação} \end{array}$$

Assim, precisamos resolver o sistema linear

$$\begin{cases} x + y + z = 1000 \\ 2x + y + 4z = 2000 \\ 2x + 3y + 5z = 2500 \end{cases}$$

cuja matriz aumentada é

$$\left[\begin{array}{ccc:c} 1 & 1 & 1 & 1000 \\ 2 & 1 & 4 & 2000 \\ 2 & 3 & 5 & 2500 \end{array}\right]$$

1ª eliminação:

Cópia Digital

Vamos procurar para pivô da 1ª linha um elemento não nulo da primeira coluna não nula (se for o caso, podemos usar a troca de linhas para "trazê-lo" para a primeira linha). Como o primeiro elemento da primeira coluna é igual à 1 ele será o primeiro pivô. Agora, precisamos "zerar" os outros elementos da 1ª coluna, que é a coluna do pivô, para isto, adicionamos à 2ª linha, -2 vezes a 1ª linha e adicionamos à 3ª linha, também, -2 vezes a 1ª linha.

$$\boxed{\begin{array}{l} -2\times 1^{\text{a}} \text{ linha} + 2^{\text{a}} \text{ linha} \longrightarrow 2^{\text{a}} \text{ linha} \\ -2\times 1^{\text{a}} \text{ linha} + 3^{\text{a}} \text{ linha} \longrightarrow 3^{\text{a}} \text{ linha} \end{array}} \qquad \left[\begin{array}{ccc|c} 1 & 1 & 1 & 1000 \\ 0 & -1 & 2 & 0 \\ 0 & 1 & 3 & 500 \end{array}\right]$$

2ª eliminação:

Olhamos para a sub-matriz obtida eliminando-se a 1ª linha. Escolhemos para pivô um elemento diferente de zero na 1ª coluna não nula desta sub-matriz. Vamos escolher o elemento de posição 2,2. Como temos que "fazer" o pivô igual à um, vamos multiplicar a 2ª linha por -1.

$$\boxed{-1\times 2^{\text{a}} \text{ linha} \longrightarrow 2^{\text{a}} \text{ linha}} \qquad \left[\begin{array}{ccc|c} 1 & 1 & 1 & 1000 \\ 0 & 1 & -2 & 0 \\ 0 & 1 & 3 & 500 \end{array}\right]$$

Agora, precisamos "zerar" os outros elementos da 2ª coluna, que é a coluna do pivô, para isto, somamos à 1ª linha, -1 vezes a 2ª e somamos à 3ª linha, também, -1 vezes a 2ª.

$$\boxed{\begin{array}{l} -1\times 2^{\text{a}} \text{ linha} + 1^{\text{a}} \text{ linha} \longrightarrow 1^{\text{a}} \text{ linha} \\ -1\times 2^{\text{a}} \text{ linha} + 3^{\text{a}} \text{ linha} \longrightarrow 3^{\text{a}} \text{ linha} \end{array}} \qquad \left[\begin{array}{ccc|c} 1 & 0 & 3 & 1000 \\ 0 & 1 & -2 & 0 \\ 0 & 0 & 5 & 500 \end{array}\right]$$

3ª eliminação:

Olhamos para a sub-matriz obtida eliminando-se a 1ª e a 2ª linha. Escolhemos para pivô um elemento diferente de zero na 1ª coluna não nula desta sub-matriz. Temos

Copia Digital

de escolher o elemento de posição 3,3 e como temos de "fazer" o pivô igual à 1, vamos multiplicar a 3ª linha por 1/5.

$$\boxed{\tfrac{1}{5}\times 3^{\text{a}}\text{ linha} \longrightarrow 3^{\text{a}}\text{ linha}} \qquad \left[\begin{array}{ccc:c} 1 & 0 & 3 & 1000 \\ 0 & 1 & -2 & 0 \\ 0 & 0 & 1 & 100 \end{array}\right]$$

Agora, precisamos "zerar" os outros elementos da 3ª coluna, que é a coluna do pivô, para isto, somamos à 1ª linha, -3 vezes a 3ª e somamos à 2ª linha, 2 vezes a 3ª.

$$\boxed{\begin{array}{r} -3\times 3^{\text{a}}\text{ linha} + 1^{\text{a}}\text{ linha} \longrightarrow 1^{\text{a}}\text{ linha} \\ 2\times 3^{\text{a}}\text{ linha} + 2^{\text{a}}\text{ linha} \longrightarrow 2^{\text{a}}\text{ linha} \end{array}} \qquad \left[\begin{array}{ccc:c} 1 & 0 & 0 & 700 \\ 0 & 1 & 0 & 200 \\ 0 & 0 & 1 & 100 \end{array}\right]$$

Portanto, o sistema dado é equivalente ao sistema

$$\left\{\begin{array}{rcl} x & = & 700 \\ y & = & 200 \\ z & = & 100 \end{array}\right.$$

que possui solução geral dada por

$$X = \begin{bmatrix} x \\ y \\ z \end{bmatrix} = \begin{bmatrix} 700 \\ 200 \\ 100 \end{bmatrix}.$$

Portanto, foram vendidos 700 kg do produto X, 200 kg do produto Y e 100 kg do produto Z.

A última matriz que obtivemos no exemplo anterior está na forma que chamamos de **escalonada reduzida**.

Cópia Digital

Definição 1.6. Uma matriz $A = (a_{ij})_{m\times n}$ está na forma **escalonada reduzida** quando satisfaz as seguintes condições:

(a) Todas as linhas nulas (formadas inteiramente por zeros) ocorrem abaixo das linhas não nulas;

(b) O **pivô** (1º elemento não nulo de uma linha) de cada linha não nula é igual à 1;

(c) O pivô de cada linha não nula ocorre à direita do pivô da linha anterior.

(d) Se uma coluna contém um pivô, então todos os seus outros elementos são iguais a zero.

Se uma matriz satisfaz as propriedades (a) e (c), mas não necessariamente (b) e (d), dizemos que ela está na forma **escalonada**.

Exemplo 1.12. As matrizes

$$\begin{bmatrix} 1 & 0 & 0 \\ 0 & 1 & 0 \\ 0 & 0 & 1 \end{bmatrix} \quad \text{e} \quad \begin{bmatrix} 1 & 3 & 0 & 2 \\ 0 & 0 & 1 & -3 \\ 0 & 0 & 0 & 0 \end{bmatrix}$$

são escalonadas reduzidas, enquanto

$$\begin{bmatrix} 1 & 1 & 1 \\ 0 & -1 & 2 \\ 0 & 0 & 5 \end{bmatrix} \quad \text{e} \quad \begin{bmatrix} 1 & 3 & -1 & 5 \\ 0 & 0 & -5 & 15 \\ 0 & 0 & 0 & 0 \end{bmatrix}$$

Cópia Parcial

são escalonadas, mas **não** são escalonadas reduzidas.

Este método de resolução de sistemas, que consiste em aplicar operações elementares às linhas da matriz aumentada até que a matriz do sistema esteja na forma escalonada reduzida, é conhecido como **método de Gauss-Jordan**.

Exemplo 1.13. Considere o seguinte sistema

$$\begin{cases} x + 3y + 13z = 9 \\ y + 5z = 2 \\ -2y - 10z = -8 \end{cases}$$

A sua matriz aumentada é

$$\left[\begin{array}{ccc:c} 1 & 3 & 13 & 9 \\ 0 & 1 & 5 & 2 \\ 0 & -2 & -10 & -8 \end{array}\right]$$

1ª eliminação:
Como o pivô da 1ª linha é igual à 1 e os outros elementos da 1ª coluna são iguais a zero, não há nada o que fazer na 1ª eliminação.

$$\left[\begin{array}{ccc:c} 1 & 3 & 13 & 9 \\ 0 & 1 & 5 & 2 \\ 0 & -2 & -10 & -8 \end{array}\right]$$

2ª eliminação:
Olhamos para submatriz obtida eliminando-se a 1ª linha. Escolhemos para pivô um elemento não nulo da 1ª coluna não nula da submatriz. Escolhemos o elemento de

Cópia Digital

posição 2,2. Como ele é igual à 1, precisamos, agora, "zerar" os outros elementos da coluna do pivô. Para isto somamos à 1ª linha, -3 vezes a 2ª e somamos à 3ª linha, 2 vezes a 2ª.

$$\boxed{\begin{array}{r} -3\times 2^{\text{a}} \text{ linha} + 1^{\text{a}} \text{ linha} \longrightarrow 1^{\text{a}} \text{ linha} \\ 2\times 2^{\text{a}} \text{ linha} + 3^{\text{a}} \text{ linha} \longrightarrow 3^{\text{a}} \text{ linha} \end{array}} \qquad \left[\begin{array}{rrr|r} 1 & 0 & -2 & 3 \\ 0 & 1 & 5 & 2 \\ 0 & 0 & 0 & -4 \end{array}\right]$$

Portanto, o sistema dado é equivalente ao sistema

$$\left\{\begin{array}{rcrcrcr} x & & & - & 2z & = & 3 \\ & & y & + & 5z & = & 2 \\ & & & & 0 & = & -4 \end{array}\right.$$

que **não** possui solução.

Em geral, um sistema linear não tem solução se, e somente se, a última linha não nula da forma escalonada reduzida da sua matriz aumentada for da forma $[\,0 \ldots 0 \,|\, b'_m\,]$, com $b'_m \neq 0$.

Exemplo 1.14. Considere o seguinte sistema

$$\left\{\begin{array}{rcrcrcrcr} & & & & 3z & - & 9w & = & 6 \\ 5x & + & 15y & - & 10z & + & 40w & = & -45 \\ x & + & 3y & - & z & + & 5w & = & -7 \end{array}\right.$$

A sua matriz aumentada é

$$\left[\begin{array}{rrrr|r} 0 & 0 & 3 & -9 & 6 \\ 5 & 15 & -10 & 40 & -45 \\ 1 & 3 & -1 & 5 & -7 \end{array}\right]$$

Cópia Digital

1ª eliminação:
Como temos que "fazer" o pivô igual à um, escolhemos para pivô o elemento de posição 3,1. Precisamos "colocá-lo" na primeira linha, para isto, trocamos a 3ª linha com a 1ª .

$$\boxed{1^{\text{a}} \text{ linha} \longleftrightarrow 4^{\text{a}} \text{ linha}} \qquad \left[\begin{array}{cccc|c} 1 & 3 & -1 & 5 & -7 \\ 5 & 15 & -10 & 40 & -45 \\ 0 & 0 & 3 & -9 & 6 \end{array}\right]$$

Agora, precisamos "zerar" os outros elementos da 1ª coluna, que é a coluna do pivô, para isto, adicionamos à 2ª linha, -5 vezes a 1ª.

$$\boxed{-5\times 1^{\text{a}} \text{ linha} + 2^{\text{a}} \text{ linha} \longrightarrow 2^{\text{a}} \text{ linha}} \qquad \left[\begin{array}{cccc|c} 1 & 3 & -1 & 5 & -7 \\ 0 & 0 & -5 & 15 & -10 \\ 0 & 0 & 3 & -9 & 6 \end{array}\right]$$

2ª eliminação:
Olhamos para a sub-matriz obtida eliminando-se a 1ª linha. Escolhemos para pivô um elemento diferente de zero na 1ª coluna não nula desta sub-matriz. Escolhemos o elemento de posição 2,3. Como temos que fazer o pivô igual à 1, multiplicamos a 2ª linha por $-1/5$.

$$\boxed{-(1/5)\times 2^{\text{a}} \text{ linha} \longrightarrow 2^{\text{a}} \text{ linha}} \qquad \left[\begin{array}{cccc|c} 1 & 3 & -1 & 5 & -7 \\ 0 & 0 & 1 & -3 & 2 \\ 0 & 0 & 3 & -9 & 6 \end{array}\right]$$

Agora, precisamos "zerar" os outros elementos da 2ª coluna, que é a coluna do pivô, para isto, adicionamos à 1ª linha a 2ª e à 3ª linha, -3 vezes a 2ª.

$$\boxed{\begin{array}{r} 2^{\text{a}} \text{ linha} + 1^{\text{a}} \text{ linha} \longrightarrow 1^{\text{a}} \text{ linha} \\ -3\times 2^{\text{a}} \text{ linha} + 3^{\text{a}} \text{ linha} \longrightarrow 3^{\text{a}} \text{ linha} \end{array}} \qquad \left[\begin{array}{cccc|c} 1 & 3 & 0 & 2 & -5 \\ 0 & 0 & 1 & -3 & 2 \\ 0 & 0 & 0 & 0 & 0 \end{array}\right]$$

Cópia Digital

Esta matriz é escalonada reduzida. Portanto, o sistema dado é equivalente ao sistema seguinte

$$\begin{cases} x + 3y + 2w = -5 \\ z - 3w = 2. \end{cases}$$

A matriz deste sistema possui duas colunas sem pivôs. As variáveis que não estão associadas a pivôs podem ser consideradas **variáveis livres**, isto é, podem assumir valores arbitrários. Neste exemplo as variáveis y e w não estão associadas a pivôs e podem ser consideradas variáveis livres. Sejam $w = \alpha$ e $y = \beta$. As variáveis associadas aos pivôs terão os seus valores dependentes das variáveis livres,

$$z = 2 + 3\alpha, \; x = -5 - 2\alpha - 3\beta.$$

Assim, a solução geral do sistema é

$$X = \begin{bmatrix} x \\ y \\ z \\ w \end{bmatrix} = \begin{bmatrix} -5 - 2\alpha - 3\beta \\ \beta \\ 2 + 3\alpha \\ \alpha \end{bmatrix}, \quad \text{para todos os valores de } \alpha \text{ e } \beta \text{ reais.}$$

Em geral, se o sistema linear tiver solução e a forma escalonada reduzida da matriz aumentada possuir colunas sem pivôs, as variáveis que **não** estão associadas a pivôs podem ser consideradas **variáveis livres**, isto é, podem assumir valores arbitrários. As variáveis associadas aos pivôs terão os seus valores dependentes das variáveis livres.

Lembramos que o sistema linear não tem solução se a última linha não nula da forma escalonada reduzida da matriz aumentada do sistema for da forma $[\,0 \ldots 0 \,|\, b'_m\,]$, com $b'_m \neq 0$, como no Exemplo 1.13 na página 39.

Cópia Digital

Observação. Para se encontrar a solução de um sistema linear não é necessário transformar a matriz aumentada do sistema na sua forma escalonada reduzida, mas se a matriz está nesta forma, o sistema associado é o mais simples possível. Um outro método de resolver sistemas lineares consiste em, através da aplicação de operações elementares à matriz aumentada do sistema, se chegar a uma matriz que é somente **escalonada** (isto é, uma matriz que satisfaz as condições (a) e (c), mas não necessariamente (b) e (d) da Definição 1.6). Este método é conhecido como **método de Gauss**.

O próximo resultado mostra que um sistema linear que tenha mais de uma solução não pode ter um número finito de soluções.

Proposição 1.3. *Sejam A uma matriz $m \times n$ e B uma matriz $m \times 1$. Se o sistema linear $A\,X = B$ possui duas soluções distintas $X_0 \neq X_1$, então ele tem infinitas soluções.*

Demonstração. Seja

$$X_\lambda = (1-\lambda)X_0 + \lambda X_1, \quad \text{para } \lambda \in \mathbb{R}.$$

Vamos mostrar que X_λ é solução do sistema $A\,X = B$, para qualquer $\lambda \in \mathbb{R}$. Para isto vamos mostrar que $A\,X_\lambda = B$.

Aplicando as propriedades (i), (j) das operações matriciais (Teorema 1.1 na página 9) obtemos

$$A\,X_\lambda = A[(1-\lambda)X_0 + \lambda X_1] = A(1-\lambda)X_0 + A\lambda X_1 = (1-\lambda)A\,X_0 + \lambda A\,X_1$$

Cópia Digital

Como X_0 e X_1 são soluções de $A\,X = B$, então $A\,X_0 = B$ e $A\,X_1 = B$, portanto

$$A\,X_\lambda = (1-\lambda)B + \lambda B = [(1-\lambda)+\lambda]B = B,$$

pela propriedade (f) do Teorema 1.1.

Assim, o sistema $A\,X = B$ tem infinitas soluções, pois para todo valor de $\lambda \in \mathbb{R}$, X_λ é solução e $X_\lambda - X_{\lambda'} = (\lambda - \lambda')(X_1 - X_0)$, ou seja, $X_\lambda \neq X_{\lambda'}$, para $\lambda \neq \lambda'$. ■

Observe que na demonstração, para $\lambda = 0$, então $X_\lambda = X_0$, para $\lambda = 1$, então $X_\lambda = X_1$, para $\lambda = 1/2$, então $X_\lambda = \frac{1}{2}X_0 + \frac{1}{2}X_1$, para $\lambda = 3$, então $X_\lambda = -2X_0 + 3X_1$ e para $\lambda = -2$, então $X_\lambda = 3X_0 - 2X_1$.

No Exemplo 3.4 na página 151 temos uma interpretação geométrica desta demonstração.

Para resolver sistemas lineares vimos aplicando operações elementares à matriz aumentada do sistema linear. Isto pode ser feito com quaisquer matrizes.

1.2.2 Matrizes Equivalentes por Linhas

Definição 1.7. Uma matriz $A = (a_{ij})_{m\times n}$ é **equivalente por linhas** a uma matriz $B = (b_{ij})_{m\times n}$, se B pode ser obtida de A aplicando-se uma sequência de operações elementares sobre as suas linhas.

Cópia Digital

Exemplo 1.15. Observando os Exemplos 1.11, 1.14 e 1.13, vemos que as matrizes

$$\begin{bmatrix} 1 & 1 & 1 \\ 2 & 1 & 4 \\ 2 & 3 & 5 \end{bmatrix}, \quad \begin{bmatrix} 0 & 0 & 3 & -9 \\ 5 & 15 & -10 & 40 \\ 1 & 3 & -1 & 5 \end{bmatrix}, \quad \begin{bmatrix} 1 & 3 & 13 \\ 0 & 1 & 5 \\ 0 & -2 & -10 \end{bmatrix}$$

são equivalentes por linhas às matrizes

$$\begin{bmatrix} 1 & 0 & 0 \\ 0 & 1 & 0 \\ 0 & 0 & 1 \end{bmatrix}, \quad \begin{bmatrix} 1 & 3 & 0 & 2 \\ 0 & 0 & 1 & -3 \\ 0 & 0 & 0 & 0 \end{bmatrix}, \quad \begin{bmatrix} 1 & 0 & -2 \\ 0 & 1 & 5 \\ 0 & 0 & 0 \end{bmatrix},$$

respectivamente. Matrizes estas que são escalonadas reduzidas.

Cuidado: elas são equivalentes por linhas, **não** são iguais!

A relação "ser equivalente por linhas" satisfaz as seguintes propriedades, cuja verificação deixamos como exercício para o leitor:

- Toda matriz é equivalente por linhas a ela mesma (reflexividade);
- Se A é equivalente por linhas a B, então B é equivalente por linhas a A (simetria);
- Se A é equivalente por linhas a B e B é equivalente por linhas a C, então A é equivalente por linhas a C (transitividade).

Toda matriz é equivalente por linhas a uma matriz na forma escalonada reduzida e a demonstração, que omitiremos, pode ser feita da mesma maneira que fizemos no caso particular das matrizes aumentadas dos Exemplos 1.11, 1.14 e 1.13. No Teorema 5.15 na página 339 mostramos que essa matriz escalonada reduzida é a única matriz na forma escalonada reduzida equivalente a A.

Cópia Digital

Teorema 1.4. *Toda matriz $A = (a_{ij})_{m\times n}$ é equivalente por linhas a uma única matriz escalonada reduzida*

$$R = (r_{ij})_{m\times n}.$$

O próximo resultado será usado para provar alguns resultados no capítulo de inversão de matrizes.

Proposição 1.5. *Seja R uma matriz $n \times n$, na forma escalonada reduzida. Se $R \neq I_n$, então R tem uma linha nula.*

Demonstração. Observe que o pivô de uma linha i está sempre numa coluna j com $j \geq i$. Portanto, ou a última linha de R é nula ou o pivô da linha n está na posição n, n. Mas, neste caso todas as linhas anteriores são não nulas e os pivôs de cada linha i está na coluna i, ou seja, $R = I_n$. ■

Cópia Digital

1.2.3 Sistemas Lineares Homogêneos

Um sistema linear da forma

$$\left\{\begin{array}{ccccccccc} a_{11}x_1 & + & a_{12}x_2 & + & \dots & + & a_{1n}x_n & = & 0 \\ a_{21}x_1 & + & a_{22}x_2 & + & \dots & + & a_{2n}x_n & = & 0 \\ \vdots & & & & & & \vdots & = & \vdots \\ a_{m1}x_1 & + & a_{m2}x_2 & + & \dots & + & a_{mn}x_n & = & 0 \end{array}\right. \tag{1.9}$$

é chamado **sistema homogêneo**. O sistema (1.9) pode ser escrito como $A\,X = \bar{0}$.

Todo sistema homogêneo admite pelo menos a solução $X = \begin{bmatrix} x_1 \\ x_2 \\ \vdots \\ x_n \end{bmatrix} = \begin{bmatrix} 0 \\ 0 \\ \vdots \\ 0 \end{bmatrix}$ chamada de **solução trivial**. Portanto, todo sistema homogêneo tem solução. Além disso ou tem somente a solução trivial ou tem infinitas soluções.

Observação. Para resolver um sistema linear homogêneo $A\,X = \bar{0}$, basta escalonarmos a matriz A do sistema, já que sob a ação de uma operação elementar a coluna de zeros não é alterada. Mas, é preciso ficar atento quando se escreve o sistema linear associado à matriz resultante das operações elementares, para se levar em consideração esta coluna de zeros que não vimos escrevendo.

Teorema 1.6. *Se $A = (a_{ij})_{m\times n}$, é tal que $m < n$, então o sistema homogêneo $AX = \bar{0}$ tem solução diferente da solução trivial, ou seja, todo sistema homogêneo com menos equações do que incógnitas tem infinitas soluções.*

Cópia Digital

Demonstração. Como o sistema tem menos equações do que incógnitas ($m < n$), o número de linhas não nulas r da forma escalonada reduzida da matriz aumentada do sistema também é tal que $r < n$. Assim, temos r pivôs e $n - r$ variáveis (incógnitas) livres, que podem assumir todos os valores reais. Logo, o sistema admite solução não trivial e portanto infinitas soluções. ■

O conjunto solução de um sistema linear homogêneo satisfaz duas propriedades interessantes. Estas propriedades terão um papel decisivo no estudo de subespaços de $\mathbb{R}^n$ na Seção 5.2 na página 308.

Proposição 1.7. *Seja $A = (a_{ij})_{m\times n}$.*

(a) *Se X e Y são soluções do sistema homogêneo, $AX = \bar{0}$, então $X + Y$ também o é.*

(b) *Se X é solução do sistema homogêneo, $AX = \bar{0}$, então αX também o é.*

Cópia Digital

Demonstração. (a) Se X e Y são soluções do sistema homogêneo $AX = \bar{0}$, então $AX = \bar{0}$ e $AY = \bar{0}$ e portanto $X + Y$ também é solução, pois $A(X + Y) = AX + AY = \bar{0} + \bar{0} = \bar{0}$;

(b) Se X é solução do sistema homogêneo $AX = \bar{0}$, então αX também o é, pois $A(\alpha X) = \alpha AX = \alpha\bar{0} = \bar{0}$.

■

Estas propriedades não são válidas para sistemas lineares em geral. Por exemplo, considere o sistema linear $A\,X = B$, em que $A = [1]$ e $B = [1]$. A solução deste sistema é $X = [1]$. Mas, $X + X = 2\,X = 2$, não é solução do sistema.

1.2.4 Aplicação: Cadeias de Markov

Exemplo 1.16. Vamos retomar a cadeia de Markov do Exemplo 1.9 na página 16. Vamos supor que uma população é dividida em três estados (por exemplo: ricos, classe média e pobres) e que em cada unidade de tempo a probabilidade de mudança de um estado para outro seja constante no tempo, só dependa dos estados.

Seja t_{ij} a probabilidade de mudança do estado j para o estado i em uma unidade de tempo (geração). A matriz de transição é dada por

$$T = \begin{array}{c} \begin{array}{ccc} ① & ② & ③ \end{array} \\ \begin{bmatrix} t_{11} & t_{12} & t_{13} \\ t_{21} & t_{22} & t_{23} \\ t_{31} & t_{32} & t_{33} \end{bmatrix} \end{array} \begin{array}{c} \\ ① \\ ② \\ ③ \end{array}$$

Vamos considerar a matriz de transição

Cópia Digital

$$T = \begin{array}{c} \begin{array}{ccc} ① & ② & ③ \end{array} \\ \begin{bmatrix} \frac{1}{2} & \frac{1}{4} & 0 \\ \frac{1}{2} & \frac{1}{2} & \frac{1}{2} \\ 0 & \frac{1}{4} & \frac{1}{2} \end{bmatrix} \end{array} \begin{array}{c} ① \\ ② \\ ③ \end{array}$$

Vamos descobrir qual distribuição inicial da população entre os três estados permanece inalterada, geração após geração. Ou seja, vamos determinar um vetor de estado P tal que

$$TP = P \quad \text{ou} \quad TP = I_3P \quad \text{ou} \quad (T - I_3)P = \bar{0}.$$

Assim, precisamos resolver o sistema linear homogêneo

$$(T - I_3)X = \bar{0} \quad \Leftrightarrow \quad \begin{cases} -\frac{1}{2}x + \frac{1}{4}y = 0 \\ \frac{1}{2}x - \frac{1}{2}y + \frac{1}{2}z = 0 \\ \frac{1}{4}y - \frac{1}{2}z = 0 \end{cases}$$

cuja matriz aumentada é

$$\left[\begin{array}{ccc:c} -\frac{1}{2} & \frac{1}{4} & 0 & 0 \\ \frac{1}{2} & -\frac{1}{2} & \frac{1}{2} & 0 \\ 0 & \frac{1}{4} & -\frac{1}{2} & 0 \end{array}\right]$$

1ª eliminação:

$$\boxed{-2\times 1^{\text{a}} \text{ linha} \longrightarrow 2^{\text{a}} \text{ linha}} \qquad \left[\begin{array}{ccc:c} 1 & -\frac{1}{2} & 0 & 0 \\ \frac{1}{2} & -\frac{1}{2} & \frac{1}{2} & 0 \\ 0 & \frac{1}{4} & -\frac{1}{2} & 0 \end{array}\right]$$

$$\boxed{-\tfrac{1}{2}\times 1^{\text{a}} \text{ linha} + 2^{\text{a}} \text{ linha} \longrightarrow 2^{\text{a}} \text{ linha}} \qquad \left[\begin{array}{ccc:c} 1 & -\frac{1}{2} & 0 & 0 \\ 0 & -\frac{1}{4} & \frac{1}{2} & 0 \\ 0 & \frac{1}{4} & -\frac{1}{2} & 0 \end{array}\right]$$

Cópia Digital

2ª eliminação:

$$\boxed{-4\times 2^{\text{a}}\text{ linha} \longrightarrow 2^{\text{a}}\text{ linha}} \qquad \left[\begin{array}{ccc|c} 1 & -\frac{1}{2} & 0 & 0 \\ 0 & 1 & -2 & 0 \\ 0 & \frac{1}{4} & -\frac{1}{2} & 0 \end{array}\right]$$

$$\boxed{\begin{array}{r} \frac{1}{2}\times 2^{\text{a}}\text{ linha} + 1^{\text{a}}\text{ linha} \longrightarrow 1^{\text{a}}\text{ linha} \\ -\frac{1}{4}\times 2^{\text{a}}\text{ linha} + 3^{\text{a}}\text{ linha} \longrightarrow 3^{\text{a}}\text{ linha} \end{array}} \qquad \left[\begin{array}{ccc|c} 1 & 0 & -1 & 0 \\ 0 & 1 & -2 & 0 \\ 0 & 0 & 0 & 0 \end{array}\right]$$

Portanto, o sistema dado é equivalente ao sistema seguinte

$$\left\{\begin{array}{rcrcl} x & & - & z & = & 0 \\ & y & - & 2z & = & 0 \end{array}\right.$$

Seja $z = \alpha$. Então $y = 2\alpha$ e $x = \alpha$. Assim, a solução geral do sistema é

$$X = \begin{bmatrix} p_1 \\ p_2 \\ p_3 \end{bmatrix} = \alpha \begin{bmatrix} 1 \\ 2 \\ 1 \end{bmatrix}, \quad \text{para todo } \alpha \in \mathbb{R}.$$

Tomando a solução tal que $p_1 + p_2 + p_3 = 1$ obtemos que se a população inicial for distribuída de forma que $p_1 = 1/4$ da população esteja no estado 1, $p_2 = 1/2$ da população esteja no estado 2 e $p_3 = 1/4$, esteja no estado 3, então esta distribuição permanecerá constante geração após geração.

1.2.5 Matrizes Elementares (opcional)

Cópia Digital

Definição 1.8. Uma **matriz elementar** $n \times n$ é uma matriz obtida da matriz identidade I_n aplicando-se uma, e somente uma, operação elementar.

Vamos denotar por E_{ij} a matriz elementar obtida trocando-se a linha i com a linha j da matriz I_n, $E_i(\alpha)$ a matriz elementar obtida multiplicando-se a linha i da matriz I_n pelo escalar $\alpha \neq 0$ e $E_{i,j}(\alpha)$ a matriz elementar obtida da matriz I_n, somando-se à linha j, α vezes a linha i.

$$E_{i,j} = \begin{array}{c} \begin{bmatrix} 1 & 0 & \cdot & \cdot & \cdot & \cdot & \cdot & \cdot & 0 \\ 0 & \ddots & & & & & & & \cdot \\ \cdot & & 1 & & & & & & \cdot \\ \cdot & & & 0 & \dots & 1 & & & \cdot \\ \cdot & & & \vdots & \ddots & \vdots & & & \cdot \\ \cdot & & & 1 & \dots & 0 & & & \cdot \\ \cdot & & & & & & 1 & & \cdot \\ \cdot & & & & & & & \ddots & 0 \\ 0 & \cdot & \cdot & \cdot & \cdot & \cdot & \cdot & 0 & 1 \end{bmatrix} \end{array} \begin{array}{l} \\ \\ \\ \leftarrow i \\ \\ \leftarrow j \\ \\ \\ \\ \end{array}, E_i(\alpha) = \begin{array}{c} \begin{bmatrix} 1 & 0 & \cdot & \cdot & \cdot & \cdot & 0 \\ 0 & \ddots & & & & & \cdot \\ \cdot & & 1 & & & & \cdot \\ \cdot & & & \alpha & & & \cdot \\ \cdot & & & & 1 & & \cdot \\ \cdot & & & & & \ddots & 0 \\ 0 & \cdot & \cdot & \cdot & \cdot & 0 & 1 \end{bmatrix} \end{array} \begin{array}{l} \\ \\ \\ \leftarrow i \\ \\ \\ \\ \end{array}$$

$$\text{e} \quad E_{i,j}(\alpha) = \begin{array}{c} \begin{bmatrix} 1 & 0 & \cdot & \cdot & \cdot & \cdot & 0 \\ 0 & \ddots & & & & & \cdot \\ \cdot & & 1 & & & & \cdot \\ \cdot & & \vdots & \ddots & & & \cdot \\ \cdot & & \alpha & \dots & 1 & & \cdot \\ \cdot & & & & & \ddots & 0 \\ 0 & \cdot & \cdot & \cdot & \cdot & 0 & 1 \end{bmatrix} \end{array} \begin{array}{l} \\ \\ \leftarrow i \\ \\ \leftarrow j \\ \\ \\ \end{array}$$

Cópia Digital

Exemplo 1.17. As matrizes seguintes são as matrizes elementares 2×2:

$$E_{1,2} = E_{2,1} = \begin{bmatrix} 0 & 1 \\ 1 & 0 \end{bmatrix}, \quad E_1(\alpha) = \begin{bmatrix} \alpha & 0 \\ 0 & 1 \end{bmatrix}, E_2(\alpha) = \begin{bmatrix} 1 & 0 \\ 0 & \alpha \end{bmatrix}, \text{ com } \alpha \neq 0,$$

$$E_{1,2}(\alpha) = \begin{bmatrix} 1 & 0 \\ \alpha & 1 \end{bmatrix} \quad \text{e} \quad E_{2,1}(\alpha) = \begin{bmatrix} 1 & \alpha \\ 0 & 1 \end{bmatrix}.$$

Sejam $E_1 = \begin{bmatrix} 1 \\ 0 \\ \vdots \\ 0 \end{bmatrix}, E_2 = \begin{bmatrix} 0 \\ 1 \\ \vdots \\ 0 \end{bmatrix}, \ldots, E_n = \begin{bmatrix} 0 \\ 0 \\ \vdots \\ 1 \end{bmatrix}$ matrizes $m \times 1$.

As matrizes elementares podem ser escritas em termos das matrizes E_i como

$$E_{i,j} = \begin{array}{c} \begin{bmatrix} E_1^t \\ \vdots \\ E_j^t \\ \vdots \\ E_i^t \\ \vdots \\ E_m^t \end{bmatrix} \end{array} \begin{array}{l} \\ \\ \leftarrow i \\ \\ \leftarrow j \\ \\ \\ \end{array}, \quad E_i(\alpha) = \begin{bmatrix} E_1^t \\ \vdots \\ \alpha E_i^t \\ \vdots \\ E_m^t \end{bmatrix} \begin{array}{l} \\ \\ \leftarrow i \\ \\ \\ \end{array} \quad \text{e} \quad E_{i,j}(\alpha) = \begin{bmatrix} E_1^t \\ \vdots \\ E_i^t \\ \vdots \\ E_j^t + \alpha E_i^t \\ \vdots \\ E_m^t \end{bmatrix} \begin{array}{l} \\ \\ \leftarrow i \\ \\ \leftarrow j \\ \\ \\ \end{array}$$

Aplicar uma operação elementar em uma matriz, corresponde a multiplicar a matriz à esquerda por uma matriz elementar, como mostra o resultado a seguir.

Cópia Digital

Teorema 1.8. *Sejam E uma matriz elementar $m \times m$ e A uma matriz qualquer $m \times n$. Então, EA é igual à matriz obtida aplicando-se na matriz A a mesma operação elementar que originou E.*

Demonstração. Como a i-ésima linha de um produto de matrizes BA é igual à B_iA, em que B_i é a i-ésima linha da matriz B (Exercício 1.1.18 (b) na página 25) e $E_i^tA = A_i$, em que A_i é a linha i da matriz A (Exercício 16 (b) na página 23), então:

$$E_{i,j}A = \begin{array}{c} \\ i\rightarrow \\ \\ j\rightarrow \\ \\ \end{array} \begin{bmatrix} E_1^t \\ \vdots \\ E_j^t \\ \vdots \\ E_i^t \\ \vdots \\ E_m^t \end{bmatrix} A = \begin{bmatrix} E_1^tA \\ \vdots \\ E_j^tA \\ \vdots \\ E_i^tA \\ \vdots \\ E_m^tA \end{bmatrix} \begin{array}{c} \\ \\ \leftarrow i \\ \\ \leftarrow j \\ \\ \\ \end{array} = \begin{bmatrix} A_1 \\ \vdots \\ A_j \\ \vdots \\ A_i \\ \vdots \\ A_m \end{bmatrix} \begin{array}{c} \\ \\ \leftarrow i \\ \\ \leftarrow j \\ \\ \\ \end{array}$$

$$E_i(\alpha)A = \begin{array}{c} \\ \\ i\rightarrow \\ \\ \\ \end{array} \begin{bmatrix} E_1^t \\ \vdots \\ \alpha E_i^t \\ \vdots \\ E_m^t \end{bmatrix} A = \begin{bmatrix} E_1^tA \\ \vdots \\ \alpha E_i^tA \\ \vdots \\ E_m^tA \end{bmatrix} \begin{array}{c} \\ \\ \leftarrow i \\ \\ \\ \end{array} = \begin{bmatrix} A_1 \\ \vdots \\ \alpha A_i \\ \vdots \\ A_m \end{bmatrix} \begin{array}{c} \\ \\ \leftarrow i \\ \\ \\ \end{array}$$

Cópia Digital

$$E_{i,j}(\alpha)A = \begin{array}{c} \\ i\rightarrow \\ \\ j\rightarrow \\ \\ \end{array}\begin{bmatrix} E_1^t \\ \vdots \\ E_i^t \\ \vdots \\ E_j^t + \alpha E_i^t \\ \vdots \\ E_m^t \end{bmatrix} A = \begin{bmatrix} E_1^t A \\ \vdots \\ E_i^t A \\ \vdots \\ E_j^t A + \alpha E_i^t A \\ \vdots \\ E_m^t A \end{bmatrix}\begin{array}{c} \\ \\ \leftarrow i \\ \\ \leftarrow j \\ \\ \\ \end{array} = \begin{bmatrix} A_1 \\ \vdots \\ A_i \\ \vdots \\ A_j + \alpha A_i \\ \vdots \\ A_m \end{bmatrix}\begin{array}{c} \\ \\ \leftarrow i \\ \\ \leftarrow j \\ \\ \\ \end{array}$$

■

Assim, aplicar uma sequência de operações elementares em uma matriz, corresponde a multiplicar a matriz à esquerda por um produto de matrizes elementares.

Exemplo 1.18. Quando usamos o método de Gauss-Jordan para resolver o sistema do Exemplo 1.11 na página 35, aplicamos uma sequência de operações elementares na matriz aumentada do sistema. Isto corresponde a multiplicar a matriz aumentada

$$[\,A\,|\,B\,] = \left[\begin{array}{ccc:c} 1 & 1 & 1 & 1000 \\ 2 & 1 & 4 & 2000 \\ 2 & 3 & 5 & 2500 \end{array}\right]$$

à esquerda pelas matrizes elementares

$$E_{1,2}(-2) = \begin{bmatrix} 1 & 0 & 0 \\ -2 & 1 & 0 \\ 0 & 0 & 1 \end{bmatrix}, \quad E_{1,3}(-2) = \begin{bmatrix} 1 & 0 & 0 \\ 0 & 1 & 0 \\ -2 & 0 & 1 \end{bmatrix},$$

Cópia Digital

$$E_2(-1) = \begin{bmatrix} 1 & 0 & 0 \\ 0 & -1 & 0 \\ 0 & 0 & 1 \end{bmatrix}, \quad E_{2,1}(-1) = \begin{bmatrix} 1 & -1 & 0 \\ 0 & 1 & 0 \\ 0 & 0 & 1 \end{bmatrix}, \quad E_{2,3}(-1) = \begin{bmatrix} 1 & 0 & 0 \\ 0 & 1 & 0 \\ 0 & -1 & 1 \end{bmatrix}$$

$$E_3(\tfrac{1}{5}) = \begin{bmatrix} 1 & 0 & 0 \\ 0 & 1 & 0 \\ 0 & 0 & \frac{1}{5} \end{bmatrix}, \quad E_{3,1}(-3) = \begin{bmatrix} 1 & 0 & -3 \\ 0 & 1 & 0 \\ 0 & 0 & 1 \end{bmatrix}, \quad E_{3,2}(2) = \begin{bmatrix} 1 & 0 & 0 \\ 0 & 1 & 2 \\ 0 & 0 & 1 \end{bmatrix},$$

ou seja,

$$E_{3,2}(2)\, E_{3,1}(-3)\, E_3(\tfrac{1}{5})\, E_{2,3}(-1)\, E_{2,1}(-1)\, E_2(-1)\, E_{1,3}(-2)\, E_{1,2}(-2)\, [\, A \mid B \,] = \left[\begin{array}{ccc:c} 1 & 0 & 0 & 700 \\ 0 & 1 & 0 & 200 \\ 0 & 0 & 1 & 100 \end{array}\right].$$

Cópia Digital

Exercícios Numéricos (respostas na página 492)

1.2.1. Quais das seguintes matrizes estão na forma escalonada reduzida:

$$A = \begin{bmatrix} 1 & 0 & 0 & 0 & 3 \\ 0 & 0 & 1 & 0 & -4 \\ 0 & 0 & 0 & 1 & 2 \end{bmatrix}, \qquad B = \begin{bmatrix} 0 & 1 & 0 & 0 & -4 \\ 0 & 0 & 1 & 0 & 5 \\ 0 & 0 & 0 & -1 & 2 \end{bmatrix},$$

$$C = \begin{bmatrix} 1 & 0 & 0 & 0 & 3 \\ 0 & 0 & 1 & 0 & 0 \\ 0 & 0 & 0 & 1 & 2 \\ 0 & 0 & 0 & 0 & 0 \end{bmatrix}, \qquad D = \begin{bmatrix} 0 & 0 & 0 & 0 & 0 \\ 0 & 0 & 1 & 2 & -4 \\ 0 & 0 & 0 & 1 & 0 \\ 0 & 0 & 0 & 0 & 0 \end{bmatrix}.$$

1.2.2. Em cada item suponha que a matriz aumentada de um sistema foi transformada usando operações elementares na matriz escalonada reduzida dada. Resolva o sistema correspondente.

(a) $\begin{bmatrix} 1 & 0 & 0 & -7 & 8 \\ 0 & 1 & 0 & 3 & 2 \\ 0 & 0 & 1 & 1 & -5 \end{bmatrix}$;

(b) $\begin{bmatrix} 1 & -6 & 0 & 0 & 3 & -2 \\ 0 & 0 & 1 & 0 & 4 & 7 \\ 0 & 0 & 0 & 1 & 5 & 8 \\ 0 & 0 & 0 & 0 & 0 & 0 \end{bmatrix}$;

(c) $\begin{bmatrix} 1 & 0 & 0 & 0 & 6 \\ 0 & 1 & 0 & 0 & 3 \\ 0 & 0 & 1 & 1 & 2 \end{bmatrix}$;

(d) $\begin{bmatrix} 1 & 7 & 0 & 0 & -8 & -3 \\ 0 & 0 & 1 & 0 & 6 & 5 \\ 0 & 0 & 0 & 1 & 3 & 9 \\ 0 & 0 & 0 & 0 & 0 & 0 \end{bmatrix}$.

1.2.3. Resolva, usando o método de Gauss-Jordan, os seguintes sistemas:

(a) $\begin{cases} x_1 + x_2 + 2x_3 = 8 \\ -x_1 - 2x_2 + 3x_3 = 1 \\ 3x_1 - 7x_2 + 4x_3 = 10 \end{cases}$;

(b) $\begin{cases} 2x_1 + 2x_2 + 2x_3 = 0 \\ -2x_1 + 5x_2 + 2x_3 = 1 \\ 8x_1 + x_2 + 4x_3 = -1 \end{cases}$;

Cópia Digital

(c) $\begin{cases} & - & 2x_2 & + & 3x_3 & = & 1 \\ 3x_1 & + & 6x_2 & - & 3x_3 & = & -2 \\ 6x_1 & + & 6x_2 & + & 3x_3 & = & 5 \end{cases}.$

1.2.4. Os sistemas lineares seguintes possuem a mesma matriz A. Resolva-os usando o método de Gauss-Jordan. Observe que os dois sistemas podem ser resolvidos ao mesmo tempo escalonando a matriz aumentada $[\,A \mid B_1 \mid B_2\,]$.

(a) $\begin{cases} x_1 & - & 2x_2 & + & x_3 & = & 1 \\ 2x_1 & - & 5x_2 & + & x_3 & = & -2 \\ 3x_1 & - & 7x_2 & + & 2x_3 & = & -1 \end{cases};$ (b) $\begin{cases} x_1 & - & 2x_2 & + & x_3 & = & 2 \\ 2x_1 & - & 5x_2 & + & x_3 & = & -1 \\ 3x_1 & - & 7x_2 & + & 2x_3 & = & 2 \end{cases}.$

1.2.5. Sejam $A = \begin{bmatrix} 1 & 0 & 5 \\ 1 & 1 & 1 \\ 0 & 1 & -4 \end{bmatrix}$ e $X = \begin{bmatrix} x \\ y \\ z \end{bmatrix}$.

(a) Encontre a solução geral do sistema $AX = -4X$.

(b) Encontre a solução geral do sistema $AX = 2X$.

1.2.6. Para cada sistema linear dado, encontre todos os valores de a para os quais o sistema não tem solução, tem solução única e tem infinitas soluções:

(a) $\begin{cases} x & + & 2y & - & 3z & = & 4 \\ 3x & - & y & + & 5z & = & 2 \\ 4x & + & y & + & (a^2-14)z & = & a+2 \end{cases};$

(b) $\begin{cases} x & + & y & + & z & = & 2 \\ 2x & + & 3y & + & 2z & = & 5 \\ 2x & + & 3y & + & (a^2-1)z & = & a+1 \end{cases}.$

1.2.7. Uma indústria produz três produtos, X, Y e Z, utilizando dois tipos de insumo, A e B. Para a manufatura de cada kg de X são utilizados 2 gramas do insumo A e 1 grama do insumo B; para cada kg de Y, 1 grama de insumo A e 3 gramas de insumo B e, para cada kg de Z, 3 gramas de A e 5 gramas de B. O preço de venda do kg de cada um dos produtos X, Y e Z é R$ 3,00, R$ 2,00 e R$ 4,00, respectivamente. Com a venda

Cópia Digital

de toda a produção de X, Y e Z manufaturada com 1,9 kg de A e 2,4 kg de B, essa indústria arrecadou R$ 2900,00. Determine quantos kg de cada um dos produtos X, Y e Z foram vendidos. (Sugestão: veja o Exemplo 1.11 na página 35.)

1.2.8.

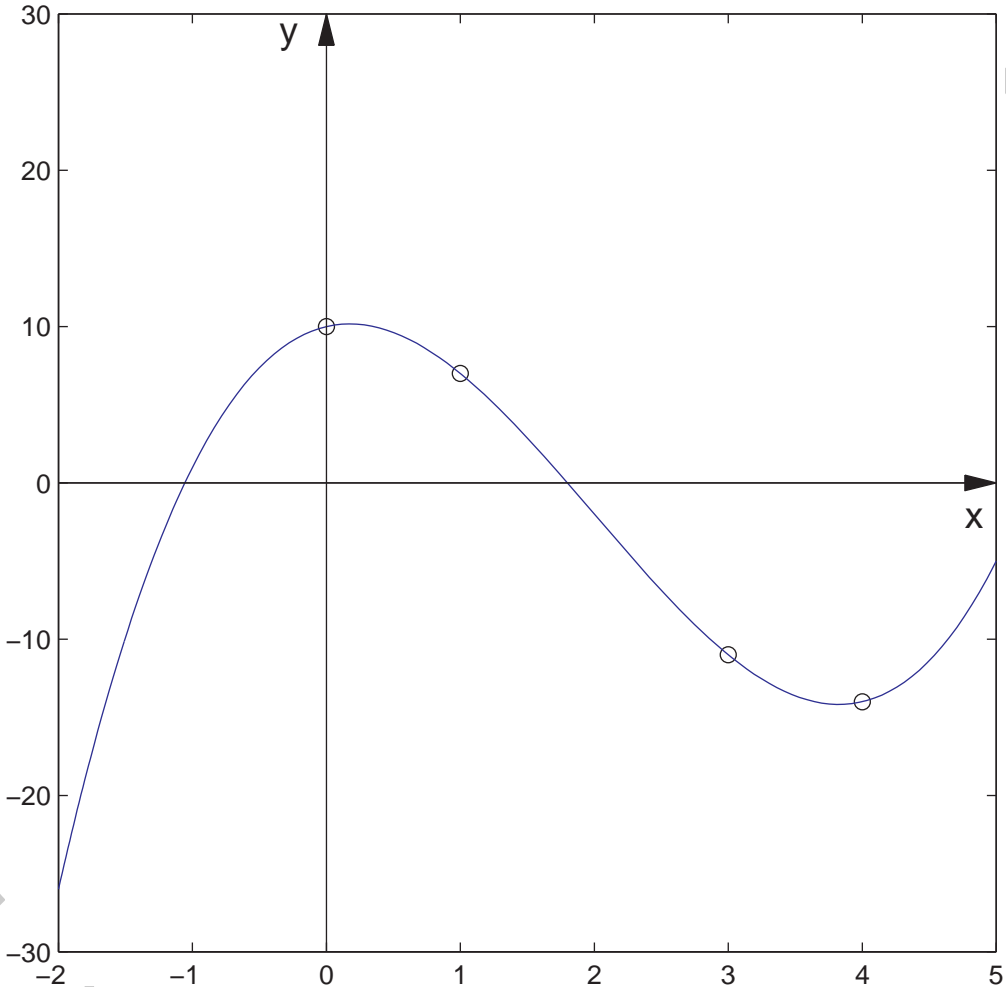

Determine os coeficientes a, b, c e d da função polinomial $p(x) = ax^3 + bx^2 + cx + d$, cujo gráfico passa pelos pontos $P_1 = (0, 10), P_2 = (1, 7), P_3 = (3, -11)$ e $P_4 = (4, -14)$.

Cópia Digital

y
x
30
20
10
0
−10
−20
−30
−2
−1
0
1
2
3
4
5

1.2.9.

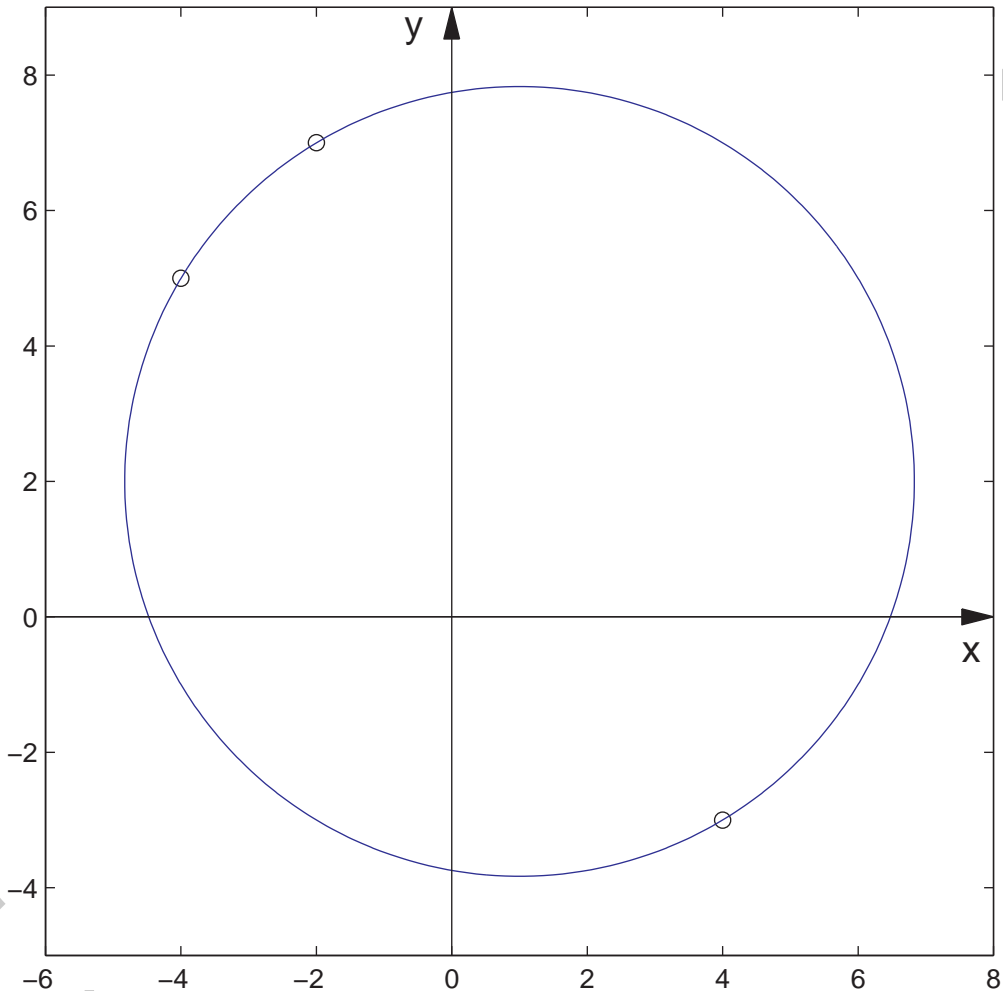

Determine coeficientes a, b e c da equação do círculo, $x^2 + y^2 + ax + by + c = 0$, que passa pelos pontos $P_1 = (-2, 7), P_2 = (-4, 5)$ e $P_3 = (4, -3)$.

Cópia Digital

y
x
8
6
4
2
0
−2
−4
−6
−4
−2
0
2
4
6
8

1.2.10. Encontre condições sobre os b_i's para que cada um dos sistemas seja **consistente** (isto é, tenha solução):

(a) $\left\{\begin{array}{rcrcrcl} x_1 & - & 2x_2 & + & 5x_3 & = & b_1 \\ 4x_1 & - & 5x_2 & + & 8x_3 & = & b_2 \\ -3x_1 & + & 3x_2 & - & 3x_3 & = & b_3 \end{array}\right.$; (b) $\left\{\begin{array}{rcrcrcl} x_1 & - & 2x_2 & - & x_3 & = & b_1 \\ -4x_1 & + & 5x_2 & + & 2x_3 & = & b_2 \\ -4x_1 & + & 7x_2 & + & 4x_3 & = & b_3 \end{array}\right.$.

1.2.11. (Relativo à sub-seção 1.2.5) Considere a matriz

$$A = \begin{bmatrix} 0 & 1 & 7 & 8 \\ 1 & 3 & 3 & 8 \\ -2 & -5 & 1 & -8 \end{bmatrix}.$$

Encontre matrizes elementares E, F, G e H tais que $R = EFGHA$ é uma matriz escalonada reduzida. (Sugestão: veja o Exemplo 1.18 na página 55.)

1.2.12. Resolva, usando o método de Gauss-Jordan, os seguintes sistemas:

(a) $\left\{\begin{array}{rcrcrcrcrcrcl} x_1 & + & 2x_2 & & & - & 3x_4 & + & x_5 & & & = & 2 \\ x_1 & + & 2x_2 & + & x_3 & - & 3x_4 & + & x_5 & + & 2x_6 & = & 3 \\ x_1 & + & 2x_2 & & & - & 3x_4 & + & 2x_5 & + & x_6 & = & 4 \\ 3x_1 & + & 6x_2 & + & x_3 & - & 9x_4 & + & 4x_5 & + & 3x_6 & = & 9 \end{array}\right.$;

(b) $\left\{\begin{array}{rcrcrcrcrcrcr} x_1 & + & 3x_2 & - & 2x_3 & & & + & 2x_5 & & & = & 0 \\ 2x_1 & + & 6x_2 & - & 5x_3 & - & 2x_4 & + & 4x_5 & - & 3x_6 & = & -1 \\ & & & & 5x_3 & + & 10x_4 & & & + & 15x_6 & = & 5 \\ 2x_1 & + & 6x_2 & & & + & 8x_4 & + & 4x_5 & + & 18x_6 & = & 6 \end{array}\right.$;

1.2.13. Considere a matriz $A = \begin{bmatrix} 1 & 1 & 1 & 1 \\ 1 & 3 & -2 & a \\ 2 & 2a-2 & -a-2 & 3a-1 \\ 3 & a+2 & -3 & 2a+1 \end{bmatrix}$. Determine o conjunto solução do sistema $AX = B$, em que $B = [\,4\ 3\ 1\ 6\,]^t$, para todos os valores de a.

1.2.14. Resolva os sistemas lineares cujas matrizes aumentadas são:

Cópia Digital

(a) $\begin{bmatrix} 1 & 2 & 3 & 1 & 8 \\ 1 & 3 & 0 & 1 & 7 \\ 1 & 0 & 2 & 1 & 3 \end{bmatrix}$;

(b) $\begin{bmatrix} 1 & 1 & 3 & -3 & 0 \\ 0 & 2 & 1 & -3 & 3 \\ 1 & 0 & 2 & -1 & -1 \end{bmatrix}$;

(c) $\begin{bmatrix} 1 & 2 & 3 & 0 \\ 1 & 1 & 1 & 0 \\ 1 & 1 & 2 & 0 \\ 1 & 3 & 3 & 0 \end{bmatrix}$;

1.2.15. Numa cadeia de Markov considere a matriz de transição

$$T = \begin{array}{c} \begin{array}{ccc} ① & ② & ③ \end{array} \\ \begin{bmatrix} \frac{1}{3} & \frac{1}{3} & 0 \\ \frac{2}{3} & \frac{1}{3} & \frac{2}{3} \\ 0 & \frac{1}{3} & \frac{1}{3} \end{bmatrix} \end{array} \begin{array}{c} ① \\ ② \\ ③ \end{array} \tag{1.10}$$

Determine qual distribuição inicial da população é tal que com o passar do tempo ela permanece inalterada entre os três estados (A, B e C), ou seja, determine o vetor de estados P tal que $TP = P$.

Exercícios usando o MATLAB®

Comandos do MATLAB®:

» `A=[A1,...,An]` cria uma matriz `A` formada pelas matrizes, definidas anteriormente, `A1, ..., An` colocadas uma ao lado da outra;

» `expr=subs(expr,x,num)` substitui na expressão `expr` a variável `x` por `num`.

» `p=poly2sym([an,...,a0],x)` armazena na variável `p` o polinômio $a_n x^n + \ldots + a_0$.

» `clf` limpa a figura ativa.

Comandos do pacote GAAL:

» `B=opel(alpha,i,A)` ou » `oe(alpha,i,A)` faz a operação elementar `alpha`×`linha i ==> linha i` da matriz `A` e armazena a matriz resultante em `B`.

Cópia Digital

» `B=opel(alpha,i,j,A)` ou » `oe(alpha,i,j,A)` faz a operação elementar `alpha`×`linha i + linha j ==> linha j` da matriz `A` e armazena em `B`.

» `B=opel(A,i,j)` ou » `oe(A,i,j)` faz a troca da linha i com a linha j da matriz `A` e armazena a matriz resultante em `B`.

» `B=escalona(A)` calcula passo a passo a forma escalonada reduzida da matriz `A` e armazena a matriz resultante na variável `B`.

» `matvand(P,k)` obtém a matriz de Vandermonde de ordem `k`, se `P=[x1;...;xn]` e a matriz de Vandermonde generalizada no caso em que `P=[x1,y1;...;xn,yn]`.

» `po([x1,y1;x2,y2;...xk,yk])` desenha os pontos `(x1,y1),...,(xk,yk)`.

» `plotf1(f,[a,b])` desenha o gráfico da função dada pela expressão simbólica `f` no intervalo `[a,b]`.

» `plotci(f,[a,b],[c,d])` desenha o gráfico da curva dada implicitamente pela expressão `f(x,y)=0` na região do plano `[a,b]x[c,d]`.

» `p=poly2sym2([a,b,c,d,e,f],x,y)` armazena na variável `p` o polinômio em duas variáveis $ax^2 + bxy + cy^2 + dx + ey + f$.

» `eixos` desenha os eixos coordenados.

1.2.16. (a) Use o comando `P=randi(4,2)`, para gerar 4 pontos com entradas inteiras e aleatórias entre -5 e 5. Os pontos estão armazenados nas linhas da matriz `P`.

(b) Use o MATLAB® para *tentar* encontrar os coeficientes a, b, c e d da função polinomial $p(x) = ax^3 + bx^2 + cx + d$ cujo gráfico passa pelos pontos dados pelas linhas da matriz `P`. A matriz `A=matvand(P(:,1),3)` pode ser útil na solução deste problema, assim como a matriz `B=P(:,2)`. Se não conseguiu, repita o passo anterior. Por que pode não ser possível?

(c) Desenhe os pontos e o gráfico do polinômio com os comandos `clf`, `po(P)`, `syms x`, `p=poly2sym(R(:,5),x)`, `plotf1(p,[-5,5])`, em que `R` é forma escalonada reduzida da matriz `[A,B]`.

(d) Desenhe os eixos coordenados com o comando `eixos`.

1.2.17. (a) Use o comando `P=randi(5,2)`, para gerar 5 pontos com entradas inteiras e aleatórias entre -5 e 5. Os pontos estão armazenados nas linhas da matriz `P`.

Copia Digital

(b) Use o MATLAB® para *tentar* encontrar os coeficientes a, b, c, d, e e f da cônica, curva de equação $ax^2 + bxy + cy^2 + dx + ey + f = 0$, cujo gráfico passa pelos pontos cujas coordenadas são dadas pelas linhas da matriz `P`. A matriz `A=matvand(P,2)` pode ser útil na solução deste problema. Se não conseguiu, repita o passo anterior. Por que pode não ser possível?

(c) Desenhe os pontos e a cônica com os comandos
`clf, po(P), syms x y, p=poly2sym2([-R(:,6);1],x,y), plotci(p,[-5,5],[-5,5])`, em que `R` é a forma escalonada reduzida da matriz `A`.

(d) Desenhe os eixos coordenados com o comando `eixos`.

Exercícios Teóricos

1.2.18. Mostre que toda operação elementar possui inversa, do mesmo tipo, ou seja, para cada operação elementar existe uma outra operação elementar do mesmo tipo que desfaz o que a operação anterior fez.

1.2.19. Prove que:

(a) Toda matriz é equivalente por linhas a ela mesma (reflexividade);

(b) Se A é equivalente por linhas a B, então B é equivalente por linhas a A (simetria);

(c) Se A é equivalente por linhas a B e B é equivalente por linhas a C, então A é equivalente por linhas a C (transitividade).

1.2.20. (a) Sejam X_1 e X_2 soluções do sistema homogêneo $A\,X = \bar{0}$. Mostre que $\alpha X_1 + \beta X_2$ é solução, para quaisquer escalares α e β. (Sugestão: veja o Exemplo 1.7.)

(b) Sejam X_1 e X_2 soluções do sistema $A\,X = B$. Mostre que se $\alpha X_1 + \beta X_2$ é solução, para quaisquer escalares α e β, então $B = \bar{0}$. (Sugestão: faça $\alpha = \beta = 0$.)

1.2.21. Sejam A uma matriz $m \times n$ e $B \neq \bar{0}$ uma matriz $m \times 1$.

(a) Mostre que se X_1 é uma solução do sistema $AX = B$ e Y_1 é uma solução do sistema homogêneo associado $AX = \bar{0}$, então $X_1 + Y_1$ é solução de $AX = B$.

Cópia Digital

(b) Seja X_0 solução particular do sistema $AX = B$. Mostre que toda solução X do sistema $AX = B$, pode ser escrita como $X = X_0 + Y$, em que Y é uma solução do sistema homogêneo associado, $AX = \bar{0}$. Assim, a solução geral do sistema $AX = B$ é a soma de uma solução particular de $AX = B$ com a solução geral do sistema homogêneo associado $AX = \bar{0}$. (Sugestão: Escreva $X = X_0 + (X - X_0)$ e mostre que $X - X_0$ é solução do sistema homogêneo $AX = \bar{0}$.)

Cópia Digital

Teste do Capítulo

1. Para o sistema linear dado, encontre todos os valores de a para os quais o sistema não tem solução, tem solução única e tem infinitas soluções:

$$\begin{cases} x + 2y + z = 3 \\ x + y - z = 2 \\ x + y + (a^2-5)z = a \end{cases}$$

2. Se possível, encontre os valores de x, y e z tais que:

$$\begin{bmatrix} 1 & 2 & 3 \\ 2 & 5 & 3 \\ 1 & 0 & 8 \end{bmatrix} \begin{bmatrix} -40 & 16 & x \\ 13 & -5 & y \\ 5 & -2 & z \end{bmatrix} = \begin{bmatrix} 1 & 0 & 0 \\ 0 & 1 & 0 \\ 0 & 0 & 1 \end{bmatrix}$$

3. Sejam

$$D = \begin{bmatrix} 1 & 0 \\ 0 & -1 \end{bmatrix}, \quad \text{e} \quad P = \begin{bmatrix} \cos\theta & \operatorname{sen}\theta \\ -\operatorname{sen}\theta & \cos\theta \end{bmatrix}.$$

Sabendo-se que $A = P^t DP$, calcule D^2, PP^t e A^2.

4. Responda **Verdadeiro** ou **Falso**, justificando:

   (a) Se $A^2 = -2A^4$, então $(I_n + A^2)(I_n - 2A^2) = I_n$;

   (b) Se $A = P^t DP$, onde D é uma matriz diagonal, então $A^t = A$;

   (c) Se D é uma matriz diagonal, então $DA = AD$, para toda matriz A, $n \times n$;

   (d) Se $B = AA^t$, então $B = B^t$.

   (e) Se B e A são tais que $A = A^t$ e $B = B^t$, então $C = AB$, é tal que $C^t = C$.

Cópia Digital

2

Inversão de Matrizes e Determinantes

2.1 Matriz Inversa

Todo número real a, não nulo, possui um inverso (multiplicativo), ou seja, existe um número b, tal que $a\,b = b\,a = 1$. Este número é único e o denotamos por a^{-1}. Apesar da álgebra matricial ser semelhante à álgebra dos números reais, nem todas as matrizes A *não nulas* possuem inversa, ou seja, nem sempre existe uma matriz B tal que $A\,B = B\,A = I_n$. De início, para que os produtos AB e BA estejam definidos e sejam iguais é preciso que as matrizes A e B sejam quadradas. Portanto, somente as matrizes quadradas podem ter inversa, o que já diferencia do caso dos números reais, pois todo número não nulo tem inverso. Mesmo entre as matrizes quadradas, muitas não possuem inversa, apesar do conjunto das que não tem inversa ser bem menor do que o conjunto das que tem (Exercício 2.2.10 na página 122).

Cópia Digital

Definição 2.1. Uma matriz quadrada $A = (a_{ij})_{n\times n}$ é **invertível** ou **não singular**, se existe uma matriz $B = (b_{ij})_{n\times n}$ tal que

$$A\,B = B\,A = I_n\,, \tag{2.1}$$

em que I_n é a matriz identidade. A matriz B é chamada de **inversa** de A. Se A não tem inversa, dizemos que A é **não invertível** ou **singular**.

Exemplo 2.1. Considere as matrizes

$$A = \begin{bmatrix} -2 & 1 \\ 0 & 3 \end{bmatrix} \quad \text{e} \quad B = \begin{bmatrix} -1/2 & 1/6 \\ 0 & 1/3 \end{bmatrix}.$$

A matriz B é a inversa da matriz A, pois $A\,B = B\,A = I_2$.

Teorema 2.1. *Se uma matriz $A = (a_{ij})_{n\times n}$ possui inversa, então a inversa é única.*

Demonstração. Suponhamos que B e C sejam inversas de A. Então,

$$AB = BA = I_n = AC = CA$$

e assim,

$$B = B\,I_n = B(AC) = (BA)C = I_nC = C\,.$$

■

Denotamos a inversa de A, quando ela existe, por A^{-1}. Devemos chamar atenção para o fato de que o índice superior -1, aqui, não significa uma potência, tão pouco uma divisão. Assim, como no caso da transposta, em que A^t significa a transposta de A, aqui, A^{-1} significa a inversa de A.

2.1.1 Propriedades da Inversa

Teorema 2.2. *(a) Se A é invertível, então A^{-1} também o é e*

$$(A^{-1})^{-1} = A\,;$$

(b) Se $A = (a_{ij})_{n\times n}$ e $B = (b_{ij})_{n\times n}$ são matrizes invertíveis, então AB é invertível e

$$(AB)^{-1} = B^{-1}A^{-1}\,;$$

(c) Se $A = (a_{ij})_{n\times n}$ é invertível, então A^t também é invertível e

$$(A^t)^{-1} = (A^{-1})^t\,.$$

Digital

Demonstração. Se queremos mostrar que uma matriz é a inversa de uma outra, temos que mostrar que os produtos das duas matrizes são iguais à matriz identidade.

(a) Uma matriz B é a inversa de A^{-1} se

$$A^{-1}B = BA^{-1} = I_n\,.$$

Mas, como A^{-1} é a inversa de A, então

$$AA^{-1} = A^{-1}A = I_n\,.$$

Como a inversa é única, então $B = A$ é a inversa de A^{-1}, ou seja, $(A^{-1})^{-1} = A$.

(b) Temos que mostrar que a inversa de AB é $B^{-1}A^{-1}$, ou seja, mostrar que os produtos $(AB)(B^{-1}A^{-1})$ e $(B^{-1}A^{-1})(AB)$ são iguais à matriz identidade. Mas, pelas propriedades (h) e (i) do Teorema 1.1 na página 9:

$$\begin{aligned}(AB)(B^{-1}A^{-1}) = A(BB^{-1})A^{-1} = AI_nA^{-1} = AA^{-1} &= I_n,\\ (B^{-1}A^{-1})(AB) = B^{-1}(A^{-1}A)B = B^{-1}I_nB = B^{-1}B &= I_n.\end{aligned}$$

(c) Queremos mostrar que a inversa de A^t é $(A^{-1})^t$. Pela propriedade (o) do Teorema 1.1 na página 9:

$$\begin{aligned}A^t(A^{-1})^t = (A^{-1}A)^t = I_n^t &= I_n,\\ (A^{-1})^tA^t = (AA^{-1})^t = I_n^t &= I_n.\end{aligned}$$

■

O teorema seguinte, cuja demonstração será apresentada na Subseção 2.1.2, garante que basta verificarmos uma das duas igualdades em (2.1) para sabermos se uma matriz é a inversa de outra.

Cópia Digital

Teorema 2.3. *Sejam A e B matrizes $n \times n$.*

(a) Se $BA = I_n$, então $AB = I_n$;

(b) Se $AB = I_n$, então $BA = I_n$;

Assim, para verificar que uma matriz A é invertível, quando temos uma matriz B que é candidata a inversa de A, basta fazer um dos produtos AB ou BA e verificar se é igual à I_n. O próximo exemplo ilustra este fato.

Exemplo 2.2. Seja $A = (a_{ij})_{n\times n}$ uma matriz tal que $A^3 = \bar{0}$ (A pode não ser a matriz nula!). Vamos mostrar que a inversa de $I_n - A$ é $I_n + A + A^2$. Para provar isto, devemos multiplicar a matriz $I_n - A$, pela matriz que possivelmente seja a inversa dela, aqui $I + A + A^2$, e verificar se o produto das duas é igual à matriz identidade I_n.

$$(I_n - A)(I_n + A + A^2) = I_n(I_n + A + A^2) - A(I_n + A + A^2) = I_n + A + A^2 - A - A^2 - A^3 = I_n.$$

Aqui foram usadas as propriedades (i) e (j) do Teorema 1.1 na página 9.

Cópia Digital

2.1.2 Matrizes Elementares e Inversão (opcional)

As matrizes elementares têm um papel importante no estudo da inversão de matrizes e da solução de sistemas lineares.

Proposição 2.4. *Toda matriz elementar é invertível e sua inversa é também uma matriz elementar. Usando a notação introduzida na página 52, temos:*

(a) $E_{i,j}^{-1} = E_{j,i} = E_{i,j}$;

(b) $E_i(\alpha)^{-1} = E_i(1/\alpha)$, *para* $\alpha \neq 0$;

(c) $E_{i,j}(\alpha)^{-1} = E_{i,j}(-\alpha)$.

Demonstração. Seja E uma matriz elementar. Esta matriz é obtida de I_n aplicando-se uma operação elementar. Seja F a matriz elementar correspondente a operação que transforma E de volta em I_n. Agora, pelo Teorema 1.8 na página 54, temos que $FE = EF = I_n$. Portanto, F é a inversa de E. ■

Teorema 2.5. *Seja A uma matriz $n \times n$. As seguintes afirmações são equivalentes:*

(a) *Existe uma matriz B, $n \times n$, tal que $BA = I_n$.*

(b) *A matriz A é equivalente por linhas à matriz identidade I_n.*

(c) *A matriz A é invertível.*

Demonstração. **(a)⇒(b)** Se $BA = I_n$, então o sistema $AX = \bar{0}$ tem somente a solução trivial, pois $X = I_n X = BAX = B\bar{0} = \bar{0}$. Isto implica que a matriz A é equivalente por linhas à matriz identidade I_n, pois caso contrário a forma escalonada reduzida de A teria uma linha nula (Proposição 1.5 na página 46).

(b)⇒(c) A matriz A ser equivalente por linhas à I_n significa, pelo Teorema 1.8 na página 54, que existem matrizes elementares $E_1, \dots, E_k$, tais que

$$\begin{aligned} E_k \dots E_1 A &= I_n && (2.2)\\ (E_1^{-1} \dots E_k^{-1}) E_k \dots E_1 A &= E_1^{-1} \dots E_k^{-1} \\ A &= E_1^{-1} \dots E_k^{-1}. && (2.3) \end{aligned}$$

Aqui, usamos o fato de que as matrizes elementares são invertíveis (Proposição 2.4). Portanto, A é invertível como o produto de matrizes invertíveis.

(c)⇒(a) Claramente.

■

Se A é invertível, então multiplicando-se ambos os membros de (2.2) à direita por A^{-1} obtemos

$$E_k \dots E_1 I_n = A^{-1}.$$

Assim, a mesma sequência de operações elementares que transforma a matriz A na matriz identidade I_n transforma também I_n em A^{-1}.

A demonstração do Teorema 2.3 na página 73, agora, é uma simples consequência do Teorema anterior.

Cópia Digital

Demonstração do Teorema 2.3. (a) Vamos mostrar que se $BA = I_n$, então A é invertível e $B = A^{-1}$. Se $BA = I_n$, então pelo Teorema 2.5, A é invertível e $B = BI_n = BAA^{-1} = I_nA^{-1} = A^{-1}$. Logo, $AB = BA = I_n$.

(b) Se $AB = I_n$, então pelo item anterior B é invertível e $B^{-1} = A$. Portanto,

$$BA = AB = I_n.$$

■

Segue da demonstração, do Teorema 2.5 (equação (2.3)) o resultado seguinte.

Teorema 2.6. *Uma matriz A é invertível se, e somente se, ela é um produto de matrizes elementares.*

Exemplo 2.3. Vamos escrever a matriz A do Exemplo 2.5 na página 80 como o produto de matrizes elementares. Quando encontramos a inversa da matriz A, aplicamos uma sequência de operações elementares em $[\,A \,|\, I_3\,]$ até que encontramos a matriz $[\,I_3 \,|\, A^{-1}\,]$. Como as operações são por linha, esta mesma sequência de operações elementares transforma A em I_n. Isto corresponde a multiplicar a matriz $A = \begin{bmatrix} 1 & 1 & 1 \\ 2 & 1 & 4 \\ 2 & 3 & 5 \end{bmatrix}$ **à esquerda** pelas matrizes elementares

$$E_{1,2}(-2) = \begin{bmatrix} 1 & 0 & 0 \\ -2 & 1 & 0 \\ 0 & 0 & 1 \end{bmatrix}, \quad E_{1,3}(-2) = \begin{bmatrix} 1 & 0 & 0 \\ 0 & 1 & 0 \\ -2 & 0 & 1 \end{bmatrix},$$

Cópia Digital

$$E_2(-1) = \begin{bmatrix} 1 & 0 & 0 \\ 0 & -1 & 0 \\ 0 & 0 & 1 \end{bmatrix}, \quad E_{2,1}(-1) = \begin{bmatrix} 1 & -1 & 0 \\ 0 & 1 & 0 \\ 0 & 0 & 1 \end{bmatrix}, \quad E_{2,3}(-1) = \begin{bmatrix} 1 & 0 & 0 \\ 0 & 1 & 0 \\ 0 & -1 & 1 \end{bmatrix}$$

$$E_3(\tfrac{1}{5}) = \begin{bmatrix} 1 & 0 & 0 \\ 0 & 1 & 0 \\ 0 & 0 & \frac{1}{5} \end{bmatrix}, \quad E_{3,1}(-3) = \begin{bmatrix} 1 & 0 & -3 \\ 0 & 1 & 0 \\ 0 & 0 & 1 \end{bmatrix}, \quad E_{3,2}(2) = \begin{bmatrix} 1 & 0 & 0 \\ 0 & 1 & 2 \\ 0 & 0 & 1 \end{bmatrix},$$

ou seja,

$$E_{3,2}(2)\ E_{3,1}(-3)\ E_3(\tfrac{1}{5})\ E_{2,3}(-1)\ E_{2,1}(-1)\ E_2(-1)\ E_{1,3}(-2)\ E_{1,2}(-2)\ A = I_3.$$

Multiplicando à esquerda pelas inversas das matrizes elementares correspondentes obtemos

$$A = E_{1,2}(2)\ E_{1,3}(2)\ E_2(-1)\ E_{2,1}(1)\ E_{2,3}(1)\ E_3(5)\ E_{3,1}(3)\ E_{3,2}(-2).$$

2.1.3 Método para Inversão de Matrizes

O exemplo seguinte mostra, para matrizes 2×2, não somente uma forma de descobrir se uma matriz A tem inversa mas também, como encontrar a inversa, no caso em que ela exista. Ou seja, escalonamos a matriz $[A \mid I_2]$ e encontramos a sua forma escalonada reduzida $[R \mid S]$. Se $R = I_2$, então a matriz A é invertível e a inversa $A^{-1} = S$. Caso contrário, a matriz A não é invertível.

Exemplo 2.4. Seja $A = \begin{bmatrix} a & b \\ c & d \end{bmatrix}$. Devemos procurar uma matriz $B = \begin{bmatrix} x & y \\ z & w \end{bmatrix}$ tal que $AB = I_2$, ou seja,

$$\begin{cases} ax + bz = 1 \\ cx + dz = 0 \\ ay + bw = 0 \\ cy + dw = 1 \end{cases}$$

Cópia Digital

Este sistema pode ser desacoplado em dois sistemas independentes que possuem a mesma matriz, que é a matriz A. Podemos resolvê-los simultaneamente. Para isto, basta escalonarmos a matriz aumentada

$$\left[\begin{array}{cc:c:c} a & b & 1 & 0 \\ c & d & 0 & 1 \end{array}\right] = [\,A \mid I_2\,].$$

Os dois sistemas têm solução única se, e somente se, a forma escalonada reduzida da matriz $[\,A \mid I_2\,]$ for da forma $[\,I_2 \mid S\,] = \left[\begin{array}{cc:c:c} 1 & 0 & s & t \\ 0 & 1 & u & v \end{array}\right]$ (verifique, observando o que acontece se a forma escalonada reduzida da matriz A não for igual à I_2). Neste caso, $x = s, z = u$ e $y = t, w = v$, ou seja, a matriz A possuirá inversa,

$$A^{-1} = B = S = \begin{bmatrix} s & t \\ u & v \end{bmatrix}.$$

Para os leitores da Subseção 2.1.2 o próximo teorema é uma simples consequência do Teorema 2.5 na página 74. Entretanto a demonstração que daremos a seguir fornece um método para encontrar a inversa de uma matriz, se ela existir.

Teorema 2.7. *Uma matriz A, $n \times n$, é invertível se, e somente se, A é equivalente por linhas à matriz identidade I_n.*

Demonstração. Pelo Teorema 2.3 na página 73, para verificarmos se uma matriz A, $n \times n$, é invertível, basta verificarmos se existe uma matriz B, tal que

$$A\,B = I_n\,. \tag{2.4}$$

Cópia Digital

Vamos denotar as colunas de B por $X_1, X_2, \ldots, X_n$, ou seja, $B = [\, X_1 \ \ldots \ X_n \,]$, em que

$$X_1 = \begin{bmatrix} x_{11} \\ x_{21} \\ \vdots \\ x_{n1} \end{bmatrix}, \ X_2 = \begin{bmatrix} x_{12} \\ x_{22} \\ \vdots \\ x_{n2} \end{bmatrix}, \ \ldots, \ X_n = \begin{bmatrix} x_{1n} \\ x_{2n} \\ \vdots \\ x_{nn} \end{bmatrix}$$

e as colunas da matriz identidade I_n, por $E_1, E_2, \ldots, E_n$, ou seja, $I_n = [\, E_1 \ \ldots \ E_n \,]$, em que

$$E_1 = \begin{bmatrix} 1 \\ 0 \\ \vdots \\ 0 \end{bmatrix}, \ E_2 = \begin{bmatrix} 0 \\ 1 \\ \vdots \\ 0 \end{bmatrix}, \ \ldots, \ E_n = \begin{bmatrix} 0 \\ 0 \\ \vdots \\ 1 \end{bmatrix}.$$

Assim, a equação (2.4) pode ser escrita como

$$A\,[\, X_1 \ \ldots \ X_n \,] = [\, AX_1 \ \ldots \ AX_n \,] = [\, E_1 \ \ldots \ E_n \,],$$

pois a j-ésima coluna do produto AB é igual à A vezes a j-ésima coluna da matriz B (Exercício 18 na página 25). Analisando coluna a coluna a equação anterior vemos que encontrar B é equivalente a resolver n sistemas lineares

$$A\,X_j = E_j \quad \text{para } j = 1 \ldots, n.$$

Cada um dos sistemas pode ser resolvido usando o método de Gauss-Jordan. Para isso, formaríamos as matrizes aumentadas $[A \mid E_1]$, $[A \mid E_2], \ldots, [A \mid E_n]$. Entretanto, como as matrizes dos sistemas são todas iguais à A, podemos resolver todos os sistemas simultaneamente (como no Exercício 1.2.4 na página 58) formando a matriz $n \times 2n$

$$[\, A \mid E_1\, E_2 \ldots E_n \,] = [\, A \mid I_n \,].$$

Transformando $[\, A \mid I_n \,]$ na sua forma escalonada reduzida, que vamos denotar por $[\, R \mid S \,]$, vamos chegar a duas situações possíveis: ou a matriz R é a matriz identidade, ou não é.

Cópia Digital

- Se $R = I_n$, então a forma escalonada reduzida da matriz $[\,A \mid I_n\,]$ é da forma $[\,I_n \mid S\,]$. Se escrevemos a matriz S em termos das suas colunas $S = [\,S_1\, S_2 \ldots S_n\,]$, então as soluções dos sistemas $A\,X_j = E_j$ são $X_j = S_j$ e assim $B = S$ é tal que $A\,B = I_n$ e pelo Teorema 2.3 na página 73 A é invertível.
- Se $R \neq I_n$, então a matriz A não é equivalente por linhas à matriz identidade I_n. Então, pela Proposição 1.5 na página 46 a matriz R tem uma linha nula. O que implica que cada um dos sistemas $A\,X_j = E_j$ ou não tem solução única ou não tem solução. Isto implica que a matriz A não tem inversa, pois as colunas da (única) inversa seriam X_j, para $j = 1, \ldots n$. ■

Observação. Da demonstração do Teorema 2.7 obtemos não somente uma forma de descobrir se uma matriz A tem inversa mas também, como encontrar a inversa, no caso em que ela exista. Ou seja, escalonamos a matriz $[A \mid I_n]$ e encontramos a sua forma escalonada reduzida $[R \mid S]$. Se $R = I_n$, então a matriz A é invertível e a inversa $A^{-1} = S$. Caso contrário, a matriz A não é invertível. Vejamos os exemplos seguintes.

Exemplo 2.5. Vamos encontrar, se existir, a inversa de

$$A = \begin{bmatrix} 1 & 1 & 1 \\ 2 & 1 & 4 \\ 2 & 3 & 5 \end{bmatrix}$$

1ª eliminação:

$$\boxed{\begin{array}{l} -2\times 1^{\text{a}} \text{ linha} + 2^{\text{a}} \text{ linha} \longrightarrow 2^{\text{a}} \text{ linha} \\ -2\times 1^{\text{a}} \text{ linha} + 3^{\text{a}} \text{ linha} \longrightarrow 3^{\text{a}} \text{ linha} \end{array}} \qquad \left[\begin{array}{rrr|rrr} 1 & 1 & 1 & 1 & 0 & 0 \\ 0 & -1 & 2 & -2 & 1 & 0 \\ 0 & 1 & 3 & -2 & 0 & 1 \end{array}\right]$$

Cópia Digital

2ª eliminação:

$$\boxed{-1\times 2^{\text{a}}\text{ linha} \longrightarrow 2^{\text{a}}\text{ linha}} \qquad \left[\begin{array}{ccc|ccc} 1 & 1 & 1 & 1 & 0 & 0 \\ 0 & 1 & -2 & 2 & -1 & 0 \\ 0 & 1 & 3 & -2 & 0 & 1 \end{array}\right]$$

$$\boxed{\begin{array}{l} -1\times 2^{\text{a}}\text{ linha} + 1^{\text{a}}\text{ linha} \longrightarrow 1^{\text{a}}\text{ linha} \\ -1\times 2^{\text{a}}\text{ linha} + 3^{\text{a}}\text{ linha} \longrightarrow 3^{\text{a}}\text{ linha} \end{array}} \qquad \left[\begin{array}{ccc|ccc} 1 & 0 & 3 & -1 & 1 & 0 \\ 0 & 1 & -2 & 2 & -1 & 0 \\ 0 & 0 & 5 & -4 & 1 & 1 \end{array}\right]$$

3ª eliminação:

$$\boxed{\tfrac{1}{5}\times 3^{\text{a}}\text{ linha} \longrightarrow 3^{\text{a}}\text{ linha}} \qquad \left[\begin{array}{ccc|ccc} 1 & 0 & 3 & -1 & 1 & 0 \\ 0 & 1 & -2 & 2 & -1 & 0 \\ 0 & 0 & 1 & -\frac{4}{5} & \frac{1}{5} & \frac{1}{5} \end{array}\right]$$

$$\boxed{\begin{array}{r} -3\times 3^{\text{a}}\text{ linha} + 1^{\text{a}}\text{ linha} \longrightarrow 1^{\text{a}}\text{ linha} \\ 2\times 3^{\text{a}}\text{ linha} + 2^{\text{a}}\text{ linha} \longrightarrow 2^{\text{a}}\text{ linha} \end{array}} \qquad \left[\begin{array}{ccc|ccc} 1 & 0 & 0 & \frac{7}{5} & \frac{2}{5} & -\frac{3}{5} \\ 0 & 1 & 0 & \frac{2}{5} & -\frac{3}{5} & \frac{2}{5} \\ 0 & 0 & 1 & -\frac{4}{5} & \frac{1}{5} & \frac{1}{5} \end{array}\right]$$

Assim, a matriz $[A \mid I_3]$ é equivalente por linhas à matriz acima, que é da forma $[I_3 \mid S]$, portanto a matriz A é invertível e a sua inversa é a matriz S, ou seja,

$$A^{-1} = \begin{bmatrix} \frac{7}{5} & \frac{2}{5} & -\frac{3}{5} \\ \frac{2}{5} & -\frac{3}{5} & \frac{2}{5} \\ -\frac{4}{5} & \frac{1}{5} & \frac{1}{5} \end{bmatrix}.$$

Cópia Digital

Exemplo 2.6. Vamos determinar, se existir, a inversa da matriz

$$A = \begin{bmatrix} 1 & 2 & 3 \\ 1 & 1 & 2 \\ 0 & 1 & 1 \end{bmatrix}.$$

Para isso devemos escalonar a matriz aumentada

$$[A \mid I_3] = \left[\begin{array}{ccc:ccc} 1 & 2 & 3 & 1 & 0 & 0 \\ 1 & 1 & 2 & 0 & 1 & 0 \\ 0 & 1 & 1 & 0 & 0 & 1 \end{array}\right]$$

1ª eliminação:

$$\boxed{-1\times 1^{\text{a}} \text{ linha} + 2^{\text{a}} \text{ linha} \longrightarrow 2^{\text{a}} \text{ linha}} \qquad \left[\begin{array}{ccc:ccc} 1 & 2 & 3 & 1 & 0 & 0 \\ 0 & 1 & 1 & 1 & -1 & 0 \\ 0 & 1 & 1 & 0 & 0 & 1 \end{array}\right]$$

2ª eliminação:

$$\boxed{-1\times 2^{\text{a}} \text{ linha} \longrightarrow 2^{\text{a}} \text{ linha}} \qquad \left[\begin{array}{ccc:ccc} 1 & 2 & 3 & 1 & 0 & 0 \\ 0 & 1 & 1 & 1 & -1 & 0 \\ 0 & 1 & 1 & 0 & 0 & 1 \end{array}\right]$$

$$\boxed{\begin{array}{l} -2\times 2^{\text{a}} \text{ linha} + 1^{\text{a}} \text{ linha} \longrightarrow 1^{\text{a}} \text{ linha} \\ -1\times 2^{\text{a}} \text{ linha} + 3^{\text{a}} \text{ linha} \longrightarrow 3^{\text{a}} \text{ linha} \end{array}} \qquad \left[\begin{array}{ccc:ccc} 1 & 0 & 1 & -1 & 2 & 0 \\ 0 & 1 & 1 & 1 & -1 & 0 \\ 0 & 0 & 0 & -1 & 1 & 1 \end{array}\right]$$

Assim, a matriz $[A \mid I_3]$ é equivalente por linhas à matriz acima, que é da forma $[R \mid S]$, com $R \neq I_3$. Assim, a matriz A não é equivalente por linhas à matriz identidade e portanto **não** é invertível.

Cópia Digital

Se um sistema linear $A\,X = B$ tem o **número de equações igual ao número de incógnitas**, então o conhecimento da inversa da matriz do sistema, A^{-1}, reduz o problema de resolver o sistema a simplesmente fazer um produto de matrizes, como está enunciado no próximo teorema.

Teorema 2.8. *Seja A uma matriz $n \times n$.*

(a) O sistema associado $AX = B$ tem solução única se, e somente se, A é invertível. Neste caso a solução é $X = A^{-1}B$;

(b) O sistema homogêneo $A\,X = \bar{0}$ tem solução não trivial se, e somente se, A é singular (não invertível).

Demonstração. (a) Se a matriz A é invertível, então multiplicando $A\,X = B$ por A^{-1} à esquerda em ambos os membros obtemos

$$\begin{aligned} A^{-1}(A\,X) &= A^{-1}B \\ (A^{-1}A)X &= A^{-1}B \\ I_n X &= A^{-1}B \\ X &= A^{-1}B. \end{aligned}$$

Aqui foram usadas as propriedades (h) e (i) do Teorema 1.1 na página 9. Portanto, $X = A^{-1}B$ é a única solução do sistema $A\,X = B$. Por outro lado, se o sistema $A\,X = B$ possui solução única, então a forma escalonada reduzida da matriz aumentada do sistema $[A \mid B]$ é da forma $[R \mid S]$, em que $R = I_n$. Pois a

Cópia Digital

matriz A é quadrada e caso R fosse diferente da identidade possuiria uma linha de zeros (Proposição 1.5 na página 46) o que levaria a que o sistema $A\,X = B$ ou não tivesse solução ou tivesse infinitas soluções. Logo, a matriz A é equivalente por linhas à matriz identidade o que pelo Teorema 2.7 na página 78 implica que A é invertível.

(b) Todo sistema homogêneo possui pelo menos a solução trivial. Pelo item anterior, esta será a única solução se, e somente se, A é invertível. ■

Vamos ver no próximo exemplo que se conhecemos a inversa de uma matriz, então a produção de uma indústria em vários períodos pode ser obtida apenas multiplicando-se a inversa por matrizes colunas que contenham a arrecadação e as quantidades dos insumos utilizados em cada período.

Exemplo 2.7. Uma indústria produz três produtos, X, Y e Z, utilizando dois tipos de insumo, A e B. Para a manufatura de cada kg de X são utilizados 1 grama do insumo A e 2 gramas do insumo B; para cada kg de Y, 1 grama de insumo A e 1 grama de insumo B e, para cada kg de Z, 1 grama de A e 4 gramas de B. O preço de venda do kg de cada um dos produtos X, Y e Z é R$ 2,00, R$ 3,00 e R$ 5,00, respectivamente. Como vimos no Exemplo 1.6 na página 7, usando matrizes o esquema de produção pode ser descrito da seguinte forma:

$$\begin{array}{r} \\ \text{gramas de A/kg} \\ \text{gramas de B/kg} \\ \text{preço/kg} \end{array} \begin{array}{c} \begin{array}{ccc} \text{X} & \text{Y} & \text{Z} \end{array} \\ \begin{bmatrix} 1 & 1 & 1 \\ 2 & 1 & 4 \\ 2 & 3 & 5 \end{bmatrix} \end{array} = A \qquad X = \begin{bmatrix} x \\ y \\ z \end{bmatrix} \begin{array}{l} \\ \text{kg de X produzidos} \\ \text{kg de Y produzidos} \\ \text{kg de Z produzidos} \end{array}$$

Cópia Digital

$$AX = \begin{bmatrix} x+y+z \\ 2x+y+4z \\ 2x+3y+5z \end{bmatrix} \begin{array}{l} \text{gramas de A usados} \\ \text{gramas de B usados} \\ \text{arrecadação} \end{array}$$

No Exemplo 2.5 na página 80 determinamos a inversa da matriz

$$A = \begin{bmatrix} 1 & 1 & 1 \\ 2 & 1 & 4 \\ 2 & 3 & 5 \end{bmatrix}$$

que é

$$A^{-1} = \begin{bmatrix} \frac{7}{5} & \frac{2}{5} & -\frac{3}{5} \\ \frac{2}{5} & -\frac{3}{5} & \frac{2}{5} \\ -\frac{4}{5} & \frac{1}{5} & \frac{1}{5} \end{bmatrix} = \frac{1}{5}\begin{bmatrix} 7 & 2 & -3 \\ 2 & -3 & 2 \\ -4 & 1 & 1 \end{bmatrix}.$$

Sabendo-se a inversa da matriz A podemos saber a produção da indústria sempre que soubermos quanto foi gasto do insumo A, do insumo B e a arrecadação.

(a) Se em um período com a venda de toda a produção de X, Y e Z manufaturada com 1 kg de A e 2 kg de B, essa indústria arrecadou R$ 2500,00, então para determinar quantos kg de cada um dos produtos X, Y e Z foram vendidos simplesmente multiplicamos A^{-1} pela matriz

$$B = \begin{bmatrix} 1000 \\ 2000 \\ 2500 \end{bmatrix} \begin{array}{l} \text{gramas de A usados} \\ \text{gramas de B usados} \\ \text{arrecadação} \end{array}$$

ou seja,

$$\begin{array}{l} \text{kg de X produzidos} \\ \text{kg de Y produzidos} \\ \text{kg de Z produzidos} \end{array} \begin{bmatrix} x \\ y \\ z \end{bmatrix} = X = A^{-1}B = \frac{1}{5}\begin{bmatrix} 7 & 2 & -3 \\ 2 & -3 & 2 \\ -4 & 1 & 1 \end{bmatrix}\begin{bmatrix} 1000 \\ 2000 \\ 2500 \end{bmatrix} = \begin{bmatrix} 700 \\ 200 \\ 100 \end{bmatrix}$$

Portanto, foram produzidos 700 kg do produto X, 200 kg de Y e 100 kg de Z.

Cópia Digital

(b) Se em outro período com a venda de toda a produção de X, Y e Z manufaturada com 1 kg de A e 2,1 kg de B, essa indústria arrecadou R$ 2900,00, então para determinar quantos kg de cada um dos produtos X, Y e Z foram vendidos simplesmente multiplicamos A^{-1} pela matriz

$$B = \begin{bmatrix} 1000 \\ 2100 \\ 2900 \end{bmatrix} \quad \begin{array}{l} \text{gramas de A usados} \\ \text{gramas de B usados} \\ \text{arrecadação} \end{array}$$

ou seja,

$$\begin{array}{l} \text{kg de X produzidos} \\ \text{kg de Y produzidos} \\ \text{kg de Z produzidos} \end{array} \quad \begin{bmatrix} x \\ y \\ z \end{bmatrix} = X = A^{-1}B = \frac{1}{5}\begin{bmatrix} 7 & 2 & -3 \\ 2 & -3 & 2 \\ -4 & 1 & 1 \end{bmatrix}\begin{bmatrix} 1000 \\ 2100 \\ 2900 \end{bmatrix} = \begin{bmatrix} 500 \\ 300 \\ 200 \end{bmatrix}$$

Portanto, foram produzidos 500 kg do produto X, 300 kg de Y e 200 kg de Z.

Vamos mostrar a recíproca do item (b) do Teorema 2.2 na página 71. Este resultado será útil na demonstração de que o determinante do produto de matrizes é o produto dos determinantes (Subseção 2.2.2 na página 117).

Proposição 2.9. *Se A e B são matrizes $n \times n$, com AB invertível, então A e B são invertíveis.*

Cópia Digital

Demonstração. Considere o sistema $(AB)X = \bar{0}$. Se B **não** fosse invertível, então existiria $X \neq \bar{0}$, tal que $B\,X = \bar{0}$ (Teorema 2.8 na página 83). Multiplicando-se por A, teríamos $AB\,X = \bar{0}$, o que, novamente pelo Teorema 2.8 na página 83, contradiz o fato de AB ser invertível. Portanto, B é invertível. Agora, se B e AB são invertíveis, então A também é invertível, pois $A = (AB)B^{-1}$, que é o produto de duas matrizes invertíveis. ■

Cópia Digital

2.1.4 Aplicação: Interpolação Polinomial

Sejam $P_1 = (x_1, y_1), \ldots, P_n = (x_n, y_n)$, com $x_1, \ldots, x_n$ números distintos. Considere o problema de encontrar um polinômio de grau $n-1$

$$p(x) = a_{n-1}x^{n-1} + a_{n-2}x^{n-2} + \cdots + a_1 x + a_0,$$

que *interpola* os dados, no sentido de que $p(x_i) = y_i$, para $i = 1, \ldots, n$.

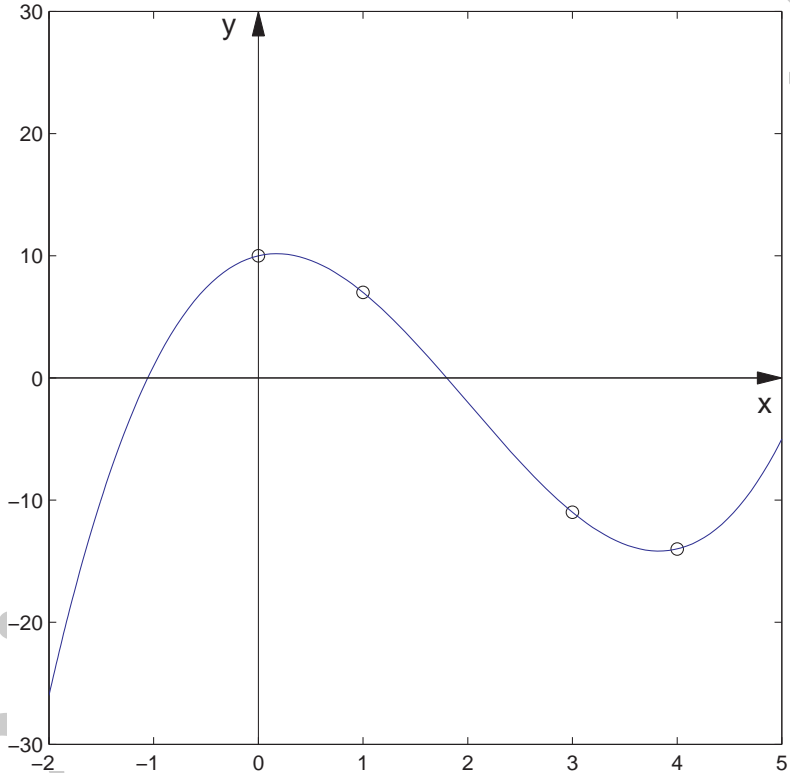

Por exemplo, se os pontos são

$$P_1 = (0, 10), P_2 = (1, 7), P_3 = (3, -11), P_4 = (4, -14)$$

então o problema consiste em encontrar um polinômio de grau 3 que interpola os pontos dados (veja o Exercício 1.2.8 na página 59).

Cópia Digital

Vamos mostrar que existe, um e somente um, polinômio de grau no máximo igual à $n-1$, que interpola n pontos, com abscissas distintas. Substituindo os pontos no

Cópia

polinômio $p(x)$, obtemos um sistema linear $AX = B$, em que

$$X = \begin{bmatrix} a_{n-1} \\ a_{n-2} \\ \vdots \\ a_0 \end{bmatrix}, \quad B = \begin{bmatrix} y_1 \\ y_2 \\ \vdots \\ y_n \end{bmatrix} \quad \text{e} \quad A = \begin{bmatrix} x_1^{n-1} & x_1^{n-2} & \dots & x_1 & 1 \\ x_2^{n-1} & x_2^{n-2} & \dots & x_2 & 1 \\ \vdots & \vdots & & \vdots & \\ x_n^{n-1} & x_n^{n-2} & \dots & x_n & 1 \end{bmatrix}.$$

A matriz A é chamada **matriz de Vandermonde**.

Vamos mostrar que $AX = B$ tem somente uma solução. Pelo Teorema 2.8 na página 83, um sistema de n equações e n incógnitas $AX = B$ tem solução única se, e somente se, o sistema homogêneo associado, $AX = \bar{0}$, tem somente a solução trivial. $X = [\, a_{n-1} \ \cdots \ a_0 \,]$ é solução do sistema homogêneo se, e somente se, o polinômio de grau $n-1$, $p(x) = a_{n-1}x^{n-1} + \cdots + a_0$, se anula em n pontos distintos. O que implica que o polinômio $p(x)$ é o polinômio com todos os seus coeficientes iguais a zero. Portanto, o sistema homogêneo $AX = \bar{0}$ tem somente a solução trivial. Isto prova que existe, um e somente um, polinômio de grau no máximo igual à $n-1$, que interpola n pontos, com abscissas distintas.

Assim, a solução do sistema linear é $X = A^{-1}B$. Como a matriz A depende apenas das abscissas dos pontos, tendo calculado a matriz A^{-1} podemos determinar rapidamente os polinômios que interpolam vários conjuntos de pontos, desde que os pontos de todos os conjuntos tenham as mesmas abscissas dos pontos do conjunto inicial.

Cópia Digital

2.1.5 Aplicação: Criptografia

	a	b	c	d	e	f	g	h	i	j	k	l	m	n
0	1	2	3	4	5	6	7	8	9	10	11	12	13	14
o	p	q	r	s	t	u	v	w	x	y	z	à	á	â
15	16	17	18	19	20	21	22	23	24	25	26	27	28	29
ã	ç	é	ê	í	ó	ô	õ	ú	ü	A	B	C	D	E
30	31	32	33	34	35	36	37	38	39	40	41	42	43	44
F	G	H	I	J	K	L	M	N	O	P	Q	R	S	T
45	46	47	48	49	50	51	52	53	54	55	56	57	58	59
U	V	W	X	Y	Z	À	Á	Â	Ã	Ç	É	Ê	Í	Ó
60	61	62	63	64	65	66	67	68	69	70	71	72	73	74
Ô	Õ	Ú	Ü	0	1	2	3	4	5	6	7	8	9	:
75	76	77	78	79	80	81	82	83	84	85	86	87	88	89
;	<	=	>	?	@	!	"	#	$	%	&	’	(	)
90	91	92	93	94	95	96	97	98	99	100	101	102	103	104
*	+	,	-	.	/	[	\	]	_	{	|	}		
105	106	107	108	109	110	111	112	113	114	115	116	117		

Tabela 2.1. Tabela de conversão de caracteres em números

Vamos transformar uma mensagem em uma matriz da seguinte forma. Vamos quebrar a mensagem em pedaços de tamanho 3 e cada pedaço será convertido em uma matriz coluna usando a Tabela 2.1 de conversão entre caracteres e números.

Considere a seguinte mensagem criptografada

$$\texttt{1ydobbr,?} \tag{2.5}$$

Quebrando a mensagem criptografada em pedaços de tamanho 3 e convertendo

Cópia Digital

cada pedaço para uma coluna de números usando a Tabela 2.1 obtemos a matriz

$$Y = \begin{bmatrix} 80 & 15 & 18 \\ 25 & 2 & 107 \\ 4 & 2 & 94 \end{bmatrix}$$

Sabendo-se que esta mensagem foi criptografada fazendo o produto da mensagem inicial pela matriz

$$M = \begin{bmatrix} 1 & 1 & 0 \\ 0 & 1 & 1 \\ 0 & 0 & 1 \end{bmatrix}$$

então

$$X = M^{-1}Y$$

será a mensagem inicial convertida para números, ou seja,

$$X = M^{-1}Y = \begin{bmatrix} 1 & -1 & 1 \\ 0 & 1 & -1 \\ 0 & 0 & 1 \end{bmatrix} \begin{bmatrix} 80 & 15 & 18 \\ 25 & 2 & 107 \\ 4 & 2 & 94 \end{bmatrix} = \begin{bmatrix} 59 & 15 & 5 \\ 21 & 0 & 13 \\ 4 & 2 & 94 \end{bmatrix}$$

Convertendo para texto usando novamente a Tabela 2.1 obtemos que a mensagem que foi criptografada é

$$\texttt{Tudo bem?} \tag{2.6}$$

Cópia Digital

Exercícios Numéricos (respostas na página 519)

2.1.1. Seja A uma matriz 3×3. Suponha que $X = \begin{bmatrix} 1 \\ -2 \\ 3 \end{bmatrix}$ é solução do sistema homogêneo $A\,X = \bar{0}$. A matriz A é singular ou não? Justifique.

2.1.2. Se possível, encontre as inversas das seguintes matrizes:

(a) $\begin{bmatrix} 1 & 2 & 3 \\ 1 & 1 & 2 \\ 0 & 1 & 2 \end{bmatrix}$;

(b) $\begin{bmatrix} 1 & 2 & 2 \\ 1 & 3 & 1 \\ 1 & 3 & 2 \end{bmatrix}$;

(c) $\begin{bmatrix} 1 & 1 & 1 & 1 \\ 1 & 2 & -1 & 2 \\ 1 & -1 & 2 & 1 \\ 1 & 3 & 3 & 2 \end{bmatrix}$;

(d) $\begin{bmatrix} 1 & 2 & 3 \\ 0 & 2 & 3 \\ 1 & 2 & 4 \end{bmatrix}$;

(e) $\begin{bmatrix} 1 & 2 & 3 \\ 1 & 1 & 2 \\ 0 & 1 & 1 \end{bmatrix}$;

(f) $\begin{bmatrix} 1 & 1 & 1 & 1 \\ 1 & 3 & 1 & 2 \\ 1 & 2 & -1 & 1 \\ 5 & 9 & 1 & 6 \end{bmatrix}$;

2.1.3. Encontre todos os valores de a para os quais a matriz $A = \begin{bmatrix} 1 & 1 & 0 \\ 1 & 0 & 0 \\ 1 & 2 & a \end{bmatrix}$ tem inversa.

2.1.4. Se

$$A^{-1} = \begin{bmatrix} 3 & 2 \\ 1 & 3 \end{bmatrix} \quad \text{e} \quad B^{-1} = \begin{bmatrix} 2 & 5 \\ 3 & -2 \end{bmatrix},$$

encontre $(A\,B)^{-1}$.

2.1.5. Resolva o sistema $A\,X = B$, se $A^{-1} = \begin{bmatrix} 2 & 3 \\ 4 & 1 \end{bmatrix}$ e $B = \begin{bmatrix} 5 \\ 3 \end{bmatrix}$.

Cópia Digital

2.1.6. Seja

$$A = \begin{bmatrix} 1 & -1 \\ -4 & 1 \end{bmatrix}.$$

mostraremos no Exemplo 6.6 na página 403 que

$$P = \begin{bmatrix} 1 & 1 \\ -2 & 2 \end{bmatrix} \quad \text{e} \quad D = \begin{bmatrix} 3 & 0 \\ 0 & -1 \end{bmatrix}$$

são tais que

$$A = PDP^{-1}.$$

Determine A^k, para $k = 1, 2, 3, \ldots$

2.1.7. (Relativo à Subseção 2.1.2) Encontre matrizes elementares $E_1, \ldots, E_k$ tais que $A = E_1 \ldots E_k$, para

$$A = \begin{bmatrix} 1 & 2 & 3 \\ 2 & 1 & 2 \\ 0 & 1 & 2 \end{bmatrix}.$$

2.1.8. (a) Para $A = \begin{bmatrix} 0 & 3 & 0 \\ 0 & 0 & 2 \\ 0 & 0 & 0 \end{bmatrix}$, calcule A^2, A^3.

(b) Sabendo-se que se uma matriz quadrada A é tal que $A^3 = \bar{0}$, então $(I_n - A)^{-1} = I_n + A + A^2$, calcule a inversa da matriz $B = \begin{bmatrix} 1 & -3 & 0 \\ 0 & 1 & -2 \\ 0 & 0 & 1 \end{bmatrix}$.

Exercícios usando o MATLAB®

Comandos do MATLAB®:

Cópia Digital

» `M=[A,B]` atribui à matriz `M` a matriz obtida colocando lado a lado as matrizes `A` e `B`.

» `A=[A1,...,An]` cria uma matriz `A` formada pelas matrizes, definidas anteriormente, `A1, ..., An` colocadas uma ao lado da outra;

» `M=A(:,k:l)` atribui à matriz `M` a submatriz da matriz `A` obtida da coluna `l` à coluna `k` da matriz `A`.

Comandos do pacote GAAL:

» `B=opel(alpha,i,A)` ou `B=oe(alpha,i,A)` faz a operação elementar
`alpha*linha i ==> linha i` da matriz `A` e armazena a matriz resultante em `B`.

» `B=opel(alpha,i,j,A)` ou `B=oe(alpha,i,j,A)` faz a operação elementar
`alpha*linha i + linha j ==> linha j` da matriz `A` e armazena a matriz resultante na variável `B`.

» `B=opel(A,i,j)` ou `B=oe(A,i,j)` faz a troca da linha i com a linha j da matriz `A` e armazena a matriz resultante na variável `B`.

» `B=escalona(A)` calcula passo a passo a forma escalonada reduzida da matriz `A` e armazena a matriz resultante na variável `B`.

2.1.9. O pacote `GAAL` contém alguns arquivos com mensagens criptografadas e uma chave para decifrá-las. Use os comandos a seguir para ler dos arquivos e atribuir às variáveis correspondentes, uma mensagem criptografada e a uma chave para decifrá-la.
» `menc=lerarq('c:/matlab/toolbox/gaal/menc1.txt')`
» `key=lerarq('c:/matlab/toolbox/gaal/key.txt')`
Com estes comandos foram lidos os arquivos `menc1.txt` e `key.txt` e atribuídos os resultados às variáveis `menc` e `key` respectivamente. Para converter a mensagem criptografada e a chave para matrizes numéricas use os comandos do pacote `gaal`:
» `y=char2num(menc), M=char2num(key)`
Sabendo-se que a mensagem criptografada (convertida para números), `y`, foi originalmente obtida multiplicando-se a matriz `M` pela mensagem original (convertida para números), `x`, determine `x`. Descubra a mensagem usando o comando do pacote `gaal`, `num2char(x)`, que converte a matriz para texto. Decifre as mensagens que estão nos arquivos `menc2.txt` e `menc3.txt`. Como deve ser a matriz `M` para que ela possa ser uma matriz chave na criptografia?

Cópia Digital

Exercícios Teóricos

2.1.10. (a) Mostre que a matriz $A = \begin{bmatrix} a & b \\ c & d \end{bmatrix}$ é invertível se, e somente se, $ad - bc \neq 0$ e neste caso a inversa é dada por

$$A^{-1} = \frac{1}{ad - bc} \begin{bmatrix} d & -b \\ -c & a \end{bmatrix}.$$

(Sugestão: encontre a forma escalonada reduzida da matriz $[\, A \mid I_2 \,]$, para $a \neq 0$ e para $a = 0$.)

(b) Mostre que se $ad - bc \neq 0$, então o sistema linear

$$\begin{cases} ax + by = g \\ cx + dy = h \end{cases}$$

tem como solução

$$x = \frac{gd - bh}{ad - bc}, \quad y = \frac{ah - gc}{ad - bc}$$

Sugestão para os próximos 4 exercícios: Para verificar que uma matriz B é a inversa de uma matriz A, basta fazer um dos produtos AB ou BA e verificar que é igual à I_n.

2.1.11. Se A é uma matriz $n \times n$ e $A^k = \bar{0}$, para k um inteiro positivo, mostre que

$$(I_n - A)^{-1} = I_n + A + A^2 + \ldots + A^{k-1}.$$

2.1.12. Seja A uma **matriz diagonal**, isto é, os elementos que estão fora da diagonal são iguais a zero ($a_{ij} = 0$, para $i \neq j$). Se $a_{ii} \neq 0$, para $i = 1, \ldots, n$, mostre que A é invertível e a sua inversa é também uma matriz diagonal com elementos na diagonal dados por $1/a_{11}, 1/a_{22}, \ldots, 1/a_{nn}$.

2.1.13. Sejam A e B matrizes quadradas. Mostre que se $A + B$ e A forem invertíveis, então

$$(A + B)^{-1} = A^{-1}(I_n + BA^{-1})^{-1}.$$

Cópia Digital

2.1.14. Seja J_n a matriz $n \times n$, cujas entradas são iguais a 1. Mostre que se $n > 1$, então

$$(I_n - J_n)^{-1} = I_n - \frac{1}{n-1} J_n.$$

(Sugestão: observe que $J_n^2 = nJ_n$.)

2.1.15. Mostre que se B é uma matriz invertível, então $AB^{-1} = B^{-1}A$ se, e somente se, $AB = BA$. (Sugestão: multiplique a equação $AB = BA$ por B^{-1}.)

2.1.16. Mostre que se A é uma matriz invertível, então $A + B$ e $I_n + BA^{-1}$ são ambas invertíveis ou ambas não invertíveis. (Sugestão: multiplique $A + B$ por A^{-1}.)

2.1.17. Sejam A e B matrizes $n \times n$. Mostre que se B não é invertível, então AB também não o é.

2.1.18. Mostre que se A e B são matrizes $n \times n$, invertíveis, então A e B são equivalentes por linhas.

2.1.19. Sejam A uma matriz $m \times n$ e B uma matriz $n \times m$, com $n < m$. Mostre que AB não é invertível. (Sugestão: Mostre que o sistema $(AB)X = \bar{0}$ tem solução não trivial.)

Cópia Digital

2.2 Determinantes

Vamos inicialmente definir o determinante de matrizes 1×1. Para cada matriz $A = [a]$ definimos o **determinante** de A, indicado por $\det(A)$, por $\det(A) = a$. Vamos, agora, definir o determinante de matrizes 2×2 e a partir daí definir para matrizes de ordem maior. A cada matriz A, 2×2, associamos um número real, denominado **determinante** de A, por:

$$\det(A) = \det \begin{bmatrix} a_{11} & a_{12} \\ a_{21} & a_{22} \end{bmatrix} = a_{11}a_{22} - a_{12}a_{21}.$$

Para definir o determinante de matrizes quadradas maiores, precisamos definir o que são os menores de uma matriz. Dada uma matriz $A = (a_{ij})_{n \times n}$, o **menor** do elemento a_{ij}, denotado por $\tilde{A}_{ij}$, é a submatriz $(n-1) \times (n-1)$ de A obtida eliminando-se a i-ésima linha e a j-ésima coluna de A, que tem o seguinte aspecto:

$$\tilde{A}_{ij} = \begin{array}{cc} \begin{array}{c} j \\ \left[\begin{array}{ccc} a_{11} & \cdots & \cdots & a_{1n} \\ \vdots & & & \vdots \\ & & a_{ij} & \\ \vdots & & & \vdots \\ a_{n1} & \cdots & \cdots & a_{nn} \end{array}\right] \end{array} & \begin{array}{c} \\ \\ i \\ \\ \\ \end{array} \end{array}$$

Cópia Digital

Exemplo 2.8. Para uma matriz $A = (a_{ij})_{3\times 3}$,

$$\tilde{A}_{23} = \begin{bmatrix} a_{11} & a_{12} & a_{13} \\ a_{21} & a_{22} & a_{23} \\ a_{31} & a_{32} & a_{33} \end{bmatrix} = \begin{bmatrix} a_{11} & a_{12} \\ a_{31} & a_{32} \end{bmatrix}$$

Agora, vamos definir os cofatores de uma matriz quadrada $A = (a_{ij})_{3\times 3}$. O **cofator** do elemento a_{ij}, denotado por $\tilde{a}_{ij}$, é definido por

$$\tilde{a}_{ij} = (-1)^{i+j}\det(\tilde{A}_{ij}),$$

ou seja, o cofator $\tilde{a}_{ij}$, do elemento a_{ij} é igual à mais ou menos o determinante do menor $\tilde{A}_{ij}$, sendo o mais e o menos determinados pela seguinte disposição:

$$\begin{bmatrix} + & - & + \\ - & + & - \\ + & - & + \end{bmatrix}$$

Exemplo 2.9. Para uma matriz $A = (a_{ij})_{3\times 3}$,

$$\tilde{a}_{23} = (-1)^{2+3}\det(\tilde{A}_{23}) = -\det\begin{bmatrix} a_{11} & a_{12} & a_{13} \\ a_{21} & a_{22} & a_{23} \\ a_{31} & a_{32} & a_{33} \end{bmatrix} = -\det\begin{bmatrix} a_{11} & a_{12} \\ a_{31} & a_{32} \end{bmatrix} = a_{31}a_{12} - a_{11}a_{32}$$

Vamos, agora, definir o determinante de uma matriz 3×3. Se

$$A = \begin{bmatrix} \boxed{a_{11} \quad a_{12} \quad a_{13}} \\ a_{21} \quad a_{22} \quad a_{23} \\ a_{31} \quad a_{32} \quad a_{33} \end{bmatrix},$$

Cópia Digital

então, o determinante de A é igual à soma dos produtos dos elementos da 1ª linha pelos seus cofatores.

$$\begin{aligned}
\det(A) &= a_{11}\tilde{a}_{11} + a_{12}\tilde{a}_{12} + a_{13}\tilde{a}_{13} \\
&= a_{11}\det\begin{bmatrix} a_{22} & a_{23} \\ a_{32} & a_{33} \end{bmatrix} - a_{12}\det\begin{bmatrix} a_{21} & a_{23} \\ a_{31} & a_{33} \end{bmatrix} + a_{13}\det\begin{bmatrix} a_{21} & a_{22} \\ a_{31} & a_{32} \end{bmatrix} \\
&= a_{11}(a_{22}a_{33} - a_{32}a_{23}) - a_{12}(a_{21}a_{33} - a_{31}a_{23}) + a_{13}(a_{21}a_{32} - a_{31}a_{22}).
\end{aligned}$$

Da mesma forma que definimos o determinante de matrizes 3×3 usando o determinante de matrizes 2×2, podemos definir o determinante de matrizes $n \times n$ supondo que sabemos como calcular o determinante de matrizes $(n-1) \times (n-1)$. Para isso, vamos estender a definição de cofatores para matrizes quadradas $A = (a_{ij})_{n\times n}$. O **cofator** do elemento a_{ij}, denotado por $\tilde{a}_{ij}$, é definido por

$$\tilde{a}_{ij} = (-1)^{i+j}\det(\tilde{A}_{ij}),$$

ou seja, o cofator $\tilde{a}_{ij}$, do elemento a_{ij} é igual à mais ou menos o determinante do menor $\tilde{A}_{ij}$, sendo o mais e o menos determinados pela seguinte disposição:

$$\begin{bmatrix} + & - & + & - & \cdots \\ - & + & - & + & \cdots \\ + & - & + & - & \cdots \\ \vdots & \vdots & \vdots & \ddots & \ddots \end{bmatrix}$$

Cópia Digital

Definição 2.2. Seja $A = (a_{ij})_{n\times n}$. O **determinante** de A, denotado por $\det(A)$, é definido por

$$\det(A) = a_{11}\tilde{a}_{11} + a_{12}\tilde{a}_{12} + \ldots + a_{1n}\tilde{a}_{1n} = \sum_{j=1}^{n} a_{1j}\tilde{a}_{1j}, \tag{2.7}$$

em que $\tilde{a}_{1j} = (-1)^{1+j}\det(\tilde{A}_{1j})$ é o cofator do elemento a_{1j}. A expressão (2.8) é chamada **desenvolvimento ou expansão em cofatores do determinante de** A em termos da 1ª linha.

Exemplo 2.10. Seja

$$A = \begin{bmatrix} 0 & 0 & 0 & -3 \\ 1 & 2 & 3 & 4 \\ -1 & 3 & 2 & 5 \\ 2 & 1 & -2 & 0 \end{bmatrix}.$$

Desenvolvendo-se o determinante de A em cofatores, obtemos

$$\det(A) = 0\tilde{a}_{11} + 0\tilde{a}_{12} + 0\tilde{a}_{13} + (-3)\tilde{a}_{14},$$

$$\tilde{a}_{14} = (-1)^{1+4}\det(B), \quad \text{em que} \quad B = \begin{bmatrix} 1 & 2 & 3 \\ -1 & 3 & 2 \\ 2 & 1 & -2 \end{bmatrix}.$$

Cópia Digital

Mas o $\det(B)$ também pode ser calculado usando cofatores,

$$\begin{aligned}
\det(B) &= 1\tilde{b}_{11} + 2\tilde{b}_{12} + 3\tilde{b}_{13} \\
&= 1(-1)^{1+1}\det(\tilde{B}_{11}) + 2(-1)^{1+2}\det(\tilde{B}_{12}) + 3(-1)^{1+3}\det(\tilde{B}_{13}) \\
&= \det\begin{bmatrix} 3 & 2 \\ 1 & -2 \end{bmatrix} - 2\det\begin{bmatrix} -1 & 2 \\ 2 & -2 \end{bmatrix} + 3\det\begin{bmatrix} -1 & 3 \\ 2 & 1 \end{bmatrix} \\
&= -8 - 2\,(-2) + 3\,(-7) = -25
\end{aligned}$$

Portanto,

$$\det(A) = (-3)(-1)^5\det(B) = -75.$$

Exemplo 2.11. Usando a definição de determinante, vamos mostrar que o determinante de uma matriz **triangular inferior** (isto é, os elementos situados acima da diagonal principal são iguais a zero) é o produto dos elementos da diagonal principal. Vamos mostrar inicialmente para matrizes 3×3. Seja

$$A = \begin{bmatrix} a_{11} & 0 & 0 \\ a_{21} & a_{22} & 0 \\ a_{31} & a_{32} & a_{33} \end{bmatrix}$$

Desenvolvendo-se o determinante de A em cofatores, obtemos

$$\det(A) = a_{11}\det\begin{bmatrix} a_{22} & 0 \\ a_{32} & a_{33} \end{bmatrix} = a_{11}a_{22}a_{33}.$$

Vamos supor termos provado que para qualquer matriz $(n-1) \times (n-1)$ triangular inferior, o determinante é o produto dos elementos da diagonal principal. Então

Cópia Digital

vamos provar que isto também vale para matrizes $n \times n$. Seja

$$A = \begin{bmatrix} \boxed{a_{11} \quad 0 \quad \dots \quad \dots \quad 0} \\ a_{21} \quad a_{22} \quad 0 \quad \vdots \\ \vdots \quad \ddots \quad 0 \\ a_{n1} \quad \dots \quad a_{nn} \end{bmatrix}$$

Desenvolvendo-se o determinante de A em cofatores, obtemos

$$\det(A) = a_{11} \det \begin{bmatrix} a_{22} & 0 & \dots & \dots & 0 \\ a_{32} & a_{33} & 0 & & \vdots \\ \vdots & & \ddots & & 0 \\ a_{n2} & & \dots & & a_{nn} \end{bmatrix} = a_{11}a_{22}\dots a_{nn},$$

pois o determinante acima é de uma matriz $(n-1) \times (n-1)$ triangular inferior. Em particular, para a matriz identidade, I_n,

$$\det(I_n) = 1.$$

2.2.1 Propriedades do Determinante

Vamos provar uma propriedade do determinante que é usada para provar várias outras propriedades. Para isso vamos escrever a matriz $A = (a_{ij})_{n\times n}$ em termos das

Cópia Digital

suas linhas

$$A = \begin{bmatrix} A_1 \\ \vdots \\ A_{k-1} \\ A_k \\ A_{k+1} \\ \vdots \\ A_n \end{bmatrix},$$

em que A_i é a linha i da matriz A, ou seja, $A_i = [\,a_{i1}\, a_{i2} \ldots a_{in}\,]$. Se a linha A_k é escrita na forma $A_k = \alpha X + \beta Y$, em que $X = [\,x_1 \ldots x_n\,]$, $Y = [\,y_1 \ldots y_n\,]$ e α e β são escalares, dizemos que a linha A_k é **combinação linear** de X e Y. Se a linha A_k é combinação linear de X e Y, então o determinante pode ser decomposto como no resultado seguinte.

Teorema 2.10. *Seja $A = (a_{ij})_{n\times n}$ escrita em termos das suas linhas, denotadas por A_i, ou seja, $A_i = [\,a_{i1}\, a_{i2} \ldots a_{in}\,]$. Se para algum k, a linha $A_k = \alpha X + \beta Y$, em que $X = [\,x_1 \ldots x_n\,]$, $Y = [\,y_1 \ldots y_n\,]$ e α e β são escalares, então:*

$$\det \begin{bmatrix} A_1 \\ \vdots \\ A_{k-1} \\ \alpha X + \beta Y \\ A_{k+1} \\ \vdots \\ A_n \end{bmatrix} = \alpha \det \begin{bmatrix} A_1 \\ \vdots \\ A_{k-1} \\ X \\ A_{k+1} \\ \vdots \\ A_n \end{bmatrix} + \beta \det \begin{bmatrix} A_1 \\ \vdots \\ A_{k-1} \\ Y \\ A_{k+1} \\ \vdots \\ A_n \end{bmatrix}.$$

Digital

Aqui, $A_k = \alpha X + \beta Y = [\,\alpha x_1 + \beta y_1 \ \dots \ \alpha x_n + \beta y_n\,]$.

Demonstração. Vamos provar aqui somente para $k = 1$. Para $k > 1$ é demonstrado no Apêndice II na página 124. Se $A_1 = \alpha X + \beta Y$, em que $X = [\,x_1 \dots x_n\,]$, $Y = [\,y_1 \dots y_n\,]$ e α e β são escalares, então:

$$\begin{aligned}
\det\begin{bmatrix} \alpha X + \beta Y \\ A_2 \\ \vdots \\ A_n \end{bmatrix} &= \sum_{j=1}^{n} (-1)^{1+j} (\alpha x_j + \beta y_j) \det(\tilde{A}_{1j}) \\
&= \alpha \sum_{j=1}^{n} x_j \det(\tilde{A}_{1j}) + \beta \sum_{j=1}^{n} y_j \det(\tilde{A}_{1j}) \\
&= \alpha \det\begin{bmatrix} X \\ A_2 \\ \vdots \\ A_n \end{bmatrix} + \beta \det\begin{bmatrix} Y \\ A_2 \\ \vdots \\ A_n \end{bmatrix}. \qquad \blacksquare
\end{aligned}$$

Cópia Digital

Exemplo 2.12. O cálculo do determinante da matriz a seguir pode ser feito da seguinte forma:

$$\det\begin{bmatrix} \cos t & \operatorname{sen} t \\ 2\cos t - 3\operatorname{sen} t & 2\operatorname{sen} t + 3\cos t \end{bmatrix} = 2\det\begin{bmatrix} \cos t & \operatorname{sen} t \\ \cos t & \operatorname{sen} t \end{bmatrix} + 3\det\begin{bmatrix} \cos t & \operatorname{sen} t \\ -\operatorname{sen} t & \cos t \end{bmatrix} = 3$$

Pela definição de determinante, o determinante deve ser calculado fazendo-se o desenvolvimento em cofatores segundo a 1ª linha. O próximo resultado, que não vamos provar neste momento (Apêndice II na página 124), afirma que o determinante pode ser calculado fazendo-se o desenvolvimento em cofatores segundo *qualquer linha* ou *qualquer coluna*.

Teorema 2.11. *Seja A uma matriz $n \times n$. O determinante de A pode ser calculado fazendo-se o desenvolvimento em cofatores segundo* ***qualquer linha*** *ou* ***qualquer coluna****.*

$$\det(A) = a_{i1}\tilde{a}_{i1} + a_{i2}\tilde{a}_{i2} + \ldots + a_{in}\tilde{a}_{in} = \sum_{j=1}^{n} a_{ij}\tilde{a}_{ij}, \quad \text{para } i = 1, \ldots, n, \tag{2.8}$$

$$= a_{1j}\tilde{a}_{1j} + a_{2j}\tilde{a}_{2j} + \ldots + a_{nj}\tilde{a}_{nj} = \sum_{i=1}^{n} a_{ij}\tilde{a}_{ij}, \quad \text{para } j = 1, \ldots, n, \tag{2.9}$$

em que $\tilde{a}_{ij} = (-1)^{i+j}\det(\tilde{A}_{ij})$ é o cofator do elemento a_{ij}. A expressão (2.8) é chamada ***desenvolvimento em cofatores do determinante de A em termos da i-ésima linha*** *e (2.9) é chamada* ***desenvolvimento em cofatores do determinante de A em termos da j-ésima coluna****.*

Digital

Temos a seguinte consequência deste resultado.

Corolário 2.12. *Seja A uma matriz $n \times n$. Se A possui duas linhas iguais, então* $\det(A) = 0$.

Demonstração. O resultado é claramente verdadeiro para matrizes 2×2. Supondo que o resultado seja verdadeiro para matrizes $(n-1) \times (n-1)$, vamos provar que ele é verdadeiro para matrizes $n \times n$. Suponhamos que as linhas k e l sejam iguais, para $k \neq l$. Desenvolvendo o determinante de A em termos de uma linha i, com $i \neq k, l$, obtemos

$$\det(A) = \sum_{j=1}^{n} a_{ij}\tilde{a}_{ij} = \sum_{j=1}^{n} (-1)^{i+j} a_{ij} \det(\tilde{A}_{ij}).$$

Mas, cada $\tilde{A}_{ij}$ é uma matriz $(n-1) \times (n-1)$ com duas linhas iguais. Como estamos supondo que o resultado seja verdadeiro para estas matrizes, então $\det(\tilde{A}_{ij}) = 0$. Isto implica que $\det(A) = 0$. ■

No próximo resultado mostramos como varia o determinante de uma matriz quando aplicamos operações elementares sobre suas linhas.

Copia Digital

Teorema 2.13. *Sejam A e B matrizes $n \times n$.*

(a) *Se B é obtida de A multiplicando-se uma linha por um escalar α, então*

$$\det(B) = \alpha \det(A)\,;$$

(b) *Se B resulta de A pela troca da posição de duas linhas $k \neq l$, então*

$$\det(B) = -\det(A)\,;$$

(c) *Se B é obtida de A substituindo-se a linha l por ela somada a um múltiplo escalar de uma linha k, $k \neq l$, então*

$$\det(B) = \det(A)\,.$$

Demonstração. (a) Segue diretamente do Teorema 2.10 na página 104.

(b) Sejam

$$A = \begin{bmatrix} A_1 \\ \vdots \\ A_k \\ \vdots \\ A_l \\ \vdots \\ A_n \end{bmatrix} \quad \text{e} \quad B = \begin{bmatrix} A_1 \\ \vdots \\ A_l \\ \vdots \\ A_k \\ \vdots \\ A_n \end{bmatrix}.$$

Cópia

Agora, pelo Teorema 2.10 na página 104 e o Corolário 2.12, temos que

$$\begin{aligned} 0 &= \det\begin{bmatrix} A_1 \\ \vdots \\ A_k + A_l \\ \vdots \\ A_k + A_l \\ \vdots \\ A_n \end{bmatrix} = \det\begin{bmatrix} A_1 \\ \vdots \\ A_k \\ \vdots \\ A_k \\ \vdots \\ A_n \end{bmatrix} + \det\begin{bmatrix} A_1 \\ \vdots \\ A_k \\ \vdots \\ A_l \\ \vdots \\ A_n \end{bmatrix} + \det\begin{bmatrix} A_1 \\ \vdots \\ A_l \\ \vdots \\ A_k \\ \vdots \\ A_n \end{bmatrix} + \det\begin{bmatrix} A_1 \\ \vdots \\ A_l \\ \vdots \\ A_l \\ \vdots \\ A_n \end{bmatrix} \\ &= 0 + \det(A) + \det(B) + 0. \end{aligned}$$

Portanto, $\det(A) = -\det(B)$.

(c) Novamente, pelo Teorema 2.10 na página 104, temos que

$$\det\begin{bmatrix} A_1 \\ \vdots \\ A_k \\ \vdots \\ A_l + \alpha A_k \\ \vdots \\ A_n \end{bmatrix} = \det\begin{bmatrix} A_1 \\ \vdots \\ A_k \\ \vdots \\ A_l \\ \vdots \\ A_n \end{bmatrix} + \alpha \det\begin{bmatrix} A_1 \\ \vdots \\ A_k \\ \vdots \\ A_k \\ \vdots \\ A_n \end{bmatrix} = \det\begin{bmatrix} A_1 \\ \vdots \\ A_k \\ \vdots \\ A_l \\ \vdots \\ A_n \end{bmatrix}. \qquad \blacksquare$$

Cópia Digital

Exemplo 2.13. Vamos calcular o determinante da matriz

$$A = \begin{bmatrix} 0 & 1 & 5 \\ 3 & -6 & 9 \\ 2 & 6 & 1 \end{bmatrix}$$

usando operações elementares para transformá-la numa matriz triangular superior e aplicando o Teorema 2.13.

$$\begin{aligned}
\det(A) &= -\det\begin{bmatrix} 3 & -6 & 9 \\ 0 & 1 & 5 \\ 2 & 6 & 1 \end{bmatrix} && \boxed{1^{\text{a}} \text{ linha} \longleftrightarrow 2^{\text{a}} \text{ linha}} \\
&= -3\det\begin{bmatrix} 1 & -2 & 3 \\ 0 & 1 & 5 \\ 2 & 6 & 1 \end{bmatrix} && \boxed{1/3 \times 1^{\text{a}} \text{ linha} \longrightarrow 1^{\text{a}} \text{ linha}} \\
&= -3\det\begin{bmatrix} 1 & -2 & 3 \\ 0 & 1 & 5 \\ 0 & 10 & -5 \end{bmatrix} && \boxed{-2 \times 1^{\text{a}} \text{ linha} + 3^{\text{a}} \text{ linha} \longrightarrow 3^{\text{a}} \text{ linha}} \\
&= -3\det\begin{bmatrix} 1 & -2 & 3 \\ 0 & 1 & 5 \\ 0 & 0 & -55 \end{bmatrix} && \boxed{-10 \times 2^{\text{a}} \text{ linha} + 3^{\text{a}} \text{ linha} \longrightarrow 3^{\text{a}} \text{ linha}} \\
&= (-3)(-55) = 165
\end{aligned}$$

Quando multiplicamos uma linha de uma matriz por um escalar α (neste caso $\alpha = 1/3$) o determinante da nova matriz é igual à α multiplicado pelo determinante da matriz anterior. Mas o que estamos calculando aqui é o determinante da matriz anterior, por isso ele é igual à $1/\alpha$ (neste caso $1/\alpha = 3$) multiplicado pelo determinante da matriz nova.

Para se calcular o determinante de uma matriz $n \times n$ pela expansão em cofatores, precisamos fazer n produtos e calcular n determinantes de matrizes $(n-1) \times (n-1)$,

Cópia Digital

que por sua vez vai precisar de $n-1$ produtos e assim por diante. Portanto, ao todo são necessários da ordem de $n!$ produtos. Para se calcular o determinante de uma matriz 20×20, é necessário se realizar $20! \approx 10^{18}$ produtos. Os computadores pessoais realizam da ordem de 10^8 produtos por segundo. Portanto, um computador pessoal precisaria de cerca de 10^{10} segundos ou 10^3 anos para calcular o determinante de uma matriz 20×20 usando a expansão em cofatores. Entretanto usando o método apresentado no exemplo anterior para o cálculo do determinante, é necessário apenas da ordem de n^3 produtos. Ou seja, para calcular o determinante de uma matriz 20×20 usando o método apresentado no exemplo anterior um computador pessoal gasta muito menos de um segundo.

A seguir estabelecemos duas propriedades do determinante que serão demonstradas somente na Subseção 2.2.2 na página 117.

Teorema 2.14. *Sejam A e B matrizes $n \times n$.*

(a) O determinante do produto de A por B é igual ao produto dos seus determinantes,

$$\det(AB) = \det(A)\det(B)\,.$$

(b) Os determinantes de A e de sua transposta A^t são iguais,

$$\det(A) = \det(A^t)\,;$$

Digital

Observação. Como o determinante de uma matriz é igual ao determinante da sua transposta (Teorema 2.14 (b)), segue-se que todas as propriedades que se referem a linhas são válidas com relação às colunas.

Exemplo 2.14. Seja $A = (a_{ij})_{n\times n}$. Vamos mostrar que se A é invertível, então

$$\det(A^{-1}) = \frac{1}{\det(A)}.$$

Como $A\,A^{-1} = I_n$, aplicando-se o determinante a ambos os membros desta igualdade e usando o Teorema 2.14, obtemos

$$\det(A)\,\det(A^{-1}) = \det(I_n).$$

Mas, $\det(I_n) = 1$ (Exemplo 2.11 na página 102, a matriz identidade também é triangular inferior!). Logo, $\det(A^{-1}) = \dfrac{1}{\det(A)}$.

Exemplo 2.15. Se uma matriz quadrada é tal que $A^2 = A^{-1}$, então vamos mostrar que $\det(A) = 1$. Aplicando-se o determinante a ambos os membros da igualdade acima, e usando novamente o Teorema 2.14 e o resultado do exemplo anterior, obtemos

$$(\det(A))^2 = \frac{1}{\det(A)}.$$

Logo, $(\det(A))^3 = 1$. Portanto, $\det(A) = 1$.

O resultado seguinte caracteriza em termos do determinante as matrizes invertíveis e os sistemas lineares homogêneos que possuem solução não trivial.

Cópia Digital

Teorema 2.15. *Seja A uma matriz $n \times n$.*

(a) A matriz A é invertível se, e somente se, $\det(A) \neq 0$.

(b) O sistema homogêneo $AX = \bar{0}$ tem solução não trivial se, e somente se, $\det(A) = 0$.

Demonstração. (a) Seja R a forma escalonada reduzida da matriz A.

A demonstração deste item segue-se de três observações:

- Pelo Teorema 2.13 na página 108, $\det(A) \neq 0$ se, e somente se, $\det(R) \neq 0$.
- Pela Proposição 1.5 da página 46, ou $R = I_n$ ou a matriz R tem uma linha nula. Assim, $\det(A) \neq 0$ se, e somente se, $R = I_n$.
- Pelo Teorema 2.7 na página 78, $R = I_n$ se, e somente se, A é invertível.

(b) Pelo Teorema 2.8 na página 83, o sistema homogêneo $AX = \bar{0}$ tem solução não trivial se, e somente se, a matriz A não é invertível. E pelo item anterior, a matriz A é não invertível se, e somente se, $\det(A) = 0$.

■

Exemplo 2.16. Considere a matriz

$$A = \begin{bmatrix} 2 & 2 & 2 \\ 0 & 2 & 0 \\ 0 & 1 & 3 \end{bmatrix}.$$

Cópia Digital

(a) Determinar os valores de $\lambda \in \mathbb{R}$ tais que existe $X = \begin{bmatrix} x \\ y \\ z \end{bmatrix} \neq \bar{0}$ que satisfaz $AX = \lambda X$.

(b) Para cada um dos valores de λ encontrados no item anterior determinar todos $X = \begin{bmatrix} x \\ y \\ z \end{bmatrix}$ tais que $AX = \lambda X$.

Solução:

(a) Como a matriz identidade I_3 é o elemento neutro do produto, então

$$AX = \lambda X \quad \Leftrightarrow \quad AX = \lambda I_3 X.$$

Subtraindo-se $\lambda I_3 X$ obtemos

$$AX - \lambda I_3 X = \bar{0} \quad \Leftrightarrow \quad (A - \lambda I_3)X = \bar{0}.$$

Agora, este sistema homogêneo tem solução não trivial ($X \neq \bar{0}$) se, e somente se,

$$\det(A - \lambda I_3) = 0.$$

Mas

$$\det \begin{bmatrix} 2-\lambda & 2 & 2 \\ 0 & 2-\lambda & 0 \\ 0 & 1 & 3-\lambda \end{bmatrix} = -(\lambda-2)^2(\lambda-3) = 0$$

se, e somente se, $\lambda = 2$ ou $\lambda = 3$. Assim, somente para $\lambda = 2$ e $\lambda = 3$ existem vetores $X = \begin{bmatrix} x \\ y \\ z \end{bmatrix} \neq \bar{0}$ tais que $AX = \lambda X$.

Cópia Digital

(b) Para $\lambda = 2$:

$$(A - 2I_3)X = \bar{0} \quad \Leftrightarrow \quad \begin{bmatrix} 0 & 2 & 2 \\ 0 & 0 & 0 \\ 0 & 1 & 1 \end{bmatrix} \begin{bmatrix} x \\ y \\ z \end{bmatrix} = \begin{bmatrix} 0 \\ 0 \\ 0 \end{bmatrix} \quad \Leftrightarrow \quad \begin{cases} 2y + 2z = 0 \\ y + z = 0 \end{cases}$$

que tem solução o conjunto dos $X = \begin{bmatrix} x \\ y \\ z \end{bmatrix} = \begin{bmatrix} \beta \\ -\alpha \\ \alpha \end{bmatrix}$, para todos os valores de $\alpha, \beta \in \mathbb{R}$.

Para $\lambda = 3$:

$$(A - 3I_3)X = \bar{0} \Leftrightarrow \begin{bmatrix} -1 & 2 & 2 \\ 0 & -1 & 0 \\ 0 & 1 & 0 \end{bmatrix} \begin{bmatrix} x \\ y \\ z \end{bmatrix} = \begin{bmatrix} 0 \\ 0 \\ 0 \end{bmatrix} \Leftrightarrow \begin{cases} -x + 2y + 2z = 0 \\ -y = 0 \\ y = 0 \end{cases}$$

que tem solução o conjunto dos $X = \begin{bmatrix} x \\ y \\ z \end{bmatrix} = \begin{bmatrix} 2\alpha \\ 0 \\ \alpha \end{bmatrix}$, para todos os valores de $\alpha \in \mathbb{R}$.

Exemplo 2.17. A matriz $A = \begin{bmatrix} a & b \\ c & d \end{bmatrix}$ é invertível se, e somente se,

$$\det(A) = ad - bc \neq 0.$$

Neste caso a inversa de A é dada por

$$A^{-1} = \frac{1}{\det(A)} \begin{bmatrix} d & -b \\ -c & a \end{bmatrix},$$

como pode ser verificado multiplicando-se a candidata a inversa pela matriz A. Isto também foi mostrado no Exercício 2.1.10 na página 96.

Cópia Digital

Observe que este exemplo fornece uma regra para se encontrar a inversa de uma matriz 2×2: troca-se a posição dos elementos da diagonal principal, troca-se o sinal dos outros elementos e divide-se todos os elementos pelo determinante de A.

Exemplo 2.18. Considere o sistema linear de 2 equações e 2 incógnitas

$$\begin{cases} ax + by = g \\ cx + dy = h \end{cases}$$

A matriz deste sistema é

$$A = \begin{bmatrix} a & b \\ c & d \end{bmatrix}.$$

Se $\det(A) \neq 0$, então a solução do sistema é

$$X = A^{-1}B = \frac{1}{\det(A)} \begin{bmatrix} d & -b \\ -c & a \end{bmatrix} \begin{bmatrix} g \\ h \end{bmatrix} = \frac{1}{\det(A)} \begin{bmatrix} dg - bh \\ -cg + ah \end{bmatrix} = \frac{1}{\det(A)} \begin{bmatrix} \det \begin{bmatrix} g & b \\ h & d \end{bmatrix} \\ \det \begin{bmatrix} a & g \\ c & h \end{bmatrix} \end{bmatrix}$$

ou seja,

$$x = \frac{\det \begin{bmatrix} g & b \\ h & d \end{bmatrix}}{\det \begin{bmatrix} a & b \\ c & d \end{bmatrix}}, \quad y = \frac{\det \begin{bmatrix} a & g \\ c & h \end{bmatrix}}{\det \begin{bmatrix} a & b \\ c & d \end{bmatrix}}$$

esta é a chamada **Regra de Cramer** para sistemas de 2 equações e 2 incógnitas.

Pode-se mostrar (ver por exemplo [32] ou [33]), que para sistemas de n equações e n incógnitas é válida a Regra de Cramer dada a seguir.

Se o sistema linear $AX = B$ é tal que a matriz A é $n \times n$ e invertível, então a solução do sistema é dada por

$$x_1 = \frac{\det(A_1)}{\det(A)}, \; x_2 = \frac{\det(A_2)}{\det(A)}, \ldots, x_n = \frac{\det(A_n)}{\det(A)},$$

Cópia Digital

em que A_j é a matriz que se obtém de A substituindo-se a sua j-ésima coluna por B, para $j = 1, \ldots, n$.

Existem sistemas $AX = B$ de n equações e n incógnitas, com $n > 2$, em que

$$\det(A) = \det(A_1) = \cdots = \det(A_n) = 0$$

e o sistema não tem solução. Por exemplo o sistema

$$\left\{\begin{array}{rcrcrcl} x & + & 2y & + & 3z & = & 1 \\ 2x & + & 4y & + & 6z & = & 3 \\ 3x & + & 6y & + & 9z & = & 2 \end{array}\right.$$

é tal que

$$\det(A) = \det(A_1) = \det(A_2) = \det(A_3) = 0,$$

mas ele não tem solução (verifique!).

2.2.2 Matrizes Elementares e o Determinante (opcional)

Relembramos que uma matriz elementar é uma matriz que se obtém aplicando-se uma operação elementar na matriz identidade. Assim, aplicando-se o Teorema 2.13 na página 108 obtemos o resultado seguinte.

Proposição 2.16. *(a) Se $E_{i,j}$ é a matriz elementar obtida trocando-se as linhas i e j da matriz identidade, então* $\det(E_{i,j}) = -1$.

(b) Se $E_i(\alpha)$ é a matriz elementar obtida da matriz identidade, multiplicando-se a linha i por α, então $\det(E_i(\alpha)) = \alpha$.

Cópia Digital

(c) *Se $E_{i,j}(\alpha)$ é a matriz elementar obtida da matriz identidade, somando-se à linha j, α vezes a linha i, então* $\det(E_{i,j}(\alpha)) = 1$.

Lembramos também que uma matriz é invertível se, e somente se, ela é o produto de matrizes elementares (Teorema 2.6 na página 76). Além disso, o resultado da aplicação de uma operação elementar em uma matriz é o mesmo que multiplicar a matriz à esquerda pela matriz elementar correspondente.

Usando matrizes elementares podemos provar o Teorema 2.14 na página 111.

Demonstração do Teorema 2.14.

(a) Queremos provar que $\det(AB) = \det(A)\det(B)$. Vamos dividir a demonstração deste item em três casos:

Caso 1: Se $A = E$ é uma matriz elementar. Este caso segue-se diretamente da proposição anterior e do Teorema 2.13 na página 108.

Caso 2: Se A é invertível, então pelo Teorema 2.6 na página 76 ela é o produto de matrizes elementares, $A = E_1 \dots E_k$. Aplicando-se o caso anterior sucessivas vezes, obtemos

$$\det(AB) = \det(E_1)\dots\det(E_k)\det(B) = \det(E_1\dots E_k)\det(B) = \det(A)\det(B).$$

Caso 3: Se A é singular, pela Proposição 2.9 na página 86, AB também é singular. Logo,

$$\det(AB) = 0 = 0\ \det(B) = \det(A)\det(B).$$

Cópia Digital

(b) Queremos provar que $\det(A) = \det(A^t)$. Vamos dividir a demonstração deste item em dois casos.

Caso 1: Se A é uma matriz invertível, pelo Teorema 2.6 na página 76 ela é o produto de matrizes elementares, $A = E_1 \dots E_k$. É fácil ver que se E é uma matriz elementar, então $\det(E) = \det(E^t)$ (verifique!). Assim,

$$\det(A^t) = \det(E_k^t) \dots \det(E_1^t) = \det(E_k) \dots \det(E_1) = \det(E_1 \dots E_k) = \det(A).$$

Caso 2: Se A não é invertível, então A^t também não o é, pois caso contrário, pelo Teorema 2.2 na página 71, também $A = (A^t)^t$ seria invertível. Assim, neste caso, $\det(A^t) = 0 = \det(A)$. ■

Exercícios Numéricos (respostas na página 526)

2.2.1. Se $\det(A) = -3$, encontre
(a) $\det(A^2)$; (b) $\det(A^3)$; (c) $\det(A^{-1})$; (d) $\det(A^t)$;

2.2.2. Se A e B são matrizes $n \times n$ tais que $\det(A) = -2$ e $\det(B) = 3$, calcule $\det(A^t B^{-1})$.

2.2.3. Seja $A = (a_{ij})_{3\times 3}$ tal que $\det(A) = 3$. Calcule o determinante das matrizes a seguir:

(a) $\begin{bmatrix} a_{11} & a_{12} & a_{13}+a_{12} \\ a_{21} & a_{22} & a_{23}+a_{22} \\ a_{31} & a_{32} & a_{33}+a_{32} \end{bmatrix}$ (b) $\begin{bmatrix} a_{11}+a_{12} & a_{11}-a_{12} & a_{13} \\ a_{21}+a_{22} & a_{21}-a_{22} & a_{23} \\ a_{31}+a_{32} & a_{31}-a_{32} & a_{33} \end{bmatrix}$

2.2.4. Calcule o determinante das matrizes a seguir:

(a) $\begin{bmatrix} e^{rt} & te^{rt} \\ re^{rt} & (1+rt)e^{rt} \end{bmatrix}$ (b) $\begin{bmatrix} \cos\beta t & \operatorname{sen}\beta t \\ \alpha\cos\beta t - \beta\operatorname{sen}\beta t & \alpha\operatorname{sen}\beta t + \beta\cos\beta t \end{bmatrix}$

Cópia Digital

2.2.5. Calcule o determinante de cada uma das matrizes seguintes usando operações elementares para transformá-las em matrizes triangulares superiores.

(a) $\begin{bmatrix} 1 & -2 & 3 & 1 \\ 5 & -9 & 6 & 3 \\ -1 & 2 & -6 & -2 \\ 2 & 8 & 6 & 1 \end{bmatrix}$ (b) $\begin{bmatrix} 2 & 1 & 3 & 1 \\ 1 & 0 & 1 & 1 \\ 0 & 2 & 1 & 0 \\ 0 & 1 & 2 & 3 \end{bmatrix}$.

2.2.6. Determine todos os valores de λ para os quais $\det(A - \lambda I_n) = 0$, em que

(a) $A = \begin{bmatrix} 0 & 1 & 2 \\ 0 & 0 & 3 \\ 0 & 0 & 0 \end{bmatrix}$ (b) $A = \begin{bmatrix} 1 & 0 & 0 \\ -1 & 3 & 0 \\ 3 & 2 & -2 \end{bmatrix}$

(c) $A = \begin{bmatrix} 2 & -2 & 3 \\ 0 & 3 & -2 \\ 0 & -1 & 2 \end{bmatrix}$ (d) $A = \begin{bmatrix} 2 & 2 & 3 \\ 1 & 2 & 1 \\ 2 & -2 & 1 \end{bmatrix}$

2.2.7. Determine os valores de $\lambda \in \mathbb{R}$ tais que existe $X = \begin{bmatrix} x_1 \\ \vdots \\ x_n \end{bmatrix} \neq \bar{0}$ que satisfaz $AX = \lambda X$.

(a) $A = \begin{bmatrix} 2 & 0 & 0 \\ 3 & -1 & 0 \\ 0 & 4 & 3 \end{bmatrix}$; (b) $A = \begin{bmatrix} 2 & 3 & 0 \\ 0 & 1 & 0 \\ 0 & 0 & 2 \end{bmatrix}$;

(c) $A = \begin{bmatrix} 1 & 2 & 3 & 4 \\ 0 & -1 & 3 & 2 \\ 0 & 0 & 3 & 3 \\ 0 & 0 & 0 & 2 \end{bmatrix}$; (d) $A = \begin{bmatrix} 2 & 2 & 3 & 4 \\ 0 & 2 & 3 & 2 \\ 0 & 0 & 1 & 1 \\ 0 & 0 & 0 & 1 \end{bmatrix}$.

2.2.8. Para as matrizes do exercício anterior, e os valores de λ encontrados, encontre a solução geral do sistema $AX = \lambda X$, ou equivalentemente, do sistema homogêneo $(A - \lambda I_n)X = \bar{0}$.

Cópia Digital

2.2.9. Considere a seguinte matriz

$$A = \begin{bmatrix} 0 & 1 & -5 & -3 \\ 2 & -2 & -4 & 0 \\ -1 & 2 & 4 & 0 \\ 2 & -4 & -4 & 2 \end{bmatrix}$$

(a) Determine os valores de $\lambda \in \mathbb{R}$ tais que existe $X = \begin{bmatrix} x \\ y \\ z \\ w \end{bmatrix} \neq \bar{0}$ que satisfaz $AX = \lambda X$.

(b) Para os valores de λ encontrados na questão anterior, encontre a solução geral do sistema

$$AX = \lambda X.$$

Cópia Digital

Exercícios usando o MATLAB®

Comandos do MATLAB®:

» `det(A)` calcula o determinante da matriz `A`.

Comando do pacote GAAL:

» `detopelp(A)` calcula o determinante de `A` aplicando operações elementares até que a matriz esteja na forma triangular superior.

2.2.10. Vamos fazer um experimento no MATLAB® para tentar ter uma ideia do quão comum é encontrar matrizes invertíveis. No prompt do MATLAB® digite a seguinte linha:

```
» c=0; for n=1:1000,A=randi(2);if(det(A)~=0),c=c+1;end,end,c
```

(não esqueça das vírgulas e pontos e vírgulas!). O que esta linha está mandando o MATLAB® fazer é o seguinte:

- Criar um contador `c` e atribuir a ele o valor zero.
- Atribuir à variável `A`, 1000 matrizes 2×2 com entradas inteiras aleatórias entre -5 e 5.
- Se $\det(\texttt{A}) \neq 0$, então o contador `c` é acrescido de 1.
- No final o valor existente na variável `c` é escrito.

Qual a conclusão que você tira do valor obtido na variável `c`?

Exercícios Teóricos

2.2.11. Mostre que se $\det(AB) = 0$, então ou A é singular ou B é singular.

2.2.12. O determinante de AB é igual ao determinante de BA? Justifique.

2.2.13. Mostre que se A é uma matriz não singular tal que $A^2 = A$, então $\det(A) = 1$.

2.2.14. Mostre que se $A^k = \bar{0}$, para algum k inteiro positivo, então A é singular.

Cópia Digital

2.2.15. Mostre que se $A^t = A^{-1}$, então $\det(A) = \pm 1$;

2.2.16. Mostre que se α é um escalar e A é uma matriz $n \times n$, então $\det(\alpha A) = \alpha^n \det(A)$.

2.2.17. Mostre que A, $n \times n$, é invertível se, e somente se, $A^t A$ é invertível.

2.2.18. Sejam A e P matrizes $n \times n$, sendo P invertível. Mostre que $\det(P^{-1}AP) = \det(A)$.

2.2.19. Mostre que se uma matriz $A = (a_{ij})_{n\times n}$ é **triangular superior**, (isto é, os elementos situados abaixo da diagonal são iguais a zero) então $\det(A) = a_{11}a_{22}\dots a_{nn}$.

2.2.20. (a) Mostre que se $A = \begin{bmatrix} a & b \\ c & d \end{bmatrix}$, então $\det(A) = 0$ se, e somente se, uma linha é múltiplo escalar da outra. E se A for uma matriz $n \times n$?

(b) Mostre que se uma linha A_i de uma matriz $A = (a_{ij})_{n\times n}$, é tal que $A_i = \alpha A_k + \beta A_l$, para α e β escalares e $i \neq k, l$, então $\det(A) = 0$.

(c) Mostre que se uma linha A_i de uma matriz $A = (a_{ij})_{n\times n}$, é tal que $A_i = \sum_{k\neq i} \alpha_k A_k$, para $\alpha_1, \dots, \alpha_k$ escalares, então $\det(A) = 0$.

2.2.21. Mostre que o **determinante de Vandermonde** é dado por

$$V_n = \det \begin{bmatrix} 1 & x_1 & x_1^2 & \dots & x_1^{n-1} \\ 1 & x_2 & x_2^2 & \dots & x_2^{n-1} \\ \vdots & \vdots & & \vdots & \\ 1 & x_n & x_n^2 & \dots & x_n^{n-1} \end{bmatrix} = \prod_{i>j}(x_i - x_j).$$

A expressão à direita significa o produto de todos os termos $x_i - x_j$ tais que $i > j$ e $i, j = 1, \dots, n$. (Sugestão: Mostre primeiro que $V_3 = (x_3 - x_2)(x_2 - x_1)(x_3 - x_1)$. Suponha que o resultado é verdadeiro para matrizes de Vandermonde de ordem $n - 1$, mostre que o resultado é verdadeiro para matrizes de Vandermonde de ordem n. Faça as seguintes operações nas colunas da matriz, $-x_1 C_{i-1} + C_i \to C_i$, para $i = n, \dots, 2$. Obtenha $V_n = (x_n - x_1)\dots(x_2 - x_1)V_{n-1}$.)

Cópia Digital

2.2.22. Sejam A, B e D matrizes $p \times p$, $p \times (n-p)$ e $(n-p) \times (n-p)$, respectivamente. Mostre que

$$\det \begin{bmatrix} A & B \\ \bar{0} & D \end{bmatrix} = \det(A)\det(D).$$

(Sugestão: O resultado é claramente verdadeiro para $n = 2$. Suponha que o resultado seja verdadeiro para matrizes de ordem $n-1$. Desenvolva o determinante da matriz em termos da 1ª coluna, escreva o resultado em termos de determinantes de ordem $n-1$ e mostre que o resultado é verdadeiro para matrizes de ordem n.)

2.2.23. Dado um polinômio

$$p(t) = (-1)^n(t^n + a_{n-1}t^{n-1} + \cdots + a_0)$$

Verifique que a matriz

$$A = \begin{bmatrix} 0 & 1 & 0 & \cdots & 0 \\ 0 & 0 & 1 & \cdots & 0 \\ \vdots & \vdots & \ddots & \ddots & \vdots \\ 0 & 0 & 0 & \cdots & 1 \\ -a_0 & -a_1 & -a_2 & \cdots & -a_{n-1} \end{bmatrix}_{n \times n},$$

é tal que $\det(A - tI_n) = p(t)$. Esta matriz é chamada **matriz companheira** do polinômio $p(t)$. (Sugestão: verifique para $n = 2$ e depois supondo que seja verdade para matrizes $(n-1) \times (n-1)$ mostre que é verdade para matrizes $n \times n$ expandindo em cofatores em relação a primeira coluna)

Apêndice II: Demonstração do Teorema 2.11 na página 106

Demonstração do Teorema 2.10 na página 104 para $k > 1$. Deixamos como exercício para o leitor a verificação de que para matrizes 2×2 o resultado é verdadeiro. Supondo que o resultado seja verdadeiro para matrizes $(n-1) \times (n-1)$, vamos

Cópia Digital

provar para matrizes $n \times n$. Sejam

$$A = \begin{bmatrix} A_1 \\ \vdots \\ A_{k-1} \\ \alpha X + \beta Y \\ A_{k+1} \\ \vdots \\ A_n \end{bmatrix}, \quad B = \begin{bmatrix} A_1 \\ \vdots \\ A_{k-1} \\ X \\ A_{k+1} \\ \vdots \\ A_n \end{bmatrix} \quad \text{e} \quad C = \begin{bmatrix} A_1 \\ \vdots \\ A_{k-1} \\ Y \\ A_{k+1} \\ \vdots \\ A_n \end{bmatrix}.$$

Suponha que $k = 2, \ldots, n$. As matrizes $\tilde{A}_{1j}$, $\tilde{B}_{1j}$ e $\tilde{C}_{1j}$ só diferem na $(k-1)$-ésima linha (lembre-se que a primeira linha é retirada!). Além disso, a $(k-1)$-ésima linha de $\tilde{A}_{1j}$ é igual à α vezes a linha correspondente de $\tilde{B}_{1j}$ mais β vezes a linha correspondente de $\tilde{C}_{1j}$ (esta é a relação que vale para a k-ésima linha de A). Como estamos supondo o resultado verdadeiro para matrizes $(n-1) \times (n-1)$, então $\det(\tilde{A}_{1j}) = \alpha \det(\tilde{B}_{1j}) + \beta \det(\tilde{C}_{1j})$. Assim,

$$\begin{aligned} \det(A) &= \sum_{j=1}^{n} (-1)^{1+j} a_{1j} \det(\tilde{A}_{1j}) \\ &= \sum_{j=1}^{n} (-1)^{1+j} a_{1j} \left[\alpha \det(\tilde{B}_{1j}) + \beta \det(\tilde{C}_{1j})\right] \\ &= \alpha \sum_{j=1}^{n} (-1)^{1+j} b_{1j} \det(\tilde{B}_{1j}) + \beta \sum_{j=1}^{n} (-1)^{1+j} c_{1j} \det(\tilde{C}_{1j}) \\ &= \alpha \det(B) + \beta \det(C), \end{aligned}$$

pois $a_{1j} = b_{1j} = c_{1j}$, para $j = 1, \ldots, n$. ■

Cópia Digital

Lema 2.17. *Sejam $E_1 = [1\,0\,\ldots\,0], E_2 = [0\,1\,0\,\ldots\,0], \ldots, E_n = [0\,\ldots\,0\,1]$. Se A é uma matriz $n \times n$, cuja i-ésima linha é igual à E_k, para algum k $(1 \leq k \leq n)$, então*

$$\det(A) = (-1)^{i+k} \det(\tilde{A}_{ik}).$$

Demonstração. É fácil ver que para matrizes 2×2 o lema é verdadeiro. Suponha que ele seja verdadeiro para matrizes $(n-1) \times (n-1)$ e vamos provar que ele é verdadeiro para matrizes $n \times n$. Podemos supor que $1 < i \leq n$.

Seja B_j a matriz $(n-2) \times (n-2)$ obtida de A eliminando-se as linhas 1 e i e as colunas j e k, para $1 \leq j \leq n$.

Para $j < k$, a matriz $\tilde{A}_{1j}$ é uma matriz $(n-1) \times (n-1)$ cuja $(i-1)$-ésima linha é igual à E_{k-1}. Para $j > k$, a matriz $\tilde{A}_{1j}$ é uma matriz $(n-1) \times (n-1)$ cuja $(i-1)$-ésima linha é igual à E_k. Como estamos supondo o lema verdadeiro para estas matrizes e como pelo Teorema 2.10 na página 104 se uma matriz tem uma linha nula o seu determinante é igual à zero, então $\det(\tilde{A}_{1k}) = 0$, segue-se que

$$\det(\tilde{A}_{1j}) = \begin{cases} (-1)^{(i-1)+(k-1)} \det(B_j) & \text{se } j < k, \\ 0 & \text{se } j = k, \\ (-1)^{(i-1)+k} \det(B_j) & \text{se } j > k. \end{cases} \tag{2.10}$$

Cópia Digital

Usando (2.10), obtemos

$$\begin{aligned}\det(A) &= \sum_{j=1}^{n}(-1)^{1+j}a_{1j}\det(\tilde{A}_{ij})\\ &= \sum_{j<k}^{n}(-1)^{1+j}a_{1j}(-1)^{(i-1)+(k-1)}\det(B_j)+\sum_{j>k}^{n}(-1)^{1+j}a_{1j}(-1)^{(i-1)+k}\det(B_j)\end{aligned}$$

Por outro lado, temos que

$$(-1)^{i+k}\det(\tilde{A}_{ik}) = (-1)^{i+k}\left[\sum_{j<k}^{n}(-1)^{1+j}a_{1j}\det(B_j)+\sum_{j>k}^{n}(-1)^{1+(j-1)}a_{1j}\det(B_j)\right]$$

É simples a verificação de que as duas expressões acima são iguais. ■

Demonstração do Teorema 2.11 na página 106.
Pelo Teorema 2.14 na página 111 basta provarmos o resultado para o desenvolvimento em termos das linhas de A. Sejam

$$E_1 = [1\,0\ldots0],\ E_2 = [0\,1\,0\ldots0],\ \ldots,\ E_n = [0\ldots0\,1].$$

Observe que a linha i de A pode ser escrita como

$$A_i = \sum_{j=1}^{n} a_{ij}E_j.$$

Seja B_j a matriz obtida de A substituindo-se a linha i por E_j. Pelo Teorema 2.10 na página 104 e o Lema 2.17 segue-se que

$$\det(A) = \sum_{j=1}^{n} a_{ij}\det(B_j) = \sum_{j=1}^{n}(-1)^{i+j}a_{ij}\det(\tilde{A}_{ij}).$$

■

Cópia Digital

Teste do Capítulo

1. Calcule o determinante da matriz seguinte usando operações elementares para transformá-la em uma matriz triangular superior.

$$\begin{bmatrix} 1 & 3 & 9 & 7 \\ 2 & 3 & 2 & 5 \\ 0 & 3 & 4 & 1 \\ 4 & 6 & 9 & 1 \end{bmatrix}$$

2. Se possível, encontre a inversa da seguinte matriz:

$$\begin{bmatrix} 1 & 0 & 0 & 2 \\ 0 & 1 & 0 & 0 \\ 0 & 0 & 1 & 0 \\ 2 & 0 & 0 & 2 \end{bmatrix}$$

3. Encontre todos os valores de λ para os quais a matriz $A - \lambda I_4$ tem inversa, em que

$$A = \begin{bmatrix} 2 & 0 & 0 & 0 \\ 2 & 0 & 0 & 0 \\ 1 & 2 & 1 & 0 \\ 3 & 2 & -1 & 2 \end{bmatrix}$$

4. Responda **Verdadeiro** ou **Falso**, justificando:

Cópia Digital

(a) Se $A^2 = -2A^4$, então $(I + A^2)^{-1} = I - 2A^2$;

(b) Se $A^t = -A^2$ e A é não singular, então determinante de A é -1;

(c) Se $B = AA^tA^{-1}$, então $\det(A) = \det(B)$.

(d) $\det(A + B) = \det A + \det B$

Cópia Digital

3

Vetores no Plano e no Espaço

Muitas grandezas físicas, como velocidade, força, deslocamento e impulso, para serem completamente identificadas, precisam, além da magnitude, da direção e do sentido. Estas grandezas são chamadas **grandezas vetoriais** ou simplesmente **vetores**.

Geometricamente, vetores são representados por **segmentos (de retas) orientados** (segmentos de retas com um sentido de percurso) no plano ou no espaço. A ponta da seta do segmento orientado é chamada **ponto final ou extremidade** e o outro ponto extremo é chamado de **ponto inicial ou origem** do segmento orientado.

Segmentos orientados com mesma direção, mesmo sentido e mesmo comprimento representam o mesmo vetor. A direção, o sentido e o comprimento do vetor são definidos como sendo a direção, o sentido e o comprimento de qualquer um dos segmentos orientados que o representam.

Este fato é análogo ao que ocorre com os números racionais e as frações. Duas frações representam o mesmo número racional se o numerador e o denominador de

Cópia Digital

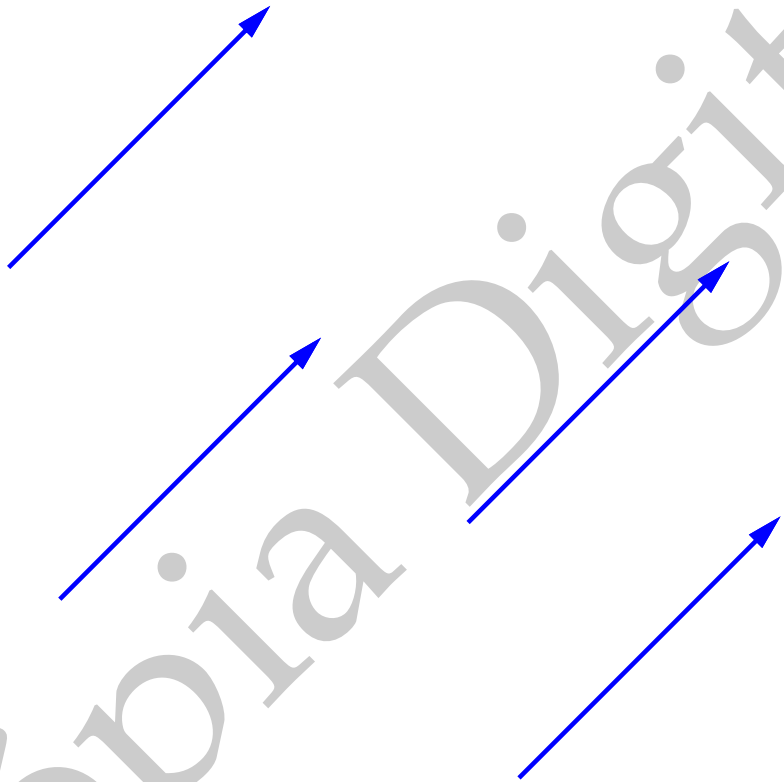

Figura 3.1. Segmentos orientados representando o mesmo vetor

Cópia Digital

cada uma delas estiverem na mesma proporção. Por exemplo, as frações $1/2$, $2/4$ e $3/6$ representam o mesmo número racional. A definição de igualdade de vetores também é análoga a igualdade de números racionais. Dois números racionais a/b e c/d são iguais, quando $ad = bc$. Dizemos que dois vetores são iguais se eles possuem o mesmo comprimento, a mesma direção e o mesmo sentido.

Na Figura 3.1 temos 4 segmentos orientados, com origens em pontos diferentes, que representam o mesmo vetor, ou seja, são considerados como vetores iguais, pois possuem a mesma direção, mesmo sentido e o mesmo comprimento.

Se o ponto inicial de um representante de um vetor V é A e o ponto final é B, então escrevemos

$$V = \overrightarrow{AB}$$

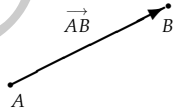

3.1 Soma de Vetores e Multiplicação por Escalar

A soma, $V + W$, de dois vetores V e W é determinada da seguinte forma:

- tome um segmento orientado que representa V;
- tome um segmento orientado que representa W, com origem na extremidade de V;
- o vetor $V + W$ é representado pelo segmento orientado que vai da origem de V até a extremidade de W.

Cópia Digital

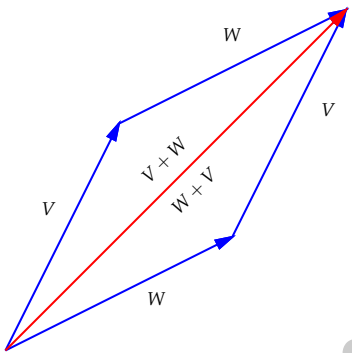

Figura 3.2. $V + W = W + V$

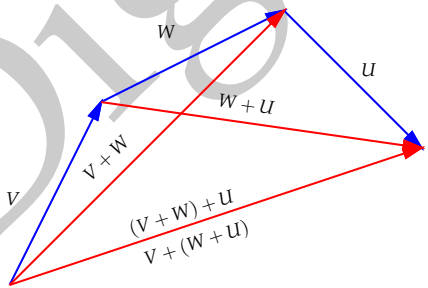

Figura 3.3. $V + (W + U) = (V + W) + U$

Cópia Digital

Da Figura 3.2, deduzimos que a soma de vetores é comutativa, ou seja,

$$V + W = W + V, \tag{3.1}$$

para quaisquer vetores V e W. Observamos também que a soma $V + W$ está na diagonal do paralelogramo determinado por V e W, quando estão representados com a mesma origem.

Da Figura 3.3, deduzimos que a soma de vetores é associativa, ou seja,

$$V + (W + U) = (V + W) + U, \tag{3.2}$$

para quaisquer vetores V, W e U.

O vetor que tem a sua origem coincidindo com a sua extremidade é chamado **vetor nulo** e denotado por $\bar{0}$. Segue então, que

$$V + \bar{0} = \bar{0} + V = V, \tag{3.3}$$

para todo vetor V.

Para qualquer vetor V, o **simétrico** de V, denotado por $-V$, é o vetor que tem mesmo comprimento, mesma direção e sentido contrário ao de V. Segue então, que

$$V + (-V) = \bar{0}. \tag{3.4}$$

Definimos a **diferença** W **menos** V, por

$$W - V = W + (-V).$$

Segue desta definição, de (3.1), (3.2), (3.4) e de (3.3) que

$$W + (V - W) = (V - W) + W = V + (-W + W) = V + \bar{0} = V.$$

Assim, a diferença $V - W$ é um vetor que somado a W dá V, portanto ele vai da extremidade de W até a extremidade de V, desde que V e W estejam representados por segmentos orientados com a mesma origem.

Cópia Digital

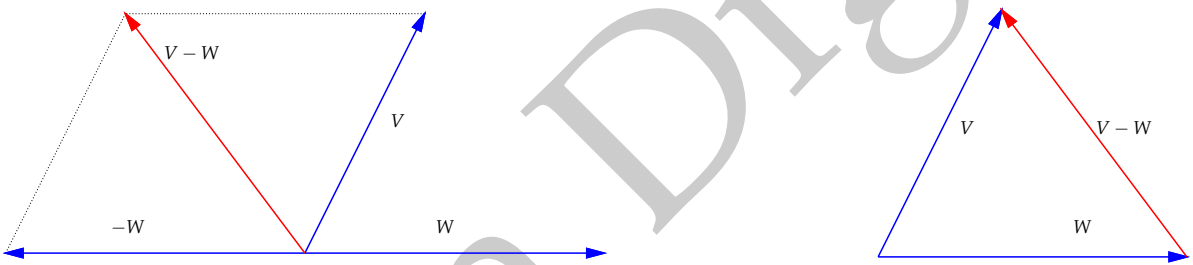

Figura 3.4. A diferença $V - W$

Cópia Digital

A **multiplicação de um vetor** V **por um escalar** α, $\alpha\, V$, é determinada pelo vetor que possui as seguintes características:

(a) é o vetor nulo, se $\alpha = 0$ ou $V = \bar{0}$,

(b) caso contrário,

  i. tem comprimento $|\alpha|$ vezes o comprimento de V,

  ii. a direção é a mesma de V (neste caso, dizemos que eles são **paralelos**),

  iii. tem o mesmo sentido de V, se $\alpha > 0$ e
  tem o sentido contrário ao de V, se $\alpha < 0$.

As propriedades da multiplicação por escalar serão apresentadas mais a frente. Se $W = \alpha\, V$, dizemos que W é **um múltiplo escalar** de V. É fácil ver que dois vetores não nulos são paralelos (ou **colineares**) se, e somente se, um é um múltiplo escalar do outro.

Cópia Digital

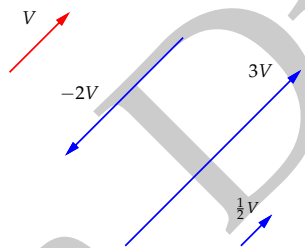

Figura 3.5. Multiplicação de vetor por escalar

Cópia Digital

As operações com vetores podem ser definidas utilizando um **sistema de coordenadas retangulares ou cartesianas**. Em primeiro lugar, vamos considerar os vetores no plano.

Seja V um vetor no plano. Definimos as **componentes de** V como sendo as coordenadas (v_1, v_2) do ponto final do representante de V que tem ponto inicial na origem. Vamos identificar o vetor com as suas componentes e vamos escrever simplesmente

$$\boxed{V = (v_1, v_2).}$$

Cópia Digital

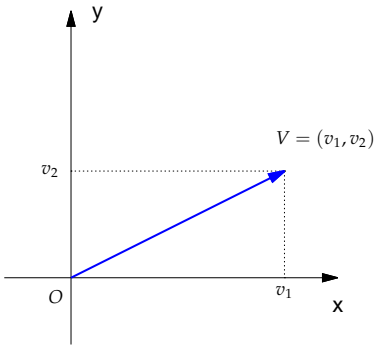

Figura 3.6. As componentes do vetor V no plano

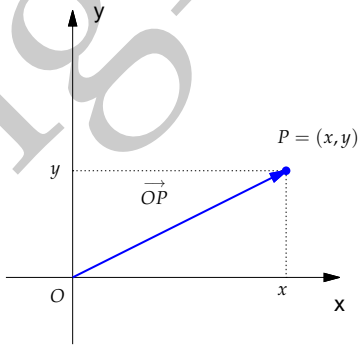

Figura 3.7. As coordenadas de P são iguais as componentes de $\overrightarrow{OP}$

Cópia Digital

Assim, as coordenadas de um ponto P são iguais as componentes do vetor $\overrightarrow{OP}$, que vai da origem do sistema de coordenadas ao ponto P. Em particular, o vetor nulo, $\bar{0} = (0, 0)$. Em termos das componentes, podemos realizar facilmente as operações: soma de vetores e multiplicação de vetor por escalar.

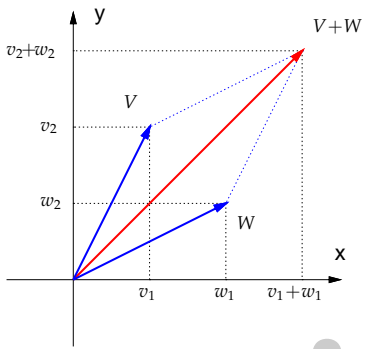

Figura 3.8. A soma de dois vetores no plano

- Como ilustrado na Figura 3.8, a **soma** de dois vetores $V = (v_1, v_2)$ e $W = (w_1, w_2)$ é dada por

$$\boxed{V + W = (v_1 + w_1, v_2 + w_2);}$$

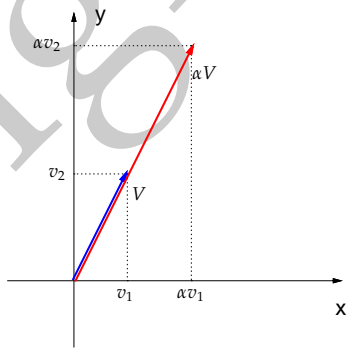

Figura 3.9. A multiplicação de vetor por escalar no plano

- Como ilustrado na Figura 3.9, a **multiplicação** de um vetor $V = (v_1, v_2)$ por um escalar α é dada por

$$\boxed{\alpha\, V = (\alpha\, v_1, \alpha\, v_2).}$$

Cópia Digital

Cópia Digital

Definimos as **componentes de um vetor no espaço** de forma análoga a que fizemos com vetores no plano. Vamos inicialmente introduzir um **sistema de coordenadas retangulares no espaço**. Para isto, escolhemos um ponto como origem O e como eixos coordenados, três retas orientadas (com sentido de percurso definido), passando pela origem, perpendiculares entre si, sendo uma delas vertical orientada para cima. Estes serão os eixos x, y e z. O eixo z é o eixo vertical. Os eixos x e y são horizontais e satisfazem a seguinte propriedade. Suponha que giramos o eixo x pelo menor ângulo até que coincida com o eixo y. Se os dedos da mão direita apontam na direção do semieixo x positivo de forma que o semieixo y positivo esteja do lado da palma da mão, então o polegar aponta no sentido do semieixo z positivo. Cada par de eixos determina um plano chamado de **plano coordenado**. Portanto, os três planos coordenados são: xy, yz e xz.

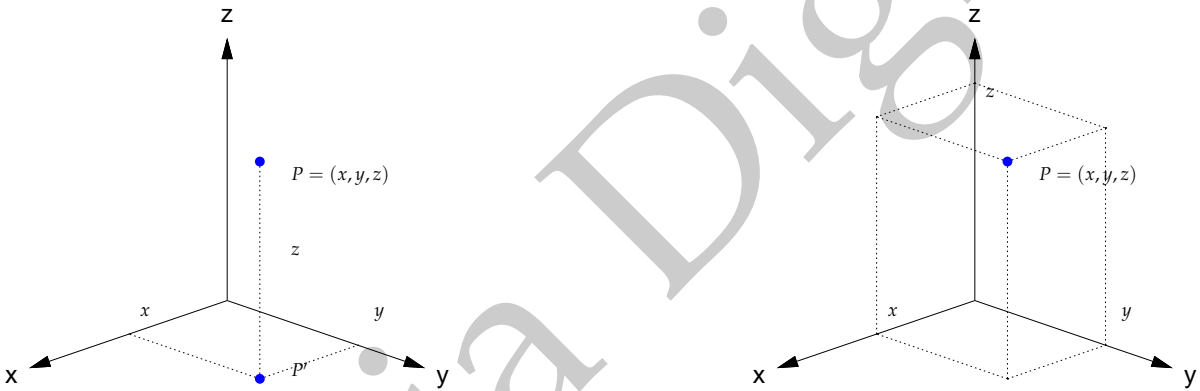

Figura 3.10. As coordenadas de um ponto no espaço

A cada ponto P no espaço associamos um terno de números (x, y, z), chamado de **coordenadas do ponto** P como segue.

- Trace uma reta paralela ao eixo z, passando por P;
- A interseção da reta paralela ao eixo z, passando por P, com o plano xy é o ponto P'. As coordenadas de P', (x, y), no sistema de coordenadas xy são as duas primeiras coordenadas de P.
- A terceira coordenada é igual ao comprimento do segmento PP', se P estiver acima do plano xy e ao comprimento do segmento PP' com o sinal negativo, se P estiver abaixo do plano xy.

Cópia Digital

Cópia Digital

As coordenadas de um ponto P são determinadas também da maneira dada a seguir.

- Passe três planos por P paralelos aos planos coordenados.
- A interseção do plano paralelo ao plano xy, passando por P, com o eixo z determina a coordenada z.
- A interseção do plano paralelo ao plano xz, passando por P, com o eixo y determina a coordenada y
- A interseção do plano paralelo ao plano yz, passando por P, com o eixo x determina a coordenada x.

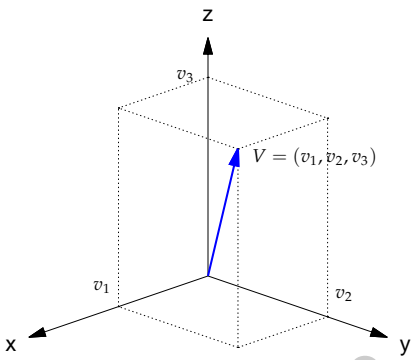

Figura 3.11. As componentes de um vetor no espaço

Agora, estamos prontos para utilizarmos um sistema de coordenadas cartesianas também nas operações de vetores no espaço. Seja V um vetor no espaço. Como no caso de vetores do plano, definimos as **componentes de** V como sendo as coordenadas (v_1, v_2, v_3) do ponto final do representante de V que tem ponto inicial na origem. Também identificamos o vetor com as suas componentes e vamos escrever

$$\boxed{V = (v_1, v_2, v_3).}$$

Cópia Digital

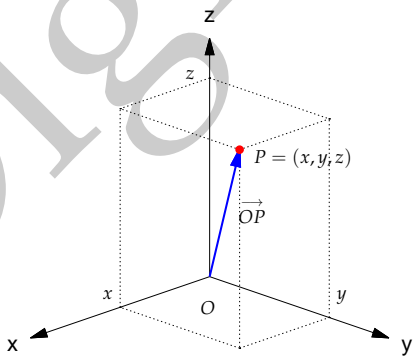

Figura 3.12. As coordenadas de P são iguais as componentes de $\overrightarrow{OP}$

Cópia Digital

Assim, as coordenadas de um ponto P são iguais as componentes do vetor $\overrightarrow{OP}$ que vai da origem do sistema de coordenadas ao ponto P. Em particular, o vetor nulo, $\bar{0} = (0,0,0)$. Assim, como fizemos para vetores no plano, para vetores no espaço a soma de vetores e a multiplicação de vetor por escalar podem ser realizadas em termos das componentes.

- Se $V = (v_1, v_2, v_3)$ e $W = (w_1, w_2, w_3)$, então a adição de V com W é dada por

$$\boxed{V + W = (v_1 + w_1, v_2 + w_2, v_3 + w_3);}$$

- Se $V = (v_1, v_2, v_3)$ e α é um escalar, então a multiplicação de V por α é dada por

$$\boxed{\alpha\ V = (\alpha\, v_1, \alpha\, v_2, \alpha\, v_3).}$$

Exemplo 3.1. Se $V = (1, -2, 3)$, $W = (2, 4, -1)$, então

$$V + W = (1+2, -2+4, 3+(-1)) = (3, 2, 2), \quad 3V = (3\cdot 1, 3\,(-2), 3\cdot 3) = (3, -6, 9).$$

Quando um vetor V está representado por um segmento orientado com ponto inicial fora da origem (Figura 3.13), digamos em $P = (x_1, y_1, z_1)$, e ponto final em $Q = (x_2, y_2, z_2)$, então as componentes do vetor V são dadas por

$$\boxed{V = \overrightarrow{PQ} = \overrightarrow{OQ} - \overrightarrow{OP} = (x_2 - x_1, y_2 - y_1, z_2 - z_1).}$$

Cópia Digital

Portanto, as componentes de V são obtidas subtraindo-se as coordenadas do ponto Q (extremidade) das do ponto P (origem). O mesmo se aplica a vetores no plano.

Exemplo 3.2. As componentes do vetor V que tem um representante com ponto inicial $P = (5/2, 1, 2)$ e ponto final $Q = (0, 5/2, 5/2)$ são dadas por

$$V = \overrightarrow{PQ} = (0 - 5/2, 5/2 - 1, 5/2 - 2) = (-5/2, 3/2, 1/2).$$

Observação. O vetor é "livre", ele não tem posição fixa, ao contrário do ponto e do segmento orientado. Por exemplo, o vetor $V = (-5/2, 3/2, 1/2)$, no exemplo acima, estava representado por um segmento orientado com a origem no ponto $P = (5/2, 1, 2)$. Mas, poderia ser representado por um segmento orientado cujo ponto inicial poderia estar em qualquer outro ponto.

Um vetor no espaço $V = (v_1, v_2, v_3)$ pode também ser escrito na notação matricial como uma **matriz linha** ou como uma **matriz coluna**:

$$V = \begin{bmatrix} v_1 \\ v_2 \\ v_3 \end{bmatrix} \quad \text{ou} \quad V = \begin{bmatrix} v_1 & v_2 & v_3 \end{bmatrix}.$$

Estas notações podem ser justificadas pelo fato de que as operações matriciais

$$V + W = \begin{bmatrix} v_1 \\ v_2 \\ v_3 \end{bmatrix} + \begin{bmatrix} w_1 \\ w_2 \\ w_3 \end{bmatrix} = \begin{bmatrix} v_1 + w_1 \\ v_2 + w_2 \\ v_3 + w_3 \end{bmatrix}, \quad \alpha V = \alpha \begin{bmatrix} v_1 \\ v_2 \\ v_3 \end{bmatrix} = \begin{bmatrix} \alpha v_1 \\ \alpha v_2 \\ \alpha v_3 \end{bmatrix}$$

Cópia Digital

ou

$$V + W = \begin{bmatrix} v_1 & v_2 & v_3 \end{bmatrix} + \begin{bmatrix} w_1 & w_2 & w_3 \end{bmatrix} = \begin{bmatrix} v_1 + w_1 & v_2 + w_2 & v_3 + w_3 \end{bmatrix},$$

$$\alpha V = \alpha \begin{bmatrix} v_1 & v_2 & v_3 \end{bmatrix} = \begin{bmatrix} \alpha v_1 & \alpha v_2 & \alpha v_3 \end{bmatrix}$$

produzem os mesmos resultados que as operações vetoriais

$$V + W = (v_1, v_2, v_3) + (w_1, w_2, w_3) = (v_1 + w_1, v_2 + w_2, v_3 + w_3),$$

$$\alpha V = \alpha(v_1, v_2, v_3) = (\alpha v_1, \alpha v_2, \alpha v_3).$$

O mesmo vale, naturalmente, para vetores no plano.

No teorema seguinte enunciamos as propriedades mais importantes da soma de vetores e multiplicação de vetores por escalar.

Cópia Digital

Teorema 3.1. *Sejam U, V e W vetores e α e β escalares. São válidas as seguintes propriedades:*

(a) $U + V = V + U$;

(b) $(U + V) + W = U + (V + W)$;

(c) $U + \bar{0} = U$;

(d) $U + (-U) = \bar{0}$;

(e) $\alpha(\beta U) = (\alpha\beta)U$;

(f) $\alpha(U + V) = \alpha U + \alpha V$;

(g) $(\alpha + \beta)U = \alpha U + \beta U$;

(h) $1U = U$.

Demonstração. Segue diretamente das propriedades da álgebra matricial (Teorema 1.1 na página 9). ■

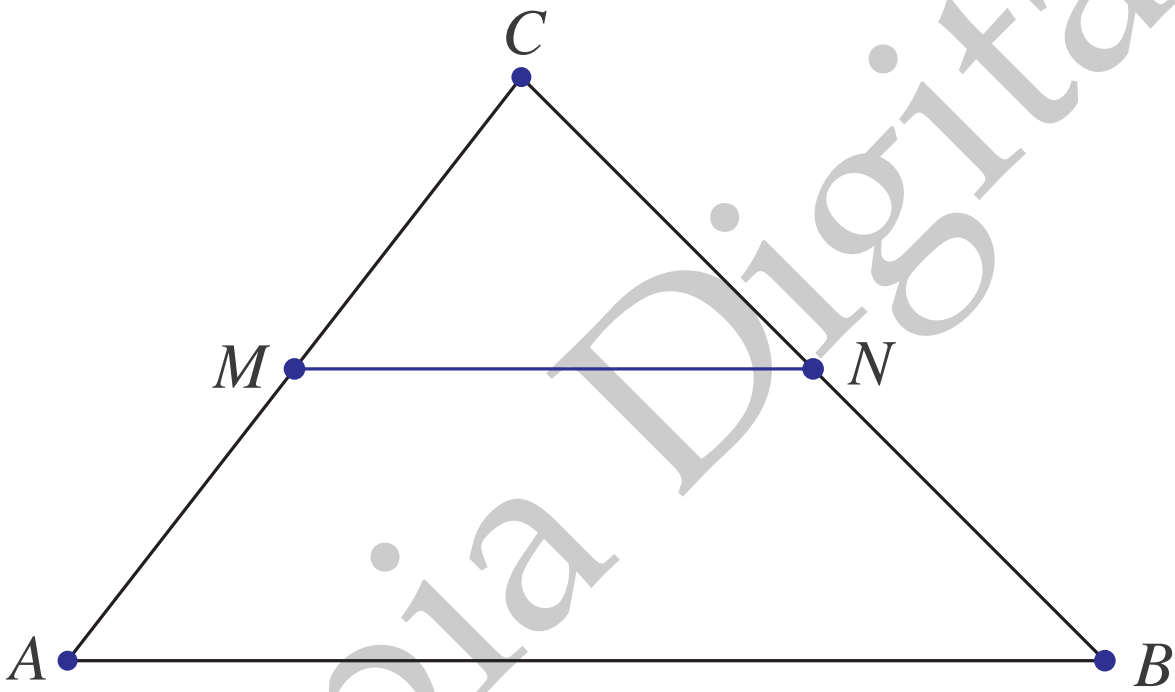

Exemplo 3.3. Seja um triângulo ABC e sejam M e N os pontos médios de AC e BC, respectivamente. Vamos provar que MN é paralelo a AB e tem comprimento igual à metade do comprimento de AB.

Devemos provar que

$$\overrightarrow{MN} = \frac{1}{2}\overrightarrow{AB}.$$

Cópia Digital

Agora, a partir da figura acima temos que

$$\overrightarrow{MN} = \overrightarrow{MC} + \overrightarrow{CN}\,.$$

Cópia Digital

Como M é ponto médio de AC e N é ponto médio de BC, então

$$\overrightarrow{MC} = \frac{1}{2}\,\overrightarrow{AC} \quad \text{e} \quad \overrightarrow{CN} = \frac{1}{2}\,\overrightarrow{CB}\,.$$

Logo,

$$\overrightarrow{MN} = \frac{1}{2}\,\overrightarrow{AC} + \frac{1}{2}\,\overrightarrow{CB} = \frac{1}{2}(\overrightarrow{AC} + \overrightarrow{CB}) = \frac{1}{2}\,\overrightarrow{AB}\,.$$

Exemplo 3.4. Dados quatro pontos A, B, C e X tais que $\overrightarrow{AX} = \lambda\,\overrightarrow{AB}$, vamos escrever $\overrightarrow{CX}$ como **combinação linear** de $\overrightarrow{CA}$ e $\overrightarrow{CB}$, isto é, como uma soma de múltiplos escalares de $\overrightarrow{CA}$ e $\overrightarrow{CB}$.

Como $\overrightarrow{AX} = \lambda\,\overrightarrow{AB}$, então os vetores $\overrightarrow{AX}$ e $\overrightarrow{AB}$ são paralelos e portanto o ponto X só pode estar na reta definida por A e B. Vamos desenhá-lo entre A e B, mas isto não representará nenhuma restrição, como veremos a seguir.

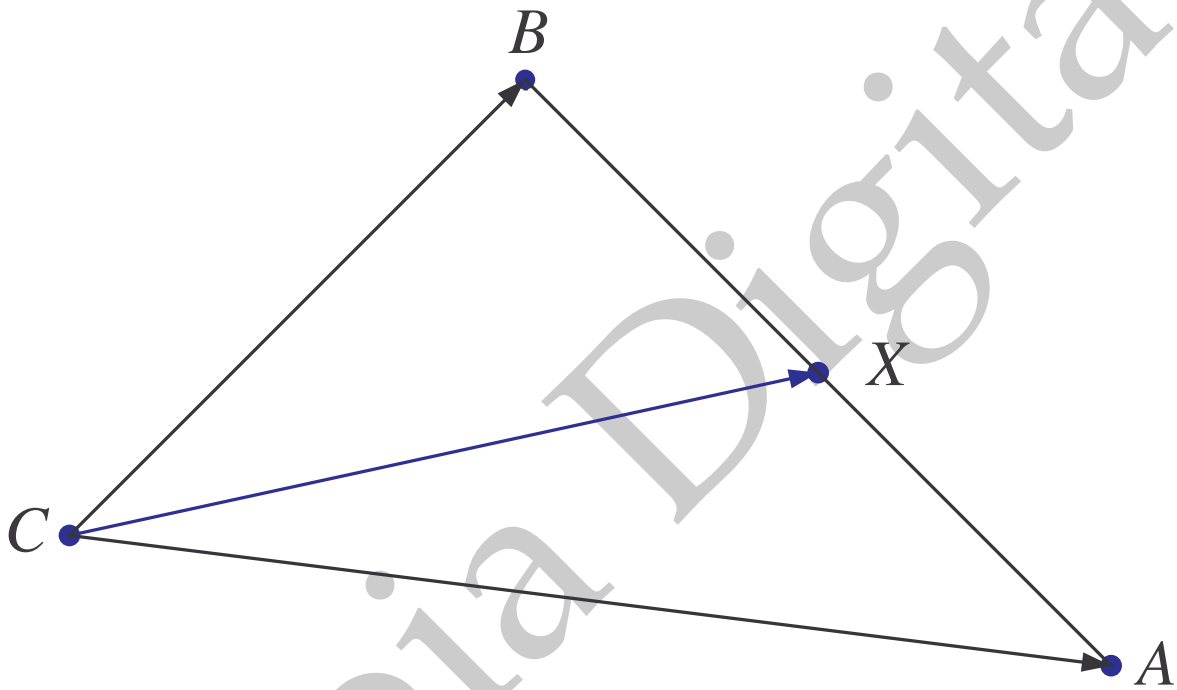

O vetor que vai de C para X, pode ser escrito como uma soma de um vetor que vai de C para A com um vetor que vai de A para X,

$$\overrightarrow{CX} = \overrightarrow{CA} + \overrightarrow{AX}\,.$$

Cópia Digital

Agora, por hipótese $\overrightarrow{AX} = \lambda\ \overrightarrow{AB}$, o que implica que $\overrightarrow{CX} = \overrightarrow{CA} + \lambda\ \overrightarrow{AB}$.
Mas, $\overrightarrow{AB} = \overrightarrow{CB} - \overrightarrow{CA}$, portanto $\overrightarrow{CX} = \overrightarrow{CA} + \lambda(\overrightarrow{CB} - \overrightarrow{CA})$. Logo,

$$\overrightarrow{CX} = (1 - \lambda)\ \overrightarrow{CA} + \lambda\ \overrightarrow{CB}\ .$$

Observe que:

Cópia Digital

- Se $\lambda = 0$, então $\overrightarrow{CX} = \overrightarrow{CA}$.
- Se $\lambda = 1$, então $\overrightarrow{CX} = \overrightarrow{CB}$.
- Se $\lambda = 1/2$, então $\overrightarrow{CX} = \frac{1}{2}\,\overrightarrow{CA} + \frac{1}{2}\,\overrightarrow{CB}$.
- Se $\lambda = 1/3$, então $\overrightarrow{CX} = \frac{2}{3}\,\overrightarrow{CA} + \frac{1}{3}\,\overrightarrow{CB}$.
- Se $0 \leq \lambda \leq 1$, então X pertence ao segmento AB, enquanto que se $\lambda < 0$ ou $\lambda > 1$, então X pertence a um dos prolongamentos do segmento AB.

Exemplo 3.5. Vamos mostrar, usando vetores, que o ponto médio de um segmento que une os pontos $A = (x_1, y_1, z_1)$ e $B = (x_2, y_2, z_2)$ é

$$M = \left(\frac{x_1 + x_2}{2}, \frac{y_1 + y_2}{2}, \frac{z_1 + z_2}{2}\right).$$

O ponto M é o ponto médio de AB se, e somente se, $\overrightarrow{AM} = \frac{1}{2}\,\overrightarrow{AB}$. Então, aplicando o exemplo anterior (com o ponto C sendo a origem O), $\overrightarrow{OM} = \frac{1}{2}\,\overrightarrow{OA} + \frac{1}{2}\,\overrightarrow{OB}$. Como as coordenadas de um ponto são iguais as componentes do vetor que vai da origem até aquele ponto, segue-se que $\overrightarrow{OM} = \frac{1}{2}(x_1, y_1, z_1) + \frac{1}{2}(x_2, y_2, z_2)$ e

$$M = \left(\frac{x_1 + x_2}{2}, \frac{y_1 + y_2}{2}, \frac{z_1 + z_2}{2}\right).$$

Cópia Digital

Exercícios Numéricos (respostas na página 538)

3.1.1. Determine o ponto C tal que $\overrightarrow{AC} = 2\,\overrightarrow{AB}$ sendo $A = (0, -2)$ e $B = (1, 0)$.

3.1.2. Uma reta no plano tem equação $y = 2x + 1$. Determine um vetor paralelo a esta reta.

3.1.3. Determine uma equação para a reta no plano que é paralela ao vetor $V = (2, 3)$ e passa pelo ponto $P_0 = (1, 2)$.

3.1.4. Determine o vetor X, tal que $3X - 2V = 15(X - U)$.

3.1.5. Determine os vetores X e Y tais que $\begin{cases} 6X - 2Y = U \\ 3X + Y = U + V \end{cases}$

3.1.6. Determine as coordenadas da extremidade do segmento orientado que representa o vetor $V = (3, 0, -3)$, sabendo-se que sua origem está no ponto $P = (2, 3, -5)$.

3.1.7. Quais são as coordenadas do ponto P', simétrico do ponto $P = (1, 0, 3)$ em relação ao ponto $M = (1, 2, -1)$? (Sugestão: o ponto P' é tal que o vetor $\overrightarrow{MP'} = -\overrightarrow{MP}$)

3.1.8. Verifique se os pontos dados a seguir são **colineares**, isto é, pertencem a uma mesma reta:

(a) $A = (5, 1, -3)$, $B = (0, 3, 4)$ e $C = (0, 3, -5)$;

(b) $A = (-1, 1, 3)$, $B = (4, 2, -3)$ e $C = (14, 4, -15)$;

3.1.9. Dados os pontos $A = (1, -2, -3)$, $B = (-5, 2, -1)$ e $C = (4, 0, -1)$. Determine o ponto D tal que A, B, C e D sejam vértices consecutivos de um paralelogramo.

3.1.10. Verifique se o vetor U é combinação linear (soma de múltiplos escalares) de V e W:

(a) $V = (9, -12, -6)$, $W = (-1, 7, 1)$ e $U = (-4, -6, 2)$;

(b) $V = (5, 4, -3)$, $W = (2, 1, 1)$ e $U = (-3, -4, 1)$;

3.1.11. Verifique se é um paralelogramo o quadrilátero de vértices (não necessariamente consecutivos)

Cópia Digital

(a) $A = (4, -1, 1)$, $B = (9, -4, 2)$, $C = (4, 3, 4)$ e $D = (4, -21, -14)$

(b) $A = (4, -1, 1)$, $B = (9, -4, 2)$, $C = (4, 3, 4)$ e $D = (9, 0, 5)$

3.1.12. Quais dos seguintes vetores são paralelos $U = (6, -4, -2)$, $V = (-9, 6, 3)$, $W = (15, -10, 5)$.

3.1.13. Considere os pontos $A = (-3, 0, 4)$, $B = (-3, -1, 0)$ e $C = (-1, -4, 3)$.

(a) Determine os pontos médios, M e N, dos segmentos AC e BC, respectivamente.

(b) Verifique que

$$\overrightarrow{MN} = \frac{1}{2}\overrightarrow{AB}.$$

(c) Determine o ponto D de forma que A, B, D e C sejam vértices consecutivos de um paralelogramo.

Exercícios usando o MATLAB®

» `V=[v1,v2,v3]` cria um vetor `V`, usando as componentes numéricas `v1, v2, v3`. Por exemplo » `V=[1,2,3]` cria o vetor $V = (1, 2, 3)$;

» `V+W` é a soma de `V` e `W`; » `V-W` é a diferença `V` menos `W`; » `num*V` é o produto do vetor `V` pelo escalar `num`;

» `subs(expr,x,num)` substitui `x` por `num` na expressão `expr`;

» `solve(expr)` determina a solução da equação `expr=0`;

Comandos gráficos do pacote GAAL:

» `desvet(P,V)` desenha o vetor `V` com origem no ponto `P` e » `desvet(V)` desenha o vetor `V` com origem no ponto $O = (0, 0, 0)$.

» `po([P1;P2;...;Pn])` desenha os pontos `P1, P2, ..., Pn`.
» `lineseg(P1,P2,'cor')` desenha o segmento de reta `P1P2`. » `tex(P,'texto')` coloca o `texto` no ponto `P`.

» `axiss` reescala os eixos com a mesma escala. » `eixos` desenha os eixos coordenados.

Cópia Digital

» `box` desenha uma caixa em volta da figura.

» `rota` faz uma rotação em torno do eixo z.

» `zoom3(fator)` amplifica a região pelo `fator`.

3.1.14. Coloque em duas variáveis V e W dois vetores do plano ou do espaço a seu critério

(a) Use a função `ilsvw(V,W)` para visualizar a soma dos dois vetores.

(b) Coloque em uma variável `a` um número e use a função `ilav(a,V)` para visualizar a multiplicação do vetor `V` pelo escalar `a`.

Exercícios Teóricos

3.1.15.

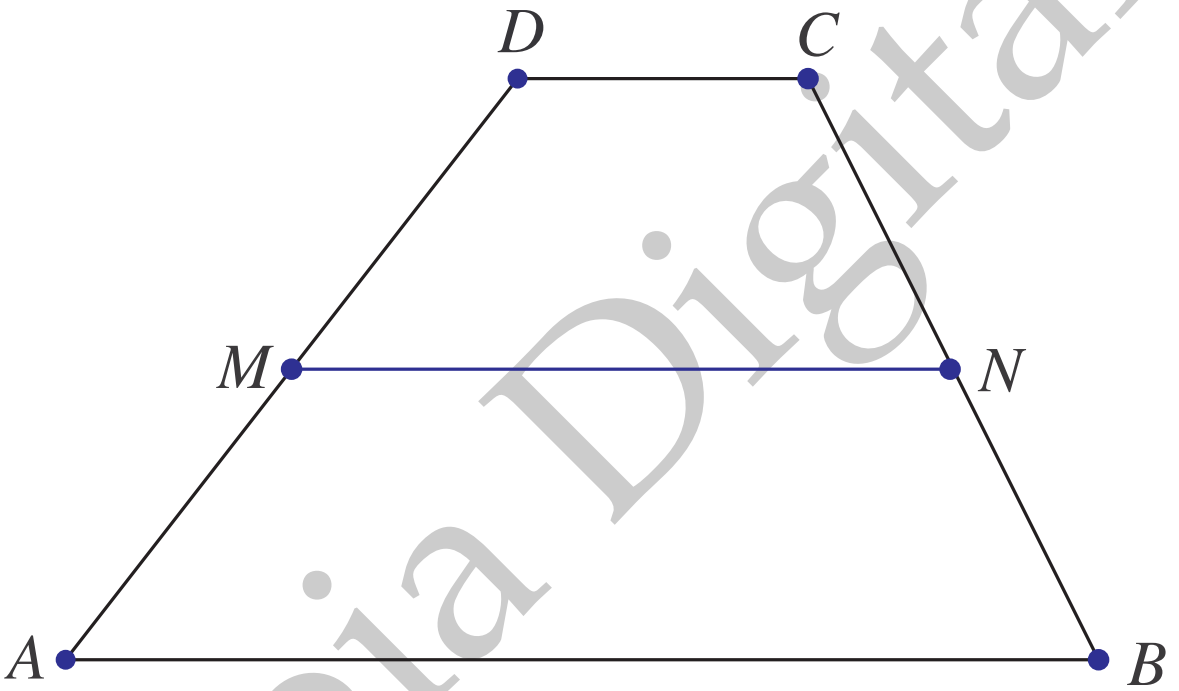

Demonstre que o segmento que une os pontos médios dos lados não paralelos de um trapézio é paralelo às bases, e sua medida é a média aritmética das medidas das bases. (Sugestão: mostre que

$$\overrightarrow{MN} = \frac{1}{2}(\overrightarrow{AB} + \overrightarrow{DC})$$

e depois conclua que $\overrightarrow{MN}$ é um múltiplo escalar de $\overrightarrow{AB}$. Revise o Exemplo 3.3 na página 149)

Cópia Digital

3.1.16.

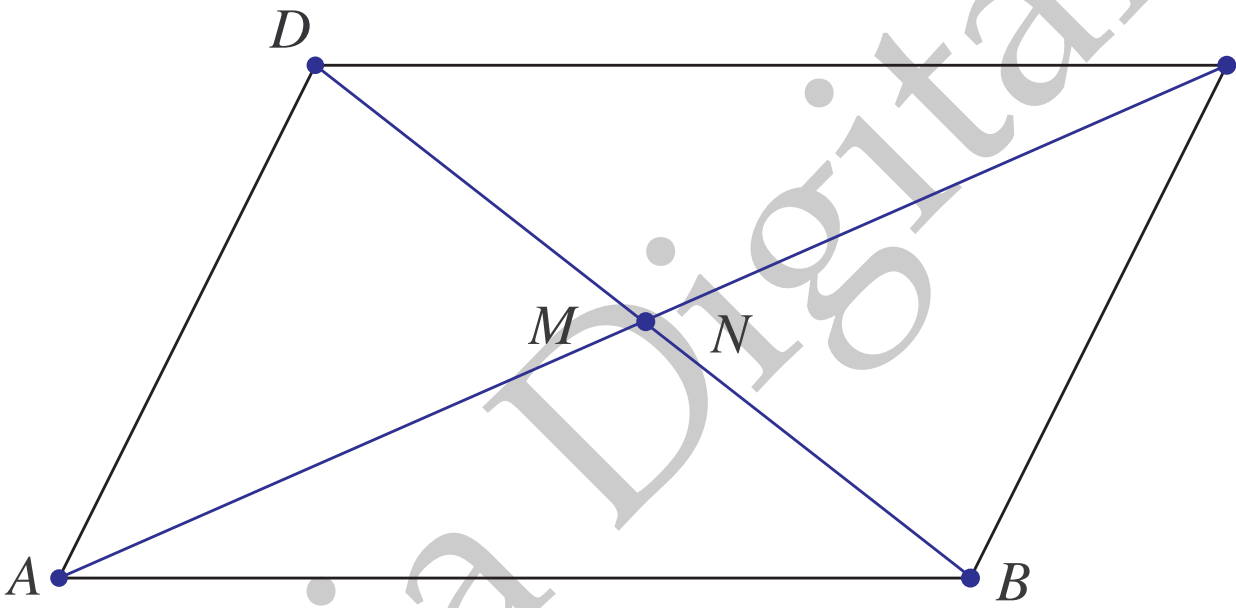

Demonstre que as diagonais de um paralelogramo se cortam ao meio. (Sugestão: Sejam M e N os pontos médios das duas diagonais do paralelogramo. Mostre que o vetor $\overrightarrow{MN} = \bar{0}$, então conclua que $M = N$.)

Cópia Digital

3.1.17.

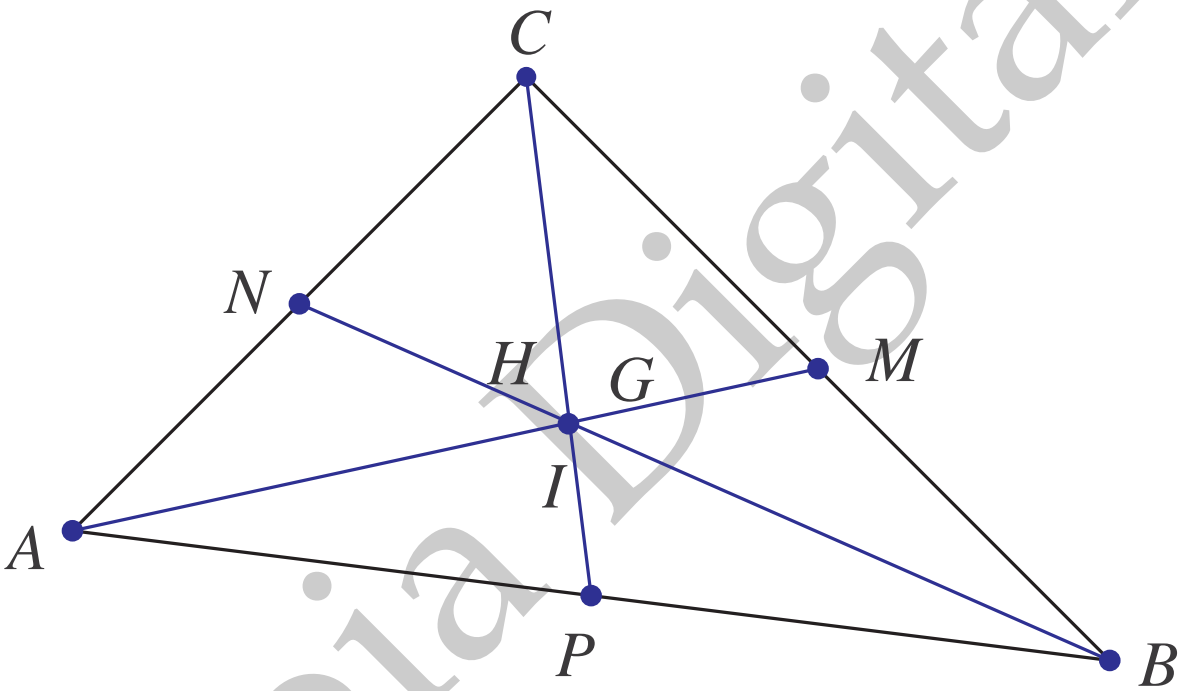

Considere o triângulo ABC e sejam M o ponto médio de BC, N o ponto médio de AC e P o ponto médio de AB. Mostre que as medianas (os segmentos AM, BN e CP) se cortam num mesmo ponto que divide as medianas na proporção $2/3$ e $1/3$. (Sugestão: Sejam G, H e I os pontos definidos por $\overrightarrow{AG} = \frac{2}{3}\,\overrightarrow{AM}$, $\overrightarrow{BH} = \frac{2}{3}\,\overrightarrow{BN}$ e $\overrightarrow{CI} = \frac{2}{3}\,\overrightarrow{CP}$. Mostre que $\overrightarrow{GH} = \bar{0}$, $\overrightarrow{GI} = \bar{0}$, conclua que $G = H = I$.)

Cópia Digital

3.1.18.

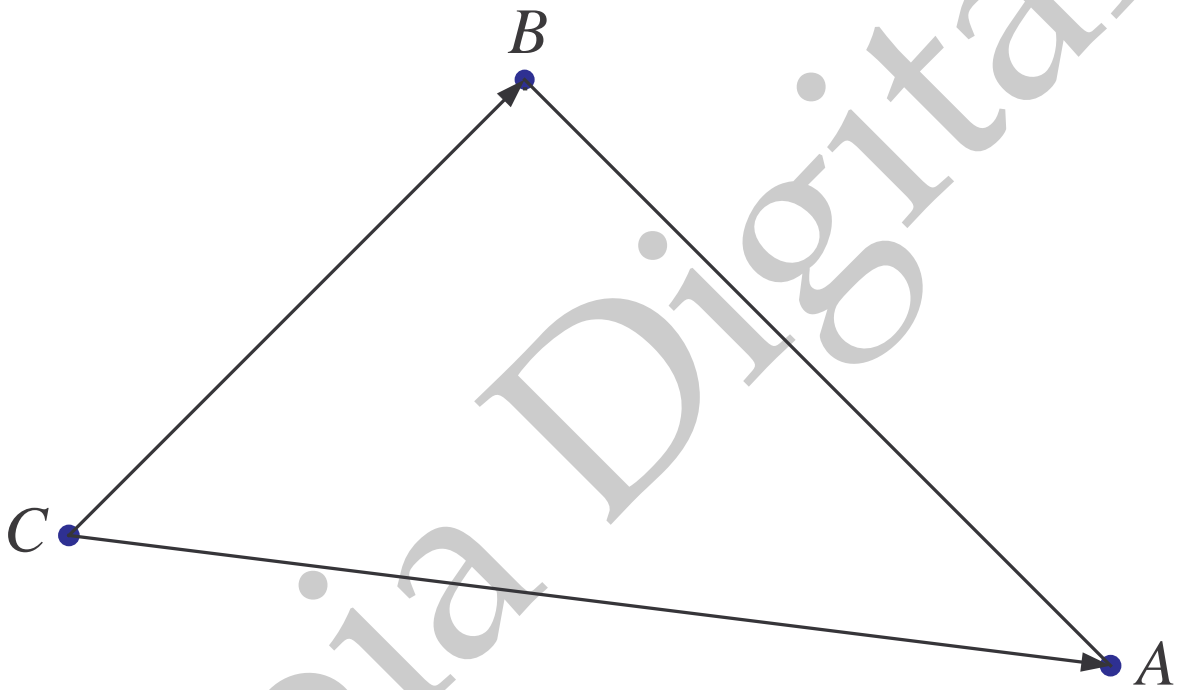

Sejam A, B e C pontos quaisquer com $A \neq B$. Prove que:

(a) Um ponto X pertence a reta determinada por A e B ($\overrightarrow{AX} = \lambda\ \overrightarrow{AB}$) se, e somente se,

$$\overrightarrow{CX} = \alpha\ \overrightarrow{CA} + \beta\ \overrightarrow{CB}, \quad \text{com} \quad \alpha + \beta = 1.$$

Cópia Digital

(b) Um ponto X pertence ao interior do segmento AB ($\overrightarrow{AX} = \lambda\ \overrightarrow{AB}$, com $0 < \lambda < 1$) se, e somente se,

$$\overrightarrow{CX} = \alpha\ \overrightarrow{CA} + \beta\ \overrightarrow{CB}, \quad \text{com} \quad \alpha > 0,\ \beta > 0 \quad \text{e} \quad \alpha + \beta = 1.$$

(c) Um ponto X é um ponto interior ao triângulo ABC ($\overrightarrow{A'X} = \lambda\ \overrightarrow{A'B'}$, com $0 < \lambda < 1$, em que A' é um ponto interior ao segmento AC e B' é interior ao segmento CB) se, e somente se,

$$\overrightarrow{CX} = \alpha\ \overrightarrow{CA} + \beta\ \overrightarrow{CB}, \quad \text{com} \quad \alpha > 0,\ \beta > 0 \quad \text{e} \quad \alpha + \beta < 1.$$

Cópia Digital

3.1.19. Mostre que se $\alpha V = \bar{0}$, então $\alpha = 0$ ou $V = \bar{0}$.

3.1.20. Se $\alpha U = \alpha V$, então $U = V$? E se $\alpha \neq 0$?

3.1.21. Se $\alpha V = \beta V$, então $\alpha = \beta$? E se $V \neq \bar{0}$?

Cópia Digital

3.2 Produto Escalar e Projeção Ortogonal

3.2.1 Norma e Produto Escalar

Já vimos que o **comprimento** de um vetor V é definido como sendo o comprimento de qualquer um dos segmentos orientados que o representam. O comprimento do vetor V também é chamado de **norma de** V e é denotado(a) por $||V||$. Segue do Teorema de Pitágoras que a norma de um vetor pode ser calculada usando as suas componentes, por

$$\boxed{||V|| = \sqrt{v_1^2 + v_2^2},}$$

no caso em que $V = (v_1, v_2)$ é um vetor no plano, e por

$$\boxed{||V|| = \sqrt{v_1^2 + v_2^2 + v_3^2},}$$

no caso em que $V = (v_1, v_2, v_3)$ é um vetor no espaço (verifique usando as Figuras 3.14 e 3.15).

Cópia Digital

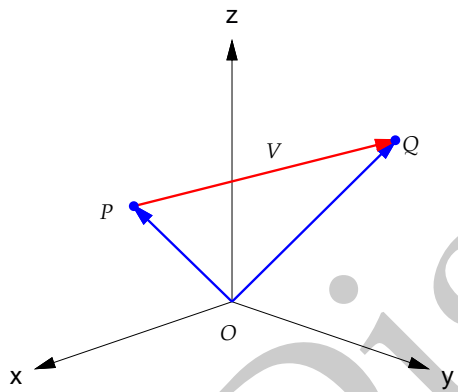

Figura 3.13. $V = \overrightarrow{PQ} = \overrightarrow{OQ} - \overrightarrow{OP}$

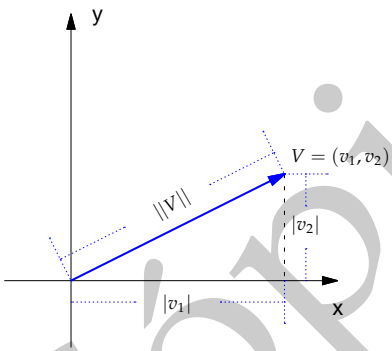

Figura 3.14. A norma de um vetor V no plano

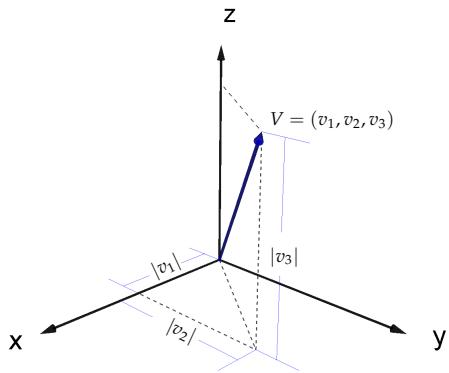

Figura 3.15. A norma de um vetor V no espaço

Cópia Digital

Um vetor de norma igual à 1 é chamado **vetor unitário**.

A **distância entre dois pontos** $P = (x_1, y_1, z_1)$ **e** $Q = (x_2, y_2, z_2)$ é igual à norma do vetor $\overrightarrow{PQ}$ (Figura 3.13 na página 163). Como

$$\overrightarrow{PQ} = \overrightarrow{OQ} - \overrightarrow{OP} = (x_2 - x_1, y_2 - y_1, z_2 - z_1),$$

então a distância de P a Q é dada por

$$\boxed{\text{dist}(P, Q) = \| \overrightarrow{PQ} \| = \sqrt{(x_2 - x_1)^2 + (y_2 - y_1)^2 + (z_2 - z_1)^2}.}$$

Analogamente, a **distância entre dois pontos** $P = (x_1, y_1)$ **e** $Q = (x_2, y_2)$ no plano é igual à norma do vetor $\overrightarrow{PQ}$, que é dada por

$$\boxed{\text{dist}(P, Q) = \| \overrightarrow{PQ} \| = \sqrt{(x_2 - x_1)^2 + (y_2 - y_1)^2}.}$$

Exemplo 3.6. A norma do vetor $V = (1, -2, 3)$ é

$$||V|| = \sqrt{1^2 + (-2)^2 + 3^2} = \sqrt{14}.$$

A distância entre os pontos $P = (2, -3, 1)$ e $Q = (-1, 4, 5)$ é

$$\text{dist}(P, Q) = \| \overrightarrow{PQ} \| = ||(-1-2, 4-(-3), 5-1)|| = ||(-3, 7, 4)|| = \sqrt{(-3)^2 + 7^2 + 4^2} = \sqrt{74}.$$

Cópia Digital

Se $V = (v_1, v_2, v_3)$ e α é um escalar, então da definição da multiplicação de vetor por escalar e da norma de um vetor segue-se que

$$||\alpha V|| = ||(\alpha v_1, \alpha v_2, \alpha v_3)|| = \sqrt{(\alpha v_1)^2 + (\alpha v_2)^2 + (\alpha v_3)^2} = \sqrt{\alpha^2(v_1^2 + v_2^2 + v_3^2)},$$

ou seja,

$$\boxed{||\alpha V|| = |\alpha|\,||V||.} \tag{3.5}$$

Dado um vetor V **não nulo**, o vetor

$$\boxed{U = \left(\frac{1}{||V||}\right) V.}$$

é um **vetor unitário na direção de** V, pois por (3.5), temos que

$$||U|| = \left|\frac{1}{||V||}\right| ||V|| = 1.$$

Exemplo 3.7. Um vetor unitário na direção do vetor $V = (1, -2, 3)$ é o vetor

$$U = \left(\frac{1}{||V||}\right) V = \left(\frac{1}{\sqrt{14}}\right)(1, -2, 3) = (\frac{1}{\sqrt{14}}, \frac{-2}{\sqrt{14}}, \frac{3}{\sqrt{14}}).$$

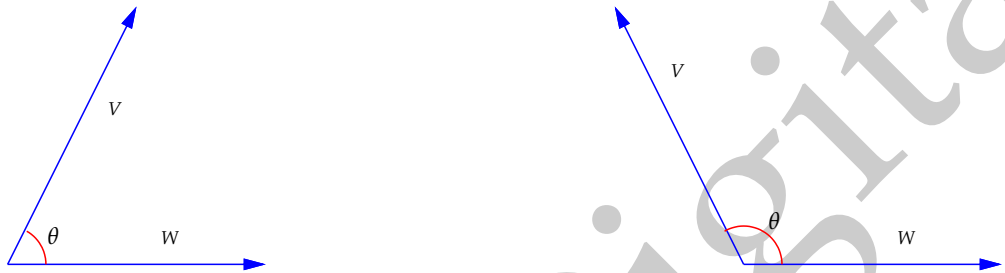

Figura 3.16. Ângulo entre dois vetores, agudo (à esquerda) e obtuso (à direita)

O ângulo entre dois vetores não nulos, V e W, é definido pelo ângulo θ determinado por V e W que satisfaz $0 \leq \theta \leq \pi$, quando eles estão representados com a mesma origem (Figura 3.16).

Quando o ângulo θ entre dois vetores V e W é reto ($\theta = 90^o$), ou um deles é o vetor nulo, dizemos que os vetores V e W são **ortogonais** ou **perpendiculares entre si**.

Cópia Digital

Vamos definir, agora, um produto entre dois vetores, cujo resultado é um escalar. Por isso ele é chamado **produto escalar**. Este produto tem aplicação, por exemplo, em Física: o trabalho realizado por uma força é o produto escalar do vetor força pelo vetor deslocamento, quando a força aplicada é constante.

O **produto escalar** ou **interno** de dois vetores V e W é definido por

$$V \cdot W = \begin{cases} 0, & \text{se } V \text{ ou } W \text{ é o vetor nulo,} \\ ||V||\,||W|| \cos\theta, & \text{caso contrário,} \end{cases}$$

em que θ é o ângulo entre eles.

Quando os vetores são dados em termos das suas componentes não sabemos diretamente o ângulo entre eles. Por isso, precisamos de uma forma de calcular o produto escalar que não necessite do ângulo entre os vetores.

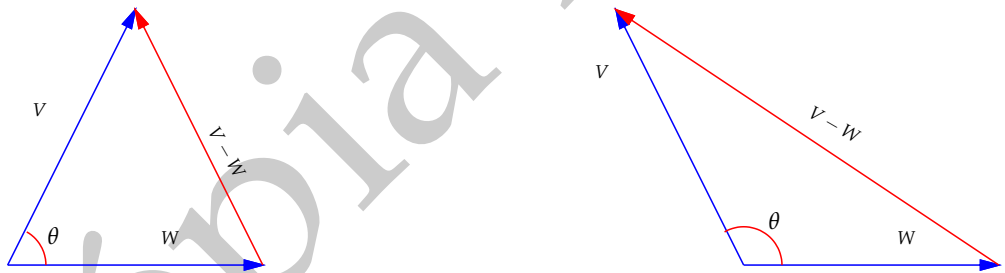

Figura 3.17. Triângulo formado por representantes de V, W e $V - W$. À esquerda o ângulo entre V e W é agudo e à direita é obtuso.

Se V e W são dois vetores não nulos e θ é o ângulo entre eles, então pela Lei dos Cossenos (ver Exercício 3.2.10 na página 176),

$$||V - W||^2 = ||V||^2 + ||W||^2 - 2||V||\,||W|| \cos\theta.$$

Assim,

$$V \cdot W = ||V||\,||W|| \cos\theta = \frac{1}{2}\left(||V||^2 + ||W||^2 - ||V - W||^2\right). \tag{3.6}$$

Já temos, então, uma fórmula para calcular o produto escalar que não depende diretamente do ângulo entre eles. Substituindo-se as coordenadas dos vetores em (3.6) obtemos uma expressão mais simples para o cálculo do produto interno.

Cópia Digital

Cópia Digital

Se $V = (v_1, v_2, v_3)$ e $W = (w_1, w_2, w_3)$ são vetores no espaço, então substituindo-se

$$||V||^2 = v_1^2 + v_2^2 + v_3^2, \quad ||W||^2 = w_1^2 + w_2^2 + w_3^2$$

e

$$||V - W||^2 = (v_1 - w_1)^2 + (v_2 - w_2)^2 + (v_3 - w_3)^2$$

em (3.6) os termos v_i^2 e w_i^2 são cancelados e obtemos

$$V \cdot W = v_1 w_1 + v_2 w_2 + v_3 w_3.$$

Teorema 3.2. *O produto escalar ou interno, $V \cdot W$, entre dois vetores é dado por*

$$V \cdot W = v_1 w_1 + v_2 w_2,$$

se $V = (v_1, v_2)$ e $W = (w_1, w_2)$ são vetores no plano e por

$$V \cdot W = v_1 w_1 + v_2 w_2 + v_3 w_3,$$

se $V = (v_1, v_2, v_3)$ e $W = (w_1, w_2, w_3)$ são vetores no espaço.

Exemplo 3.8. Sejam $V = (0, 1, 0)$ e $W = (2, 2, 3)$. O produto escalar de V por W é dado por

$$V \cdot W = v_1 w_1 + v_2 w_2 + v_3 w_3 = 0 \cdot 2 + 1 \cdot 2 + 0 \cdot 3 = 2\,.$$

Cópia Digital

Podemos usar o Teorema 3.2 para determinar o ângulo entre dois vetores não nulos, V e W. O cosseno do ângulo entre V e W é, então, dado por

$$\boxed{\cos\theta = \frac{V \cdot W}{||V||\,||W||}\,.}$$

Se V e W são vetores não nulos e θ é o ângulo entre eles, então

(a) θ é agudo ($0 \leq \theta < 90^{\text{o}}$) se, e somente se, $V \cdot W > 0$,

(b) θ é reto ($\theta = 90^{\text{o}}$) se, e somente se, $V \cdot W = 0$ e

(c) θ é obtuso ($90^{\text{o}} < \theta \leq 180^{\text{o}}$) se, e somente se, $V \cdot W < 0$.

Exemplo 3.9. Vamos determinar o ângulo entre uma diagonal de um cubo e uma de suas arestas. Sejam $V_1 = (1,0,0), V_2 = (0,1,0)$ e $V_3 = (0,0,1)$ (Figura 3.18). Uma diagonal do cubo é representada pelo vetor D dado por

$$D = V_1 + V_2 + V_3 = (1,1,1)\,.$$

Então o ângulo entre D e V_1 satisfaz

$$\cos\theta = \frac{D \cdot V_1}{||D||||V_1||} = \frac{1.1 + 0.1 + 0.1}{(\sqrt{1^2+1^2+1^2})(\sqrt{1^2+0^2+0^2})} = \frac{1}{\sqrt{3}}$$

ou seja,

$$\theta = \arccos(\frac{1}{\sqrt{3}}) \approx 54^{\text{o}}\,.$$

Cópia Digital

Teorema 3.3. *Sejam U, V e W vetores e α um escalar. São válidas as seguintes propriedades:*

(a) *(comutatividade)* $U \cdot V = V \cdot U$;

(b) *(distributividade)* $U \cdot (V + W) = U \cdot V + U \cdot W$;

(c) *(associatividade)* $\alpha(U \cdot V) = (\alpha U) \cdot V = U \cdot (\alpha V)$;

(d) $V \cdot V = ||V||^2 \geq 0$, *para todo* V *e* $V \cdot V = 0$ *se, e somente se,* $V = \bar{0}$.

Demonstração. Sejam $U = (u_1, u_2, u_3)$, $V = (v_1, v_2, v_3)$ e $W = (w_1, w_2, w_3)$.

(a) $U \cdot V = u_1v_1 + u_2v_2 + u_3v_3 = v_1u_1 + v_2u_2 + v_3u_3 = V \cdot U$;

(b) $U \cdot (V + W) = (u_1, u_2, u_3) \cdot (v_1 + w_1, v_2 + w_2, v_3 + w_3) =$
$= u_1(v_1 + w_1) + u_2(v_2 + w_2) + u_3(v_3 + w_3) =$
$= (u_1v_1 + u_1w_1) + (u_2v_2 + u_2w_2) + (u_3v_3 + u_3w_3) =$
$= (u_1v_1 + u_2v_2 + u_3v_3) + (u_1w_1 + u_2w_2 + u_3w_3) = U \cdot V + U \cdot W$;

(c) $\alpha(U \cdot V) = \alpha(u_1v_1 + u_2v_2 + u_3v_3) = (\alpha u_1)v_1 + (\alpha u_2)v_2 + (\alpha u_3)v_3 = (\alpha U) \cdot V$;

(d) $V \cdot V = ||V||^2$ é uma soma de quadrados, por isso é sempre maior ou igual à zero e é zero se, e somente se, todas as parcelas são iguais a zero. ■

Cópia Final

3.2.2 Projeção Ortogonal

Dados dois vetores V e W a **projeção ortogonal de** V **sobre** W denotada por

$$\text{proj}_W V$$

é o vetor que é paralelo a W tal que $V - \text{proj}_W V$ seja ortogonal a W (Figura 3.19).

Cópia Digital

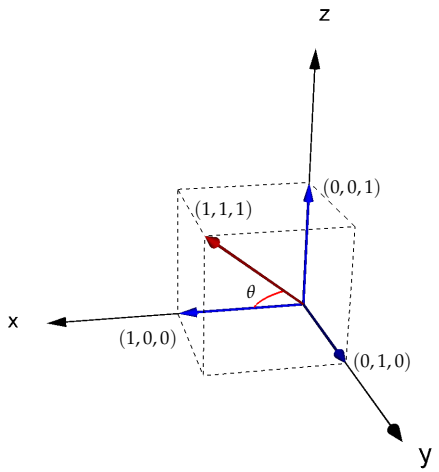

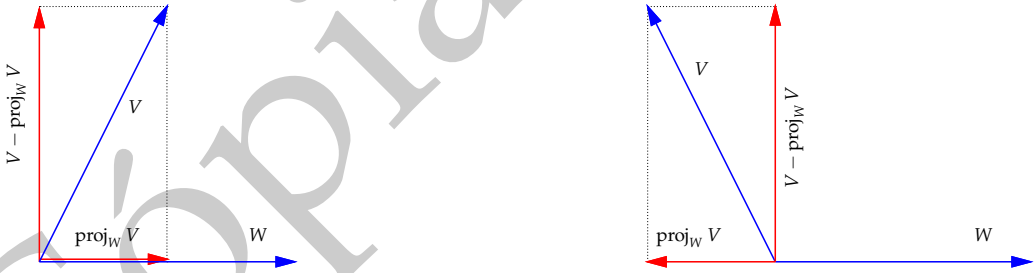

Figura 3.19. Projeção ortogonal do vetor V sobre o vetor W

Figura 3.18. Ângulo entre a diagonal de um cubo e uma de suas arestas

Cópia Digital

Proposição 3.4. *Seja W um vetor não nulo. Então, a projeção ortogonal de um vetor V em W é dada por*

$$\text{proj}_W V = \left(\frac{V \cdot W}{||W||^2}\right) W\,.$$

Demonstração. Sejam $V_1 = \text{proj}_W V$ e $V_2 = V - \text{proj}_W V$. Como V_1 é paralelo a W, então

$$V_1 = \alpha W. \tag{3.7}$$

Assim,

$$V_2 = V - \alpha W\,.$$

Multiplicando-se escalarmente V_2 por W e usando o Teorema 3.3 (d) obtemos

$$V_2 \cdot W = (V - \alpha W) \cdot W = V \cdot W - \alpha ||W||^2. \tag{3.8}$$

Mas, V_2 é ortogonal a W, então $V_2 \cdot W = 0$. Portanto, de (3.8) obtemos

$$\alpha = \frac{V \cdot W}{||W||^2}\,.$$

Substituindo este valor de α na equação (3.7) segue-se o resultado. ■

Cópia Digital

Exemplo 3.10. Sejam $V = (2, -1, 3)$ e $W = (4, -1, 2)$. Vamos encontrar dois vetores V_1 e V_2 tais que $V = V_1 + V_2$, V_1 é paralelo a W e V_2 é perpendicular a W (Figura 3.19). Temos que

$$V \cdot W = 2 \cdot 4 + (-1)(-1) + 3 \cdot 2 = 15$$

$$||W||^2 = 4^2 + (-1)^2 + 2^2 = 21\,.$$

$$V_1 = \text{proj}_W\, V = \left(\frac{V \cdot W)}{||W||^2}\right) W = \left(\frac{15}{21}\right)(4, -1, 2) = (\frac{20}{7}, -\frac{5}{7}, \frac{10}{7})$$

$$V_2 = V - V_1 = (2, -1, 3) - (\frac{20}{7}, -\frac{5}{7}, \frac{10}{7}) = (-\frac{6}{7}, -\frac{2}{7}, \frac{11}{7})\,.$$

Cópia Digital

Exercícios Numéricos (respostas na página 541)

3.2.1. Determine a equação da reta no plano que é perpendicular ao vetor $N = (2,3)$ e passa pelo ponto $P_0 = (-1,1)$.

3.2.2. Seja $O = (0,0,0)$. Qual o lugar geométrico dos pontos $P = (x,y,z)$ tais que $||\overrightarrow{OP}||^2 = 4$? Qual figura é representada pela equação $x^2 + y^2 = 4$?

3.2.3. Sejam $V = (1,2,-3)$ e $W = (2,1,-2)$. Determine vetores unitários paralelos aos vetores

(a) $V + W$. (b) $V - W$. (c) $2V - 3W$.

3.2.4. Determine o valor de x para o qual os vetores $V = (x,3,4)$ e $W = (3,1,2)$ são perpendiculares.

3.2.5. Demonstre que não existe x tal que os vetores $V = (x,2,4)$ e $W = (x,-2,3)$ são perpendiculares.

3.2.6. Ache o ângulo entre os seguintes pares de vetores:

(a) $(2,1,0)$ e $(0,1,-1)$; (b) $(1,1,1)$ e $(0,-2-2)$; (c) $(3,3,0)$ e $(2,1,-2)$.

3.2.7. Decomponha $W = (-1,-3,2)$ como a soma de dois vetores W_1 e W_2, com W_1 paralelo ao vetor $(0,1,3)$ e W_2 ortogonal a este último. (Sugestão: revise o Exemplo 3.10 na página 174)

3.2.8. Ache o vetor unitário da bissetriz do ângulo entre os vetores $V = (2,2,1)$ e $W = (6,2,-3)$. (Sugestão: observe que a soma de dois vetores está na direção da bissetriz se, e somente se, os dois tiverem o mesmo comprimento. Portanto, tome múltiplos escalares de V e W de forma que eles tenham o mesmo comprimento e tome o vetor unitário na direção da soma deles.)

Exercícios usando o MATLAB®

Comandos numéricos do pacote GAAL:

» `no(V)` calcula a norma do vetor `V`.

» `pe(V,W)` calcula o produto escalar do vetor `V` pelo vetor `W`.

Comandos gráficos do pacote GAAL:

Cópia Digital

» `desvet(P,V)` desenha o vetor `V` com origem no ponto `P` e » `desvet(V)` desenha o vetor `V` com origem no ponto $O = (0, 0, 0)$.

» `po([P1;P2;...;Pn])` desenha os pontos `P1, P2, ..., Pn`.

» `lineseg(P1,P2,'cor')` desenha o segmento de reta `P1P2`.

» `eixos` desenha os eixos coordenados.

» `box` desenha uma caixa em volta da figura.

» `axiss` reescala os eixos com a mesma escala.

» `rota` faz uma rotação em torno do eixo z.

» `zoom3(fator)` amplifica a região pelo `fator`.

» `tex(P,'texto')` coloca o `texto` no ponto `P`.

3.2.9. Coloque em duas variáveis V e W dois vetores bi-dimensionais ou tri-dimensionais a seu critério.

(a) Use a função `ilproj(W,V)` para visualizar a projeção de V em W.

Exercícios Teóricos

3.2.10. Sejam V e W dois vetores não nulos, θ o ângulo entre eles e $W_1 = \text{proj}_W V$.

(a) Usando somente o Teorema de Pitágoras mostre que

$$||V||^2 = ||W_1||^2 + ||V - W_1||^2 \quad \text{e} \quad ||V - W||^2 = ||V - W_1||^2 + ||W - W_1||^2.$$

(b) Mostre que $||W - W_1|| = \big|\, ||W|| - ||V|| \cos\theta \big|$.

(c) Usando somente os itens anteriores prove a Lei dos Cossenos:

$$||V - W||^2 = ||V||^2 + ||W||^2 - 2||V||\,||W|| \cos\theta.$$

3.2.11. Mostre que em um triângulo isósceles a mediana relativa à base é perpendicular à base.

Cópia Digital

3.2.12. Mostre que o ângulo inscrito em uma semicircunferência é reto.

Sugestão para os próximos 2 exercícios: Considere o paralelogramo $ABCD$. Seja $U = \overrightarrow{AB}$ e $V = \overrightarrow{AD}$. Observe que as diagonais do paralelogramo são $U + V$ e $U - V$.

3.2.13. Mostre que se as diagonais de um paralelogramo são perpendiculares, então ele é um losango.

3.2.14. Mostre que se as diagonais de um paralelogramo têm o mesmo comprimento, então ele é um retângulo.

3.2.15. Se $V \cdot W = V \cdot U$ e $V \neq \bar{0}$, então $W = U$?

3.2.16. Mostre que se V é ortogonal a W_1 e W_2, então V é ortogonal a $\alpha_1 W_1 + \alpha_2 W_2$.

3.2.17. Demonstre que as diagonais de um losango são perpendiculares. (Sugestão: mostre que $\overrightarrow{AC} \cdot \overrightarrow{BD} = 0$, usando o fato de que $\overrightarrow{AB} = \overrightarrow{DC}$ e $|| \overrightarrow{AB} || = || \overrightarrow{BC} ||$.)

3.2.18. Sejam V um vetor não nulo no espaço e α, β e γ os ângulos que V forma com os vetores $\vec{i} = (1,0,0), \vec{j} = (0,1,0)$ e $\vec{k} = (0,0,1)$, respectivamente. Demonstre que

$$\cos^2\alpha + \cos^2\beta + \cos^2\gamma = 1\,.$$

(Sugestão: $\cos\alpha = \frac{V\cdot\vec{i}}{||V||||\vec{i}||}$, $\cos\beta = \frac{V\cdot\vec{j}}{||V||||\vec{j}||}$ e $\cos\gamma = \frac{V\cdot\vec{k}}{||V||||\vec{k}||}$)

3.2.19. Demonstre que, se V e W são vetores quaisquer, então:

(a) $V \cdot W = \frac{1}{4}\left(||V+W||^2 - ||V-W||^2\right)$;

(b) $||V||^2 + ||W||^2 = \dfrac{1}{2}\left(||V+W||^2 + ||V-W||^2\right)$.

(Sugestão: desenvolva os segundos membros das igualdades acima observando que $||V+W||^2 = (V+W)\cdot(V+W)$ e $||V-W||^2 = (V-W)\cdot(V-W)$)

3.2.20. Demonstre que se V e W são vetores quaisquer, então:

Cópia Digital

(a) $|V \cdot W| \leq ||V||\,||W||$;

(b) $||V+W|| \leq ||V|| + ||W||$; (Sugestão: mostre que $||V+W||^2 = (V+W)\cdot(V+W) \leq (||V||+||W||)^2$, usando o item anterior)

(c) $\Big|\, ||V|| - ||W|| \,\Big| \leq ||V-W||$. (Sugestão: defina $U = V - W$ e aplique o item anterior a U e W)

3.2.21. Sejam U_1, U_2 e U_3 três vetores unitários mutuamente ortogonais. Se $A = [\ U_1\ U_2\ U_3\ ]$ é uma matriz 3×3 cujas colunas são os vetores U_1, U_2 e U_3, então A é invertível e $A^{-1} = A^t$. (Sugestão: mostre que $A^tA = I_3$.)

3.3 Produtos Vetorial e Misto

3.3.1 Produto Vetorial

Vamos, agora, definir um produto entre dois vetores, cujo resultado é um vetor. Por isso, ele é chamado **produto vetorial**. Este produto tem aplicação, por exemplo, em Física: a força exercida sobre uma partícula com carga unitária mergulhada num campo magnético uniforme é o produto vetorial do vetor velocidade da partícula pelo vetor campo magnético.

Cópia Digital

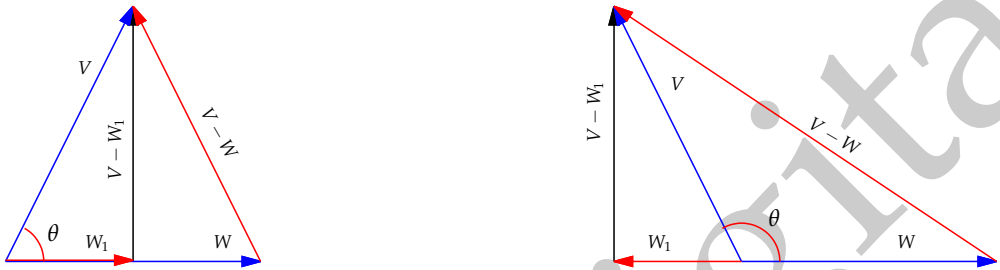

Figura 3.20. Triângulos formados por representantes de V, W e $V - W$, de V, W_1 e $V - W_1$ e $V - W_1$, $V - W$ e $W - W_1$, em que $W_1 = \text{proj}_W V$. À esquerda o ângulo entre V e W é agudo e à direita é obtuso.

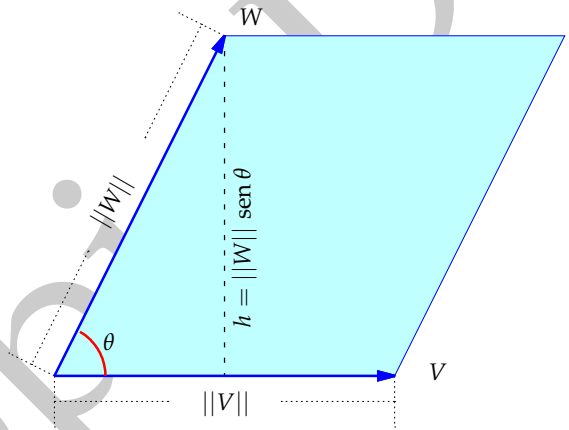

Figura 3.21. Área de um paralelogramo determinado por dois vetores

Cópia Digital

Sejam V e W dois vetores no espaço. Definimos o **produto vetorial**, $V \times W$, como sendo o vetor com as seguintes características:

(a) Tem comprimento dado numericamente por

$$||V \times W|| = ||V||\,||W|| \operatorname{sen} \theta,$$

ou seja, a *norma* de $V \times W$ é numericamente igual à área do paralelogramo determinado por V e W.

(b) Tem direção perpendicular a V e a W.

(c) Tem o sentido dado pela regra da mão direita (Figura 3.22): Se o ângulo entre V e W é θ, giramos o vetor V de um ângulo θ até que coincida com W e acompanhamos este movimento com os dedos da mão direita, então o polegar vai apontar no sentido de $V \times W$.

Cópia Digital

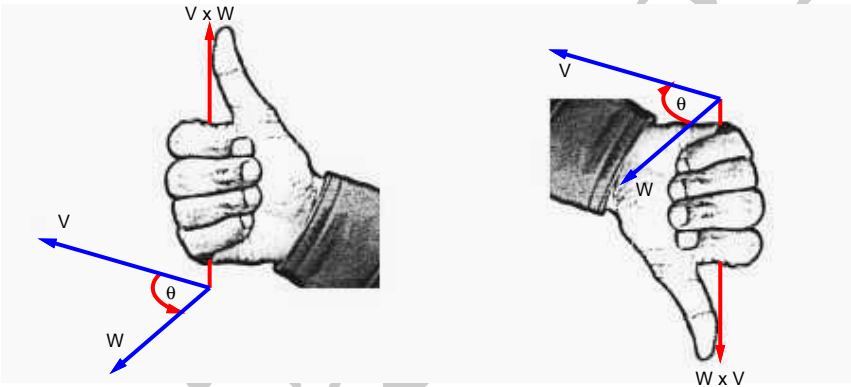

Figura 3.22. Regra da mão direita

Cópia Digital

Da forma como definimos o produto vetorial é difícil o seu cálculo, mas as propriedades que apresentaremos a seguir possibilitarão obter uma fórmula para o produto vetorial em termos das componentes dos vetores.

Teorema 3.5. *Sejam U, V e W vetores no espaço e α um escalar. São válidas as seguintes propriedades:*

(a) $V \times W = -(W \times V)$ *(anti-comutatividade).*

(b) $V \times W = \bar{0}$ *se, e somente se,* $V = \alpha W$ *ou* $W = \alpha V$.

(c) $(V \times W) \cdot V = (V \times W) \cdot W = 0$.

(d) $\alpha(V \times W) = (\alpha V) \times W = V \times (\alpha W)$.

(e) $V \times (W + U) = V \times W + V \times U$ *e* $(V + W) \times U = V \times U + W \times U$ *(Distributividade em relação a soma de vetores).*

Demonstração. (a) Pela definição do produto vetorial $V \times W$ e $W \times V$ têm o mesmo comprimento e a mesma direção. Além disso trocando-se V por W troca-se o sentido de $V \times W$ (Figura 3.22).

(b) $||V \times W|| = 0$ se, e somente se, um deles é o vetor nulo ou $\operatorname{sen}\theta = 0$, em que θ é o ângulo entre V e W, ou seja, V e W são paralelos. Assim, $V \times W = \bar{0}$ se, e somente se, $V = \alpha W$ ou $W = \alpha V$.

(c) Segue-se imediatamente da definição do produto vetorial.

Copyright

(d) Segue-se facilmente da definição do produto vetorial, por isso deixamos como exercício para o leitor.

(e) Este item será demonstrado no Apêndice III na página 203.

■

Cópia Digital

Os **vetores canônicos**

$$\boxed{\vec{i} = (1,0,0), \qquad \vec{j} = (0,1,0) \quad \text{e} \quad \vec{k} = (0,0,1)}$$

são vetores unitários (de norma igual à um) paralelos aos eixos coordenados. Todo vetor

$$V = (v_1, v_2, v_3)$$

pode ser escrito como uma soma de múltiplos escalares de $\vec{i}, \vec{j}$ e $\vec{k}$ (combinação linear), pois

$$\begin{aligned} V = (v_1, v_2, v_3) &= (v_1, 0, 0) + (0, v_2, 0) + (0, 0, v_3) = \\ &= v_1(1,0,0) + v_2(0,1,0) + v_3(0,0,1) = \\ &= v_1\,\vec{i} + v_2\,\vec{j} + v_3\,\vec{k}. \end{aligned} \tag{3.9}$$

Cópia Digital

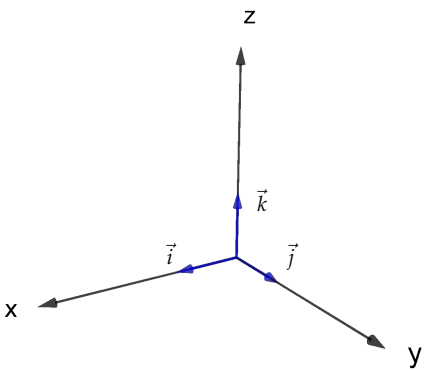

Figura 3.23. Vetores $\vec{i}$, $\vec{j}$ e $\vec{k}$

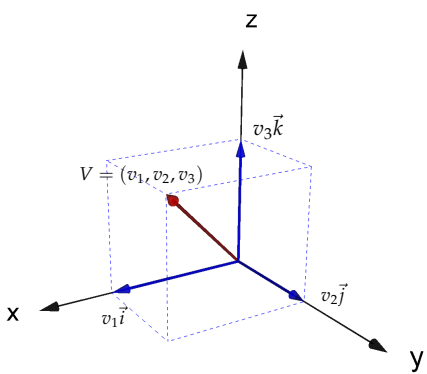

Figura 3.24. $V = v_1\vec{i} + v_2\vec{j} + v_3\vec{k}$

Cópia Digital

Da definição de produto vetorial podemos obter facilmente as seguintes relações:

$$\begin{array}{lll} \vec{i}\times\vec{i}=\bar{0}, & \vec{j}\times\vec{j}=\bar{0}, & \vec{k}\times\vec{k}=\bar{0}, \\ \vec{i}\times\vec{j}=\vec{k}, & \vec{j}\times\vec{k}=\vec{i}, & \vec{k}\times\vec{i}=\vec{j}, \\ \vec{j}\times\vec{i}=-\vec{k}, & \vec{k}\times\vec{j}=-\vec{i}, & \vec{i}\times\vec{k}=-\vec{j}. \end{array}$$

Agora, estamos prontos para obter uma fórmula que dê o produto vetorial de dois vetores em termos das suas componentes.

Teorema 3.6. *Sejam $V=(v_1,v_2,v_3)$ e $W=(w_1,w_2,w_3)$ vetores no espaço. Então o produto vetorial $V\times W$ é dado por*

$$V\times W=\left(\det\begin{bmatrix} v_2 & v_3 \\ w_2 & w_3 \end{bmatrix}, -\det\begin{bmatrix} v_1 & v_3 \\ w_1 & w_3 \end{bmatrix}, \det\begin{bmatrix} v_1 & v_2 \\ w_1 & w_2 \end{bmatrix}\right). \tag{3.10}$$

Demonstração. De (3.9) segue-se que podemos escrever

$$V=v_1\vec{i}+v_2\vec{j}+v_3\vec{k} \quad \text{e} \quad W=w_1\vec{i}+w_2\vec{j}+w_3\vec{k}.$$

Cópia Digital

Assim, pela distributividade do produto vetorial em relação a soma, temos que

$$\begin{aligned}
V \times W &= (v_1\vec{i} + v_2\vec{j} + v_3\vec{k}) \times (w_1\vec{i} + w_2\vec{j} + w_3\vec{k}) \\
&= v_1w_1(\vec{i}\times\vec{i}) + v_1w_2(\vec{i}\times\vec{j}) + v_1w_3(\vec{i}\times\vec{k}) + \\
&\quad + v_2w_1(\vec{j}\times\vec{i}) + v_2w_2(\vec{j}\times\vec{j}) + v_2w_3(\vec{j}\times\vec{k}) + \\
&\quad + v_3w_1(\vec{k}\times\vec{i}) + v_3w_2(\vec{k}\times\vec{j}) + v_3w_3(\vec{k}\times\vec{k}) \\
&= (v_2w_3 - v_3w_2)\vec{i} + (v_3w_1 - v_1w_3)\vec{j} + (v_1w_2 - v_2w_1)\vec{k} \\
&= \det\begin{bmatrix} v_2 & v_3 \\ w_2 & w_3 \end{bmatrix}\vec{i} - \det\begin{bmatrix} v_1 & v_3 \\ w_1 & w_3 \end{bmatrix}\vec{j} + \det\begin{bmatrix} v_1 & v_2 \\ w_1 & w_2 \end{bmatrix}\vec{k} \\
&= \left(\det\begin{bmatrix} v_2 & v_3 \\ w_2 & w_3 \end{bmatrix}, -\det\begin{bmatrix} v_1 & v_3 \\ w_1 & w_3 \end{bmatrix}, \det\begin{bmatrix} v_1 & v_2 \\ w_1 & w_2 \end{bmatrix}\right).
\end{aligned}$$

■

Para obter as componentes do produto vetorial $V \times W$ procedemos como se segue:

- Escreva a matriz:
$$\begin{bmatrix} V \\ W \end{bmatrix} = \begin{bmatrix} v_1 & v_2 & v_3 \\ w_1 & w_2 & w_3 \end{bmatrix};$$
- Para calcular a primeira componente de $V \times W$, elimine a primeira coluna da matriz acima e calcule o determinante da sub-matriz resultante. A segunda componente é obtida, eliminando-se a segunda coluna e calculando-se o determinante da sub-matriz resultante com o *sinal trocado*. A terceira é obtida como a primeira, mas eliminando-se a terceira coluna.

Cópia Digital

Exemplo 3.11. Sejam $V = \vec{i} + 2\vec{j} - 2\vec{k}$ e $W = 3\vec{i} + \vec{k}$. Vamos determinar o produto vetorial $V \times W$. Como

$$\begin{bmatrix} V \\ W \end{bmatrix} = \begin{bmatrix} 1 & 2 & -2 \\ 3 & 0 & 1 \end{bmatrix},$$

então

$$V \times W = \left(\det \begin{bmatrix} 2 & -2 \\ 0 & 1 \end{bmatrix}, -\det \begin{bmatrix} 1 & -2 \\ 3 & 1 \end{bmatrix}, \det \begin{bmatrix} 1 & 2 \\ 3 & 0 \end{bmatrix} \right) = (2, -7, -6).$$

Usando os vetores $\vec{i}, \vec{j}$ e $\vec{k}$ o produto vetorial $V \times W$, pode ser escrito em termos do "determinante"

$$V \times W = \det \begin{bmatrix} \vec{i} & \vec{j} & \vec{k} \\ v_1 & v_2 & v_3 \\ w_1 & w_2 & w_3 \end{bmatrix} = \det \begin{bmatrix} v_2 & v_3 \\ w_2 & w_3 \end{bmatrix} \vec{i} - \det \begin{bmatrix} v_1 & v_3 \\ w_1 & w_3 \end{bmatrix} \vec{j} + \det \begin{bmatrix} v_1 & v_2 \\ w_1 & w_2 \end{bmatrix} \vec{k}.$$

Cópia Digital

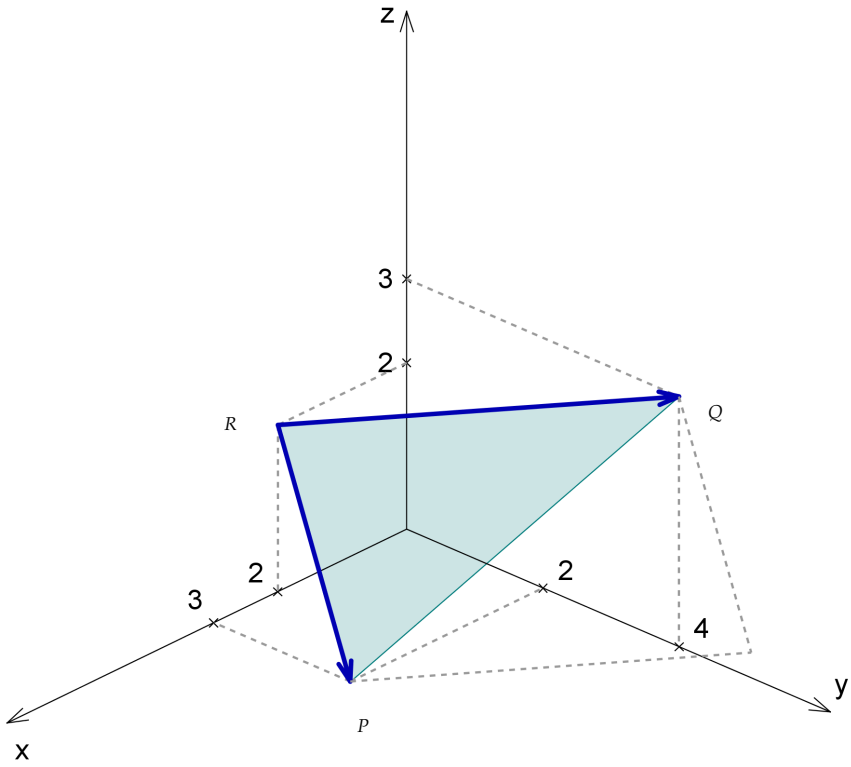

Figura 3.25. Área do triângulo PQR

Exemplo 3.12. Vamos calcular a área do triângulo PQR em que (Figura 3.25)

$$P = (3,2,0), \quad Q = (0,4,3) \quad \text{e} \quad R = (1,0,2).$$

Sejam

$$V = \overrightarrow{RP} = (3-1, 2-0, 0-2) = (2,2,-2)$$

$$W = \overrightarrow{RQ} = (0-1, 4-0, 3-2) = (-1,4,1).$$

Então,

$$V \times W = (10,0,10) = 10(1,0,1).$$

A área do triângulo PQR é a metade da área do paralelogramo com lados determinados por V e W. Assim,

$$\text{Área} = \frac{1}{2}||V \times W|| = 5\sqrt{2}.$$

3.3.2 Produto Misto

O produto $(V \times W) \cdot U$ é chamado **produto misto** de U, V e W. O resultado abaixo mostra como calcular o produto misto usando as componentes dos vetores.

Cópia Digital

Teorema 3.7. *Sejam $U = u_1\vec{i} + u_2\vec{j} + u_3\vec{k}$, $V = v_1\vec{i} + v_2\vec{j} + v_3\vec{k}$ e $W = w_1\vec{i} + w_2\vec{j} + w_3\vec{k}$. Então,*

$$(V \times W) \cdot U = \det \begin{bmatrix} v_1 & v_2 & v_3 \\ w_1 & w_2 & w_3 \\ u_1 & u_2 & u_3 \end{bmatrix}.$$

Demonstração. Segue do Teorema 3.2 na página 168, do Teorema 3.6 na página 186 e da definição de determinante de uma matriz que

$$\begin{aligned}
(V \times W) \cdot U &= (u_1, u_2, u_3) \cdot \left(\det \begin{bmatrix} v_2 & v_3 \\ w_2 & w_3 \end{bmatrix}, -\det \begin{bmatrix} v_1 & v_3 \\ w_1 & w_3 \end{bmatrix}, \det \begin{bmatrix} v_1 & v_2 \\ w_1 & w_2 \end{bmatrix} \right) \\
&= u_1 \det \begin{bmatrix} v_2 & v_3 \\ w_2 & w_3 \end{bmatrix} - u_2 \det \begin{bmatrix} v_1 & v_3 \\ w_1 & w_3 \end{bmatrix} + u_3 \det \begin{bmatrix} v_1 & v_2 \\ w_1 & w_2 \end{bmatrix} \\
&= \det \begin{bmatrix} v_1 & v_2 & v_3 \\ w_1 & w_2 & w_3 \\ u_1 & u_2 & u_3 \end{bmatrix}. \qquad \blacksquare
\end{aligned}$$

Exemplo 3.13. O produto misto dos vetores $U = 2\vec{i} - \vec{j} + 3\vec{k}$, $V = -\vec{i} + 4\vec{j} + \vec{k}$ e $W = 5\vec{i} + \vec{j} - 2\vec{k}$ é

$$(V \times W) \cdot U = \det \begin{bmatrix} v_1 & v_2 & v_3 \\ w_1 & w_2 & w_3 \\ u_1 & u_2 & u_3 \end{bmatrix} = \det \begin{bmatrix} -1 & 4 & 1 \\ 5 & 1 & -2 \\ 2 & -1 & 3 \end{bmatrix} = -84.$$

Cópia Digital

Teorema 3.8. *Dados três vetores no espaço, U, V e W,*

$$|(V \times W) \cdot U|$$

é numericamente igual ao volume do paralelepípedo determinado por U, V e W.

Demonstração. O volume do paralelepípedo determinado por U, V e W é igual ao produto da área da base pela altura, ou seja, pela definição do produto vetorial, o volume é dado por

$$\text{Volume} = ||V \times W||\, h\,.$$

Mas, como vemos na Figura 3.26 a altura é $h = ||U|||\cos\theta|$, o que implica que

$$\text{Volume} = ||V \times W||\, ||U|||\cos\theta| = |(V \times W) \cdot U|\,.$$

■

Exemplo 3.14. Sejam $V = 4\vec{i}$, $W = 2\vec{i} + 5\vec{j}$ e $U = 3\vec{i} + 3\vec{j} + 4\vec{k}$. O volume do paralelepípedo com um vértice na origem e arestas determinadas por U, V e W é dado por

$$\text{volume} = |(V \times W) \cdot U| = |\det \begin{bmatrix} 4 & 0 & 0 \\ 2 & 5 & 0 \\ 3 & 3 & 4 \end{bmatrix}| = |80| = 80\,.$$

Cópia Digital

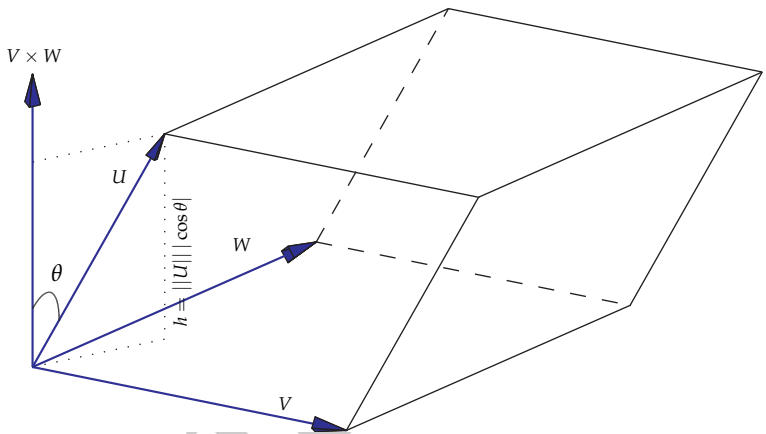

Figura 3.26. Volume do paralelepípedo determinado por V, W e U

Cópia digital

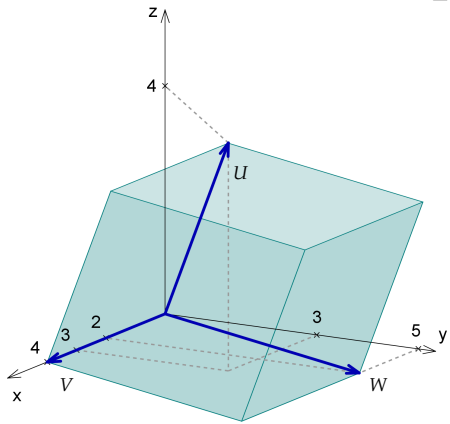

Figura 3.27. Paralelepípedo determinado por U, V e W do Exemplo 3.14

Cópia digital

Segue imediatamente do Teorema 3.7 e do Teorema 3.8 um critério para saber se três vetores são paralelos a um mesmo plano.

Corolário 3.9. *Sejam* $U = u_1\vec{i} + u_2\vec{j} + u_3\vec{k}$, $V = v_1\vec{i} + v_2\vec{j} + v_3\vec{k}$ *e* $W = w_1\vec{i} + w_2\vec{j} + w_3\vec{k}$. *Estes vetores são* ***coplanares*** *(isto é, são paralelos a um mesmo plano) se, e somente se,*

$$(V \times W) \cdot U = \det \begin{bmatrix} v_1 & v_2 & v_3 \\ w_1 & w_2 & w_3 \\ u_1 & u_2 & u_3 \end{bmatrix} = 0\,.$$

Exemplo 3.15. Vamos verificar que os pontos $P = (0,1,1)$, $Q = (1,0,2)$, $R = (1,-2,0)$ e $S = (-2,2,-2)$ são **coplanares**, isto é, pertencem a um mesmo plano. Com estes pontos podemos construir os vetores

$$\overrightarrow{PQ} = (1-0, 0-1, 2-1) = (1,-1,1),$$

$$\overrightarrow{PR} = (1-0, -2-1, 0-1) = (1,-3,-1) \quad \text{e}$$

$$\overrightarrow{PS} = (-2-0, 2-1, -2-1) = (-2,1,-3)$$

Os pontos P, Q, R e S pertencem a um mesmo plano se, e somente se, os vetores $\overrightarrow{PQ}$, $\overrightarrow{PR}$ e $\overrightarrow{PS}$ são coplanares. E isto acontece se, e somente se, o produto misto deles

Cópia Digital

é igual zero.

$$(\overrightarrow{PR} \times \overrightarrow{PS}) \cdot \overrightarrow{PQ} = \det \begin{bmatrix} 1 & -3 & -1 \\ -2 & 1 & -3 \\ 1 & -1 & 1 \end{bmatrix} = 0.$$

Assim, P, Q, R e S são coplanares.

O resultado a seguir será usado no próximo capítulo para deduzir as equações paramétricas do plano.

Corolário 3.10. *Sejam U, V e W vetores coplanares não nulos no espaço.*

(a) Então a equação vetorial

$$xU + yV + zW = \bar{0}$$

tem solução não trivial, em que x, y e z são escalares.

(b) Então um dos vetores U, V ou W é combinação linear (soma de múltiplos escalares) dos outros dois.

(c) Se V e W são não paralelos, então U é combinação linear de V e W.

Demonstração. (a) Seja A a matriz cujas colunas são U, V e W escritos como vetores colunas. A equação $xU + yV + zW = \bar{0}$ é equivalente ao sistema $AX = \bar{0}$. Se U, V e W são coplanares, então

$$\det(A) = \det(A^t) = (U \times V) \cdot W = 0.$$

Cópia Digital

Logo a equação $xU + yV + zW = \bar{0}$ tem solução não trivial.

(b) Pelo item anterior a equação $xU + yV + zW = \bar{0}$ possui solução não trivial. Mas, se isto acontece, então um dos escalares x ou y ou z pode ser diferente de zero. Se $x \neq 0$, então $U = (-y/x)V + (-z/x)W$, ou seja, o vetor U é combinação linear de V e W. De forma semelhante, se $y \neq 0$, então V é combinação linear de U e W e se $z \neq 0$, então W é combinação linear de U e V.

(c) Como U, V e W são coplanares, então a equação $xU + yV + zW = \bar{0}$ possui solução não trivial com $x \neq 0$. Pois, caso contrário $yV + zW = \bar{0}$ com y ou z não simultaneamente nulos o que implicaria que V e W seriam paralelos (por que?). Logo $U = (-y/x)V + (-z/x)W$.

■

Exemplo 3.16. Considere os vetores

$$U = \overrightarrow{PQ} = (1, -1, 1),$$

$$V = \overrightarrow{PR} = (1, -3, -1) \quad \text{e}$$

$$W = \overrightarrow{PS} = (-2, 1, -3)$$

do Exemplo 3.15 na página 195. A equação

$$xU + yV + zW = \bar{0}$$

é equivalente ao sistema

$$\left\{\begin{array}{rcrcrcl} x & + & y & - & 2z & = & 0 \\ -x & - & 3y & + & z & = & 0 \\ x & - & y & - & 3z & = & 0 \end{array}\right.$$

Cópia Digital

Escalonando a matriz do sistema obtemos

$$\begin{bmatrix} 1 & 1 & -2 \\ -1 & -3 & 1 \\ 1 & -1 & -3 \end{bmatrix} \sim \begin{bmatrix} 1 & 1 & -2 \\ 0 & -2 & -1 \\ 0 & -2 & -1 \end{bmatrix} \sim \begin{bmatrix} 1 & 1 & -2 \\ 0 & -2 & -1 \\ 0 & 0 & 0 \end{bmatrix}$$

A última matriz corresponde ao sistema

$$\begin{cases} x + y - 2z = 0 \\ \quad - 2y - z = 0 \end{cases}$$

Assim,

$$\frac{5\alpha}{2}U - \frac{\alpha}{2}V + \alpha W = \bar{0}.$$

Logo

$$W = -\frac{5}{2}U + \frac{1}{2}V.$$

Verifique que realmente vale esta relação entre os vetores U, V e W.

Cópia Digital

Exercícios Numéricos (respostas na página 542)

3.3.1. Verifique se os seguintes pontos pertencem a um mesmo plano:

(a) $A = (2,2,1), B = (3,1,2), C = (2,3,0)$ e $D = (2,3,2)$;

(b) $A = (2,0,2), B = (3,2,0), C = (0,2,1)$ e $D = (10,-2,1)$;

3.3.2. Calcule o volume do paralelepípedo que tem um dos vértices no ponto $A = (2,1,6)$ e os três vértices adjacentes nos pontos $B = (4,1,3), C = (1,3,2)$ e $D = (1,2,1)$.

3.3.3. Calcule a área do paralelogramo em que três vértices consecutivos são $A = (1,0,1), B = (2,1,3)$ e $C = (3,2,4)$.

3.3.4. Calcule a área do triângulo com vértices $A = (1,2,1), B = (3,0,4)$ e $C = (5,1,3)$.

3.3.5. Ache X tal que $X \times (\vec{i}+\vec{k}) = 2(\vec{i}+\vec{j}-\vec{k})$ e $||X|| = \sqrt{6}$.

3.3.6. Sabe-se que o vetor X é ortogonal a $\vec{i}+\vec{j}$ e a $-\vec{i}+\vec{k}$, tem norma $\sqrt{3}$ e sendo θ o ângulo entre X e $\vec{j}$, tem-se $\cos\theta > 0$. Ache X.

3.3.7. Mostre que $A = (3,0,2)$, $B = (4,3,0)$ e $C = (8,1,-1)$ são vértices de um triângulo retângulo. Em qual dos vértices está o ângulo reto?

3.3.8. Considere dois vetores V e W tais que $||V|| = 5$, $||W|| = 2$ e o ângulo entre V e W é $60°$. Determine, como combinação linear de V e W ($xV + yW$):

(a) Um vetor X tal que $X \cdot V = 20$ e $X \cdot W = 5$

(b) Um vetor X tal que $X \times V = \bar{0}$ e $X \cdot W = 12$.

Exercícios usando o MATLAB®

» `V=[v1,v2,v3]` cria um vetor `V`, usando as componentes numéricas `v1`, `v2`, `v3`. Por exemplo » `V=[1,2,3]` cria o vetor $V = (1,2,3)$;

Cópia Digital

» `subs(expr,x,num)` substitui `x` por `num` na expressão `expr`;

» `solve(expr)` determina a solução da equação `expr=0`;

Comandos numéricos do pacote GAAL:

» `V=randi(1,3)` cria um vetor aleatório com componentes inteiras;

» `pv(V,W)` calcula o produto vetorial do vetor `V` pelo vetor `W`.

Comandos gráficos do pacote GAAL:

» `desvet(P,V)` desenha o vetor `V` com origem no ponto `P` e » `desvet(V)` desenha o vetor `V` com origem no ponto $O = (0, 0, 0)$.

» `po([P1;P2;...;Pn])` desenha os pontos `P1, P2, ..., Pn`.

» `lineseg(P1,P2,'cor')` desenha o segmento de reta `P1P2`.

» `eixos` desenha os eixos coordenados.

» `box` desenha uma caixa em volta da figura.

» `axiss` reescala os eixos com a mesma escala.

» `rota` faz uma rotação em torno do eixo z.

» `zoom3(fator)` amplifica a região pelo `fator`.

» `tex(P,'texto')` coloca o `texto` no ponto `P`.

3.3.9. Coloque em duas variáveis V e W dois vetores bi-dimensionais ou tri-dimensionais a seu critério.

(a) Use a função `ilvijk(V)` para visualizar o vetor `V` como uma soma de múltiplos escalares (combinação linear) dos vetores $\vec{i}$, $\vec{j}$ e $\vec{k}$.

(b) Use a função `ilpv(V,W)` para visualizar o produto vetorial $V \times W$.

Cópia Digital

Exercícios Teóricos

3.3.10. O produto vetorial é associativo? Justifique a sua resposta. (Sugestão: experimente com os vetores $\vec{i}, \vec{j}, \vec{k}$)

3.3.11. Se $V \times W = V \times U$ e $V \neq \bar{0}$, então $W = U$?

3.3.12. Demonstre que se V e W são vetores quaisquer no espaço, então

$$||V \times W|| \leq ||V||\,||W||.$$

3.3.13. Se U, V e W são vetores no espaço, prove que $|U \cdot (V \times W)| \leq ||U||\,||V||\,||W||$. (Sugestão: use o Teorema 3.2 na página 168 e o exercício anterior)

3.3.14. Mostre que $U \cdot (V \times W) = V \cdot (W \times U) = W \cdot (U \times V)$. (Sugestão: use as propriedades do determinante)

3.3.15. Mostre que

(a) $(\alpha U_1 + \beta U_2) \cdot (V \times W) = \alpha U_1 \cdot (V \times W) + \beta U_2 \cdot (V \times W)$;
(b) $U \cdot [(\alpha V_1 + \beta V_2) \times W] = \alpha U \cdot (V_1 \times W) + \beta U \cdot (V_2 \times W)$;
(c) $U \cdot [V \times (\alpha W_1 + \beta W_2)] = \alpha U \cdot (V \times W_1) + \beta U \cdot (V \times W2)$.
(d) $U \cdot (V \times W) = U \cdot [(V + \alpha U + \beta W) \times W]$.

(Sugestão: use as propriedades dos produtos escalar e vetorial)

3.3.16. Prove a identidade de Lagrange

$$||V \times W||^2 = ||V||^2||W||^2 - (V \cdot W)^2.$$

3.3.17. Mostre que a área do triângulo com vértices (x_i, y_i), para $i = 1, 2, 3$ é igual à $|\det(A)|/2$, em que

$$A = \begin{bmatrix} x_1 & y_1 & 1 \\ x_2 & y_2 & 1 \\ x_3 & y_3 & 1 \end{bmatrix}.$$

Cópia Digital

(Sugestão: Marque os pontos $P_1 = (x_1, y_1, 1)$, $P_2 = (x_2, y_2, 1)$, $P_3 = (x_3, y_3, 1)$ e $P_1' = (x_1, y_1, 0)$. O volume do paralelepípedo determinado por P_1, P_2, P_3 e P_1' é dado por $|\ \overrightarrow{P_1P_1'} \cdot \overrightarrow{P_1P_2} \times \overrightarrow{P_1P_3}\ |$. Mas, a altura deste paralelepípedo é igual à 1. Assim, o seu volume é igual à área da base que é o paralelogramo determinado por P_1, P_2 e P_3. Observe que $\overrightarrow{OP_1'}$, $\overrightarrow{P_1P_2}$ e $\overrightarrow{P_1P_3}$ são paralelos ao plano xy.)

3.3.18. Sejam U_1, U_2 e U_3 três vetores unitários mutuamente ortogonais. Se $A = [\ U_1\ U_2\ U_3\ ]$ é uma matriz 3×3 cujas colunas são os vetores U_1, U_2 e U_3, então A é invertível e $A^{-1} = A^t$. (Sugestão: mostre que $A^tA = I_3$.)

3.3.19. Sejam $U = (u_1, u_2, u_3)$, $V = (v_1, v_2, v_3)$ e $W = (w_1, w_2, w_3)$. Prove a fórmula seguinte para o **produto vetorial duplo**

$$U \times (V \times W) = (U \cdot W)V - (U \cdot V)W,$$

seguindo os seguintes passos:

(a) Prove que

$$\begin{aligned} U \times (\vec{i} \times \vec{j}) &= (U \cdot \vec{j})\vec{i} - (U \cdot \vec{i})\vec{j} \\ U \times (\vec{j} \times \vec{k}) &= (U \cdot \vec{k})\vec{j} - (U \cdot \vec{j})\vec{k} \\ U \times (\vec{k} \times \vec{i}) &= (U \cdot \vec{i})\vec{k} - (U \cdot \vec{k})\vec{i} \end{aligned}$$

(b) Prove usando o item anterior e as propriedades do produto vetorial que

$$\begin{aligned} U \times (V \times \vec{i}) &= (U \cdot \vec{i})V - (U \cdot V)\vec{i} \\ U \times (V \times \vec{j}) &= (U \cdot \vec{j})V - (U \cdot V)\vec{j} \\ U \times (V \times \vec{k}) &= (U \cdot \vec{k})V - (U \cdot V)\vec{k} \end{aligned}$$

(c) Prove agora o caso geral usando o item anterior e as propriedades do produto vetorial.

3.3.20. (a) Prove que

$$[A \times (B \times C)] + [B \times (C \times A)] + [C \times (A \times B)] = 0$$

(Sugestão: use o exercício anterior).

Cópia Digital

(b) Mostre que se $(A \times C) \times B = \bar{0}$, então

$$A \times (B \times C) = (A \times B) \times C,$$

ou seja, o produto vetorial é, neste caso, associativo.

Apêndice III: Demonstração do item (e) do Teorema 3.5 na página 182

Vamos dividir a demonstração da distributividade do produto vetorial em relação a soma

$$V \times (W + U) = V \times W + V \times U \quad \text{e} \quad (V + W) \times U = V \times U + W \times U$$

da seguinte forma:

(a) $(V \times W) \cdot U > 0$ se, e somente se, V, W e U satisfazem a regra da mão direita, isto é, se o ângulo entre V e W é θ, giramos o vetor V de um ângulo θ até que coincida com W e acompanhamos este movimento com os dedos da mão direita, então o polegar vai apontar no sentido de U.

(b) $(V \times W) \cdot U = V \cdot (W \times U)$, ou seja, pode-se trocar os sinais $\times$ e $\cdot$ em

$$(V \times W) \cdot U.$$

(c) $V \times (W + U) = V \times W + V \times U$ e $(V + W) \times U = V \times U + W \times U$.

Provemos, agora, os três itens acima.

(a) Como vemos na Figura 3.26 na página 193 V, W e U satisfazem a regra da mão direita se, e somente se, $0 < \theta < \pi/2$, ou seja, $\cos\theta > 0$, em que θ é o ângulo entre $V \times W$ e U. Como, $(V \times W) \cdot U = ||V \times W||||U|| \cos\theta$, então V, W e U satisfazem a regra da mão direita se, e somente se, $(V \times W) \cdot U > 0$.

Cópia Digital

(b) Como o produto escalar é comutativo, pelo Teorema 3.8 na página 192,

$$|(V \times W) \cdot U| = |V \cdot (W \times U)|.$$

Agora, pelo item (a), temos que

$$(V \times W) \cdot U \quad \text{e} \quad V \cdot (W \times U)$$

têm o mesmo sinal, pois V, W e U satisfazem a regra da mão direita se, e somente se, W, U e V também satisfazem.

(c) Vamos provar a primeira igualdade e deixamos como exercício para o leitor a demonstração da segunda. Vamos mostrar que o vetor

$$Y = V \times (W + U) - V \times W - V \times U$$

é o vetor nulo. Para isso, vamos mostrar que para qualquer vetor X no espaço

$$X \cdot Y = 0.$$

Pela distributividade do produto escalar, Teorema 3.3 item (b) na página 170, temos que

$$X \cdot Y = X \cdot V \times (W + U) - X \cdot (V \times W) - X \cdot (V \times U).$$

Pelo item (b), temos que

$$\begin{aligned} X \cdot Y &= (X \times V) \cdot (W + U) - (X \times V) \cdot W - (X \times V) \cdot U \\ &= (X \times V) \cdot (W + U) - (X \times V) \cdot (W + U) = 0 \end{aligned}$$

Assim, $X \cdot Y = 0$, para todo vetor X, em particular para $X = Y$, temos que $Y \cdot Y = ||Y||^2 = 0$. Portanto, $Y = \bar{0}$, ou seja,

$$V \times (W + U) = V \times W + V \times U.$$

Cópia Digital

Teste do Capítulo

1. Mostre que os pontos $A = (4, 0, 1)$, $B = (5, 1, 3)$, $C = (3, 2, 5)$, $D = (2, 1, 3)$ são vértices de um paralelogramo. Calcule a sua área.

2. Dado o triângulo de vértices $A = (0, 1, -1)$, $B = (-2, 0, 1)$ e $C = (1, -2, 0)$, determine a medida da altura relativa ao lado BC.

3. Sejam U e V vetores no espaço, com $V \neq \bar{0}$.
   (a) Determine o número α, tal que $U - \alpha V$ seja ortogonal a V.
   (b) Mostre que $(U + V) \times (U - V) = 2V \times U$.

4. Determine x para que $A = (x, 1, 2)$, $B = (2, -2, -3)$, $C = (5, -1, 1)$ e $D = (3, -2, -2)$ sejam coplanares.

Cópia Digital

4

Retas e Planos

4.1 Equações do Plano

4.1.1 Equação Geral

No plano a equação geral de uma reta é $ax + by + c = 0$. No espaço um plano é o conjunto dos pontos $P = (x, y, z)$ que satisfazem a equação

$$ax + by + cz + d = 0, \quad \text{para } a, b, c, d \in \mathbb{R},$$

que é chamada **equação geral do plano**.

Existe uma analogia entre uma reta no plano e um plano no espaço. No plano, a equação de uma reta é determinada se forem dados sua inclinação e um de seus pontos.

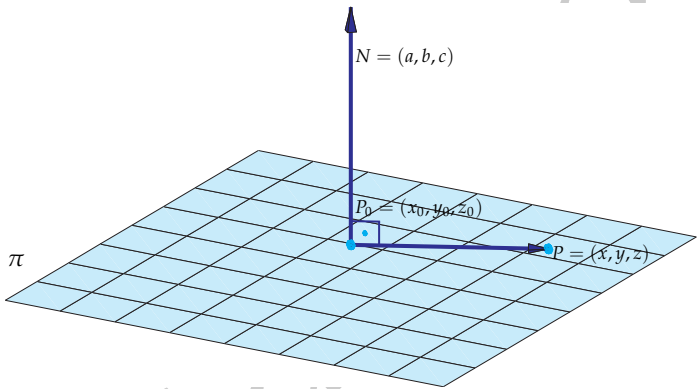

Figura 4.1. Plano perpendicular a $N = (a, b, c)$ e que passa por $P_0 = (x_0, y_0, z_0)$

No espaço, a inclinação de um plano é caracterizada por um vetor perpendicular a ele, chamado **vetor normal ao plano** e a equação de um plano é determinada se são dados um vetor normal e um de seus pontos.

Cópia Digital

Cópia Digital

Proposição 4.1. *A equação geral de um plano π que passa por um ponto $P_0 = (x_0, y_0, z_0)$ e tem vetor normal $N = (a, b, c)$ é*

$$ax + by + cz + d = 0\,, \tag{4.1}$$

em que $d = -(ax_0 + by_0 + cz_0)$.

Demonstração. Um ponto $P = (x, y, z)$ pertence ao plano π se, e somente se, o vetor $\overrightarrow{P_0P}$ for perpendicular ao vetor N, ou seja,

$$N \cdot \overrightarrow{P_0P} = 0\,. \tag{4.2}$$

Como, $\overrightarrow{P_0P} = (x - x_0, y - y_0, z - z_0)$, a equação (4.2) pode ser reescrita como

$$a(x - x_0) + b(y - y_0) + c(z - z_0) = 0,$$

ou seja,

$$ax + by + cz - (ax_0 + by_0 + cz_0) = 0\,.$$

■

Cópia Digital

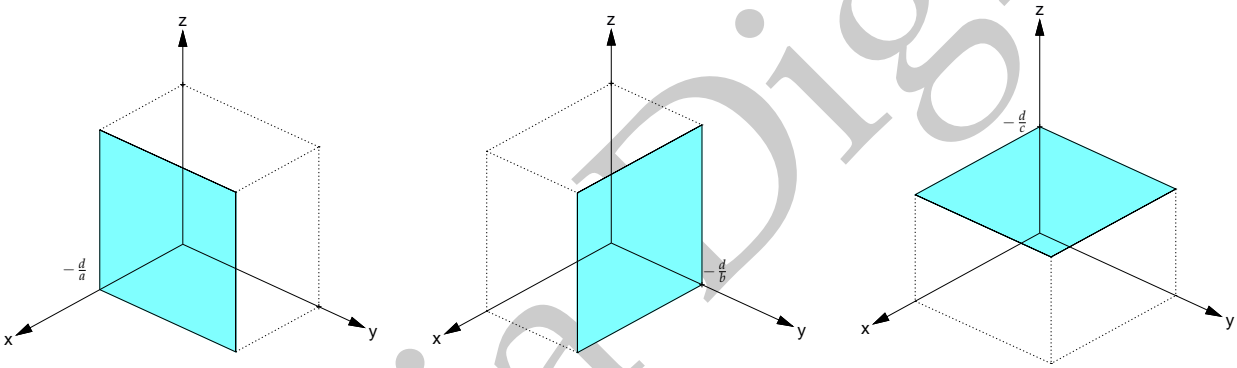

Figura 4.2. Planos $ax + d = 0$, $by + d = 0$ e $cz + d = 0$

Cópia Digital

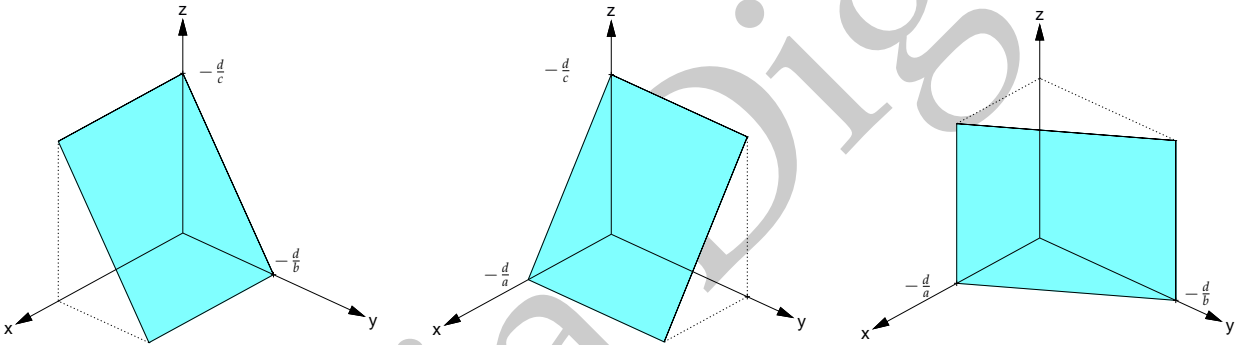

Figura 4.3. Planos $by + cz + d = 0$, $ax + cz + d = 0$ e $ax + by + d = 0$

Cópia Digital

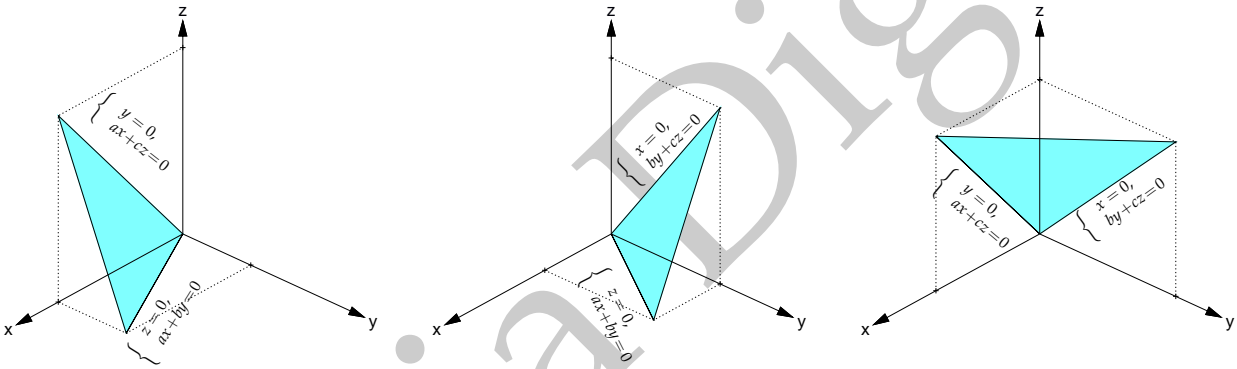

Figura 4.4. Planos $ax + by + cz = 0$

Cópia Digital

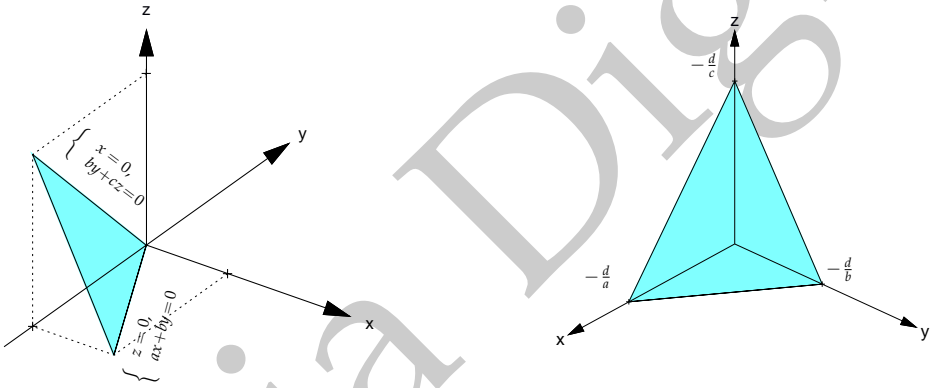

Figura 4.5. Planos $ax + by + cz = 0$ e $ax + by + cz + d = 0$

Cópia Digital

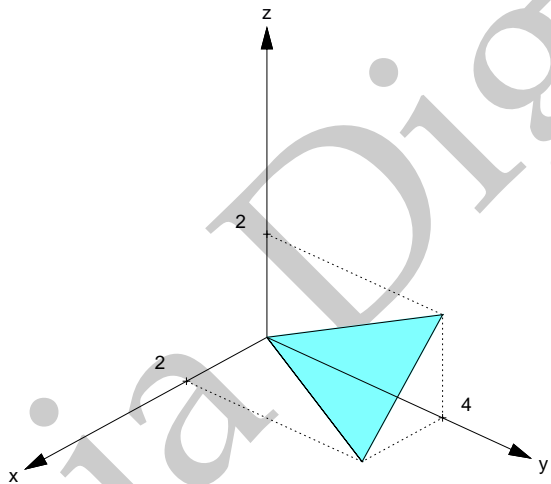

Figura 4.6. Plano $2x - y + 2z = 0$

Exemplo 4.1. Vamos encontrar a equação do plano π que passa pelo ponto $P_0 = (1, -2, -2)$ e é perpendicular ao vetor $N = (2, -1, 2)$. Da Proposição 4.1, a equação do plano é da forma

$$ax + by + cz + d = 0\,,$$

em que os coeficientes de x, y e z são as componentes do vetor normal, ou seja, $a = 2$, $b = -1$ e $c = 2$. Assim, a equação de π é da forma

$$2x - y + 2z + d = 0\,.$$

Para determinar o coeficiente d, ao invés de usarmos a Proposição 4.1, vamos usar o fato de que $P_0 = (1, -2, -2)$ pertence a π. Mas, o ponto P_0 pertence a π se, e somente se, as suas coordenadas satisfazem a equação de π, ou seja,

$$2 \cdot 1 - 1 \cdot (-2) + 2 \cdot (-2) + d = 0\,.$$

Logo, $d = 2 + 2 - 4 = 0$. Substituindo-se $d = 0$ na equação anterior do plano obtemos que a equação do plano π é

$$2x - y + 2z = 0\,.$$

Cópia Digital

Cópia Digital

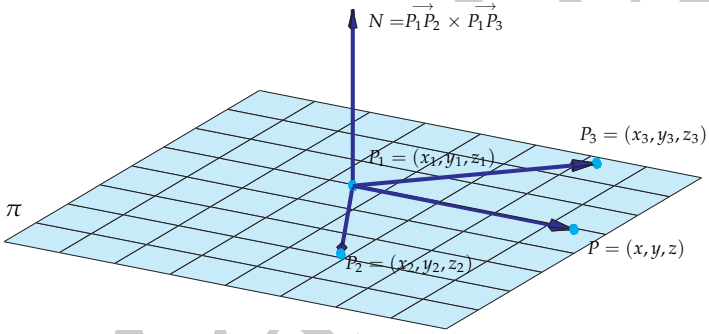

Figura 4.7. Plano que passa por três pontos

No plano, a equação de uma reta é determinada se forem dados dois pontos da reta. Analogamente, no espaço, a equação de um plano é determinada se são dados três pontos P_1, P_2 e P_3 não colineares (isto é, não pertencentes a uma mesma reta). Com os três pontos podemos "formar" os vetores $\overrightarrow{P_1P_2}$ e $\overrightarrow{P_1P_3}$ (Figura 4.7).

Cópia Digital

Cópia digital

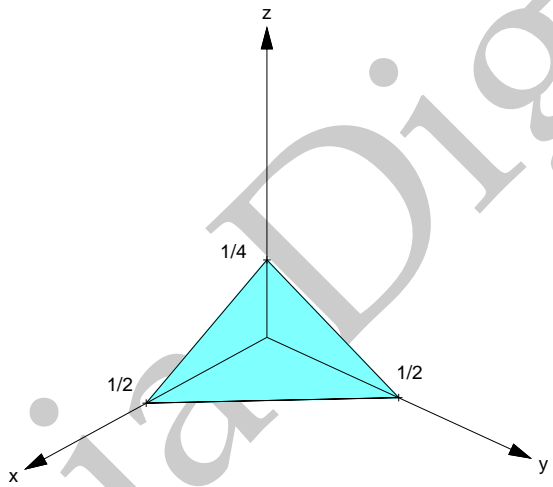

Figura 4.8. Plano $2x + 2y + 4z - 1 = 0$

Cópia Digital

Exemplo 4.2. Vamos encontrar a equação do plano π que passa pelos pontos $P_1 = (\frac{1}{2}, 0, 0)$, $P_2 = (0, \frac{1}{2}, 0)$ e $P_3 = (0, -\frac{1}{2}, \frac{1}{2})$. Com os três pontos podemos "formar" os vetores $\overrightarrow{P_1P_2}$ e $\overrightarrow{P_1P_3}$. O vetor

$$N = \overrightarrow{P_1P_2} \times \overrightarrow{P_1P_3} = (-\frac{1}{2}, \frac{1}{2}, 0) \times (-\frac{1}{2}, -\frac{1}{2}, \frac{1}{2}) = (\frac{1}{4}, \frac{1}{4}, \frac{1}{2})$$

é um vetor normal ao plano. Assim, a equação do plano é da forma

$$\frac{1}{4}x + \frac{1}{4}y + \frac{1}{2}z + d = 0,$$

em que os coeficientes de x, y e z são as componentes do vetor N. Para determinar o coeficiente d, vamos usar o fato de que o ponto $P_1 = (\frac{1}{2}, 0, 0)$ pertence ao plano π. Mas, o ponto P_1 pertence a π se, e somente se, as suas coordenadas satisfazem a equação de π, ou seja,

$$\frac{1}{4} \cdot \frac{1}{2} + \frac{1}{4} \cdot 0 + \frac{1}{2} \cdot 0 + d = 0\,.$$

Logo, $d = \frac{1}{8}$. Finalmente, uma equação do plano π é

$$\frac{1}{4}x + \frac{1}{4}y + \frac{1}{2}z - \frac{1}{8} = 0$$

ou multiplicando por 8, obtemos

$$2x + 2y + 4z - 1 = 0.$$

Alternativamente, podemos encontrar a equação do plano da seguinte forma. Como vimos anteriormente (Corolário 3.9 na página 195), três vetores, $\overrightarrow{P_1P}$ $\overrightarrow{P_1P_2}$ e $\overrightarrow{P_1P_3}$, são coplanares se, e somente se, o produto misto entre eles é zero. Assim, um ponto $P = (x, y, z)$ pertence a π se, e somente se,

$$\overrightarrow{P_1P} \cdot (\overrightarrow{P_1P_2} \times \overrightarrow{P_1P_3}) = 0\,.$$

Cópia Digital

Mas,

$$\begin{aligned}\overrightarrow{P_1P} &= (x-\frac{1}{2}, y, z)\\ \overrightarrow{P_1P_2} &= (-\frac{1}{2}, \frac{1}{2}, 0)\\ \overrightarrow{P_1P_3} &= (-\frac{1}{2}, -\frac{1}{2}, \frac{1}{2}).\end{aligned}$$

Então,

$$\det\begin{bmatrix} x-\frac{1}{2} & y & z\\ -\frac{1}{2} & \frac{1}{2} & 0\\ -\frac{1}{2} & -\frac{1}{2} & \frac{1}{2}\end{bmatrix} = \frac{1}{4}(x-\frac{1}{2}) + \frac{1}{4}y + \frac{1}{2}z$$

e assim a equação do plano é dada por

$$\frac{1}{4}x + \frac{1}{4}y + \frac{1}{2}z - \frac{1}{8} = 0.$$

ou multiplicando por 8,

$$2x + 2y + 4z - 1 = 0$$

A equação do plano também é determinada se ao invés de serem dados três pontos, forem dados um ponto P_1 do plano e dois vetores paralelos ao plano, $V = (v_1, v_2, v_3)$ e $W = (w_1, w_2, w_3)$, desde que eles sejam não paralelos. Ou ainda se forem dados dois pontos P_1 e P_2 do plano e um vetor paralelo ao plano $V = (v_1, v_2, v_3)$, já que neste caso podemos formar o vetor $W = \overrightarrow{P_1P_2} = (w_1, w_2, w_3)$ que é também paralelo ao plano.

Nestes casos temos novamente pelo menos duas maneiras de encontrarmos a equação do plano. Uma delas é observando que o vetor $N = V \times W$ é um vetor normal ao plano. Desta forma temos um ponto do plano e um vetor normal ao

Cópia Digital

plano. A outra é observando que temos três vetores paralelos ao plano: $\overrightarrow{P_1P} = (x - x_1, y - y_1, z - z_1)$, V e W.

Como vimos anteriormente (Corolário 3.9 na página 195), os três vetores são coplanares se, e somente se, o produto misto entre eles é zero, ou seja,

$$\overrightarrow{P_1P} \cdot (V \times W) = \det \begin{bmatrix} x - x_1 & y - y_1 & z - z_1 \\ v_1 & v_2 & v_3 \\ w_1 & w_2 & w_3 \end{bmatrix} = 0\,. \tag{4.3}$$

Assim, um ponto $P = (x, y, z)$ pertence ao plano π que passa pelo ponto $P_1 = (x_1, y_1, z_1)$ e é paralelo aos vetores $V = (v_1, v_2, v_3)$ e $W = (w_1, w_2, w_3)$ (não paralelos) se, e somente se, a equação (4.3) é verdadeira.

Observação. Não faz sentido dizer que um vetor pertence a um plano. Pois, por um lado, um plano é um conjunto de pontos e por outro, os vetores são "livres", podem ser "colocados" em qualquer ponto. O correto é dizer que um vetor é paralelo a um plano.

4.1.2 Equações Paramétricas

Além da equação geral do plano podemos também caracterizar os pontos de um plano da seguinte forma. Considere um plano π, um ponto $P_0 = (x_0, y_0, z_0)$ pertencente a π e dois vetores $V = (v_1, v_2, v_3)$ e $W = (w_1, w_2, w_3)$ não colineares, paralelos a π. Um ponto $P = (x, y, z)$ pertence a π se, e somente se, o vetor $\overrightarrow{P_0P} = (x - x_0, y - y_0, z - z_0)$ é uma combinação linear de V e W (Corolário 3.10 na página 196), ou seja, se existem escalares t e s tais que

$$\overrightarrow{P_0P} = tV + sW. \tag{4.4}$$

Cópia Digital

Escrevendo em termos de componentes (4.4) pode ser escrito como

$$(x - x_0, y - y_0, z - z_0) = (tv_1 + sw_1, tv_2 + sw_2, tv_3 + sw_3).$$

Logo um ponto $P = (x, y, z)$ pertence a π se, e somente se, satisfaz as equações

$$\left\{\begin{array}{rcccccc} x & = & x_0 & + & v_1\,t & + & w_1\,s \\ y & = & y_0 & + & v_2\,t & + & w_2\,s \\ z & = & z_0 & + & v_3\,t & + & w_3\,s \end{array}\right. \quad \text{para } t, s \in \mathbb{R}.$$

Estas equações são chamadas **equações paramétricas do plano**.

Exemplo 4.3. Podemos obter equações paramétricas do plano do Exemplo 4.2 na página 218 usando o fato de que ele passa pelo ponto $P_1 = (1/2, 0, 0)$ e é paralelo aos vetores $\overrightarrow{P_1P_2} = (-1/2, 1/2, 0)$, $\overrightarrow{P_1P_3} = (-1/2, -1/2, 1/2)$. Assim,

$$\left\{\begin{array}{rcl} x & = & \frac{1}{2} - \frac{1}{2}t - \frac{1}{2}s \\ y & = & \frac{1}{2}t - \frac{1}{2}s \\ z & = & \frac{1}{2}s \end{array}\right. \quad \text{para } t, s \in \mathbb{R}.$$

Exemplo 4.4. Para encontrarmos as equações paramétricas do plano do Exemplo 4.1 na página 213 podemos resolver a equação geral do plano $2x + 2y + 4z - 1 = 0$. Podemos proceder como no caso de sistemas lineares e considerar as variáveis y e z livres: $z = t$ e $y = s$. Assim, $x = \frac{1}{2} - 2\,t - s$ e portanto

$$\left\{\begin{array}{rcl} x & = & \frac{1}{2} - 2\,t - s \\ y & = & s \\ z & = & t \end{array}\right. \quad \text{para } t, s \in \mathbb{R}.$$

Cópia Digital

são equações paramétricas do plano. Destas equações obtemos que os vetores $V_1 = (-2, 0, 1)$ e $V_2 = (-1, 1, 0)$ são paralelos ao plano.

Exercícios Numéricos (respostas na página 544)

4.1.1. Faça um esboço dos seguintes planos:

(a) $2x + 3y + 5z - 1 = 0$
(b) $x - 2y + 4z = 0$
(c) $3y + 2z - 1 = 0$
(d) $2x + 3z - 1 = 0$
(e) $3x + 2y - 1 = 0$
(f) $5y - 2 = 0$
(g) $3z - 2 = 0$
(h) $2x - 1 = 0$

4.1.2. Ache a equação do plano paralelo ao plano $2x - y + 5z - 3 = 0$ e que passa por $P = (1, -2, 1)$.

4.1.3. Encontre a equação do plano que passa pelo ponto $P = (2, 1, 0)$ e é perpendicular aos planos $x + 2y - 3z + 2 = 0$ e $2x - y + 4z - 1 = 0$.

4.1.4. Encontrar a equação do plano que passa pelos pontos $P = (1, 0, 0)$ e $Q = (1, 0, 1)$ e é perpendicular ao plano $y = z$.

4.1.5. Sejam $P = (4, 1, -1)$ e $r : (x, y, z) = (2 + t, 4 - t, 1 + 2t)$.

(a) Mostre que $P \notin r$;

(b) Obtenha uma equação geral do plano determinado por r e P.

4.1.6. Dados os planos $\pi_1 : x - y + z + 1 = 0$ e $\pi_2 : x + y - z - 1 = 0$, determine o plano que contém $\pi_1 \cap \pi_2$ e é ortogonal ao vetor $(-1, 1, -1)$.

Cópia Digital

4.1.7. Dados os planos $\pi_1 :\ x + y - z = 0$ e $\pi_2 :\ 2x - y + 3z - 1 = 0$. Ache a equação do plano que passa por $A = (1, 0, -1)$ e contém $\pi_1 \cap \pi_2$.

Exercício Teórico

4.1.8. Seja $ax + by + cz + d = 0$ a equação de um plano π com $abcd \neq 0$.

(a) Determine a interseção de π com os eixos;

(b) Se $P_1 = (p_1, 0, 0)$, $P_2 = (0, p_2, 0)$ e $P_3 = (0, 0, p_3)$ são as interseções de π com os eixos, a equação de π pode ser posta sob a forma

$$\frac{x}{p_1} + \frac{y}{p_2} + \frac{z}{p_3} = 1\,.$$

Cópia Digital

4.2 Equações da Reta

4.2.1 Equações Paramétricas e Equação Vetorial

Cópia Digital

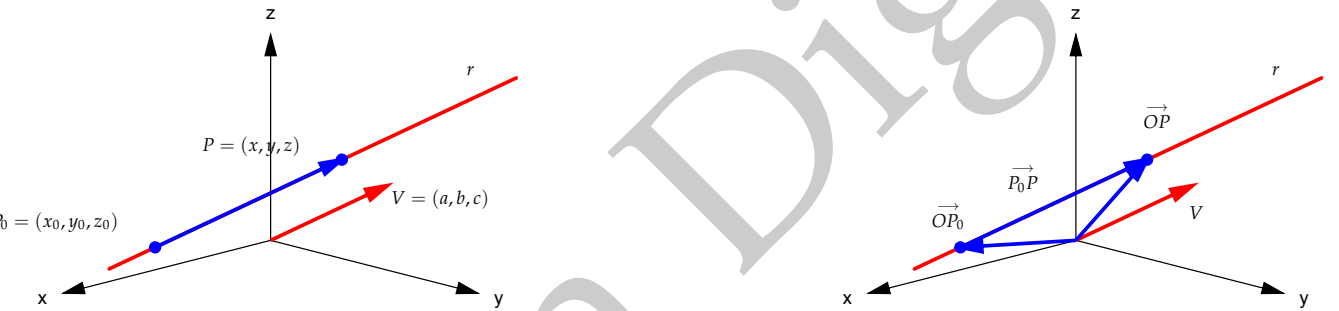

Figura 4.9. Reta paralela ao vetor $V = (a, b, c)$

Cópia Digital

Vamos supor que uma reta r seja paralela a um vetor $V = (a, b, c)$ não nulo e que passe por um ponto $P_0 = (x_0, y_0, z_0)$. Um ponto $P = (x, y, z)$ pertence a reta r se, e somente se, o vetor $\overrightarrow{P_0P}$ é paralelo ao vetor V, isto é, se o vetor $\overrightarrow{P_0P}$ é um múltiplo escalar de V, ou seja,

$$\overrightarrow{P_0P} = t\,V\,. \tag{4.5}$$

Em termos de componentes, a equação (4.5) pode ser escrita como

$$(x - x_0, y - y_0, z - z_0) = (ta, tb, tc).$$

Logo, $x - x_0 = t\,a$, $y - y_0 = t\,b$ e $z - z_0 = t\,c$.

Ou seja, a reta r pode ser descrita como sendo o conjunto dos pontos $P = (x, y, z)$ tais que

$$\begin{cases} x &= x_0 + t\,a \\ y &= y_0 + t\,b, \\ z &= z_0 + t\,c \end{cases} \qquad \text{para } t \in \mathbb{R}. \tag{4.6}$$

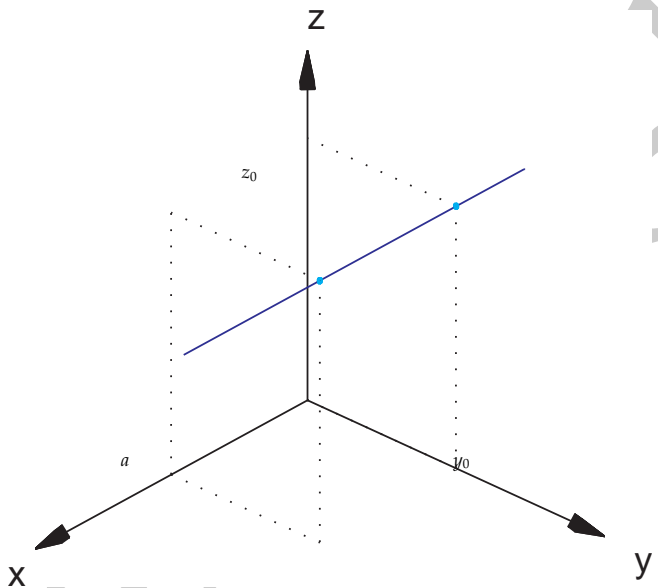

Figura 4.10. Reta $(x, y, z) = (x_0 + at, y_0, z_0)$

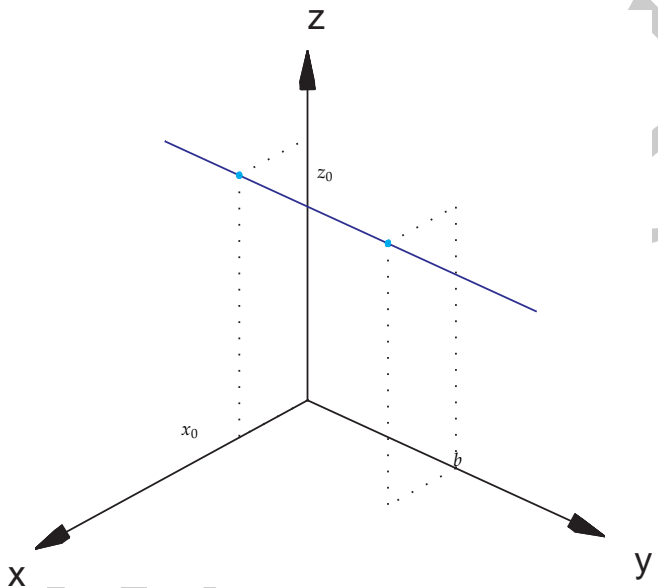

Figura 4.11. Reta $(x, y, z) = (x_0, y_0 + bt, z_0)$

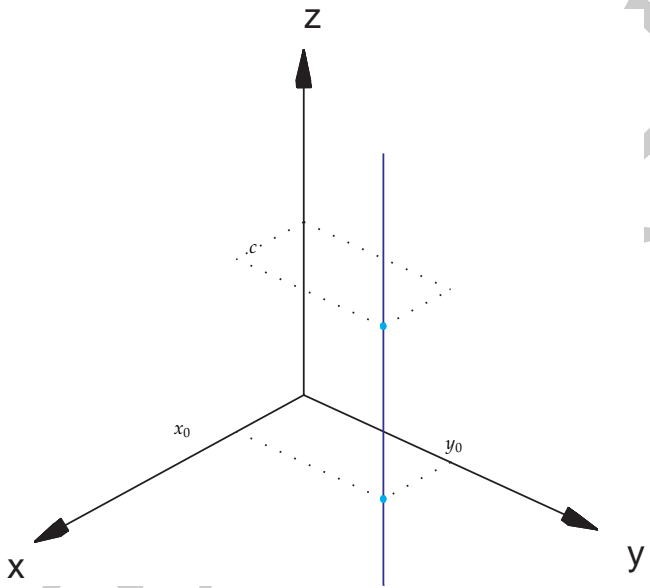

Figura 4.12. Reta $(x, y, z) = (x_0, y_0, z_0 + ct)$

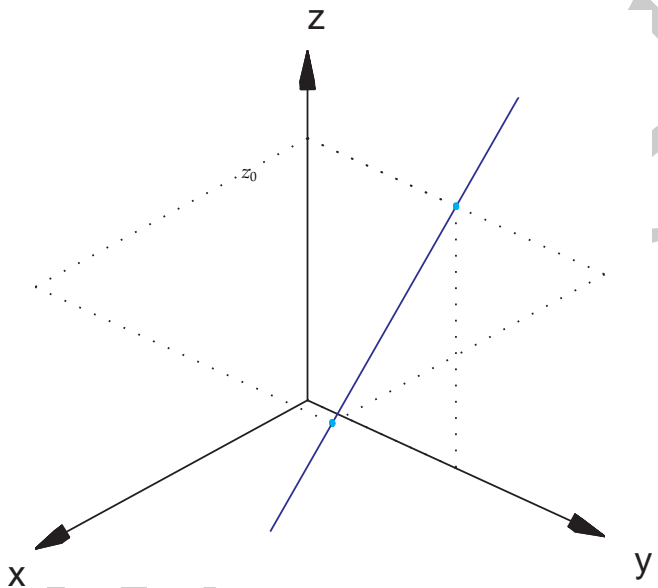

Figura 4.13. Reta $(x, y, z) = (x_0 + at, y_0 + bt, z_0)$

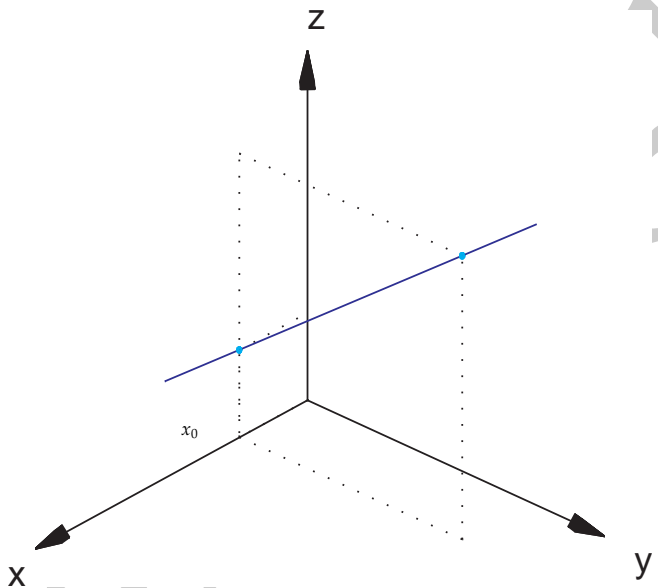

Figura 4.14. Reta $(x, y, z) = (x_0, y_0 + bt, z_0 + ct)$

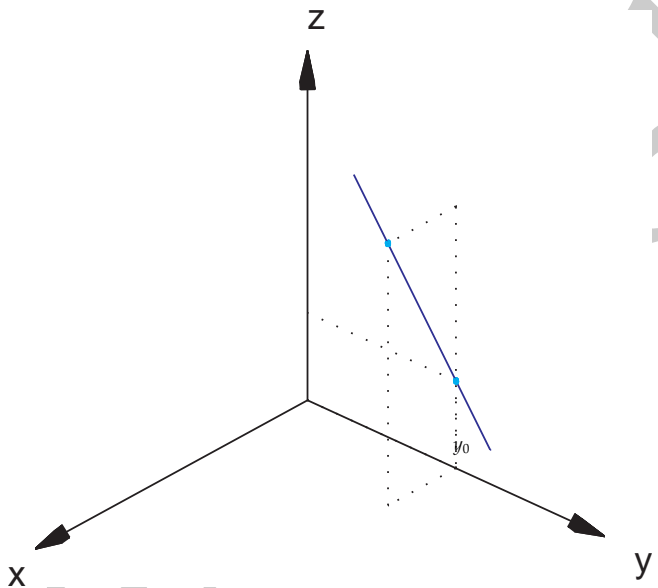

Figura 4.15. Reta $(x, y, z) = (x_0 + at, y_0, z_0 + ct)$

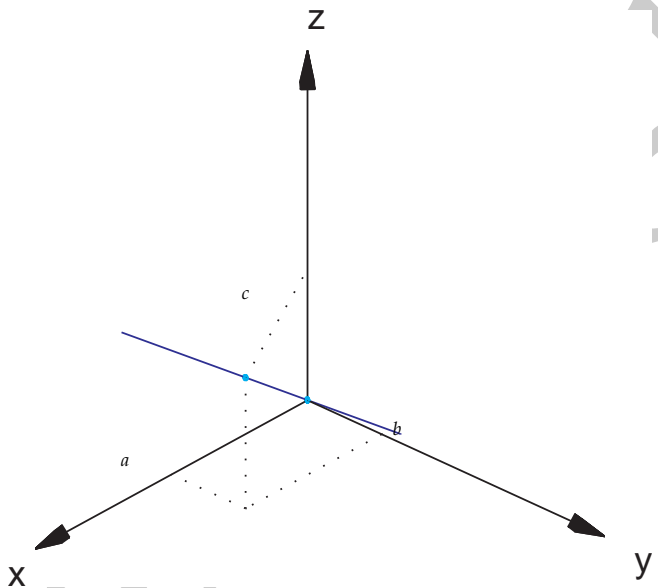

Figura 4.16. Reta $(x, y, z) = (at, bt, ct)$

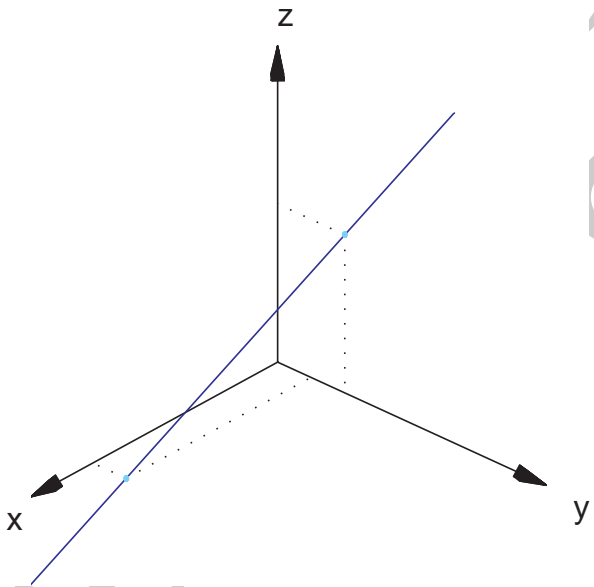

Figura 4.17. Reta $(x, y, z) = (x_0 + at, y_0 + bt, z_0 + ct)$

As equações (4.6), chamadas **equações paramétricas da reta**, são de uma reta r que passa por um ponto $P_0 = (x_0, y_0, z_0)$ e é paralela ao vetor $V = (a, b, c)$, chamado **vetor diretor da reta** r.

O parâmetro t nas equações (4.6) pode ser interpretado como o instante de tempo, se o ponto $P = (x, y, z)$ descreve o movimento de uma partícula em movimento retilíneo uniforme com vetor velocidade $V = (a, b, c)$. Observe que
para $t = 1$, temos que $P = (x, y, z) = (x_0 + a, y_0 + b, z_0 + c)$,
para $t = 2$, temos que $P = (x, y, z) = (x_0 + 2a, y_0 + 2b, z_0 + 2c)$
e assim por diante.

As equações (4.6), podem ser reescritas como

$$(x, y, z) = (x_0 + at, y_0 + bt, z_0 + ct),$$

que é chamada **equação vetorial da reta** r.

Cópia Digital

Cópia digital

Cópia Digital

Cópia digital

Cópia Digital

Cópia digital

Cópia digital

Cópia digital

Cópia digital

Observação. Não faz sentido dizer que o vetor está contido na reta. Por um lado, a reta é um conjunto de pontos e por outro um vetor não tem posição fixa.

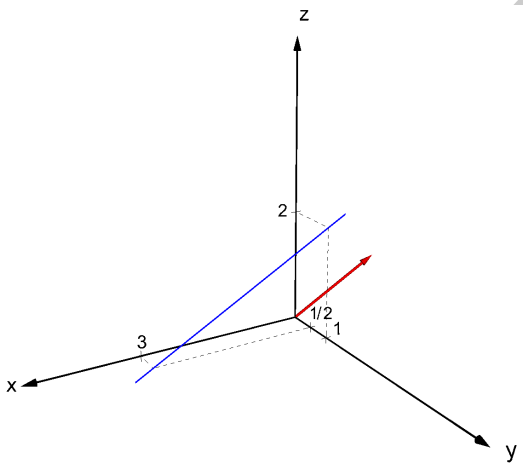

Figura 4.18. Reta que passa pelo ponto $P_0 = (-3, 3/2, 4)$ paralela ao vetor $V = (-6, 1, 4)$

Exemplo 4.5. As equações paramétricas da reta que passa por $P_0 = (-3, 3/2, 4)$ e é paralela ao vetor $V = (-6, 1, 4)$ são

$$r: \begin{cases} x &= -3 - 6\,t \\ y &= \frac{3}{2} + t \\ z &= 4 + 4t \end{cases} \quad \text{para } t \in \mathbb{R}$$

Podemos encontrar a interseção da reta r com os planos coordenados xy, yz e xz. A equação do plano xy é $z = 0$, do plano yz é $x = 0$ e do plano xz é $y = 0$. Substituindo $z = 0$ nas equações de r, obtemos $t = -1$, $x = 3$ e $y = 1/2$, ou seja,

- o ponto de interseção de r com o plano xy é

$$(x, y, z) = (3, \frac{1}{2}, 0).$$

De forma análoga obtemos

- o ponto de interseção de r com o plano yz é

$$(x, y, z) = (0, 1, 2),$$

- o ponto de interseção de r com o plano xz

$$(x, y, z) = (6, 0, -2).$$

Cópia Digital

Cópia digital

4.2.2 Equações na Forma Simétrica

Se todas componentes do vetor diretor da reta r são não nulos, podemos resolver cada equação em (4.6) para t e igualar os resultados obtendo o que chamamos de **equações na forma simétrica** de r:

$$\boxed{\frac{x-x_0}{a}=\frac{y-y_0}{b}=\frac{z-z_0}{c}.}$$

No Exemplo 4.5 as equações de r na forma simétrica são:

$$\frac{x+3}{-6}=\frac{y-3/2}{1}=\frac{z-4}{4}.$$

Exemplo 4.6. Vamos encontrar as equações paramétricas da reta r que passa pelos pontos $P_1=(3,0,2)$ e $P_2=(0,3,3)$. O vetor

$$\overrightarrow{P_1P_2}=(0-3,3-0,3-2)=(-3,3,1)$$

é paralelo a r e o ponto $P_1=(3,0,2)$ pertence a r. Portanto, as equações paramétricas de r são

$$\begin{cases} x &= 3-3t \\ y &= 3t \\ z &= 2+t \end{cases} \quad \text{para } t\in\mathbb{R}.$$

Exemplo 4.7. Vamos encontrar as equações paramétricas da reta r, interseção dos planos

$$\begin{array}{lrcl} \pi_1: & 2x+y+4z-4 &=& 0 \\ \pi_2: & 2x-y+2z &=& 0. \end{array}$$

Cópia Digital

Vetores normais destes planos são

$$N_1 = (2,1,4) \text{ e } N_2 = (2,-1,2)\,.$$

A reta r está contida em ambos os planos, portanto é perpendicular a ambos os vetores normais. Assim, a reta r é paralela ao produto vetorial $N_1 \times N_2$ (Teorema 3.5 (c) na página 182).

$$N_1 \times N_2 = \left(\det\begin{bmatrix} 1 & 4 \\ -1 & 2 \end{bmatrix}, -\det\begin{bmatrix} 2 & 4 \\ 2 & 2 \end{bmatrix}, \det\begin{bmatrix} 2 & 1 \\ 2 & -1 \end{bmatrix}\right) = (6,4,-4)\,.$$

Assim, $V = N_1 \times N_2 = (6,4,-4)$ é um vetor diretor de r. Agora, precisamos encontrar um ponto da reta r. Este ponto é uma solução particular do sistema

$$\begin{cases} 2x + y + 4z - 4 = 0 \\ 2x - y + 2z = 0 \end{cases} \tag{4.7}$$

Para encontrar uma solução particular do sistema, atribuímos um valor a uma das incógnitas (neste exemplo podemos fazer $x = 0$) e resolvemos o sistema obtido, que é de duas equações e duas incógnitas

$$\begin{cases} y + 4z - 4 = 0 \\ -y + 2z = 0 \end{cases}$$

Obtemos então, $y = 4/3$ e $z = 2/3$, ou seja, o ponto $P_0 = (0,4/3,2/3)$ é um ponto da reta r, pois é uma solução particular do sistema (4.7). Assim, as equações paramétricas de r são

$$\begin{cases} x = 6t \\ y = 4/3 + 4t \\ z = 2/3 - 4t \end{cases} \quad \text{para todo } t \in \mathbb{R}. \tag{4.8}$$

Alternativamente, podemos encontrar as equações paramétricas de r determinando a solução geral do sistema (4.7). Para isto devemos escalonar a matriz do

Cópia Digital

sistema (4.7):

$$\left[\begin{array}{ccc|c} 2 & 1 & 4 & 4 \\ 2 & -1 & 2 & 0 \end{array}\right]$$

Precisamos "zerar" o outro elemento da 1ª coluna, que é a coluna do pivô, para isto, adicionamos à 2ª linha, menos a 1ª linha.

$$\boxed{\text{-1ª linha} + \text{2ª linha} \longrightarrow \text{2ª linha}} \qquad \left[\begin{array}{ccc|c} 2 & 1 & 4 & 4 \\ 0 & -2 & -2 & -4 \end{array}\right]$$

Agora, já podemos obter facilmente a solução geral do sistema dado, já que ele é equivalente ao sistema

$$\left\{\begin{array}{rcrcrcr} 2x & + & y & + & 4z & = & 4 \\ & - & 2y & - & 2z & = & -4 \end{array}\right.$$

A variável z é uma variável livre. Podemos dar a ela um valor arbitrário, digamos t, para $t \in \mathbb{R}$ qualquer. Assim, a solução geral do sistema dado é

$$\left\{\begin{array}{rcrcr} x & = & 1 & - & \frac{3}{2}t \\ y & = & 2 & - & t \\ z & = & & & t \end{array}\right. \quad \text{para todo } t \in \mathbb{R}. \tag{4.9}$$

Estas equações são diferentes das equações (4.8), mas representam a mesma reta, pois os vetores diretores obtidos das duas equações são paralelos e o ponto $P_0 = (1, 2, 0)$ satisfaz também as equações (4.9). Poderíamos dizer também que (4.8) e (4.9) representam retas coincidentes.

O próximo exemplo mostra como encontrar a equação da reta que é perpendicular a duas retas.

Cópia Digital

Exemplo 4.8. Achar as equações da reta r_3 que intercepta as retas

$$r_1 : \begin{cases} x &= -1+2t \\ y &= 1+t, \\ z &= 0 \end{cases} \quad \text{para todo } t \in \mathbb{R}$$

e

$$r_2 : \; x-2 = \frac{y-4}{2} \quad \text{e} \quad z = 3$$

e é perpendicular a ambas.

Um ponto qualquer da reta r_1 é descrito por $P_{r_1} = (-1+2t, 1+t, 0)$ e um ponto qualquer da reta r_2 é da forma $P_{r_2} = (2+s, 4+2s, 3)$. Aqui é necessário o uso de um parâmetro diferente para a reta r_2. O vetor $\overrightarrow{P_{r_1}P_{r_2}} = (3+s-2t, 3+2s-t, 3)$ "liga" um ponto qualquer de r_1 a um ponto qualquer de r_2. Vamos determinar t e s tais que o vetor $\overrightarrow{P_{r_1}P_{r_2}}$ seja perpendicular ao vetor diretor $V_1 = (2,1,0)$ de r_1 e ao vetor diretor $V_2 = (1,2,0)$ de r_2, ou seja, temos que resolver o sistema

$$\begin{cases} \overrightarrow{P_{r_1}P_{r_2}} \cdot V_1 &= 9+4s-5t &= 0 \\ \overrightarrow{P_{r_1}P_{r_2}} \cdot V_2 &= 9+5s-4t &= 0 \end{cases}$$

A solução deste sistema é $t = 1$, $s = -1$. Logo $P_{r_1} = (1,2,0)$, $P_{r_2} = (1,2,3)$ e $V_3 = \overrightarrow{P_{r_1}P_{r_2}} = (0,0,3)$. Assim, as equações paramétricas da reta procurada são

$$r_3 : \begin{cases} x &= 1 \\ y &= 2, \\ z &= 3t \end{cases} \quad \text{para todo } t \in \mathbb{R}.$$

Esta solução usou o fato de que as retas são reversas, isto é, elas não são paralelas, mas também não se interceptam. Como seria a solução se elas se interceptassem? Por exemplo se a reta r_2 fosse dada por

$$r_2 : \; x-2 = \frac{y-4}{2} \quad \text{e} \quad z = 0\,?$$

Cópia Digital

Exercícios Numéricos (respostas na página 547)

4.2.1. Faça um esboço das retas dadas a seguir:

(a) $(x,y,z) = (-3+3t, \frac{3}{2} - \frac{1}{2}t, 4-2t)$

(b) $(x,y,z) = (2t, t, \frac{3}{2}t)$

(c) $(x,y,z) = (1+t, 2, 3+2t)$

(d) $(x,y,z) = (1, 2+2t, \frac{5}{2} + \frac{3}{2}t)$

(e) $(x,y,z) = (2+2t, 3+t, 3)$

(f) $(x,y,z) = (1, 2, 2+2t)$

(g) $(x,y,z) = (1, 2+2t, 3)$

(h) $(x,y,z) = (2+2t, 2, 3)$

4.2.2. Determine a interseção da reta que passa pela origem e tem vetor diretor $V = \vec{i} + 2\vec{j} + \vec{k}$ com o plano $2x + y + z = 5$.

4.2.3. Verifique se as retas $r : (x,y,z) = (9t, 1+6t, -2+3t)$ e $s : (x,y,z) = (1+2t, 3+t, 1)$ se interceptam e em caso afirmativo determine a interseção. (Sugestão: a questão é se as trajetórias se cortam e não se as partículas se chocam, ou seja, elas não precisam estar num ponto no mesmo instante.)

4.2.4. Dadas as retas

$$r : \frac{x-2}{2} = \frac{y}{2} = z \qquad \text{e} \qquad s : x - 2 = y = z\,,$$

obtenha uma equação geral para o plano determinado por r e s.

4.2.5. Sejam $P = (4, 1, -1)$ e $r : (x,y,z) = (2+t, 4-t, 1+2t)$.

(a) Mostre que $P \notin r$;

(b) Obtenha uma equação geral do plano determinado por r e P.

4.2.6. Quais dos seguintes pares de planos se cortam segundo uma reta?

(a) $x + 2y - 3z - 4 = 0$ e $x - 4y + 2z + 1 = 0$;

(b) $2x - y + 4z + 3 = 0$ e $4x - 2y + 8z = 0$;

(c) $x - y = 0$ e $x + z = 0$.

Cópia Digital

4.2.7. Encontre as equações da reta que passa pelo ponto $Q = (1, 2, 1)$ e é perpendicular ao plano $x - y + 2z - 1 = 0$.

4.2.8. Ache equações da reta que passa pelo ponto $P = (1, 0, 1)$ e é paralela aos planos $2x + 3y + z + 1 = 0$ e $x - y + z = 0$.

4.2.9. Seja r a reta determinada pela interseção dos planos $x + y - z = 0$ e $2x - y + 3z - 1 = 0$. Ache a equação do plano que passa por $A = (1, 0, -1)$ e contém a reta r.

4.2.10. Sejam r e s retas reversas passando por $A = (0, 1, 0)$ e $B = (1, 1, 0)$ e por $C = (-3, 1, -4)$ e $D = (-1, 2, -7)$, respectivamente. Obtenha uma equação da reta concorrente com r e s e paralela ao vetor $V = (1, -5, -1)$.

4.2.11.
(a) Mostre que os planos $2x - y + z = 0$ e $x + 2y - z = 1$ se interceptam segundo uma reta r;
(b) Ache equações da reta que passa pelo ponto $A = (1, 0, 1)$ e intercepta a reta r ortogonalmente.

4.2.12. Considere as retas $(x, y, z) = t(1, 2, -3)$ e $(x, y, z) = (0, 1, 2) + s(2, 4, -6)$. Encontre a equação geral do plano que contém estas duas retas.

4.2.13. Determine as equações paramétricas da reta interseção dos planos:

(a) $x + 2y - 3z - 4 = 0$ e $x - 4y + 2z + 1 = 0$;
(b) $x - y = 0$ e $x + z = 0$.

4.2.14. Considere o plano $\pi : 2x + 2y - z = 0$.

(a) Determine as retas r, interseção do plano π com o plano yz, s, interseção do plano π com o plano xz e t, interseção do plano π com o plano $z = 2$. Desenhe um esboço do plano π mostrando as retas r, s e t.
(b) Determine o volume do tetraedro determinado pelo plano π, os planos coordenados xz e yz e o plano $z = 2$. (Sugestão: este volume é igual a $1/6$ do volume do paralelepípedo determinado por $\overrightarrow{OA}$, $\overrightarrow{OB}$ e $\overrightarrow{OC}$, em que $O = (0, 0, 0)$, A é o ponto interseção do eixo z com o plano $z = 2$, B é a interseção das retas r e t e C é a interseção das retas s e t.)

Cópia Digital

(c) Determine a área da face do tetraedro contida no plano π.

(d) Determine a altura do tetraedro relativa a face contida no plano π. (Sugestão: a reta ortogonal ao plano π que passa pelo ponto A intercepta o plano π num ponto P de forma que a altura procurada é igual à $\|\overrightarrow{AP}\|$)

4.2.15. Ache as equações da reta que intercepta as retas r_1 e r_2 e é perpendicular a ambas.

(a)

$$r_1 : \begin{cases} x &= 1+t \\ y &= 2+3t, \quad \text{para } t \in \mathbb{R} \\ z &= 4t \end{cases}$$

e

$$r_2 : x+1 = \frac{y-1}{2} = \frac{z+2}{3}.$$

(b)

$$r_1 : \begin{cases} x &= -1+t \\ y &= 2+3t, \quad \text{para } t \in \mathbb{R} \\ z &= 4t \end{cases}$$

e

$$r_2 : x = \frac{y-4}{2} = \frac{z-3}{3}.$$

Exercícios usando o MATLAB®

Comandos gráficos do pacote GAAL:

» `lin(P,V)` desenha a reta que passa por `P` com direção `V`.

» `lin(P1,V1,P2,V2)` desenha retas que passam por `P1, P2`, direções `V1, V2`.

Cópia Digital

» `poline(P1,P2,V2)` desenha ponto `P2` e reta passando por `P2` com direção `V2`.

» `lineplan(P1,V1,P2,N2)` desenha reta passando por `P1` com direção `V1` e plano passando por `P2` com normal `N2`.

4.2.16. Digite no prompt `demog22`, (sem a vírgula!). Esta função demonstra as funções gráficas para visualização de retas e planos.

Cópia Digital

4.3 Ângulos e Distâncias

4.3.1 Ângulos

Ângulo entre Retas

Com duas retas no espaço pode ocorrer um dos seguintes casos:

(a) As retas se interceptam em um ponto, ou seja, são **concorrentes**;

(b) As retas são paralelas (ou coincidentes);

(c) As retas são **reversas**, isto é, não são paralelas mas também não se interceptam.

Se as retas se interceptam, então elas determinam quatro ângulos, dois a dois opostos pelo vértice. O ângulo entre elas é definido como sendo o menor destes ângulos.

Se as retas r_1 e r_2 são reversas, então por um ponto P de r_1 passa um reta r_2' que é paralela a r_2. O ângulo entre r_1 e r_2 é definido como sendo o ângulo entre r_1 e r_2' (Figura 4.24).

Se as retas são paralelas o ângulo entre elas é igual à zero.

Em qualquer dos casos, se V_1 e V_2 são vetores paralelos a r_1 e r_2 respectivamente, então o cosseno do ângulo entre elas é

$$\cos(r_1, r_2) = |\cos\theta|\,,$$

em que θ é o ângulo entre V_1 e V_2.

Lembrando que da definição de produto escalar (Definição na página 166), podemos encontrar o cosseno do ângulo entre dois vetores, ou seja,

$$\cos\theta = \frac{V_1 \cdot V_2}{||V_1||\,||V_2||}\,.$$

Isto prova o resultado seguinte.

Cópia Digital

Proposição 4.2. *Sejam duas retas*

$$r_1 : \begin{cases} x &= x_1 + t\,a_1 \\ y &= y_1 + t\,b_1 \\ z &= z_1 + t\,c_1 \end{cases} \qquad r_2 : \begin{cases} x &= x_2 + t\,a_2 \\ y &= y_2 + t\,b_2 \\ z &= z_2 + t\,c_2 \end{cases} \quad \textit{para todo } t \in \mathbb{R}.$$

O cosseno do ângulo entre r_1 e r_2 é

$$\cos(r_1, r_2) = |\cos\theta| = \frac{|V_1 \cdot V_2|}{||V_1||\,||V_2||},$$

em que $V_1 = (a_1, b_1, c_1)$ e $V_2 = (a_2, b_2, c_2)$.

Exemplo 4.9. Encontrar o ângulo entre a reta

$$r_1 : \begin{cases} x + y - z + 1 = 0 \\ 2x - y + z = 0 \end{cases}$$

e a reta

$$r_2 : \begin{cases} x = 2\,t \\ y = 1 - t \\ z = 2 + 3\,t \end{cases} \quad \text{para todo } t \in \mathbb{R}.$$

Vamos encontrar vetores paralelos a estas retas. A reta r_1 é dada como a interseção de dois planos, portanto o produto vetorial dos vetores normais dos dois planos é paralelo a r_1.

$$N_1 = (1, 1, -1),$$

Cópia

$$N_2 = (2, -1, 1),$$

$$V_1 = N_1 \times N_2 = \left(\det\begin{bmatrix} 1 & -1 \\ -1 & 1 \end{bmatrix}, -\det\begin{bmatrix} 1 & -1 \\ 2 & 1 \end{bmatrix}, \det\begin{bmatrix} 1 & 1 \\ 2 & -1 \end{bmatrix}\right) = (0, -3, -3)$$

é paralelo a r_1 e $V_2 = (2, -1, 3)$ é paralelo a r_2. Assim,

$$\begin{aligned} \cos(r_1, r_2) &= \frac{|V_1 \cdot V_2|}{||V_1||\,||V_2||} = \frac{|0 \cdot 2 + (-3)(-1) + (-3) \cdot 3|}{\sqrt{0^2 + (-3)^2 + (-3)^2} \cdot \sqrt{2^2 + (-1)^2 + 3^2}} \\ &= \frac{|-6|}{\sqrt{18} \cdot \sqrt{14}} = \frac{1}{\sqrt{7}}. \end{aligned}$$

Portanto, o ângulo entre r_1 e r_2 é

$$\arccos\left(\frac{1}{\sqrt{7}}\right) \approx 67^{\circ}.$$

Ângulo entre Planos

Sejam π_1 e π_2 dois planos com vetores normais $N_1 = (a_1, b_1, c_1)$ e $N_2 = (a_2, b_2, c_2)$, respectivamente. O ângulo entre π_1 e π_2 é definido como o ângulo entre duas retas perpendiculares a eles. Como toda reta perpendicular a π_1 tem N_1 como vetor diretor e toda reta perpendicular a π_2 tem N_2 como vetor diretor, então o cosseno do ângulo entre eles é dado por

$$\cos(\pi_1, \pi_2) = |\cos\theta|,$$

em que θ é o ângulo entre os vetores normais N_1 e N_2 de π_1 e π_2, respectivamente (Figura 4.25).

Portanto, o cosseno do ângulo entre π_1 e π_2 é $\cos(\pi_1, \pi_2) = \dfrac{|N_1 \cdot N_2|}{||N_1||\,||N_2||}$. O que prova o resultado seguinte.

Cópia Digital

Proposição 4.3. *Sejam dois planos*

$$\begin{aligned} \pi_1 : \quad & a_1x + b_1y + c_1z + d_1 &= 0\,, \\ \pi_2 : \quad & a_2x + b_2y + c_2z + d_2 &= 0\,. \end{aligned}$$

O cosseno do ângulo entre π_1 e π_2 é

$$\cos(\pi_1, \pi_2) = \frac{|N_1 \cdot N_2|}{||N_1||\,||N_2||}\,,$$

em que $N_1 = (a_1, b_1, c_1)$ e $N_2 = (a_2, b_2, c_2)$ são os vetores normais de π_1 e π_2, respectivamente.

Cópia Parcial

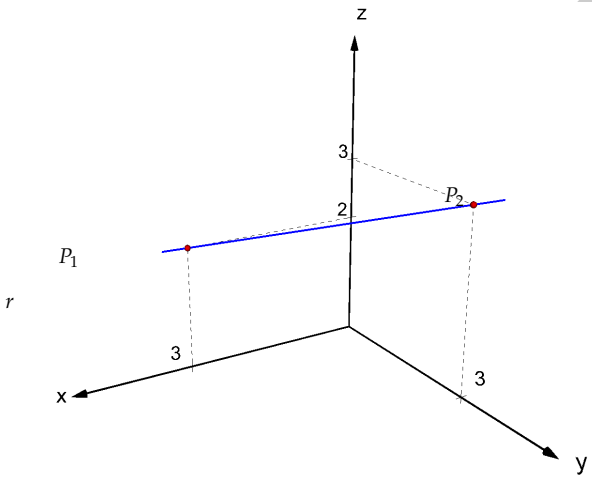

Figura 4.19. Reta que passa pelos pontos $P_1 = (3, 0, 2)$ e $P_2 = (0, 3, 3)$

Cópia digital

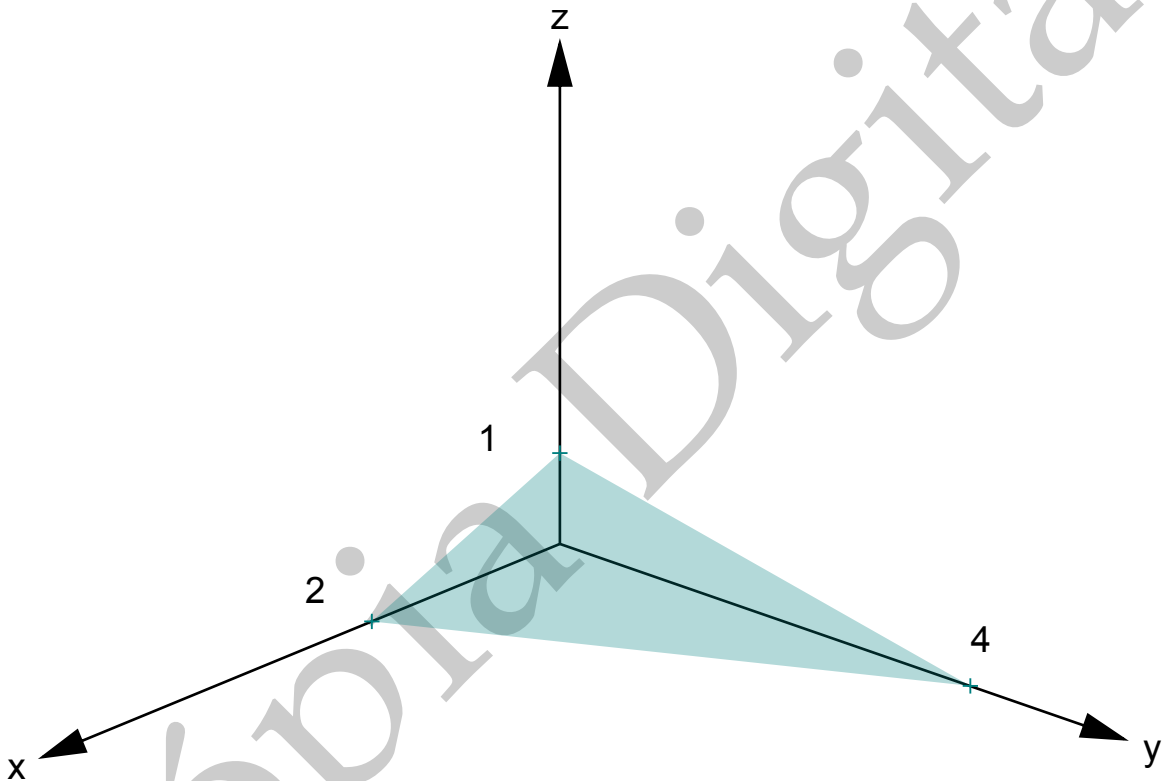

Figura 4.20. $\pi_1 : 2x + y + 4z - 4 = 0$

Cópia Digital

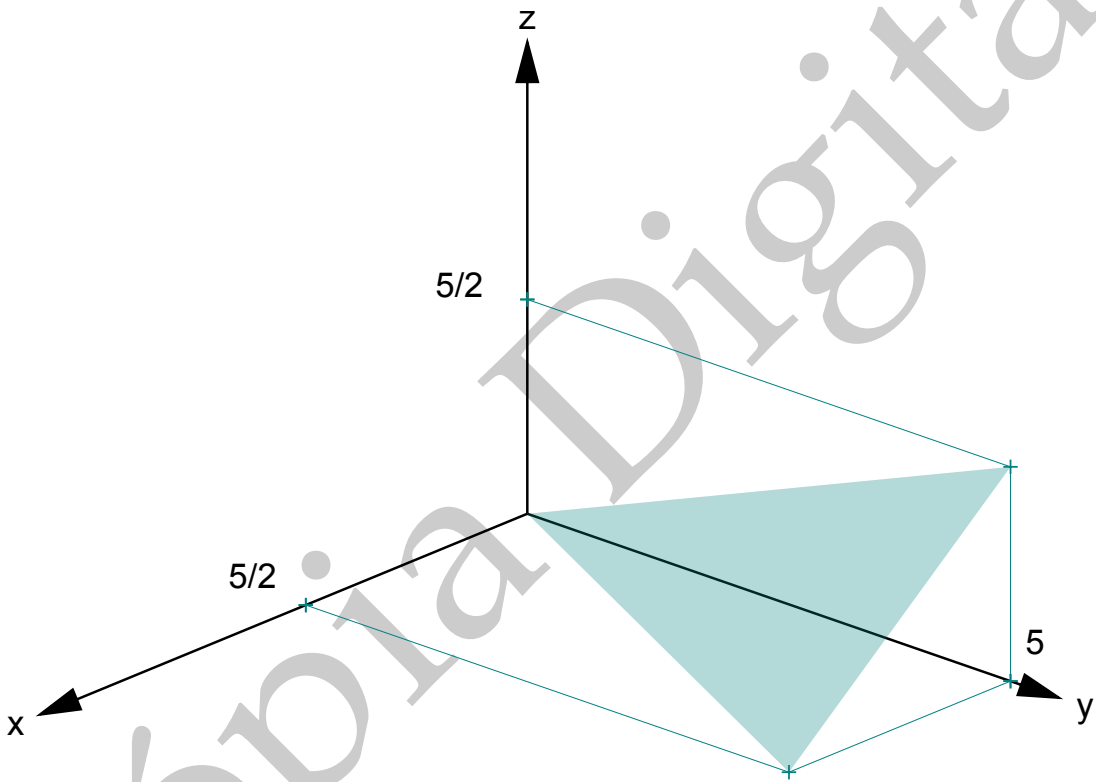

Figura 4.21. $\pi_2 : 2x - y + 2z = 0$

Cópia Digital

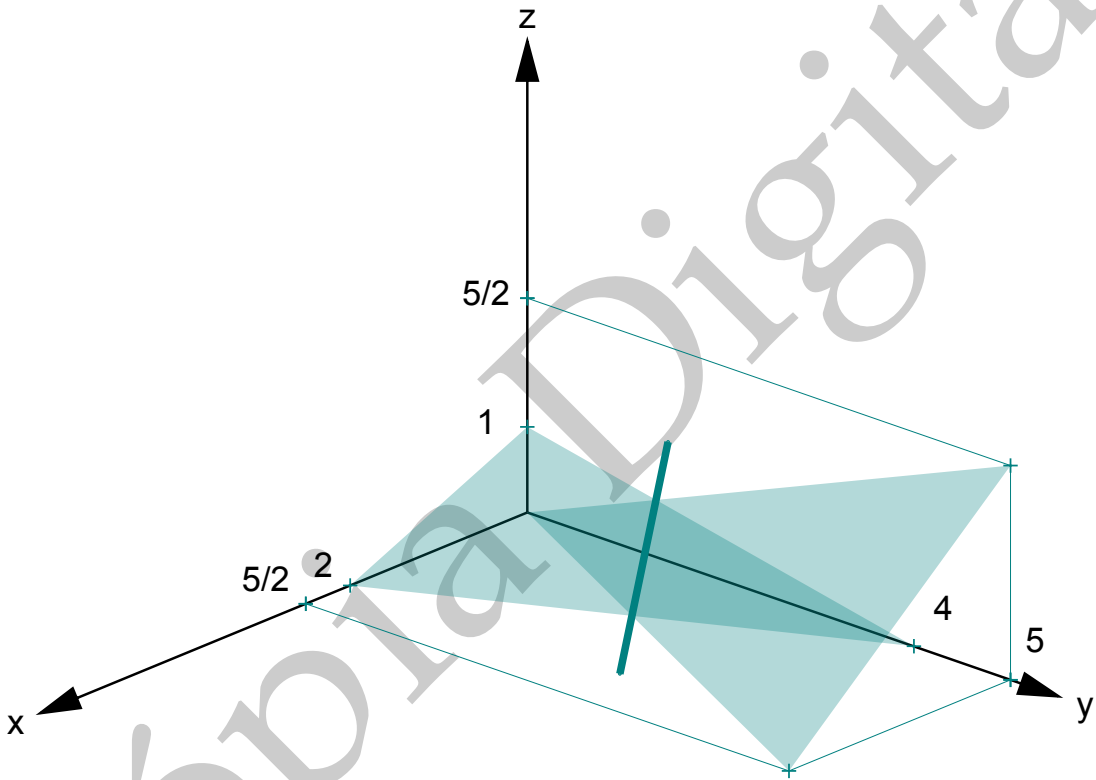

Figura 4.22. π_1, π_2 e $\pi_1 \cap \pi_2$

Cópia Digital

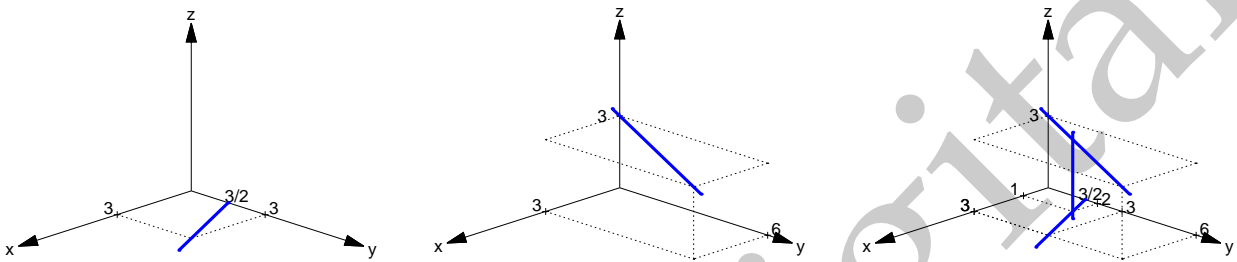

Figura 4.23. Retas r_1, r_2 e r_3 do Exemplo 4.8

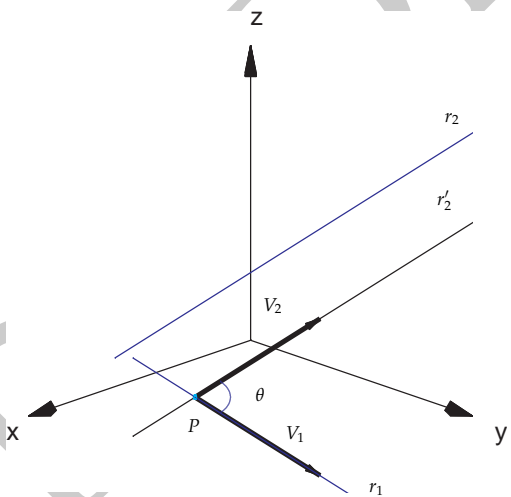

Figura 4.24. O Ângulo entre duas retas reversas r_1 e r_2

Cópia Digital

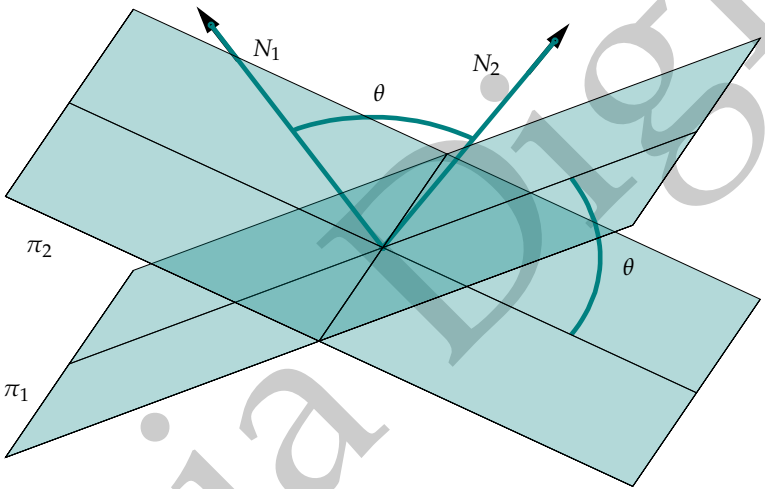

Figura 4.25. Ângulo entre dois planos

Cópia Digital

Dois planos π_1 e π_2 ou são paralelos ou se cortam segundo um reta. Eles são paralelos se, e somente se, os vetores normais de π_1 e π_2, são paralelos, ou seja, um vetor é um múltiplo escalar do outro. Assim, π e π_2 são paralelos se, e somente se, o ângulo entre eles é igual à zero.

Exemplo 4.10. Determinar o ângulo entre os planos cujas equações são

$$\begin{aligned} \pi_1 : \quad x + y + z &= 0\,, \\ \pi_2 : \quad x - y - z &= 0\,. \end{aligned}$$

Os vetores normais a estes planos são os vetores cujas componentes são os coeficientes de x, y e z nas equações dos planos, ou seja,

$$N_1 = (1,1,1) \text{ e } N_2 = (1,-1,-1)\,.$$

Assim, o cosseno do ângulo entre π_1 e π_2 é

$$\cos(\pi_1, \pi_2) = \frac{|N_1 \cdot N_2|}{||N_1||\,||N_2||} = \frac{1}{\sqrt{3}\cdot\sqrt{3}} = \frac{1}{3}\,.$$

Portanto, o ângulo entre eles é

$$\arccos\left(\frac{1}{3}\right) \approx 70^{\circ}\,.$$

Cópia Digital

4.3.2 Distâncias

Distância de Um Ponto a Um Plano

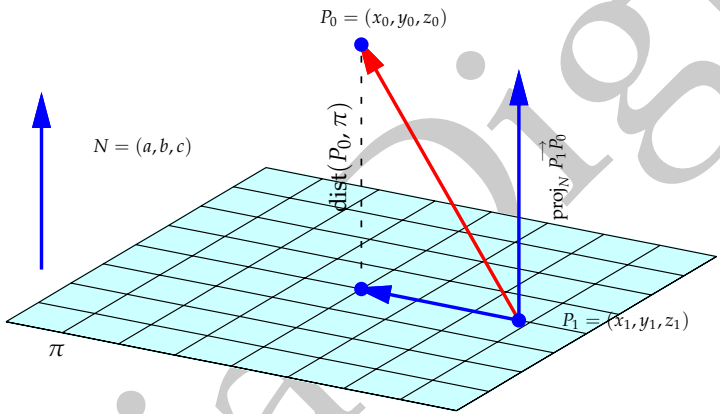

Figura 4.26. Distância de um ponto $P_0 = (x_0, y_0, z_0)$ a um plano π

Sejam $P_0 = (x_0, y_0, z_0)$ um ponto qualquer e $\pi : ax + by + cz + d = 0$ um plano. A distância de P_0 a π é definida como sendo a distância de P_0 até o ponto de π mais próximo de P_0.

Dado um ponto $P_1 = (x_1, y_1, z_1)$ de π, podemos decompor o vetor $\overrightarrow{P_1P_0}$ em duas parcelas, uma na direção do vetor normal de π, $N = (a, b, c)$ e outra perpendicular a ele. A componente na direção do vetor N é a projeção ortogonal de $\overrightarrow{P_1P_0}$ em N. Como vemos na Figura 4.26, a distância de P_0 a π é igual à norma da projeção, ou seja,

$$\text{dist}(P_0, \pi) = ||\text{proj}_N \overrightarrow{P_1P_0}\,||\,.$$

Mas, pela Proposição 3.4 na página 173, temos que

$$||\text{proj}_N \overrightarrow{P_1P_0}\,|| = \left\| \left(\frac{\overrightarrow{P_1P_0} \cdot N}{||N||^2} \right) N \right\| = \frac{|\,\overrightarrow{P_1P_0} \cdot N|}{||N||}\,.$$

O que prova o resultado seguinte.

Cópia Digital

Cópia Digital

Proposição 4.4. *Sejam $P_0 = (x_0, y_0, z_0)$ um ponto qualquer e $\pi: \ ax + by + cz + d = 0$ um plano. A distância de P_0 a π é dada por*

$$\text{dist}(P_0, \pi) = ||\text{proj}_N \overrightarrow{P_1P_0}\,|| = \frac{|\overrightarrow{P_1P_0} \cdot N|}{||N||},$$

em que $N = (a, b, c)$ e $P_1 = (x_1, y_1, z_1)$ é um ponto de π (isto é, um ponto que satisfaz a equação de π).

Exemplo 4.11. Calcular a distância entre o ponto $P_0 = (1, 2, 3)$ ao plano

$$\pi : x - 2y + z - 1 = 0.$$

Fazendo $z = 0$ e $y = 0$ na equação de π, obtemos $x = 1$. Assim, o ponto $P_1 = (1, 0, 0)$ pertence a π.

$$\overrightarrow{P_1P_0} = (1 - 1, 2 - 0, 3 - 0) = (0, 2, 3)$$

e

$$N = (1, -2, 1)\,.$$

Assim,

$$\text{dist}(P_0, \pi) = ||\text{proj}_N \overrightarrow{P_1P_0}\,|| = \frac{|\overrightarrow{P_1P_0} \cdot N|}{||N||} = \frac{|0 \cdot 1 + 2(-2) + 3 \cdot 1|}{\sqrt{1^2 + (-2)^2 + 1^2}} = \frac{|-1|}{\sqrt{6}} = \frac{1}{\sqrt{6}}\,.$$

Cópia Digital

Distância de Um Ponto a Uma Reta

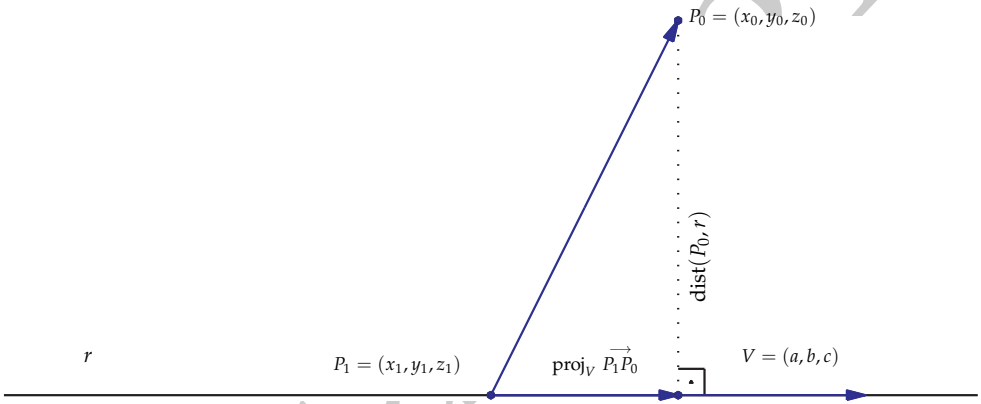

Figura 4.27. Distância de um ponto $P_0 = (x_0, y_0, z_0)$ a uma reta r

Sejam $P_0 = (x_0, y_0, z_0)$ um ponto qualquer e r uma reta. A distância de P_0 a r é definida como a distância de P_0 ao ponto de r mais próximo de P_0.

Dado um ponto qualquer $P_1 = (x_1, y_1, z_1)$ de r podemos decompor o vetor $\overrightarrow{P_1P_0}$ em duas parcelas, uma na direção do vetor diretor V de r e outra perpendicular a ele. A componente na direção do vetor V é a projeção ortogonal de $\overrightarrow{P_1P_0}$ em V. Como vemos na Figura 4.27,

$$(\text{dist}(P_0, r))^2 + ||\text{proj}_V \overrightarrow{P_1P_0}||^2 = ||\overrightarrow{P_1P_0}||^2,$$

ou seja,

$$(\text{dist}(P_0, r))^2 = ||\overrightarrow{P_1P_0}||^2 - ||\text{proj}_V \overrightarrow{P_1P_0}||^2. \tag{4.10}$$

Cópia Digital

Cópia digital

Mas, pela Proposição 3.4 na página 173, temos que

$$||\text{proj}_V \overrightarrow{P_1P_0}\,||^2 = \left\| \left(\frac{\overrightarrow{P_1P_0} \cdot V}{||V||^2} \right) V \right\|^2 = \frac{(\overrightarrow{P_1P_0} \cdot V)^2}{||V||^2}.$$

Substituindo esta expressão em (4.10) e usando a definição do produto escalar na página 166 e da norma do produto vetorial na página 180 obtemos

$$\begin{aligned}
(\text{dist}(P_0, r))^2 &= ||\,\overrightarrow{P_1P_0}\,||^2 - \frac{(\overrightarrow{P_1P_0} \cdot V)^2}{||V||^2} = \frac{||\,\overrightarrow{P_1P_0}\,||^2||V||^2 - (\overrightarrow{P_1P_0} \cdot V)^2}{||V||^2} \\
&= \frac{||\,\overrightarrow{P_1P_0}\,||^2||V||^2 - ||\,\overrightarrow{P_1P_0}\,||^2||V||^2 \cos^2\theta}{||V||^2} \\
&= \frac{||\,\overrightarrow{P_1P_0}\,||^2||V||^2 \text{sen}^2\theta}{||V||^2} = \frac{||\,\overrightarrow{P_1P_0} \times V||^2}{||V||^2}.
\end{aligned}$$

Isto prova o resultado seguinte.

Proposição 4.5. *Sejam $P_0 = (x_0, y_0, z_0)$ um ponto qualquer e*

$$r : \begin{cases} x = x_1 + t\,a \\ y = y_1 + t\,b \\ z = z_1 + t\,c \end{cases} \quad \textit{para todo } t \in \mathbb{R}$$

uma reta. A distância de P_0 a r é dada por

$$\text{dist}(P_0, r) = \frac{||\,\overrightarrow{P_1P_0} \times V||}{||V||}.$$

em que $V = (a, b, c)$ é um vetor diretor e $P_1 = (x_1, y_1, z_1)$ é um ponto da reta r.

Exemplo 4.12. Calcular a distância do ponto $P_0 = (1, -1, 2)$ à reta

$$r : \begin{cases} x &= 1 + 2\,t \\ y &= -t \\ z &= 2 - 3\,t \end{cases} \quad \text{para todo } t \in \mathbb{R}.$$

Um vetor diretor da reta r é $V = (2, -1, -3)$ e um ponto de r é $P_1 = (1, 0, 2)$. Assim,

$$\overrightarrow{P_1P_0} = (1 - 1, -1 - 0, 2 - 2) = (0, -1, 0)\,,$$

$$\overrightarrow{P_1P_0} \times V = (3, 0, 2)\,,$$

$$||\,\overrightarrow{P_1P_0} \times V|| = \sqrt{13} \text{ e } ||V|| = \sqrt{14}\,.$$

Portanto,

$$\text{dist}(P_0, r) = \frac{||\,\overrightarrow{P_1P_0} \times V||}{||V||} = \sqrt{\frac{13}{14}}\,.$$

Cópia Digital

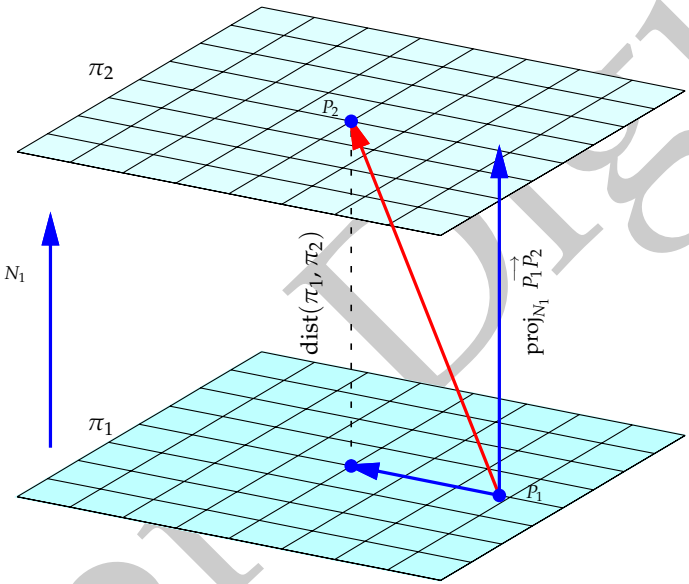

Figura 4.28. Distância entre dois planos

Cópia Digital

Distância entre Dois Planos

Sejam dois planos π_1 e π_2 quaisquer. A distância entre π_1 e π_2 é definida como a menor distância entre dois pontos, um de π_1 e outro de π_2.

Se os seus vetores normais **não** são paralelos, então os planos são concorrentes e neste caso a distância entre eles é igual à zero. Se os seus vetores normais são paralelos, então os planos são paralelos (ou coincidentes) e a distância entre π_1 e π_2 é igual à distância entre um ponto de um deles, por exemplo P_2 de π_2, e o ponto de π_1, mais próximo de P_2 (Figura 4.28). Mas, esta distância é igual à distância de P_2 a π_1. Vamos ver isto em um exemplo.

Exemplo 4.13. Os planos $\pi_1 : x + 2y - 2z - 3 = 0$ e $\pi_2 : 2x + 4y - 4z - 7 = 0$ são paralelos, pois os seus vetores normais $N_1 = (1, 2, -2)$ e $N_2 = (2, 4, -4)$ são paralelos (um é múltiplo escalar do outro). Vamos encontrar a distância entre eles.

Vamos encontrar dois pontos quaisquer de cada um deles. Fazendo $z = 0$ e $y = 0$ em ambas as equações obtemos $x_1 = 3$ e $x_2 = 7/2$. Assim, $P_1 = (3, 0, 0)$ pertence a π_1 e $P_2 = (7/2, 0, 0)$ pertence a π_2. Portanto, pela Proposição 4.4 temos que

$$\begin{aligned}
\text{dist}(\pi_1, \pi_2) &= \text{dist}(\pi_1, P_2) = ||\text{proj}_{N_1} \overrightarrow{P_1P_2}\,|| = \frac{|\,\overrightarrow{P_1P_2} \cdot N_1|}{||N_1||} \\
&= \frac{|(7/2 - 3, 0 - 0, 0 - 0) \cdot (1, 2, -2)|}{\sqrt{1^2 + 2^2 + (-2)^2}} = \frac{|(1/2) \cdot 1 + 0 \cdot 2 + 0(-2)|}{\sqrt{9}} = \frac{1}{6}\,.
\end{aligned}$$

Distância entre Duas Retas

Sejam r_1 e r_2 duas retas quaisquer. A distância entre r_1 e r_2 é definida como a menor distância entre dois pontos, um de r_1 e outro de r_2.

Cópia Digital

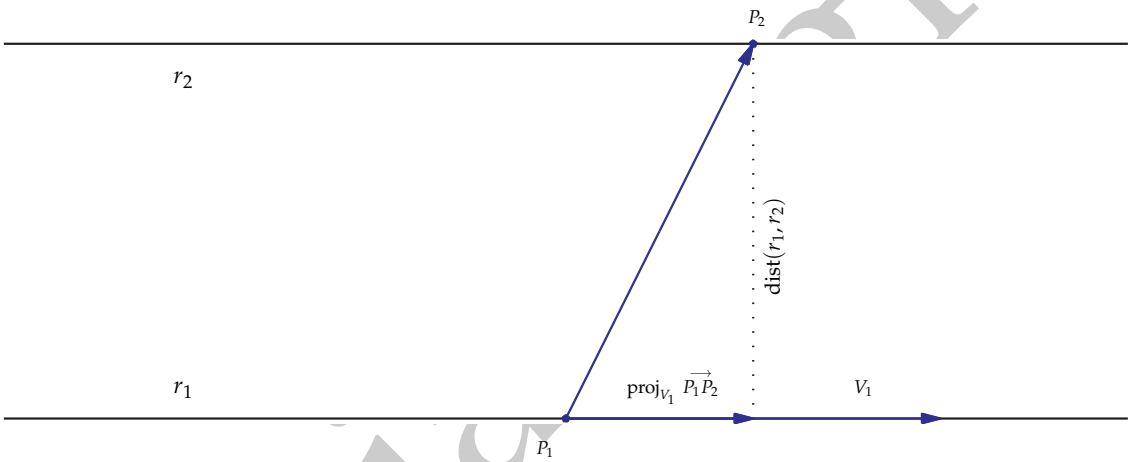

Figura 4.29. Distância entre duas retas paralelas

Cópia Digital

Para calcular a distância entre duas retas, vamos dividir em dois casos:

(a) Se os **vetores diretores são paralelos**, então as retas r_1 e r_2 são paralelas (ou coincidentes). Neste caso, a distância entre elas é igual à distância entre um ponto de r_2 e a reta r_1, ou vice-versa, entre um ponto de r_1 e a reta r_2 (Figura 4.29). Assim, pela Proposição 4.5 na página 261, temos que

$$\text{dist}(r_1, r_2) = \text{dist}(P_1, r_2) = \frac{||\overrightarrow{P_1P_2} \times V_2||}{||V_2||}, \tag{4.11}$$

em que P_1 e P_2 são pontos de r_1 e r_2 e V_1 e V_2 são vetores diretores de r_1 e r_2, respectivamente.

Cópia Digital

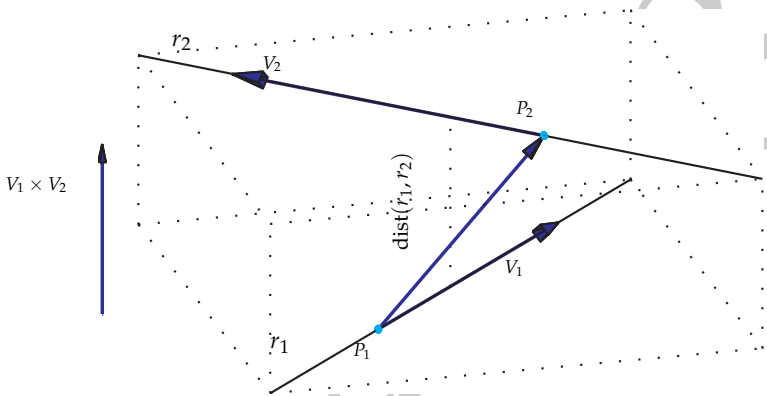

Figura 4.30. Distância entre duas retas reversas

Cópia Digital

(b) Se **os vetores diretores não são paralelos**, então elas são reversas ou concorrentes. Os dois casos podem ser resolvidos da mesma forma. Estas retas definem dois planos paralelos (que podem ser coincidentes, no caso em que elas são concorrentes). Um é o plano que contém r_1 e é paralelo a r_2, vamos chamá-lo de π_1. O outro, contém r_2 e é paralelo a r_1, π_2. O vetor $N = V_1 \times V_2$, é normal (ou perpendicular) a ambos os planos, em que V_1 e V_2 são os vetores diretores de r_1 e r_2 respectivamente. Assim, a distância entre as retas é igual à distância entre estes dois planos (Figura 4.30), ou seja,

$$\text{dist}(r_1, r_2) = \text{dist}(\pi_1, \pi_2) = \text{dist}(\pi_1, P_2) = \frac{|\overrightarrow{P_1P_2} \cdot N|}{||N||} = \frac{|\overrightarrow{P_1P_2} \cdot (V_1 \times V_2)|}{||V_1 \times V_2||}, \tag{4.12}$$

em que P_1 e P_2 são pontos de r_1 e r_2 e V_1 e V_2 são vetores diretores de r_1 e r_2, respectivamente. Observe que se as retas são concorrentes a distância entre elas é zero, pois os vetores $\overrightarrow{P_1P_2}$, V_1 e V_2 são coplanares e $\overrightarrow{P_1P_2} \cdot (V_1 \times V_2) = 0$ (Corolário 3.9 na página 195).

Exemplo 4.14. Vamos determinar a distância entre as retas

$$r_1 : \frac{x-1}{4} = \frac{y+1}{-2} = \frac{z-2}{-6}.$$

e

$$r_2 : \begin{cases} x &= 1 + 2t \\ y &= -t \\ z &= 2 - 3t \end{cases} \quad \text{para todo } t \in \mathbb{R}.$$

As retas são paralelas, pois seus vetores diretores $V_1 = (4, -2, -6)$ e $V_2 = (2, -1, -3)$ (Exemplo 4.5 na página 235) são paralelos (um é um múltiplo escalar do outro, ou ainda as componentes correspondentes são proporcionais). Além disso,

Cópia Digital

o ponto $P_1 = (1, -1, 2)$ pertence à reta r_1. Como dissemos acima, a distância de r_1 a r_2 é igual à distância entre um ponto de r_2 e a reta r_1 (Figura 4.29). Assim, pela Proposição 4.5 na página 261, temos que

$$\text{dist}(r_1, r_2) = \text{dist}(P_1, r_2) = \frac{||\overrightarrow{P_1P_2} \times V_2||}{||V_2||} = \sqrt{\frac{13}{14}}\,.$$

As contas são as mesmas do Exemplo 4.12 na página 262.

Exemplo 4.15. Determinar a distância entre as retas

$$r_1 : \frac{x+1}{3} = \frac{y-1}{2} = z\,.$$

e

$$r_2 : \begin{cases} x &= t \\ y &= 2\,t \\ z &= 1-t \end{cases} \quad \text{para todo } t \in \mathbb{R}.$$

As retas r_1 e r_2 são paralelas aos vetores $V_1 = (3, 2, 1)$ e $V_2 = (1, 2, -1)$ e passam pelos pontos $P_1 = (-1, 1, 0)$ e $P_2 = (0, 0, 1)$, respectivamente. As retas não são paralelas, pois seus vetores diretores não são paralelos (observe que a 1ª componente de V_1 é 3 vezes a 1ª componente de V_2, mas as 2ª's componentes são iguais). Logo,

$$\overrightarrow{P_1P_2} = (0-(-1), 0-1, 1-0) = (1, -1, 1)\,.$$

Um vetor perpendicular a ambas as retas é

$$N = V_1 \times V_2 = (-4, 4, 4)\,.$$

Cópia Digital

Este vetor é normal aos planos π_1 (que contém r_1 e é paralelo a r_2) e π_2 (que contém r_2 e é paralelo a r_1) (veja a Figura 4.30). Assim,

$$\begin{aligned}\text{dist}(r_1, r_2) &= \text{dist}(\pi_1, \pi_2) = \text{dist}(\pi_1, P_2) = \frac{|\overrightarrow{P_1P_2} \cdot N|}{||N||} \\ &= \frac{|1(-4) + (-1) \cdot 4 + 1 \cdot 4|}{\sqrt{(-4)^2 + 4^2 + 4^2}} = \frac{|-4|}{4\sqrt{3}} = \frac{1}{\sqrt{3}}.\end{aligned}$$

Cópia Digital

Exercícios Numéricos (respostas na página 558)

4.3.1. Considere os vetores $V = \vec{i} + 3\vec{j} + 2\vec{k}$, $W = 2\vec{i} - \vec{j} + \vec{k}$ e $U = \vec{i} - 2\vec{j}$. Seja π um plano paralelo aos vetores W e U e r uma reta perpendicular ao plano π. Ache a projeção ortogonal do vetor V sobre a reta r, ou seja, a projeção ortogonal de V sobre o vetor diretor da reta r.

4.3.2. Encontrar o ângulo entre o plano $2x - y + z = 0$ e o plano que passa pelo ponto $P = (1,2,3)$ e é perpendicular ao vetor $\vec{i} - 2\vec{j} + \vec{k}$.

4.3.3. Seja π_1 o plano que passa pelos pontos $A = (1,1,1)$, $B = (1,0,1)$, $C = (1,1,0)$ e π_2 o plano que passa pelos pontos $P = (0,0,1)$ e $Q = (0,0,0)$ e é paralelo ao vetor $\vec{i} + \vec{j}$. Ache o ângulo entre π_1 e π_2.

4.3.4. Ache todas as retas que passam pelo ponto $(1,-2,3)$ e que formam ângulos de 45° e 60° com os eixos x e y respectivamente.

4.3.5. Obtenha os vértices B e C do triângulo equilátero ABC, sendo $A = (1,1,0)$ e sabendo que o lado BC está contido na reta $r : (x,y,z) = t\,(0,1,-1)$. (Sugestão: Determine os pontos P_r da reta r tais que $\overrightarrow{P_rA}$ faz ângulo de 60° e 120° com o vetor diretor da reta r)

4.3.6. Seja π o plano que passa pela origem e é perpendicular à reta que une os pontos $A = (1,0,0)$ e $B = (0,1,0)$. Encontre a distância do ponto $C = (1,0,1)$ ao plano π.

4.3.7. Seja r_1 a reta que passa pelos pontos $A = (1,0,0)$ e $B = (0,2,0)$, e r_2 a reta

$$x - 2 = \frac{y-3}{2} = \frac{z-4}{3}.$$

(a) Encontre as equações da reta perpendicular às retas r_1 e r_2;

(b) Calcule a distância entre r_1 e r_2.

4.3.8. Dados $A = (0,2,1)$, $r : X = (0,2,-2) + t\,(1,-1,2)$, ache os pontos de r que distam $\sqrt{3}$ de A. A distância do ponto A à reta r é maior, menor ou igual à $\sqrt{3}$? Por que?

4.3.9. Dada a reta $r : X = (1,0,0) + t\,(1,1,1)$ e os pontos $A = (1,1,1)$ e $B = (0,0,1)$, ache o ponto de r equidistante de A e B.

Cópia Digital

4.3.10. Encontre a equação do lugar geométrico dos pontos equidistantes de $A = (1, -1, 2)$ e $B = (4, 3, 1)$. Este plano passa pelo ponto médio de AB? Ele é perpendicular ao segmento AB?

4.3.11. Ache as equações dos planos que são perpendiculares ao vetor $(2, 2, 2)$ e que distam $\sqrt{3}$ do ponto $(1, 1, 1)$.

4.3.12. Determine os planos que contém a reta

$$r : \begin{cases} x - 2y + 2z = 0 \\ 3x - 5y + 7z = 0 \end{cases}$$

e formam com o plano $\pi_1 : x + z = 0$ um ângulo de 60°.

4.3.13. (a) Verifique que a reta $r : (x, y, z) = (1, 0, 1) + t(1, -1, 0)$ é paralela ao plano

$$\pi : x + y + z = 0.$$

(b) Calcule a distância de r a π.

(c) Existem retas contidas no plano π, que são reversas à reta r e distam 2 desta?

4.3.14. (a) Determine a equação do plano π_1 que passa por $A = (10/3, 1, -1)$, $B = (1, 9/2, -1)$ e $C = (1, -1, 5/6)$.

(b) Determine a equação do plano π_2 que passa por $D = (-1, 4, -1)$, $E = (3/2, -1, 10)$ e é paralelo ao eixo z.

(c) Escreva equações paramétricas para a reta r interseção dos planos π_1 e π_2.

(d) Faça um esboço dos planos π_1, π_2 e da reta r no primeiro octante.

(e) Qual o ângulo entre os planos π_1 e π_2?

(f) Qual o ponto P de π_1 que está mais próximo da origem? (Sugestão: este ponto é tal que $\overrightarrow{OP}$ é ortogonal ao plano π_1.)

(g) Qual a área do triângulo ABC?

Exercícios Teóricos

Cópia Digital

4.3.15. Prove que o lugar geométrico dos pontos do espaço que equidistam de dois pontos distintos $A = (x_1, y_1, z_1)$ e $B = (x_2, y_2, z_2)$ é um plano que passa pelo ponto médio do segmento AB e é perpendicular a ele. Esse plano é chamado **plano mediador** do segmento AB.

4.3.16. Mostre que a distância de um ponto $P_0 = (x_0, y_0, z_0)$ a um plano $\pi : ax + by + cz + d = 0$ é

$$\operatorname{dist}(P_0, \pi) = \frac{|ax_0 + by_0 + cz_0 + d|}{\sqrt{a^2 + b^2 + c^2}}.$$

4.3.17. Mostre que a distância entre dois planos paralelos $\pi_1 : ax + by + cz + d_1 = 0$ e $\pi_2 : ax + by + cz + d_2 = 0$ é

$$\operatorname{dist}(\pi_1, \pi_2) = \frac{|d_2 - d_1|}{\sqrt{a^2 + b^2 + c^2}}.$$

4.3.18. Mostre que a distância entre duas retas não paralelas $r_1 : (x, y, z) = (x_1 + ta_1, y_1 + tb_1, z_1 + tc_1)$ e $r_2 : (x, y, z) = (x_2 + ta_2, y_2 + tb_2, z_2 + tc_2)$ é

$$\frac{\left|\det\begin{bmatrix} x_2 - x_1 & y_2 - y_1 & z_2 - z_1 \\ a_1 & b_1 & c_1 \\ a_2 & b_2 & c_2 \end{bmatrix}\right|}{\sqrt{\left(\det\begin{bmatrix} b_1 & c_1 \\ b_2 & c_2 \end{bmatrix}\right)^2 + \left(\det\begin{bmatrix} a_1 & c_1 \\ a_2 & c_2 \end{bmatrix}\right)^2 + \left(\det\begin{bmatrix} a_1 & b_1 \\ a_2 & b_2 \end{bmatrix}\right)^2}}$$

Cópia Digital

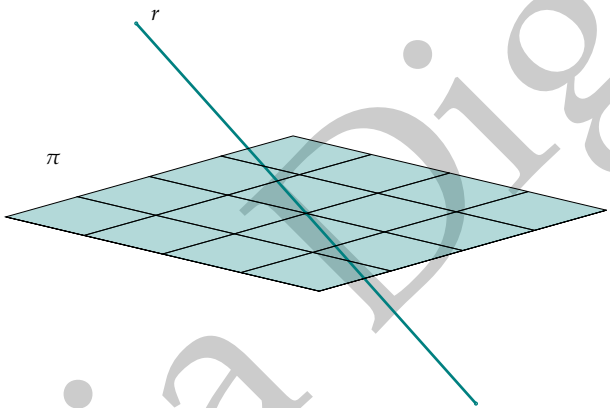

Figura 4.31. Reta e plano concorrentes

Cópia Digital

4.3.19. O ângulo entre uma reta r que tem vetor diretor $V = (a_r, b_r, c_r)$ e um plano π que tem vetor normal $N = (a_\pi, b_\pi, c_\pi)$ é definido pelo complementar do ângulo entre uma reta perpendicular ao plano π e a reta r. Mostre que

$$\operatorname{sen}(r, \pi) = \frac{|N \cdot V|}{||N||||V||}.$$

4.3.20.

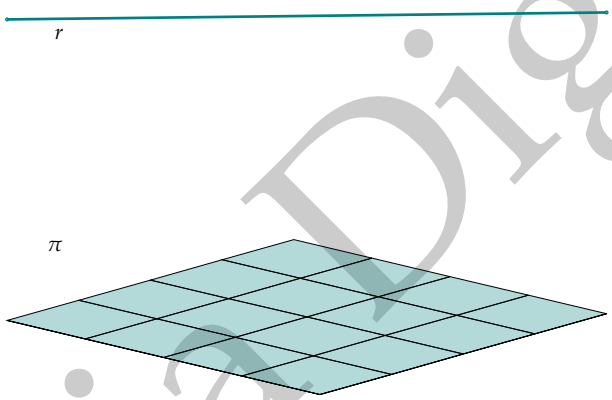

Figura 4.32. Reta e plano paralelos

A distância entre uma reta r que passa por um ponto $P_0 = (x_0, y_0, z_0)$ e tem vetor diretor $V = (a_r, b_r, c_r)$ e um plano $\pi : a_\pi x + b_\pi y + c_\pi z + d_\pi = 0$ é definida como a menor distância entre dois pontos um de r e outro de π. Se o vetor diretor da reta r, $V = (a_r, b_r, c_r)$, não é ortogonal ao vetor normal do plano π, $N = (a_\pi, b_\pi, c_\pi)$, então a reta e o plano são concorrentes e a distância entre eles é igual à zero, caso contrário a distância é igual à distância de uma ponto da reta r ao plano π. Mostre que

$$\operatorname{dist}(r, \pi) = \begin{cases} \dfrac{|a_\pi x_0 + b_\pi y_0 + c_\pi z_0 + d_\pi|}{\sqrt{a_\pi^2 + b_\pi^2 + c_\pi^2}}, & \text{se } V \cdot N = 0 \\ 0, & \text{caso contrário} \end{cases}$$

Cópia Digital

Teste do Capítulo

1. Ache os pontos do plano $\pi : y = x$ que equidistam dos pontos $A = (1,1,0)$ e $B = (0,1,1)$.

2. Determine $m, n \in \mathbb{R}$ para que a reta $(x,y,z) = (n,2,0) + t(2,m,m)$ esteja contida no plano

$$\pi : x - 3y + z = 1.$$

3. (a) Encontre a equação do plano π que passa pelos pontos $A = (0,0,-1)$, $B = (0,1,0)$ e $C = (1,0,1)$.

(b) Encontre a distância da origem ao plano π.

4. (a) Mostre que os planos $x - y = 0$ e $y - z = 1$ se interceptam segundo uma reta r.

(b) Ache a equação do plano que passa pelo ponto $A = (1,0,-1)$ e é perpendicular à reta r.

Cópia Digital

Cópia Digital

5

Espaços $\mathbb{R}^n$

5.1 Independência Linear

Já vimos que os vetores no plano são identificados com pares ordenados de números reais e que vetores no espaço são identificados com ternos ordenados de números reais. Muito do que estudamos sobre vetores no plano e no espaço pode ser estendido para n-uplas de números reais, em que n pode ser um número inteiro positivo.

5.1.1 Os Espaços $\mathbb{R}^n$

Cópia Digital

Definição 5.1. Para cada inteiro positivo n, o **espaço (vetorial)** $\mathbb{R}^n$ é definido pelo conjunto de todas as n-uplas ordenadas $X = (x_1, \ldots, x_n)$ de números reais.

O conjunto $\mathbb{R}^1$ é simplesmente o conjunto dos números reais. O conjunto $\mathbb{R}^2$ é o conjunto dos pares de números reais e o $\mathbb{R}^3$ é o conjunto dos ternos de números reais.

No $\mathbb{R}^3$ o terno de números (x_1, x_2, x_3) pode ser interpretado geometricamente de duas maneiras: pode ser visto como um ponto, neste caso x_1, x_2 e x_3 são as coordenadas do ponto (Figura 5.1), ou como um vetor, neste caso x_1, x_2 e x_3 são as componentes do vetor (Figura 5.2). Também no $\mathbb{R}^n$ uma n-upla pode ser pensada como um vetor ou como um ponto. Por exemplo, a quíntupla $X = (1, -2, 3, 5, 4)$ pode ser pensada como um ponto no $\mathbb{R}^5$, quando consideramos X como um elemento do conjunto $\mathbb{R}^5$, ou como um vetor do $\mathbb{R}^5$, quando fazemos operações com X, como as que iremos definir adiante. Vamos chamar os elementos do $\mathbb{R}^n$ de **pontos** ou de **vetores** dependendo da situação.

Dois vetores $V = (v_1, \ldots, v_n)$ e $W = (w_1, \ldots, w_n)$ no $\mathbb{R}^n$ são considerados **iguais** se $v_1 = w_1, \ldots, v_n = w_n$. As operações de soma de vetores e multiplicação de vetor por escalar no $\mathbb{R}^n$ são definidas de maneira análoga ao que fizemos no plano e no espaço.

Cópia Digital

Definição 5.2. (a) A **soma** de dois vetores $V = (v_1, \ldots, v_n)$ e $W = (w_1, \ldots, w_n)$ de $\mathbb{R}^n$ é definida por

$$V + W = (v_1 + w_1, \ldots, v_n + w_n); \tag{5.1}$$

(b) A **multiplicação** de um vetor $V = (v_1, \ldots, v_n)$ do $\mathbb{R}^n$ por um escalar α é definida por

$$\alpha\, V = (\alpha\, v_1, \ldots, \alpha\, v_n). \tag{5.2}$$

O **vetor nulo** de $\mathbb{R}^n$ é denotado por $\bar{0}$ e é definido por $\bar{0} = (0, \ldots, 0)$. Se $V = (v_1, \ldots, v_n)$ é um vetor do $\mathbb{R}^n$, então o **simétrico de** V é denotado por $-V$ e é definido por $-V = (-v_1, \ldots, -v_n)$. A **diferença** de dois vetores no $\mathbb{R}^n$ é definida por $V - W = V + (-W)$. Se V e W são vetores do $\mathbb{R}^n$ tais que $W = \alpha V$, para algum escalar α, então dizemos que W é um **múltiplo escalar** de V.

Um vetor $V = (v_1, \ldots, v_n)$ de $\mathbb{R}^n$ pode também ser escrito na notação matricial como uma **matriz linha** ou como uma **matriz coluna**:

$$V = \begin{bmatrix} v_1 \\ \vdots \\ v_n \end{bmatrix} \quad \text{ou} \quad V = \begin{bmatrix} v_1 & \ldots & v_n \end{bmatrix}.$$

Estas notações podem ser justificadas pelo fato de que as operações matriciais

$$V + W = \begin{bmatrix} v_1 \\ \vdots \\ v_n \end{bmatrix} + \begin{bmatrix} w_1 \\ \vdots \\ w_n \end{bmatrix} = \begin{bmatrix} v_1 + w_1 \\ \vdots \\ v_n + w_n \end{bmatrix}, \quad \alpha V = \alpha \begin{bmatrix} v_1 \\ \vdots \\ v_n \end{bmatrix} = \begin{bmatrix} \alpha v_1 \\ \vdots \\ \alpha v_n \end{bmatrix}$$

Cópia Digital

ou

$$V + W = \begin{bmatrix} v_1 & \dots & v_n \end{bmatrix} + \begin{bmatrix} w_1 & \dots & w_n \end{bmatrix} = \begin{bmatrix} v_1 + w_1 & \dots & v_n + w_n \end{bmatrix},$$

$$\alpha V = \alpha \begin{bmatrix} v_1 & \dots & v_n \end{bmatrix} = \begin{bmatrix} \alpha v_1 & \dots & \alpha v_n \end{bmatrix}$$

produzem os mesmos resultados que as operações vetoriais

$$V + W = (v_1, \dots, v_n) + (w_1, \dots, w_n) = (v_1 + w_1, \dots, v_n + w_n)$$

$$\alpha V = \alpha(v_1, \dots, v_n) = (\alpha v_1, \dots, \alpha v_n).$$

No teorema seguinte enunciamos as propriedades mais importantes da soma de vetores e multiplicação de vetores por escalar no $\mathbb{R}^n$.

Teorema 5.1. *Sejam $U = (u_1, \dots, u_n)$, $V = (v_1, \dots, v_n)$ e $W = (w_1, \dots, w_n)$ vetores de $\mathbb{R}^n$ e α e β escalares. São válidas as seguintes propriedades:*

(a) $U + V = V + U$;

(b) $(U + V) + W = U + (V + W)$;

(c) $U + \bar{0} = U$;

(d) $U + (-U) = \bar{0}$;

(e) $\alpha(\beta U) = (\alpha\beta)U$;

(f) $\alpha(U + V) = \alpha U + \alpha V$;

(g) $(\alpha + \beta)U = \alpha U + \beta U$;

(h) $1U = U$.

Demonstração. Segue diretamente das propriedades da álgebra matricial (Teorema 1.1 na página 9). ■

Versão Digital

O conceito de vetores pode ser generalizado ainda mais. Um conjunto não vazio onde estão definidas as operações de soma e multiplicação por escalar é chamado **espaço vetorial** se satisfaz as oito propriedades do Teorema 5.1 (ver por exemplo [31]).

5.1.2 Combinação Linear

Uma combinação linear de vetores $V_1, \ldots, V_k$, é simplesmente uma soma de múltiplos escalares de $V_1, \ldots, V_k$.

Definição 5.3. Um vetor $V \in \mathbb{R}^n$ é uma **combinação linear** dos vetores $V_1, \ldots, V_k \in \mathbb{R}^n$, se existem escalares $x_1, \ldots, x_k$ que satisfazem a equação

$$x_1 V_1 + x_2 V_2 + \ldots + x_k V_k = V \tag{5.3}$$

ou seja, se a equação vetorial (5.3) possui solução. Neste caso, dizemos também que V pode ser escrito como uma combinação linear de $V_1, \ldots, V_k$.

Se $k = 1$, então a equação (5.3) se reduz a $x_1 V_1 = V$, ou seja, V é uma combinação linear de V_1 se, e somente se, V é um múltiplo escalar de V_1.

Cópia Digital

Exemplo 5.1. Sejam $V_1 = (1,0,0)$ e $V_2 = (1,1,0)$, vetores de $\mathbb{R}^3$. O vetor $V = (2,3,2)$ **não** é uma combinação linear de V_1 e V_2, pois a equação

$$x_1V_1 + x_2V_2 = V, \tag{5.4}$$

que pode ser escrita como

$$x_1(1,0,0) + x_2(1,1,0) = (2,3,2),$$

ou ainda,

$$(x_1 + x_2, x_2, 0) = (2,3,2),$$

é equivalente ao sistema

$$\left\{\begin{array}{rcrcl} x_1 & + & x_2 & = & 2 \\ & & x_2 & = & 3 \\ & & 0 & = & 2 \end{array}\right.$$

que **não** possui solução.

Exemplo 5.2. O vetor $V = (2,3,0)$ é uma combinação linear de $V_1 = (1,0,0)$ e $V_2 = (1,1,0)$, pois a equação

$$x_1V_1 + x_2V_2 = V \tag{5.5}$$

ou

$$x_1(1,0,0) + x_2(1,1,0) = (2,3,0)$$

ou ainda,

$$(x_1 + x_2, x_2, 0) = (2,3,0),$$

é equivalente ao sistema

$$\left\{\begin{array}{rcrcl} x_1 & + & x_2 & = & 2 \\ & & x_2 & = & 3 \\ & & 0 & = & 0 \end{array}\right.$$

que possui solução.

Cópia Digital

Exemplo 5.3. O vetor nulo $\bar{0}$ é sempre combinação linear de quaisquer vetores $V_1, \ldots, V_k$, pois

$$\bar{0} = 0V_1 + \ldots + 0V_k.$$

Exemplo 5.4. Todo vetor $V = (a, b, c)$ de $\mathbb{R}^3$ é uma combinação linear de

$$\vec{i} = (1,0,0), \quad \vec{j} = (0,1,0) \quad \text{e} \quad \vec{k} = (0,0,1).$$

Pois,

$$(a,b,c) = a(1,0,0) + b(0,1,0) + c(0,0,1) = a\vec{i} + b\vec{j} + c\vec{k}.$$

Cópia Digital

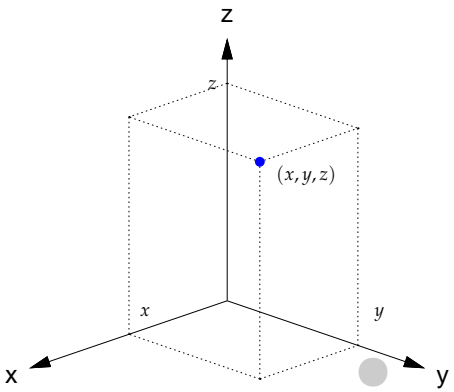

Figura 5.1. Ponto $(x, y, z) \in \mathbb{R}^3$

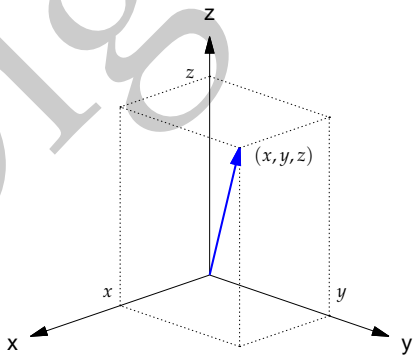

Figura 5.2. Vetor $(x, y, z) \in \mathbb{R}^3$

Cópia Digital

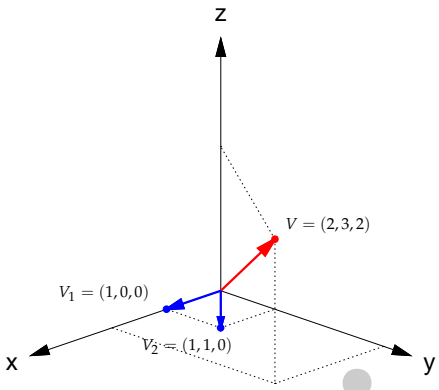

Figura 5.3. O vetor V **não** é combinação linear de V_1 e V_2

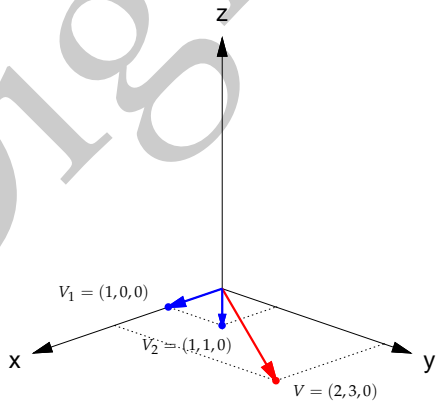

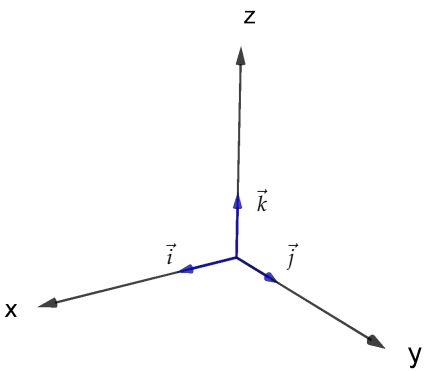

Figura 5.5. Vetores $\vec{i}$, $\vec{j}$ e $\vec{k}$

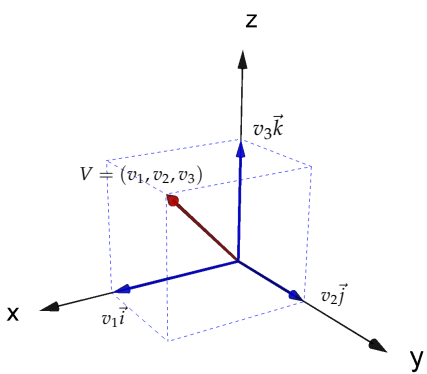

Figura 5.6. $V = v_1\vec{i} + v_2\vec{j} + v_3\vec{k}$

Figura 5.4. O vetor V é combinação linear de V_1 e V_2

Cópia Digital

Cópia Digital

Para verificarmos se um vetor B é combinação linear de um conjunto de vetores $\{A_1, \ldots, A_n\}$, escrevemos a equação vetorial

$$x_1 A_1 + x_2 A_2 + \ldots + x_n A_n = B\,, \tag{5.6}$$

e verificamos se ela tem solução. Se $A_1, \ldots, A_n$ são vetores de $\mathbb{R}^m$, a equação (5.6), pode ser escrita como

$$x_1 \begin{bmatrix} a_{11} \\ \vdots \\ a_{m1} \end{bmatrix} + \ldots + x_n \begin{bmatrix} a_{1n} \\ \vdots \\ a_{mn} \end{bmatrix} = \begin{bmatrix} b_1 \\ \vdots \\ b_m \end{bmatrix}$$

que é equivalente ao sistema linear

$$AX = B,$$

em que as colunas de A são os vetores A_i escritos como matrizes colunas, ou seja, $A = [A_1 \ldots A_n]$ e $X = \begin{bmatrix} x_1 \\ \vdots \\ x_n \end{bmatrix}$. Isto prova o seguinte resultado.

Proposição 5.2. *Sejam A uma matriz $m \times n$ e B uma matriz $m \times 1$. O vetor B é combinação linear das colunas de A se, e somente se, o sistema $AX = B$ tem solução.*

Cópia Digital

5.1.3 Independência Linear

Definição 5.4. Dizemos que um conjunto $\mathcal{S} = \{V_1, \ldots, V_k\}$ de vetores de $\mathbb{R}^n$ é **linearmente independente (LI)** se a equação vetorial

$$x_1 V_1 + x_2 V_2 + \ldots + x_k V_k = \bar{0} \tag{5.7}$$

só possui a solução trivial, ou seja, se a única forma de escrever o vetor nulo como combinação linear dos vetores $V_1, \ldots, V_k$ é aquela em que todos os escalares são iguais a zero. Caso contrário, isto é, se (5.7) possui solução **não** trivial, dizemos que o conjunto $\mathcal{S}$ é **linearmente dependente (LD).**

Exemplo 5.5. Um conjunto finito de vetores de $\mathbb{R}^n$ que contém o vetor nulo é LD, pois se $\{V_1, \ldots, V_k\}$ é tal que $V_j = \bar{0}$, para algum j, então

$$0V_1 + \ldots + 0V_{j-1} + 1V_j + 0V_{j+1} + \ldots + 0V_k = \bar{0}.$$

Exemplo 5.6. Um conjunto formado por um único vetor, $\{V_1\}$, **não nulo** é LI, pois $x_1 V_1 = \bar{0}$ é equivalente a $x_1 = 0$ ou $V_1 = \bar{0}$. Mas, $V_1 \neq \bar{0}$; portanto $x_1 = 0$.

Exemplo 5.7. Se $\{V_1, \ldots, V_k\}$ é um conjunto de vetores LD, então qualquer conjunto finito de vetores que contenha $V_1, \ldots, V_k$ é também LD, pois a equação

$$x_1 V_1 + \ldots + x_k V_k + 0\, W_1 + \ldots + 0\, W_m = \bar{0}$$

admite solução não trivial.

Cópia Digital

Exemplo 5.8. Um conjunto formado por dois vetores de $\mathbb{R}^n$, $\{V_1, V_2\}$ é LD se, e somente se, a equação $x_1V_1 + x_2V_2 = \bar{0}$ possui solução não trivial. Mas se isto acontece, então um dos escalares x_1 ou x_2 pode ser diferente de zero. Se $x_1 \neq 0$, então $V_1 = (-x_2/x_1)V_2$ e se $x_2 \neq 0$, então $V_2 = (-x_1/x_2)V_1$. Ou seja, se $\{V_1, V_2\}$ é LD, então um dos vetores é múltiplo escalar do outro.

Reciprocamente, se um vetor é múltiplo escalar do outro, digamos se $V_1 = \alpha V_2$, então $1\,V_1 - \alpha V_2 = \bar{0}$ e assim eles são LD. Portanto, podemos dizer que dois vetores são LD se, e somente se, um é um múltiplo escalar do outro.

Por exemplo, o conjunto $\mathcal{S} = \{V_1, V_2\}$, em que $V_1 = (1, 0, 1)$ e $V_2 = (0, 1, 1)$, é LI, pois um vetor não é múltiplo escalar do outro.

Cópia Digital

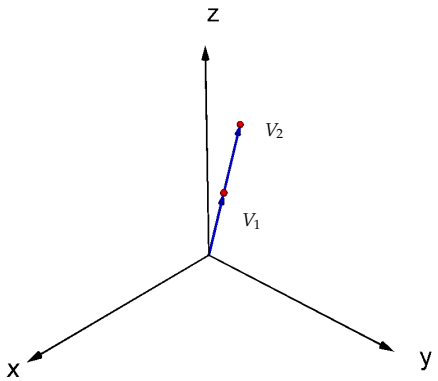

Figura 5.7. Dois vetores linearmente dependentes

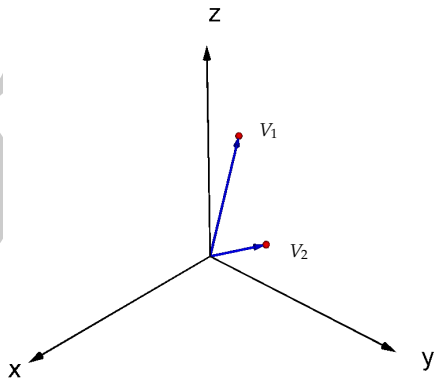

Figura 5.8. Dois vetores linearmente independentes

Cópia Digital

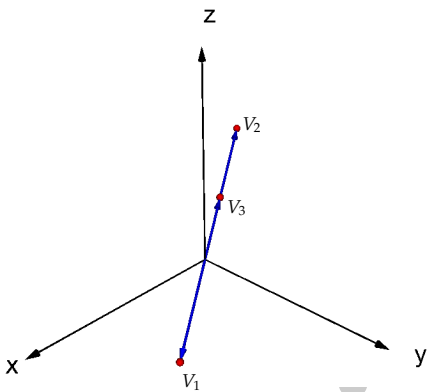

Figura 5.9. Três vetores linearmente dependentes (paralelos)

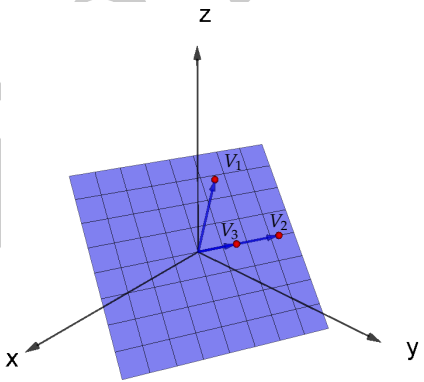

Figura 5.10. Três vetores linearmente dependentes (dois paralelos)

Cópia Digital

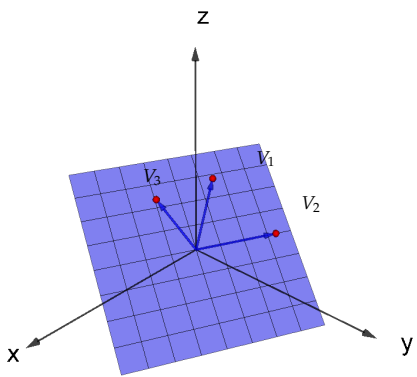

Figura 5.11. Três vetores linearmente dependentes (coplanares)

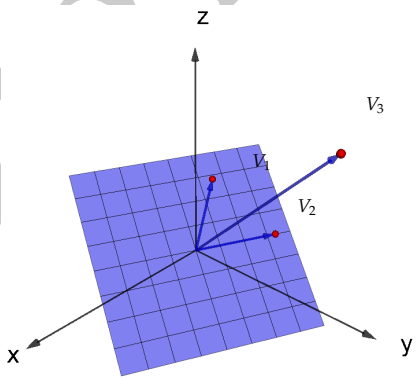

Figura 5.12. Três vetores linearmente independentes

Cópia Digital

Exemplo 5.9. Um conjunto formado por três vetores de $\mathbb{R}^n$, $\{V_1, V_2, V_3\}$ é LD se, e somente se, a equação $x_1V_1 + x_2V_2 + x_3V_3 = \bar{0}$ possui solução não trivial. Mas se isto acontece, então um dos escalares x_1 ou x_2 ou x_3 pode ser diferente de zero. Se $x_1 \neq 0$, então $V_1 = (-x_2/x_1)V_2 + (-x_3/x_1)V_3$, ou seja, o vetor V_1 é combinação linear de V_2 e V_3. De forma semelhante, se $x_2 \neq 0$, então V_2 é combinação linear de V_1 e V_3 e se $x_3 \neq 0$, então V_3 é combinação linear de V_1 e V_2. Assim, se três vetores V_1, V_2 e V_3 do $\mathbb{R}^n$ são LD, então um deles é uma combinação linear dos outros dois, ou seja, um deles é uma soma de múltiplos escalares dos outros dois. No $\mathbb{R}^3$ temos que se três vetores não nulos são LD, então ou os três são paralelos (Figura 5.9), ou dois deles são paralelos (Figura 5.10) ou os três são coplanares, isto é, são paralelos a um mesmo plano (Figura 5.11).

Reciprocamente, se um vetor é uma combinação linear dos outros dois, digamos se $V_1 = \alpha V_2 + \beta V_3$, então $1\,V_1 - \alpha V_2 - \beta V_3 = \bar{0}$ e assim eles são LD. Portanto, podemos dizer que três vetores são LD se, e somente se, um deles é uma combinação linear dos outros dois. No $\mathbb{R}^3$, se três vetores são LI, então eles não são coplanares (Figura 5.12).

Exemplo 5.10. Vamos mostrar que os vetores
$E_1 = (1,0,\ldots,0),\ E_2 = (0,1,0,\ldots,0),\ \ldots,\ E_n = (0,\ldots,0,1)$
são LI. Em particular os vetores $\vec{i} = (1,0,0)$, $\vec{j} = (0,1,0)$ e $\vec{k} = (0,0,1)$ são LI. A equação

$$x_1E_1 + \ldots + x_nE_n = \bar{0}$$

pode ser escrita como

$$x_1(1,0,\ldots,0) + \ldots + x_n(0,\ldots,0,1) = (0,\ldots,0)\,.$$

Logo, $(x_1,\ldots,x_n) = (0,\ldots,0)$, que é equivalente ao sistema

$$x_1 = 0,\ \ldots,\ x_n = 0\,.$$

Cópia Digital

Para descobrir se um conjunto de vetores $\{A_1, \ldots, A_n\}$ é LI, precisamos saber se a equação vetorial

$$x_1A_1 + x_2A_2 + \ldots + x_nA_n = \bar{0} \tag{5.8}$$

tem somente a solução trivial. Se $A_1, \ldots, A_n$ são vetores de $\mathbb{R}^m$, a equação (5.8), pode ser escrita como

$$x_1 \begin{bmatrix} a_{11} \\ \vdots \\ a_{m1} \end{bmatrix} + \ldots + x_n \begin{bmatrix} a_{1n} \\ \vdots \\ a_{mn} \end{bmatrix} = \begin{bmatrix} 0 \\ \vdots \\ 0 \end{bmatrix}$$

que é equivalente ao sistema linear homogêneo $AX = \bar{0}$, em que as colunas de A são os vetores A_i escritos como matrizes colunas, ou seja, $A = [A_1 \ldots A_n]$ e $X = \begin{bmatrix} x_1 \\ \vdots \\ x_n \end{bmatrix}$.

Isto prova o seguinte resultado.

Proposição 5.3. *Seja A uma matriz $m \times n$.*

(a) As colunas de A são LI se, e somente se, o sistema $AX = \bar{0}$ tem somente a solução trivial.

(b) Se $m = n$, então as colunas de A são LI se, e somente se,

$$\det(A) \neq 0.$$

Digital

Três ou mais vetores no $\mathbb{R}^2$, assim como quatro ou mais vetores no $\mathbb{R}^3$ e mais de n vetores no $\mathbb{R}^n$ são sempre LD. Pois, nestes casos, o problema de verificar se eles são ou não LI leva a um sistema linear homogêneo com mais incógnitas do que equações, que pelo Teorema 1.6 na página 47 tem sempre solução não trivial.

Corolário 5.4. *Em $\mathbb{R}^n$ um conjunto com mais de n vetores é LD.*

Exemplo 5.11. Considere os vetores $V_1 = (1,0,1)$, $V_2 = (0,1,1)$ e $V_3 = (1,1,1)$ de $\mathbb{R}^3$. Para sabermos se eles são LI ou LD, escrevemos a equação

$$x_1V_1 + x_2V_2 + x_3V_3 = \bar{0}.$$

Esta equação vetorial é equivalente ao sistema linear $AX = \bar{0}$, em que

$$A = [\,V_1\ V_2\ V_3\,] = \begin{bmatrix} 1 & 0 & 1 \\ 0 & 1 & 1 \\ 1 & 1 & 1 \end{bmatrix}.$$

Escalonando a matriz $[\,A\,|\,\bar{0}\,]$ podemos obter a sua forma escalonada reduzida

$$[\,R\,|\bar{0}\,] = \left[\begin{array}{ccc:c} 1 & 0 & 0 & 0 \\ 0 & 1 & 0 & 0 \\ 0 & 0 & 1 & 0 \end{array}\right].$$

Cópia Digital

Concluímos, então que o sistema $A\,X = \bar{0}$ possui somente a solução trivial

$$x_1 = x_2 = x_3 = 0.$$

Portanto, os vetores V_1, V_2 e V_3 são LI.

Exemplo 5.12. Sejam $V_1 = (1, 2, 5)$, $V_2 = (7, -1, 5)$ e $V_3 = (1, -1, -1)$ vetores de $\mathbb{R}^3$. Para sabermos se eles são LI ou LD, escrevemos a equação

$$x_1 V_1 + x_2 V_2 + x_3 V_3 = \bar{0}. \tag{5.9}$$

Esta equação vetorial é equivalente ao sistema linear $AX = \bar{0}$, em que

$$A = [\,V_1\ V_2\ V_3\,] = \begin{bmatrix} 1 & 7 & 1 \\ 2 & -1 & -1 \\ 5 & 5 & -1 \end{bmatrix}.$$

A matriz $[\,A\,|\,\bar{0}\,]$ é equivalente por linhas à matriz escalonada reduzida

$$[\,R\,|\,\bar{0}\,] = \left[\begin{array}{ccc:c} 1 & 0 & -2/5 & 0 \\ 0 & 1 & 1/5 & 0 \\ 0 & 0 & 0 & 0 \end{array}\right]. \tag{5.10}$$

Assim, a variável x_3 pode ser uma variável livre que pode, portanto, assumir qualquer valor. Concluímos que o sistema $A\,X = \bar{0}$ e a equação vetorial (5.9) têm solução não trivial. Portanto, V_1, V_2 e V_3 são LD.

A expressão "linearmente dependente" sugere que os vetores dependam uns dos outros em algum sentido. O teorema seguinte mostra que este realmente é o caso.

Cópia Digital

Teorema 5.5. *Um conjunto $\mathcal{S} = \{V_1, \ldots, V_k\}$ $(k > 1)$ de vetores é LD se, e somente se, pelo menos um dos vetores, V_j, for combinação linear dos outros vetores de $\mathcal{S}$.*

Demonstração. Vamos dividir a demonstração em duas partes:

(a) Se V_j é uma combinação linear dos demais vetores do conjunto $\mathcal{S}$, isto é, se existem escalares $\alpha_1, \ldots, \alpha_{j-1}, \alpha_{j+1}, \ldots, \alpha_k$ tais que

$$\alpha_1 V_1 + \ldots + \alpha_{j-1} V_{j-1} + \alpha_{j+1} V_{j+1} + \ldots + \alpha_k V_k = V_j,$$

então somando-se $-V_j$ a ambos os membros ficamos com

$$\alpha_1 V_1 + \ldots + \alpha_{j-1} V_{j-1} - V_j + \alpha_{j+1} V_{j+1} + \ldots + \alpha_k V_k = \bar{0}. \tag{5.11}$$

Isto implica que a equação $x_1 V_1 + \ldots + x_k V_k = \bar{0}$ admite solução não trivial, pois o coeficiente de V_j em (5.11) é -1. Portanto, $\mathcal{S}$ é LD.

(b) Se $\mathcal{S}$ é LD, então a equação

$$x_1 V_1 + x_2 V_2 + \ldots + x_k V_k = \bar{0} \tag{5.12}$$

admite solução não trivial, o que significa que pelo menos um x_j é diferente de zero. Então, multiplicando-se a equação (5.12) por $1/x_j$ e subtraindo-se $(\frac{x_1}{x_j})V_1 + \ldots + (\frac{x_k}{x_j})V_k$ obtemos

$$V_j = -\left(\frac{x_1}{x_j}\right) V_1 - \ldots - \left(\frac{x_{j-1}}{x_j}\right) V_{j-1} - \left(\frac{x_{j+1}}{x_j}\right) V_{j+1} - \ldots - \left(\frac{x_k}{x_j}\right) V_k\,.$$

Portanto, um vetor V_j é combinação linear dos outros vetores de $\mathcal{S}$. ■

Cópia Digital

Observação. Na demonstração da segunda parte, vemos que o vetor, cujo escalar na combinação linear, puder ser diferente de zero, pode ser escrito como combinação linear dos outros.

Exemplo 5.13. Sejam $V_1 = (1,2,5)$, $V_2 = (7,-1,5)$ e $V_3 = (1,-1,-1)$ vetores do $\mathbb{R}^3$. Vamos escrever um dos vetores como combinação linear dos outros dois. Vimos no Exemplo 5.12 que estes vetores são LD. De (5.10) segue-se que

$$x_1V_1 + x_2V_2 + x_3V_3 = \bar{0}$$

se, e somente se, $x_1 = (2/5)\alpha$, $x_2 = -(1/5)\alpha$ e $x_3 = \alpha$, para todo $\alpha \in \mathbb{R}$. Substituindo-se os valores de x_1, x_2 e x_3 na equação acima, ficamos com

$$(2/5)\alpha V_1 - (1/5)\alpha V_2 + \alpha V_3 = \bar{0}$$

Tomando-se $\alpha = 1$, obtemos

$$(2/5)V_1 - (1/5)V_2 + V_3 = \bar{0}$$

multiplicando-se por -5 e somando-se $2V_1 + 5V_3$, temos que $V_2 = 2V_1 + 5V_3$. Observe que, neste exemplo, qualquer dos vetores pode ser escrito como combinação linear dos outros. O próximo exemplo mostra que isto nem sempre acontece.

Exemplo 5.14. Sejam $V_1 = (-2,-2,2)$, $V_2 = (-3,3/2,0)$ e $V_3 = (-2,1,0)$. $\{V_1, V_2, V_3\}$ é LD ($xV_1 + yV_2 + zV_3 = \bar{0} \iff x = 0, y = -2\alpha, z = 3\alpha$, para $\alpha \in \mathbb{R}$, verifique!), mas V_1 não é combinação linear de V_2 e V_3 (Figura 5.10 na página 292).

Cópia Digital

5.1.4 Posições Relativas de Retas e Planos

Posições Relativas de Duas Retas

Vamos estudar a posição relativa de duas retas, usando a dependência linear de vetores. Sejam $r_1 : (x, y, z) = (x_1 + ta_1, y_1 + tb_1, z_1 + tc_1)$ e
$r_2 : (x, y, z) = (x_2 + ta_2, y_2 + tb_2, z_2 + tc_2)$ as equações de duas retas.

(a) Se os **vetores diretores** $V_1 = (a_1, b_1, c_1)$ **e** $V_2 = (a_2, b_2, c_2)$ **são LD**, então as retas são paralelas ou coincidentes. Além de paralelas, elas são coincidentes, se um ponto de uma delas pertence a outra, por exemplo se $P_1 = (x_1, y_1, z_1)$ pertence a r_2 ou se $P_2 = (x_2, y_2, z_2)$ pertence a r_1. Ou ainda,

  (i) Se V_1 e $\overrightarrow{P_1P_2}$ ou V_2 e $\overrightarrow{P_1P_2}$ são LD (com V_1 e V_2 LD), então elas são coincidentes.

  (ii) Se V_1 e $\overrightarrow{P_1P_2}$ ou V_2 e $\overrightarrow{P_1P_2}$ são LI (com V_1 e V_2 LD), então elas são paralelas distintas.

(b)

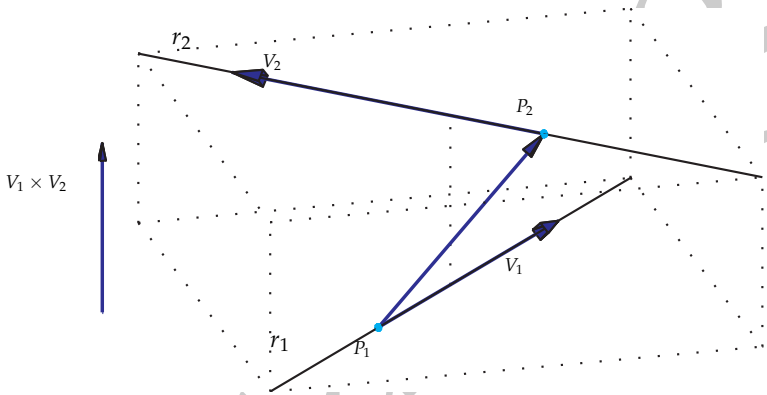

Figura 5.13. Duas retas reversas

Se os **vetores diretores** $V_1 = (a_1, b_1, c_1)$ **e** $V_2 = (a_2, b_2, c_2)$ **são LI**, então as retas são reversas ou concorrentes.

  (i) Se $\overrightarrow{P_1P_2}$, V_1 e V_2 são LD (com V_1 e V_2 LI), então as retas são concorrentes.

  (ii) Se $\overrightarrow{P_1P_2}$, V_1 e V_2 são LI, então as retas são reversas (Figura 5.13).

Cópia Digital

Cópia Digital

Posições Relativas de Dois Planos

Vamos estudar a posição relativa dos dois planos usando a dependência linear de vetores. Sejam $\pi_1 : a_1x + b_1y + c_1z + d_1 = 0$ e $\pi_2 : a_2x + b_2y + c_2z + d_2 = 0$ as equações de dois planos.

(a) Se os **vetores normais** $N_1 = (a_1, b_1, c_1)$ **e** $N_2 = (a_2, b_2, c_2)$ **são LD**, então os planos são paralelos distintos ou coincidentes. Além de paralelos, eles são coincidentes se, e somente se, todo ponto que satisfaz a equação de um deles, satisfaz também a equação do outro. Ou ainda,

   (i) Se os vetores (a_1, b_1, c_1, d_1) e (a_2, b_2, c_2, d_2) são LD, então as equações são proporcionais e os planos são coincidentes.

   (ii) Se os vetores (a_1, b_1, c_1, d_1) e (a_2, b_2, c_2, d_2) são LI (com N_1 e N_2 LD), então os planos são paralelos distintos (Figura 5.15).

(b)

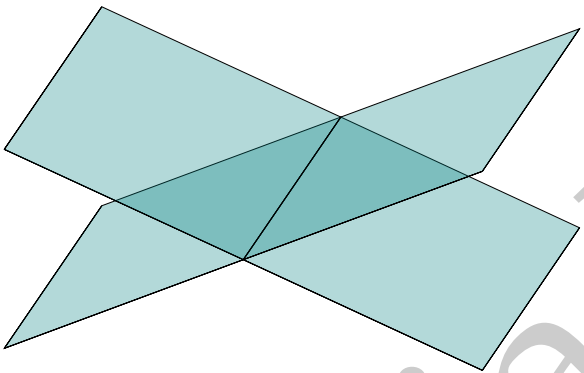

Figura 5.14. Dois planos que se interceptam segundo uma reta

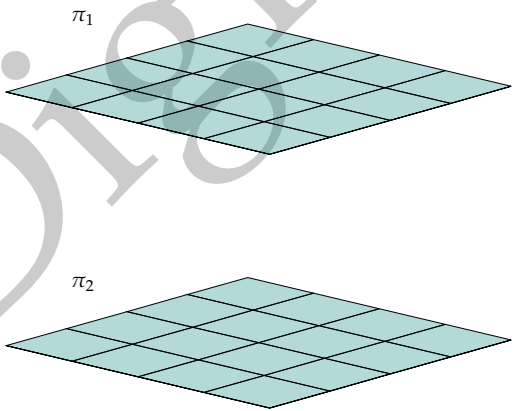

Figura 5.15. Dois planos paralelos

Se os **vetores normais** $N_1 = (a_1, b_1, c_1)$ **e** $N_2 = (a_2, b_2, c_2)$ **são LI**, então os planos são concorrentes (Figura 5.14).

Cópia Digital

Cópia Digital

Posições Relativas de Reta e Plano

Vamos estudar a posição relativa de uma reta e um plano usando a dependência linear de vetores. Sejam $r : (x, y, z) = (x_1 + ta_1, y_1 + tb_1, z_1 + tc_1)$ a equação de uma reta e π um plano que passa pelo ponto $P_2 = (x_2, y_2, z_2)$ e é paralelo aos vetores $V_2 = (a_2, b_2, c_2)$ e $V_3 = (a_3, b_3, c_3)$.

(a) Se o vetor diretor da reta r, $V_1 = (a_1, b_1, c_1)$, os vetores paralelos ao plano π, $V_2 = (a_2, b_2, c_2)$ e $V_3 = (a_3, b_3, c_3)$ são LD, então a reta e o plano são paralelos ou a reta está contida no plano. A reta está contida no plano se além dos vetores V_1, V_2 e V_3 forem LD, um ponto da reta pertence ao plano, por exemplo, se $P_1 = (x_1, y_1, z_1)$ pertence a π. Ou ainda,

(i) Se $V_1 = (a_1, b_1, c_1)$, $V_2 = (a_2, b_2, c_2)$ e $V_3 = (a_3, b_3, c_3)$ são LD e $V_2 = (a_2, b_2, c_2)$, $V_3 = (a_3, b_3, c_3)$ e $\overrightarrow{P_1P_2}$ também são LD, então a reta está contida no plano.

(ii) Se $V_1 = (a_1, b_1, c_1)$, $V_2 = (a_2, b_2, c_2)$, $V_3 = (a_3, b_3, c_3)$ são LD, mas $V_2 = (a_2, b_2, c_2)$, $V_3 = (a_3, b_3, c_3)$ e $\overrightarrow{P_1P_2}$ são LI, então a reta é paralela ao plano, mas não está contida nele.

(b)

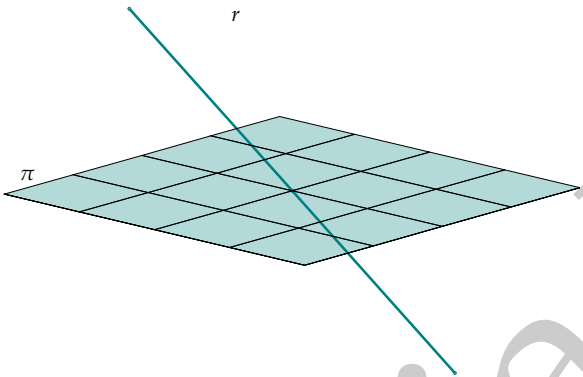

Figura 5.16. Reta e plano concorrentes

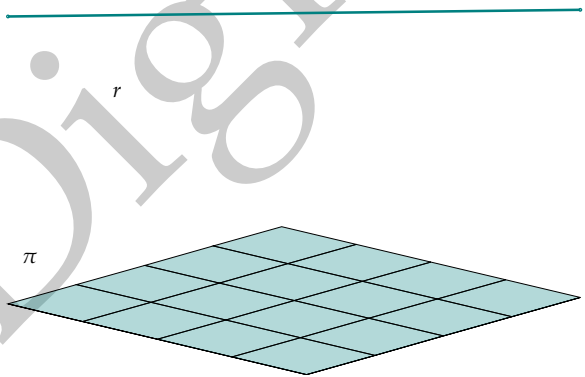

Figura 5.17. Reta e plano paralelos

Se $V_1 = (a_1, b_1, c_1)$, $V_2 = (a_2, b_2, c_2)$, $V_3 = (a_3, b_3, c_3)$ são LI, então a reta é concorrente ao plano.

Cópia Digital

Cópia Digital

Exercícios Numéricos (respostas na página 564)

5.1.1. Quais dos seguintes vetores são combinação linear de $V_1 = (5, -3, 1)$, $V_2 = (0, 4, 3)$ e $V_3 = (-10, 18, 7)$?

(a) $(10, -2, 5)$;
(b) $(10, 2, 8)$;
(c) $(-2, -1, 1)$;
(d) $(-1, 2, 3)$.

5.1.2. Os vetores $V_1 = (5, -3, 1)$, $V_2 = (0, 4, 3)$ e $V_3 = (-10, 18, 7)$ do exercício anterior são LD ou LI? Caso sejam LD escreva um deles como combinação linear dos outros.

5.1.3. Quais dos seguintes conjuntos de vetores são linearmente dependentes?

(a) $\{(1, 1, 2), (1, 0, 0), (4, 6, 12)\}$;
(b) $\{(1, -2, 3), (-2, 4, -6)\}$;
(c) $\{(1, 1, 1), (2, 3, 1), (3, 1, 2)\}$;
(d) $\{(4, 2, -1), (6, 5, -5), (2, -1, 3)\}$.

5.1.4. Para quais valores de λ o conjunto de vetores $\{(3, 1, 0), (\lambda^2 + 2, 2, 0)\}$ é LD?

5.1.5. Suponha que $\{V_1, V_2, V_3\}$ é um conjunto linearmente independente de vetores de $\mathbb{R}^n$. Responda se $\{W_1, W_2, W_3\}$ é linearmente dependente ou independente nos seguintes casos:

(a) $W_1 = V_1 + V_2$, $W_2 = V_1 + V_3$ e $W_3 = V_2 + V_3$;
(b) $W_1 = V_1$, $W_2 = V_1 + V_3$ e $W_3 = V_1 + V_2 + V_3$.

5.1.6. Sejam $r_1 : (x, y, z) = (1 + 2t, t, 2 + 3t)$ e $r_2 : (x, y, z) = (t, 1 + mt, -1 + 2mt)$ duas retas.

(a) Determine m para que as retas sejam coplanares (não sejam reversas).
(b) Para o valor de m encontrado, determine a posição relativa entre r_1 e r_2.
(c) Determine a equação do plano determinado por r_1 e r_2.

5.1.7. Sejam a reta $r : (x, y, z) = (1, 1, 1) + (2t, mt, t)$ e o plano paralelo aos vetores $V_1 = (1, 2, 0)$ e $V_2 = (1, 0, 1)$ passando pela origem. Determine o valor de m para que a reta seja paralela ao plano. Para o valor de m encontrado a reta está contida no plano?

5.1.8. Considere os seguintes vetores $V_1 = (-1, -1, 0, 2)$, $V_2 = (-2, -4, 2, 6)$ e $V_3 = (1, 3, -2, -4)$.

Cópia Digital

(a) Entre os vetores $V_4 = (3, 1, 2, -4)$, $V_5 = (-2, -1, -1, 3)$ e $V_6 = (-4, -3, -2, -2)$, quais são combinação linear de V_1, V_2 e V_3? Para os que são combinação linear de V_1, V_2 e V_3 escreva a combinação linear.

(b) Os vetores V_1, V_2 e V_3 são LD ou LI? Caso sejam LD escreva um deles como combinação linear dos outros.

Exercícios Teóricos

5.1.9. Seja A uma matriz $n \times n$. Mostre que $\det(A) = 0$ se, e somente se, uma de suas colunas é combinação linear das outras.

5.1.10. Suponha que $\{V_1, V_2, \ldots, V_n\}$ é um conjunto de vetores de $\mathbb{R}^n$ linearmente independente. Mostre que se A é uma matriz $n \times n$ não singular, então $\{AV_1, AV_2, \ldots, AV_n\}$ também é um conjunto linearmente independente.

5.1.11. Se os vetores não nulos U, V e W são LD, então W é uma combinação linear de U e V?

Cópia Digital

5.2 Subespaços, Base e Dimensão

Sejam A uma matriz $m \times n$ e $\mathbb{W} \subseteq \mathbb{R}^n$ o conjunto solução do sistema linear homogêneo $AX = \bar{0}$. Já vimos na Proposição 1.7 na página 48 que o conjunto $\mathbb{W}$ satisfaz as seguintes propriedades:

(a)

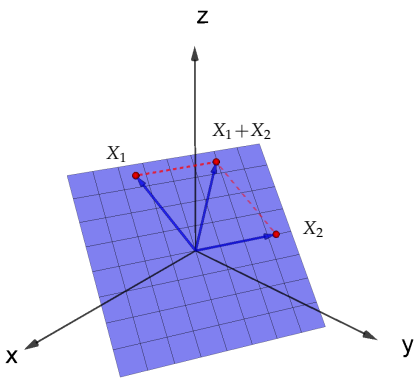

Figura 5.18. Soma de vetores do plano $ax + by + cz = 0$

Se X e Y pertencem a $\mathbb{W}$, então $X + Y$ também pertence a $\mathbb{W}$.

(b)

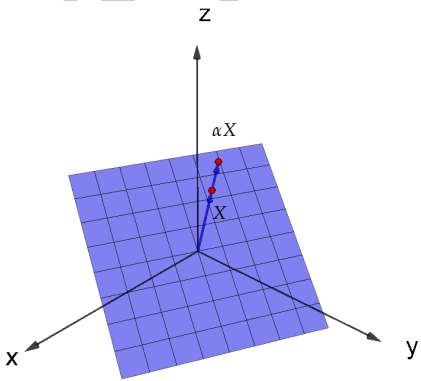

Figura 5.19. Multiplicação de vetor por escalar do plano $ax + by + cz = 0$

Se X pertence a $\mathbb{W}$, então αX também pertence a $\mathbb{W}$ para todo escalar α.

Revise como foi feita a demonstração dos itens (a) e (b) acima na Proposição 1.7 na página 48. Assim, se X e Y são soluções de um sistema homogêneo, então $X + Y$ e αX também o são. Portanto, combinações lineares de soluções de $AX = \bar{0}$ são também soluções de $AX = \bar{0}$.

O conjunto solução de um sistema homogêneo $AX = \bar{0}$ é chamado de **espaço solução do sistema homogêneo** $AX = \bar{0}$. Ele se comporta como se fosse um espaço, no sentido de que fazendo soma de vetores do conjunto ou multiplicando vetores do conjunto por escalar não saímos dele.

Um subconjunto não vazio de $\mathbb{R}^n$ que satisfaz as propriedades (a) e (b) acima é chamado de **subespaço** de $\mathbb{R}^n$. Com relação as operações de soma e multiplicação por escalar podemos "viver" nele sem termos que sair. Assim, o espaço solução do sistema homogêneo $AX = \bar{0}$ é um subespaço de $\mathbb{R}^n$. Vale também a recíproca, todo subespaço é o espaço solução de um sistema homogêneo (Exercício 5.2.18 na página 331).

Cópia Digital

Cópia Digital

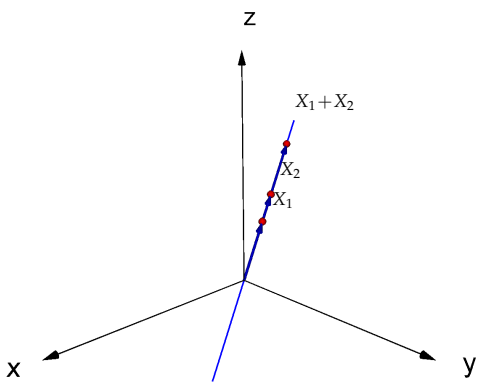

Figura 5.20. Soma de vetores da reta $(x, y, z) = (at, bt, ct)$

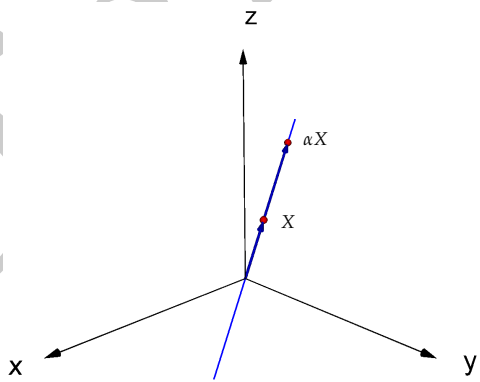

Figura 5.21. Multiplicação de vetor por escalar da reta $(x, y, z) = (at, bt, ct)$

Cópia Digital

Exemplo 5.15. Os exemplos triviais de subespaços de $\mathbb{R}^n$ são o subespaço formado somente pelo vetor nulo, $\mathbb{W} = \{\bar{0}\}$ e $\mathbb{W} = \mathbb{R}^n$. Mas cuidado, o $\mathbb{R}^2$ não é subespaço de $\mathbb{R}^3$, pois o $\mathbb{R}^2$ (conjunto de pares de números reais) não é um subconjunto do $\mathbb{R}^3$ (conjunto de ternos de números reais). O plano
$\mathbb{W} = \{(x, y, z) \in \mathbb{R}^3 \mid z = 0\}$ é um subespaço de $\mathbb{R}^3$ mas ele não é o $\mathbb{R}^2$.

Exemplo 5.16. Considere o sistema linear

$$\begin{cases} a_1x + b_1y + c_1z = 0 \\ a_2x + b_2y + c_2z = 0 \\ a_3x + b_3y + c_3z = 0 \end{cases}$$

Cada equação deste sistema é representada por um plano que passa pela origem. O conjunto solução é um subespaço de $\mathbb{R}^3$ e é a interseção dos planos definidos pelas equações, podendo ser:

(a) Somente um ponto que é a origem.

(b) Uma reta que passa pela origem.

(c) Um plano que passa pela origem.

Vamos escrever toda solução do sistema linear homogêneo $AX = \bar{0}$ como uma combinação linear de um número finito de vetores $V_1, \ldots, V_k$ que são também solução do sistema.

Cópia Digital

Exemplo 5.17. Considere o sistema linear homogêneo $AX = \bar{0}$, em que

$$A = \begin{bmatrix} 1 & 1 & 0 & 0 & 1 \\ -2 & -2 & 1 & -1 & -1 \\ 1 & 1 & -1 & 1 & 0 \end{bmatrix}.$$

Escalonando a matriz aumentada do sistema acima, obtemos a matriz escalonada reduzida

$$\left[\begin{array}{ccccc:c} 1 & 1 & 0 & 0 & 1 & 0 \\ 0 & 0 & 1 & -1 & 1 & 0 \\ 0 & 0 & 0 & 0 & 0 & 0 \end{array}\right].$$

E assim a solução geral do sistema pode ser escrita como

$$x_1 = -\alpha - \gamma,\ x_2 = \gamma,\ x_3 = -\alpha + \beta,\ x_4 = \beta\ x_5 = \alpha$$

para todos os valores de $\alpha, \beta, \gamma \in \mathbb{R}$, ou seja, o conjunto solução do sistema $AX = \bar{0}$ é

$$\mathbb{W} = \{(x_1, x_2, x_3, x_4, x_5) = (-\alpha - \gamma, \gamma, -\alpha + \beta, \beta, \alpha) \mid \alpha, \beta, \gamma \in \mathbb{R}\}.$$

Agora, um elemento qualquer de $\mathbb{W}$ pode ser escrito como uma combinação linear de vetores de $\mathbb{W}$:

$$\begin{aligned} (-\alpha - \gamma, \gamma, -\alpha + \beta, \beta, \alpha) &= (-\alpha, 0, -\alpha, 0, \alpha) + (0, 0, \beta, \beta, 0) + (-\gamma, \gamma, 0, 0, 0) \\ &= \alpha(-1, 0, -1, 0, 1) + \beta(0, 0, 1, 1, 0) + \gamma(-1, 1, 0, 0, 0) \end{aligned}$$

Assim, todo vetor de $\mathbb{W}$ pode ser escrito como combinação linear dos vetores $V_1 = (-1, 0, -1, 0, 1)$, $V_2 = (0, 0, 1, 1, 0)$ e $V_3 = (-1, 1, 0, 0, 0)$ pertencentes a $\mathbb{W}$ (V_1 é obtido fazendo-se $\alpha = 1$ e $\beta = \gamma = 0$, V_2 fazendo-se $\alpha = \gamma = 0$ e $\beta = 1$ e V_3 fazendo-se $\alpha = \beta = 0$ e $\gamma = 1$).

Neste caso dizemos que $V_1 = (-1, 0, -1, 0, 1)$, $V_2 = (0, 0, 1, 1, 0)$ e $V_3 = (-1, 1, 0, 0, 0)$ **geram** o subespaço $\mathbb{W}$. Em geral temos a seguinte definição.

Cópia Digital

Definição 5.5. Seja $\mathbb{W}$ um subespaço de $\mathbb{R}^n$ (por exemplo, o espaço solução de um sistema linear homogêneo $AX = \bar{0}$). Dizemos que os vetores $V_1, \ldots, V_k$ pertencentes a $\mathbb{W}$, **geram** $\mathbb{W}$ ou que $\{V_1, \ldots, V_k\}$ é um **conjunto de geradores** de $\mathbb{W}$, se qualquer vetor de $\mathbb{W}$ é combinação linear de $V_1, \ldots, V_k$. Dizemos também que $\mathbb{W}$ é o **subespaço gerado por** $V_1, \ldots, V_k$.

Uma questão importante é encontrar o maior número possível de vetores linearmente independentes em um subespaço. O resultado a seguir responde a esta questão.

Teorema 5.6. *Seja $\mathbb{W}$ subespaço de $\mathbb{R}^n$ (por exemplo, o espaço solução de um sistema linear homogêneo $AX = \bar{0}$). Seja $\{V_1, \ldots, V_m\}$ um conjunto de vetores de $\mathbb{W}$*

(a) linearmente independente (LI),

(b) que gera $\mathbb{W}$ (ou seja, todo vetor X de $\mathbb{W}$ é combinação linear de $V_1, \ldots, V_m$).

Então, um conjunto com mais de m vetores em $\mathbb{W}$ é linearmente dependente (LD).

Demonstração. Seja $\{W_1, \ldots, W_p\}$ um subconjunto de $\mathbb{W}$, com $p > m$. Vamos mostrar que $\{W_1, \ldots, W_p\}$ é LD. Vamos considerar a combinação linear nula de $W_1, \ldots, W_p$

$$x_1 W_1 + x_2 W_2 + \ldots + x_p W_p = \bar{0}. \tag{5.13}$$

Como qualquer elemento de $\mathbb{W}$ pode ser escrito como combinação linear de $V_1, \ldots, V_m$, em particular,

$$W_j = b_{1j} V_1 + b_{2j} V_2 + \ldots + b_{mj} V_m = \sum_{i=1}^{m} b_{ij} V_i\,, \quad \text{para } j = 1, \ldots, p\,. \tag{5.14}$$

Assim, substituindo (5.14) em (5.13) e agrupando os termos que contém V_i, para $i = 1, \ldots, m$, obtemos

$$(b_{11} x_1 + \ldots + b_{1p} x_p) V_1 + \ldots + (b_{m1} x_1 + \ldots + b_{mp} x_p) V_m = \bar{0}. \tag{5.15}$$

Como $\{V_1, \ldots, V_m\}$ é LI, então os escalares na equação (5.15) são iguais a zero. Isto leva ao sistema linear

$$BX = \bar{0},$$

em que $B = (b_{ij})_{m \times p}$. Mas, este é um sistema homogêneo que tem mais incógnitas do que equações, portanto possui solução não trivial, (Teorema 1.6 na página 47), como queríamos provar. ■

O resultado anterior mostra que se podemos escrever todo elemento do subespaço $\mathbb{W}$ como uma combinação linear de vetores $V_1, \ldots, V_m$ LI pertencentes a $\mathbb{W}$, então m é o maior número possível de vetores LI em $\mathbb{W}$.

No Exemplo 5.17 os vetores

$$V_1 = (-1, 0, -1, 0, 1), V_2 = (0, 0, 1, 1, 0) \text{ e } V_3 = (-1, 1, 0, 0, 0)$$

Cópia Digital

geram $\mathbb{W}$. Além disso de

$$\alpha(-1,0,-1,0,1)+\beta(0,0,1,1,0)+\gamma(-1,1,0,0,0)=(-\alpha-\gamma,\gamma,-\alpha+\beta,\beta,\alpha)$$

segue-se que V_1, V_2 e V_3 são LI (por que?)

Assim, pelo Teorema 5.6 não podemos obter um número maior de vetores, em $\mathbb{W}$, LI. Neste caso dizemos que $\{V_1, V_2, V_3\}$ é uma **base** de $\mathbb{W}$. Em geral temos a seguinte definição.

Definição 5.6. Seja $\mathbb{W}$ um subespaço de $\mathbb{R}^n$ (por exemplo, o espaço solução de um sistema linear homogêneo $AX=\bar{0}$). Dizemos que um subconjunto $\{V_1,\ldots,V_k\}$ de $\mathbb{W}$ é uma **base** de $\mathbb{W}$, se

(a) $\{V_1,\ldots,V_k\}$ é um conjunto de geradores de $\mathbb{W}$ (ou seja, todo vetor de $\mathbb{W}$ é combinação linear de $V_1,\ldots,V_k$) e

(b) $\{V_1,\ldots,V_k\}$ é LI.

Exemplo 5.18. Os vetores

$$E_1=(1,0,\ldots,0), E_2=(0,1,0,\ldots,0),\ldots,E_n=(0,\ldots,0,1)$$

formam uma base do $\mathbb{R}^n$. Pois, um vetor qualquer do $\mathbb{R}^n$ é da forma $V=(a_1,\ldots,a_n)$

Cópia Digital

e pode ser escrito como uma soma de vetores, sendo um vetor para cada parâmetro e cada vetor dependendo apenas de um parâmetro, obtendo

$$\begin{aligned} V = (a_1, \ldots, a_n) &= (a_1, 0, \ldots, 0) + (0, a_2, 0, \ldots, 0) + \ldots + (0, \ldots, 0, a_n) \\ &= a_1(1, 0, \ldots, 0) + a_2(0, 1, 0, \ldots, 0) + \ldots + a_n(0, \ldots, 0, 1). \end{aligned}$$

Assim, os vetores $E_1 = (1, 0, \ldots, 0), E_2 = (0, 1, 0, \ldots, 0), \ldots, E_n = (0, \ldots, 0, 1)$ geram o $\mathbb{R}^n$. Vimos no Exemplo 5.10 na página 294 que E_1, E_2, $\ldots E_n$ são LI. Esses vetores formam a chamada **base canônica de** $\mathbb{R}^n$. No caso do $\mathbb{R}^3$, $E_1 = \vec{i}$, $E_2 = \vec{j}$ e $E_3 = \vec{k}$.

Cópia Digital

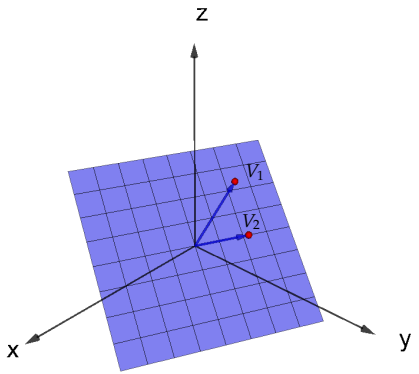

Figura 5.22. V_1 e V_2 que formam uma base para o plano

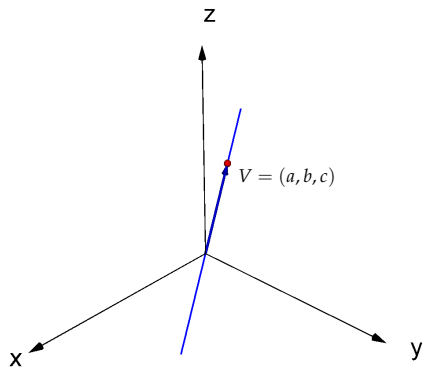

Figura 5.23. Vetor $V = (a, b, c)$ que é base para a reta $(x, y, z) = t(a, b, c)$

Cópia Digital

Exemplo 5.19. Seja $\mathbb{W} = \{(x,y,z) = t(a,b,c) \mid t \in \mathbb{R}\}$ uma reta que passa pela origem. Como o vetor diretor $V = (a,b,c)$ é não nulo e gera a reta, então $\{V\}$ é uma base de $\mathbb{W}$.

Exemplo 5.20. Seja $\mathbb{W} = \{(x,y,z) \in \mathbb{R}^3 \mid ax + by + cz = 0\}$ um plano que passa pela origem. Vamos supor que $a \neq 0$. Um ponto (x,y,z) satisfaz a equação $ax + by + cz = 0$ se, e somente se,

$$z = \alpha, y = \beta, x = -\frac{1}{a}(c\alpha + b\beta), \quad \text{para todos } \alpha, \beta \in \mathbb{R}.$$

Assim, o plano $\mathbb{W}$ pode ser descrito como $\mathbb{W} = \{(-\frac{c}{a}\alpha - \frac{b}{a}\beta, \beta, \alpha) \mid \alpha, \beta \in \mathbb{R}\}$. Assim, todo vetor de $\mathbb{W}$ pode ser escrito como uma soma de vetores, sendo um para cada parâmetro, obtendo

$$(-\frac{c}{a}\alpha - \frac{b}{a}\beta, \beta, \alpha) = (-\frac{c}{a}\alpha, 0, \alpha) + (-\frac{b}{a}\beta, \beta, 0) = \alpha(-\frac{c}{a}, 0, 1) + \beta(-\frac{b}{a}, 1, 0).$$

Assim, todo vetor de $\mathbb{W}$ pode ser escrito como uma combinação linear dos vetores $V_1 = (-\frac{c}{a}, 0, 1)$ e $V_2 = (-\frac{b}{a}, 1, 0)$ pertencentes a $\mathbb{W}$ (V_1 é obtido fazendo-se $\alpha = 1$ e $\beta = 0$ e V_2, fazendo-se $\alpha = 0$ e $\beta = 1$). Portanto, $V_1 = (-\frac{c}{a}, 0, 1)$ e $V_2 = (-\frac{b}{a}, 1, 0)$ geram o plano $\mathbb{W}$. Como V_1 e V_2 são LI, pois um não é múltiplo escalar do outro, então $\{V_1, V_2\}$ é uma base do plano $\mathbb{W}$. Deixamos como exercício para o leitor encontrar uma base de $\mathbb{W}$ para o caso em que $b \neq 0$ e também para o caso em que $c \neq 0$.

Segue do Teorema 5.6 na página 313 que se $\mathbb{W} \neq \{\bar{0}\}$ é um subespaço, então qualquer base de $\mathbb{W}$ tem o mesmo número de elementos e este é o maior número de vetores LI que podemos ter em $\mathbb{W}$. O número de elementos de qualquer uma das bases de $\mathbb{W}$ é chamado de **dimensão de** $\mathbb{W}$. Se $\mathbb{W} = \{\bar{0}\}$ dizemos que $\mathbb{W}$ tem dimensão igual à 0.

Cópia Digital

Exemplo 5.21. A dimensão do $\mathbb{R}^n$ é n, pois como foi mostrado no Exemplo 5.18 na página 315,

$$E_1 = (1,0,\ldots,0),\ E_2 = (0,1,0,\ldots,0),\ \ldots,\ E_n = (0,\ldots,0,1)$$

formam uma base do $\mathbb{R}^n$.

Exemplo 5.22. Pelo Exemplo 5.19 na página 318 uma reta que passa pela origem tem dimensão 1 e pelo Exemplo 5.20 na página 318 um plano que passa pela origem tem dimensão 2.

Vamos mostrar a seguir que se a dimensão de um subespaço $\mathbb{W}$ é $m > 0$, então basta conseguirmos m vetores LI em $\mathbb{W}$, que teremos uma base.

Teorema 5.7. *Seja $\mathbb{W}$ um subespaço de dimensão $m > 0$. Se m vetores, $V_1,\ldots,V_m \in \mathbb{W}$, são LI, então eles geram o subespaço $\mathbb{W}$ e portanto formam uma base de $\mathbb{W}$.*

Demonstração. Sejam $V_1,\ldots,V_m$ vetores LI e seja V um vetor qualquer do subespaço $\mathbb{W}$. Vamos mostrar que V é combinação linear de $V_1,\ldots,V_m$. Considere a equação vetorial

$$x_1V_1 + x_2V_2 + \ldots + x_mV_m + x_{m+1}V = \bar{0} \tag{5.16}$$

Cópia Digital

Pelo Teorema 5.6 na página 313, $V_1, \ldots, V_m, V$ são LD, pois são $m+1$ vetores em um subespaço de dimensão m. Então a equação (5.16) admite solução não trivial, ou seja, pelo menos um $x_i \neq 0$. Mas, $x_{m+1} \neq 0$, pois caso contrário, $V_1, \ldots, V_m$ seriam LD.

Então, multiplicando-se a equação (5.16) por $\dfrac{1}{x_{m+1}}$ e subtraindo-se

$$\frac{x_1}{x_{m+1}} V_1 + \frac{x_2}{x_{m+1}} V_2 + \ldots + \frac{x_m}{x_{m+1}} V_m,$$

obtemos

$$V = -\left(\frac{x_1}{x_{m+1}}\right) V_1 - \ldots - \left(\frac{x_m}{x_{m+1}}\right) V_m .$$

■

Dos resultados anteriores, vemos que se a dimensão de um subespaço, $\mathbb{W}$, é $m > 0$, então basta conseguirmos m vetores LI em $\mathbb{W}$, que teremos uma base (Teorema 5.7) e não podemos conseguir mais do que m vetores LI (Teorema 5.6 na página 313).

Exemplo 5.23. Do Teorema 5.7 segue-se que n vetores LI do $\mathbb{R}^n$ formam uma base de $\mathbb{R}^n$. Por exemplo, 3 vetores LI do $\mathbb{R}^3$ formam uma base de $\mathbb{R}^3$.

Cópia Digital

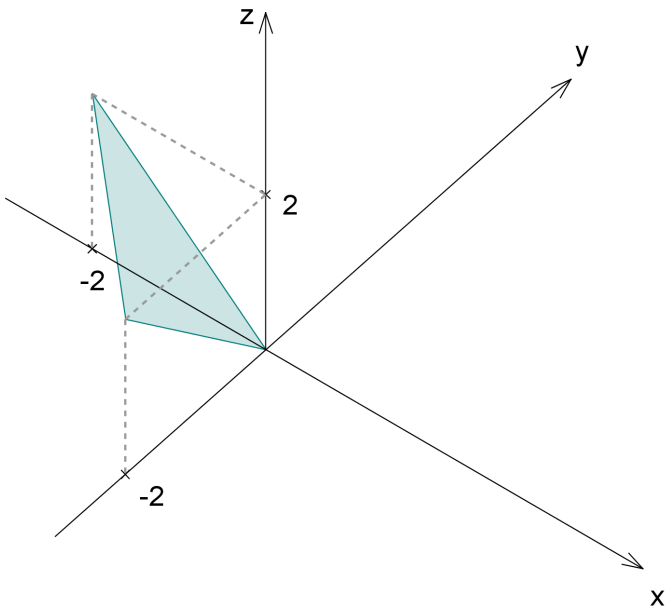

Figura 5.24. O subespaço $\mathbb{W}$ do Exemplo 5.24

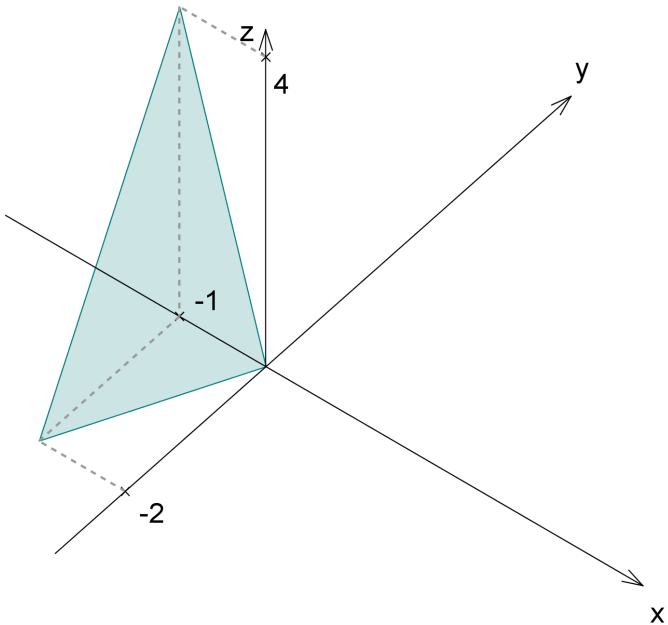

Figura 5.25. O subespaço $\mathbb{V}$ do Exemplo 5.24

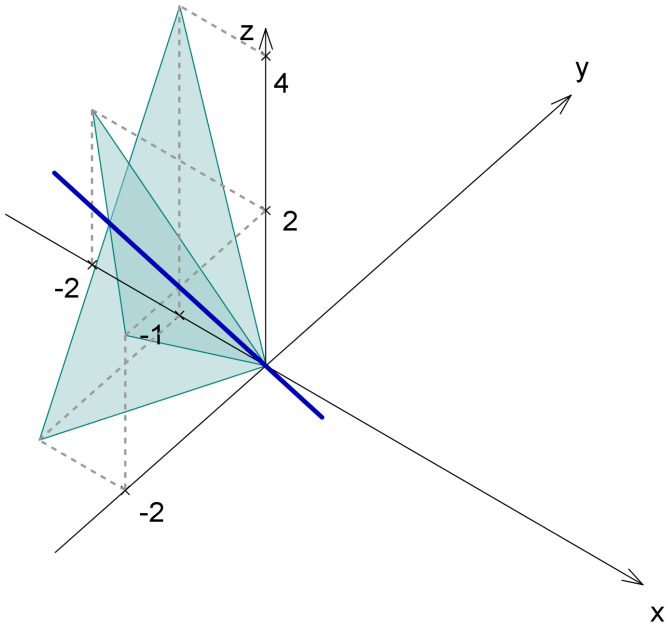

Figura 5.26. Os subespaços $\mathbb{W}$, $\mathbb{V}$ e $\mathbb{V} \cap \mathbb{W}$ do Exemplo 5.24

Exemplo 5.24. Sejam $\mathbb{W}$ o plano $x+y+z=0$ e $\mathbb{V}$ o plano $4x-2y+z=0$. Assim, o plano $\mathbb{W}$ tem vetor normal $N_1=(1,1,1)$ e o plano $\mathbb{V}$ tem vetor normal $N_2=(4,-2,1)$. A interseção $\mathbb{W}\cap\mathbb{V}$ é a reta cujo vetor diretor é
$V=N_1\times N_2=(3,3,-6)$ (revise o Exemplo 4.7 na página 237) e que passa pela origem. Assim, a reta que é a interseção, $\mathbb{V}\cap\mathbb{W}$, tem equação $(x,y,z)=t(3,3,-6)$, para todo $t\in\mathbb{R}$. Portanto, o vetor $V=(3,3,-6)$ gera a interseção $\mathbb{V}\cap\mathbb{W}$. Como um vetor não nulo é LI, o conjunto $\{V=(3,3,-6)\}$ é uma base da reta que é a interseção $\mathbb{V}\cap\mathbb{W}$.

Alternativamente, podemos encontrar as equações paramétricas da reta $\mathbb{V}\cap\mathbb{W}$, interseção dos planos determinando a solução geral do sistema (5.17)

$$\begin{array}{lrl} \mathbb{W}: & x+y+z & =0\,, \\ \mathbb{V}: & 4x-2y+z & =0\,. \end{array} \tag{5.17}$$

Para isto devemos escalonar a matriz do sistema (5.17):

$$\left[\begin{array}{ccc:c} 1 & 1 & 1 & 0 \\ 4 & -2 & 1 & 0 \end{array}\right]$$

Precisamos "zerar" o outro elemento da 1ª coluna, que é a coluna do pivô, para isto, adicionamos à 2ª linha, -4 vezes a 1ª linha.

$$\boxed{-4*1^{\text{a}}\text{ linha} + 2^{\text{a}}\text{ linha} \longrightarrow 2^{\text{a}}\text{ linha}} \qquad \left[\begin{array}{ccc:c} 1 & 1 & 1 & 0 \\ 0 & -6 & -3 & 0 \end{array}\right]$$

Agora, já podemos obter facilmente a solução geral do sistema dado, já que ele é equivalente ao sistema

$$\left\{\begin{array}{rcrcrcl} x & + & y & + & z & = & 0 \\ & & -6y & - & 3z & = & 0 \end{array}\right.$$

A variável z é uma variável livre. Podemos dar a ela um valor arbitrário, digamos t,

Cópia Digital

para $t \in \mathbb{R}$ qualquer. Assim, a solução geral do sistema (5.17) é

$$\begin{cases} x &= -\frac{1}{2}t \\ y &= -\frac{1}{2}t \\ z &= t \end{cases} \quad \text{para todo } t \in \mathbb{R}.$$

A reta que é a interseção, $\mathbb{V} \cap \mathbb{W}$, tem equação $(x, y, z) = t(-1/2, -1/2, 1)$, para todo $t \in \mathbb{R}$ (revise o Exemplo 4.7 na página 237). Portanto, o vetor $V = (-1/2, -1/2, 1)$ gera a interseção $\mathbb{V} \cap \mathbb{W}$. Como um vetor não nulo é LI, o conjunto $\{V = (-1/2, -1/2, 1)\}$ é uma base do subespaço que é a reta interseção de $\mathbb{V}$ com $\mathbb{W}$.

Observação. Como no exemplo anterior, em geral, o espaço solução de um sistema linear homogêneo pode ser visto como uma interseção de subespaços que são as soluções de sistemas formados por subconjuntos de equações do sistema inicial.

Exemplo 5.25. Considere o subespaço $\mathbb{W} = \{(a + c, b + c, a + b + 2c) \mid a, b, c \in \mathbb{R}\}$ de $\mathbb{R}^3$. Vamos encontrar um conjunto de geradores e uma base para $\mathbb{W}$.

Qualquer elemento V de $\mathbb{W}$ pode ser escrito como uma soma de vetores, sendo um vetor para cada parâmetro e cada vetor dependendo apenas de um parâmetro, obtendo

$$\begin{aligned} V = (a + c, b + c, a + b + 2c) &= (a, 0, a) + (0, b, b) + (c, c, 2c) \\ &= a(1, 0, 1) + b(0, 1, 1) + c(1, 1, 2). \end{aligned}$$

Logo, definindo $V_1 = (1, 0, 1)$, $V_2 = (0, 1, 1)$ e $V_3 = (1, 1, 2)$, temos que $\{V_1, V_2, V_3\}$ gera $\mathbb{W}$. Para sabermos se $\{V_1, V_2, V_3\}$ é base de $\mathbb{W}$, precisamos verificar se V_1, V_2 e V_3 são LI. Para isto temos que saber se a equação vetorial

$$xV_1 + yV_2 + zV_3 = \bar{0} \tag{5.18}$$

Cópia Digital

ou equivalentemente,

$$A\,X = \bar{0}, \quad \text{em que} \quad A = [\ V_1\ V_2\ V_3\ ]$$

só possui a solução trivial. Escalonando a matriz A, obtemos

$$R = \begin{bmatrix} 1 & 0 & 1 \\ 0 & 1 & 1 \\ 0 & 0 & 0 \end{bmatrix}.$$

Logo 5.18 tem solução não trivial. Assim, os vetores V_1, V_2 e V_3 são LD. A solução de (5.18) é dada por $x = -\alpha, y = -\alpha$ e $z = \alpha$, para todo $\alpha \in \mathbb{R}$. Substituindo-se esta solução em (5.18) obtemos

$$-\alpha V_1 - \alpha V_2 + \alpha V_3 = \bar{0}$$

Tomando-se $\alpha = 1$ obtemos $V_3 = V_2 + V_1$. Assim, o vetor V_3 pode ser descartado na geração de $\mathbb{W}$, pois ele é combinação linear dos outros dois. Logo, apenas V_1 e V_2 são suficientes para gerar $\mathbb{W}$. Como além disso, os vetores V_1 e V_2 são tais que um não é múltiplo escalar do outro, então eles são LI e portanto $\{V_1, V_2\}$ é uma base de $\mathbb{W}$. Observe que a mesma relação que vale entre as colunas de R vale entre as colunas de A (por que?).

Exemplo 5.26. Considere os vetores $V_1 = (-1, 1, 0, -3)$ e $V_2 = (-3, 3, 2, -1)$ linearmente independentes de $\mathbb{R}^4$. Vamos encontrar vetores V_3 e V_4 tais que $\{V_1, V_2, V_3, V_4\}$ formam uma base de $\mathbb{R}^4$. Escalonando a matriz cujas linhas são os vetores V_1 e V_2,

$$A = \begin{bmatrix} -1 & 1 & 0 & -3 \\ -3 & 3 & 2 & -1 \end{bmatrix}, \quad \text{obtemos} \quad R = \begin{bmatrix} 1 & -1 & 0 & 3 \\ 0 & 0 & 1 & 4 \end{bmatrix}$$

Vamos inserir linhas que são vetores da base canônica na matriz R até conseguir uma matriz 4×4 triangular superior com os elementos da diagonal diferentes de

Cópia Digital

zero. Neste caso acrescentando as linhas $V_3 = [\ 0\ 1\ 0\ 0\ ]$ e $V_4 = [\ 0\ 0\ 0\ 1\ ]$ em posições adequadas obtemos a matriz

$$\bar{R} = \begin{bmatrix} 1 & -1 & 0 & 3 \\ 0 & 1 & 0 & 0 \\ 0 & 0 & 1 & 4 \\ 0 & 0 & 0 & 1 \end{bmatrix}$$

Vamos verificar que V_1, V_2, V_3 e V_4 são LI.

$$x_1V_1 + x_2V_2 + x_3V_3 + x_4V_4 = \bar{0}$$

é equivalente ao sistema linear

$$CX = \bar{0}, \quad \text{em que } C = [\ V_1\ V_2\ V_3\ V_4\ ].$$

Mas como $\det(\bar{R}) \neq 0$, então $\det(C) \neq 0$, pelo Teorema 2.13 na página 108, pois $\bar{R}$ pode ser obtida de C^t aplicando-se operações elementares. Logo $\{V_1, V_2, V_3, V_4\}$ é LI. Como a dimensão do $\mathbb{R}^4$ é igual à 4 , então pelo Teorema 5.7 na página 319, $\{V_1, V_2, V_3, V_4\}$ é uma base de $\mathbb{R}^4$.

Cópia Digital

Exercícios Numéricos (respostas na página 572)

5.2.1. Encontre um conjunto de geradores para o espaço solução do sistema homogêneo $AX = \bar{0}$, em que

(a) $A = \begin{bmatrix} 1 & 0 & 1 & 0 \\ 1 & 2 & 3 & 1 \\ 2 & 1 & 3 & 1 \end{bmatrix}$;

(b) $A = \begin{bmatrix} 1 & 1 & 2 & -1 \\ 2 & 3 & 6 & -2 \\ -2 & 1 & 2 & 2 \end{bmatrix}$.

5.2.2. Para as matrizes A dadas, encontre os valores de λ tais que o sistema $AX = \lambda X$ tem solução não trivial e para estes valores de λ, encontre uma base para o espaço solução:

(a) $A = \begin{bmatrix} 0 & 0 & 1 \\ 1 & 0 & -3 \\ 0 & 1 & 3 \end{bmatrix}$;

(b) $A = \begin{bmatrix} 2 & 2 & 3 & 4 \\ 0 & 2 & 3 & 2 \\ 0 & 0 & 1 & 1 \\ 0 & 0 & 0 & 1 \end{bmatrix}$;

(c) $A = \begin{bmatrix} 1 & 1 & -2 \\ -1 & 2 & 1 \\ 0 & 1 & -1 \end{bmatrix}$;

(d) $A = \begin{bmatrix} -1 & 2 & 2 & 0 \\ -1 & 2 & 1 & 0 \\ -1 & 1 & 2 & 0 \\ 0 & 0 & 0 & 1 \end{bmatrix}$.

(e) $A = \begin{bmatrix} 2 & 3 & 0 \\ 0 & 1 & 0 \\ 0 & 0 & 2 \end{bmatrix}$;

(f) $A = \begin{bmatrix} 2 & 3 & 0 \\ 0 & 2 & 0 \\ 0 & 0 & 2 \end{bmatrix}$;

5.2.3. Determine uma base para a reta interseção dos planos $x - 7y + 5z = 0$ e $3x - y + z = 0$.

5.2.4. Sejam $V_1 = (4, 2, -3)$, $V_2 = (2, 1, -2)$ e $V_3 = (-2, -1, 0)$.

(a) Mostre que V_1, V_2 e V_3 são LD.

(b) Mostre que V_1 e V_2 são LI.

(c) Qual a dimensão do subespaço gerado por V_1, V_2 e V_3, ou seja, do conjunto das combinações lineares de V_1, V_2 e V_3.

(d) Descreva geometricamente o subespaço gerado por V_1, V_2 e V_3

5.2.5. Dados $V_1 = (2, 1, 3)$ e $V_2 = (2, 6, 4)$:

Cópia Digital

(a) Os vetores V_1 e V_2 geram o $\mathbb{R}^3$? Justifique.

(b) Seja V_3 um terceiro vetor do $\mathbb{R}^3$. Quais as condições sobre V_3, para que $\{V_1, V_2, V_3\}$ seja uma base de $\mathbb{R}^3$?

(c) Encontre um vetor V_3 que complete junto com V_1 e V_2 uma base do $\mathbb{R}^3$.

5.2.6. Seja $\mathbb{W}$ o plano $x + 2y + 4z = 0$. Obtenha uma base $\{V_1, V_2, V_3\}$ de $\mathbb{R}^3$ tal que V_1 e V_2 pertençam a $\mathbb{W}$.

5.2.7. Considere os seguintes subespaços de $\mathbb{R}^3$:

$$\mathbb{V} = [(-1,2,3),(1,3,4)] \quad \text{e} \quad \mathbb{W} = [(1,2,-1),(0,1,1)].$$

Encontre as equações paramétricas da reta $\mathbb{V} \cap \mathbb{W}$ e uma base para o subespaço $\mathbb{V} \cap \mathbb{W}$. A notação $[V_1, V_2]$ significa o subespaço gerado por V_1 e V_2, ou seja, o conjunto de todas as combinações lineares de V_1 e V_2.

5.2.8. Seja $\mathbb{V} = \{(3a + 4b - 4c, 2a - 4b - 6c, -2a - 4b + 2c) \mid a, b, c \in \mathbb{R}\}$ um subespaço de $\mathbb{R}^3$.

(a) Determine um conjunto de geradores para $\mathbb{V}$.

(b) Determine uma base para $\mathbb{V}$.

5.2.9. Dados $V_1 = (-3,5,2,1)$ e $V_2 = (1,-2,-1,2)$:

(a) Os vetores V_1 e V_2 geram o $\mathbb{R}^4$? Justifique.

(b) Sejam V_3 e V_4 vetores do $\mathbb{R}^4$. Quais as condições sobre V_3 e V_4 para que $\{V_1, V_2, V_3, V_4\}$ seja uma base de $\mathbb{R}^4$?

(c) Encontre vetores V_3 e V_4 que complete junto com V_1 e V_2 uma base do $\mathbb{R}^4$.

5.2.10. Dê exemplo de:

(a) Três vetores: V_1, V_2 e V_3, sendo $\{V_1\}$ LI, $\{V_2, V_3\}$ LI, V_2 e V_3 não são múltiplos de V_1 e $\{V_1, V_2, V_3\}$ LD.

(b) Quatro vetores: V_1, V_2, V_3 e V_4, sendo $\{V_1, V_2\}$ LI, $\{V_3, V_4\}$ LI, V_3 e V_4 não são combinação linear de V_1 e V_2 e $\{V_1, V_2, V_3, V_4\}$ LD.

Cópia Digital

5.2.11. Considere a seguinte matriz

$$A = \begin{bmatrix} 0 & 1 & -5 & -3 \\ 2 & -2 & -4 & 0 \\ -1 & 2 & 4 & 0 \\ 2 & -4 & -4 & 2 \end{bmatrix}$$

(a) Determine os valores de $\lambda \in \mathbb{R}$ tais que o sistema $AX = \lambda X$ tem solução não trivial.

(b) Para cada valor de λ encontrado no item anterior, encontre uma base para o espaço solução.

Exercícios Teóricos

5.2.12. Seja A uma matriz $m \times n$. Mostre que se o conjunto solução do sistema linear $AX = B$ é um subespaço, então $B = \bar{0}$, ou seja, o sistema linear é homogêneo. (Sugestão: se X é solução de $AX = B$, então $Y = 0\,X$ também o é.)

5.2.13. Determine uma base para o plano $ax + by + cz = 0$ no caso em que $b \neq 0$ e no caso em que $c \neq 0$.

5.2.14. Sejam V e W vetores do $\mathbb{R}^n$. Mostre que o conjunto dos vetores da forma $\alpha V + \beta W$ é um subespaço do $\mathbb{R}^n$.

5.2.15. Mostre que se uma reta em $\mathbb{R}^2$ ou em $\mathbb{R}^3$ não passa pela origem, então ela não é um subespaço. (Sugestão: se ela fosse um subespaço, então ...)

Cópia Digital

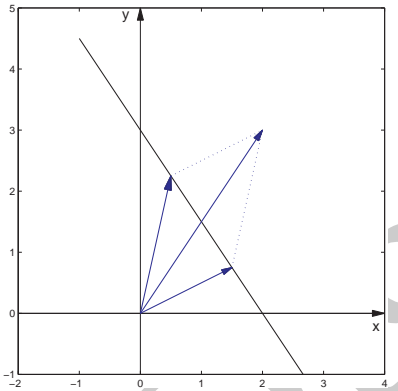

5.2.16. Sejam A uma matriz $m \times n$ e B uma matriz $m \times 1$. Mostre que o conjunto dos vetores B para os quais o sistema $A\,X = B$ tem solução é um subespaço de $\mathbb{R}^m$. Ou seja, mostre que o conjunto

$$\mathcal{I}(A) = \{B \in \mathbb{R}^m \mid B = A\,X, \text{ para algum } X \in \mathbb{R}^n\}$$

é um subespaço de $\mathbb{R}^m$.

5.2.17. Sejam $\mathbb{W}_1$ e $\mathbb{W}_2$ dois subespaços.

(a) Mostre que $\mathbb{W}_1 \cap \mathbb{W}_2$ é um subespaço.

(b) Mostre que $\mathbb{W}_1 \cup \mathbb{W}_2$ é um subespaço se, e somente se, $\mathbb{W}_1 \subseteq \mathbb{W}_2$ ou $\mathbb{W}_2 \subseteq \mathbb{W}_1$.

(c) Definimos a **soma dos subespaços** $\mathbb{W}_1$ e $\mathbb{W}_2$ por

$$\mathbb{W}_1 + \mathbb{W}_2 = \{V_1 + V_2 \mid V_1 \in \mathbb{W}_1 \text{ e } V_2 \in \mathbb{W}_2\}.$$

Mostre que $\mathbb{W}_1 + \mathbb{W}_2$ é um subespaço que contém $\mathbb{W}_1$ e $\mathbb{W}_2$.

5.2.18. Sejam $\mathbb{W}$ um subespaço de $\mathbb{R}^n$ e $\{W_1, \ldots, W_k\}$ uma base de $\mathbb{W}$. Defina a matriz $B = [\ W_1 \ldots W_k\ ]^t$, com $W_1, \ldots, W_k$ escritos como matrizes colunas. Sejam $\mathbb{W}^\perp$ o espaço solução do sistema homogêneo $BX = \bar{0}$

Cópia Digital

e $\{V_1, \ldots, V_p\}$ uma base de $\mathbb{W}^\perp$. Defina a matriz $A = [\ V_1 \ldots V_p\ ]^t$, com $V_1, \ldots, V_p$ escritos como matrizes colunas. Mostre que $\mathbb{W}$ é o espaço solução do sistema homogêneo $AX = \bar{0}$, ou seja,

$$\mathbb{W} = \{X \in \mathbb{R}^p \mid AX = \bar{0}\}.$$

5.2.19. Sejam A uma matriz $m \times n$ e B uma matriz $m \times 1$. Seja X_0 uma solução (particular) do sistema linear $A\,X = B$. Mostre que se $\{V_1, \ldots, V_k\}$ é uma base para o espaço solução do sistema homogêneo $AX = \bar{0}$, então toda solução de $A\,X = B$ pode ser escrita na forma

$$X = X_0 + \alpha_1 V_1 + \ldots + \alpha_k V_k,$$

em que $\alpha_1, \ldots, \alpha_k$ são escalares. (Sugestão: use o Exercício 1.2.21 na página 66)

5.2.20. Mostre que a dimensão do subespaço gerado pelas linhas de uma matriz escalonada reduzida é igual à dimensão do subespaço gerado pelas suas colunas.

5.2.21. Mostre que a dimensão do subespaço gerado pelas linhas de uma matriz é igual à dimensão do subespaço gerado pelas suas colunas. (Sugestão: Considere a forma escalonada reduzida da matriz A e use o exercício anterior.)

Cópia Digital

Apêndice IV: Outros Resultados

Teorema 5.8. *Um subconjunto $\{V_1, V_2, \ldots, V_m\}$ de um subespaço $\mathbb{W}$ é uma base para $\mathbb{W}$ se, e somente se, todo vetor X de $\mathbb{W}$ é escrito de maneira única como combinação linear de $V_1, V_2, \ldots, V_m$.*

Demonstração. Em primeiro lugar, suponha que todo vetor X de $\mathbb{W}$ é escrito de maneira única como combinação linear de $V_1, \ldots, V_m$. Vamos mostrar que $\{V_1, V_2, \ldots, V_m\}$ é uma base de $\mathbb{W}$. Como todo vetor é escrito como combinação linear de $V_1, \ldots, V_m$, basta mostrarmos que $V_1, \ldots, V_m$ são LI. Considere a equação

$$x_1 V_1 + \ldots + x_m V_m = \bar{0}.$$

Como todo vetor é escrito de maneira única como combinação linear de $V_1, \ldots, V_m$, em particular temos que para $X = \bar{0}$,

$$x_1 V_1 + \ldots + x_m V_m = \bar{0} = 0V_1 + \ldots + 0V_m,$$

o que implica que $x_1 = 0, \ldots, x_m = 0$, ou seja, $V_1, \ldots, V_m$ são linearmente independentes. Portanto, $\{V_1, V_2, \ldots, V_m\}$ é base de $\mathbb{W}$.

Suponha, agora, que $\{V_1, V_2, \ldots, V_m\}$ é base de $\mathbb{W}$. Seja X um vetor qualquer de $\mathbb{W}$. Se

$$x_1 V_1 + \ldots + x_m V_m = X = y_1 V_1 + \ldots + y_m V_m,$$

Copia Digital

então

$$(x_1 - y_1)V_1 + \ldots + (x_m - y_m)V_m = \bar{0}.$$

Como $V_1, \ldots, V_m$ formam uma base de $\mathbb{W}$, então eles são LI, o que implica que $x_1 = y_1, \ldots, x_m = y_m$. Portanto, todo vetor X de $\mathbb{W}$ é escrito de maneira única como combinação linear de $V_1, \ldots, V_m$. ■

Teorema 5.9. *Se $\mathcal{S} = \{V_1, \ldots, V_k\}$ é um conjunto de vetores que gera um subespaço $\mathbb{W}$, ou seja, $\mathbb{W} = [\mathcal{S}] = [V_1, \ldots, V_k]$, então existe um subconjunto de $\mathcal{S}$ que é base de $\mathbb{W}$.*

Demonstração. Se $\mathcal{S}$ é LI, então $\mathcal{S}$ é uma base de $\mathbb{W}$. Caso contrário, $\mathcal{S}$ é LD e pelo Teorema 5.5 na página 298, um dos vetores de $\mathcal{S}$ é combinação linear dos outros. Assim, o subconjunto de $\mathcal{S}$ obtido retirando-se este vetor continua gerando $\mathbb{W}$. Se esse subconjunto for LI, temos uma base para $\mathbb{W}$, caso contrário, continuamos retirando vetores do subconjunto até obtermos um subconjunto LI e aí neste caso temos uma base para $\mathbb{W}$. ■

Vamos mostrar que se a dimensão de um subespaço $\mathbb{W}$ é m, então m vetores que geram o subespaço, $\mathbb{W}$, formam uma base (Corolário 5.10) e que não podemos ter menos que m vetores gerando o subespaço (Corolário 5.11).

São simples as demonstrações dos seguintes corolários, as quais deixamos como exercício.

Cópia Digital

Corolário 5.10. *Em um subespaço, $\mathbb{W}$, de dimensão $m > 0$, m vetores que geram o subespaço, são LI e portanto formam uma base.*

Corolário 5.11. *Em um subespaço, $\mathbb{W}$, de dimensão $m > 0$, um conjunto com menos de m vetores não gera o subespaço.*

Teorema 5.12. *Se $\mathcal{R} = \{V_1, \ldots, V_k\}$ é um conjunto de vetores LI em um subespaço $\mathbb{W}$ de $\mathbb{R}^n$, então o conjunto $\mathcal{R}$ pode ser completado até formar uma base de $\mathbb{W}$, ou seja, existe um conjunto $\mathcal{S} = \{V_1, \ldots, V_k, V_{k+1} \ldots, V_m\}$ ($\mathcal{R} \subseteq \mathcal{S}$), que é uma base de $\mathbb{W}$.*

Demonstração. Se $\{V_1, \ldots, V_k\}$ gera $\mathbb{W}$, então $\{V_1, \ldots, V_k\}$ é uma base de $\mathbb{W}$. Caso contrário, seja V_{k+1} um vetor que pertence a $\mathbb{W}$, mas não pertence ao subespaço gerado por $\{V_1, \ldots, V_k\}$. Então, o conjunto $\{V_1, \ldots, V_k, V_{k+1}\}$ é LI, pois caso contrário $x_1V_1 + \ldots + x_{k+1}V_{k+1} = \bar{0}$, implicaria que $x_{k+1} \neq 0$ (por que?) e assim, V_{k+1} seria combinação linear de $V_1, \ldots, V_k$, ou seja, V_{k+1} pertenceria ao subespaço $\mathbb{W}_k$. Se $\{V_1, \ldots, V_{k+1}\}$ gera $\mathbb{W}$, então $\{V_1, \ldots, V_{k+1}\}$ é uma base de $\mathbb{W}$. Caso contrário, o mesmo argumento é repetido para o subespaço gerado por $\{V_1, \ldots, V_k, V_{k+1}\}$.

Pelo Corolário 5.4 na página 296 este processo tem que parar, ou seja, existe um inteiro positivo $m \leq n$ tal que $\{V_1, \ldots, V_k, V_{k+1}, \ldots, V_m\}$ é LI, mas $\{V_1, \ldots, V_k, V_{k+1}, \ldots, V_m, V\}$ é LD, para qualquer vetor V de $\mathbb{W}$. O que implica que V é combinação linear de $\{V_1, \ldots, V_k, V_{k+1}, \ldots, V_m\}$ (por que?). Portanto, $\{V_1, \ldots, V_k, V_{k+1}, \ldots, V_m\}$ é uma base de $\mathbb{W}$. ■

Cópia Digital

Corolário 5.13. *Todo subespaço de $\mathbb{R}^n$ diferente do subespaço trivial $\{\bar{0}\}$ tem uma base e a sua dimensão é menor ou igual à n.*

Os próximos resultados são aplicações dos resultados anteriores às matrizes.

Proposição 5.14. *Sejam A e B matrizes $m \times n$ equivalentes por linhas. Sejam $A_1, \ldots, A_n$ as colunas $1, \ldots, n$, respectivamente, da matriz A e $B_1, \ldots, B_n$ as colunas $1, \ldots, n$, respectivamente, da matriz B.*

(a) *$B_{j_1}, \ldots, B_{j_k}$ são LI se, e somente se, $A_{j_1}, \ldots, A_{j_k}$ também o são.*

(b) *Se existem escalares $\alpha_{j_1}, \ldots, \alpha_{j_k}$ tais que*

$$A_k = \alpha_{j_1} A_{j_1} + \cdots + \alpha_{j_k} A_{j_k},$$

então

$$B_k = \alpha_{j_1} B_{j_1} + \cdots + \alpha_{j_k} B_{j_k},$$

(c) *O subespaço gerado pelas linhas de A é igual ao subespaço gerado pelas linhas de B.*

Demonstração. Se B é equivalente por linhas a A, então B pode ser obtida de A aplicando-se uma sequência de operações elementares. Aplicar uma operação elementar a uma matriz corresponde a multiplicar a matriz à esquerda por uma matriz invertível (Teorema 1.8 na página 54). Seja M o produto das matrizes invertíveis correspondentes às operações elementares aplicadas na matriz A para se obter a matriz B. Então M é invertível e $B = MA$.

(a) Vamos supor que $B_{j_1}, \ldots, B_{j_k}$ são LI e vamos mostrar que $A_{j_1}, \ldots, A_{j_k}$ também o são. Se

$$x_{j_1} A_{j_1} + \cdots + x_{j_k} A_{j_k} = \bar{0},$$

então multiplicando-se à esquerda pela matriz M obtemos

$$x_{j_1} MA_{j_1} + \cdots + x_{j_k} MA_{j_k} = \bar{0}.$$

Como $MA_j = B_j$, para $j = 1, \ldots, n$ (Exercício 1.1.18 (a) na página 25), então

$$x_{j_1} B_{j_1} + \cdots + x_{j_k} B_{j_k} = \bar{0}.$$

Assim, se $B_{j_1}, \ldots, B_{j_k}$ são LI, então $x_{j_1} = \ldots = x_{j_k} = 0$. O que implica que $A_{j_1}, \ldots, A_{j_k}$ também são LI.
Trocando-se B por A o argumento acima mostra que se $A_{j_1}, \ldots, A_{j_k}$ são LI, então $B_{j_1}, \ldots, B_{j_k}$ também o são.

(b) Sejam $\alpha_{j_1}, \ldots, \alpha_{j_k}$ escalares tais que

$$A_k = \alpha_{j_1} A_{j_1} + \cdots + \alpha_{j_k} A_{j_k},$$

então multiplicando-se à esquerda pela matriz M obtemos

$$MA_k = \alpha_{j_1} MA_{j_1} + \cdots + \alpha_{j_k} MA_{j_k}.$$

Como $MA_j = B_j$, para $j = 1, \ldots, n$ (Exercício 1.1.18 (a) na página 25), então

$$B_k = \alpha_{j_1} B_{j_1} + \cdots + \alpha_{j_k} B_{j_k}.$$

Cópia Digital

(c) A matriz B é obtida de A aplicando-se uma sequência de operações elementares às linhas de A. Assim, toda linha de B é uma combinação linear das linhas de A. Logo, o espaço gerado pelas linhas de B está contido no espaço gerado pelas linhas de A. Como toda operação elementar tem uma operação elementar inversa, o argumento anterior também mostra que o espaço gerado pelas linhas de A está contido no espaço gerado pelas linhas de B. Portanto, eles são iguais.

■

Vamos agora provar a unicidade da forma escalonada reduzida.

Teorema 5.15. *Se $R = (r_{ij})_{m\times n}$ e $S = (s_{ij})_{m\times n}$ são matrizes escalonadas reduzidas equivalentes por linhas a uma matriz $A = (a_{ij})_{m\times n}$, então $R = S$.*

Demonstração. Sejam S e R matrizes escalonadas reduzidas equivalentes a A. Sejam $R_1, \ldots, R_n$ as colunas de R e $S_1, \ldots, S_n$ as colunas de S. Seja r o número de linhas não nulas de R. Sejam $j_1, \ldots, j_r$ as colunas onde ocorrem os pivôs das linhas $1, \ldots, r$, respectivamente, da matriz R. Então R e S são equivalentes por linha, ou seja, existe uma sequência de operações elementares que podemos aplicar em R para chegar a S e uma outra sequência de operações elementares que podemos aplicar a S e chegar a R.

Assim, como as colunas $1, \ldots, j_1 - 1$ de R são nulas o mesmo vale para as colunas $1, \ldots, j_1 - 1$ de S. Logo o pivô da 1ª linha de S ocorre numa coluna maior ou igual à

Cópia Digital

j_1. Trocando-se R por S e usando este argumento chegamos a conclusão que $R_{j_1} = S_{j_1}$ e assim $R_1 = S_1, \ldots, R_{j_1} = S_{j_1}$.

Vamos supor que $R_1 = S_1, \ldots, R_{j_k} = S_{j_k}$ e vamos mostrar que

$$R_{j_k+1} = S_{j_k+1}, \ldots, R_{j_{k+1}} = S_{j_{k+1}}, \quad \text{se } k < r \text{ ou}$$

$$R_{j_r+1} = S_{j_r+1}, \ldots, R_n = S_n, \quad \text{se } k = r.$$

Observe que para $j = j_k + 1, \ldots, j_{k+1} - 1$, se $k < r$, ou para $j = j_r + 1, \ldots, n$, se $k = r$, temos que

$$R_j = (r_{1j}, \ldots, r_{kj}, 0, \ldots, 0) = r_{1j}R_{j_1} + \ldots + r_{kj}R_{j_k},$$

o que implica pela Proposição 5.14 (b) na página 337 que

$$S_j = r_{1j}S_{j_1} + \ldots + r_{kj}S_{j_k}.$$

Mas por hipótese $R_{j_1} = S_{j_1}, \ldots, R_{j_k} = S_{j_k}$, então,

$$S_j = r_{1j}R_{j_1} + \ldots + r_{kj}R_{j_k} = R_j,$$

para $j = j_k + 1, \ldots, j_{k+1} - 1$, se $k < r$ ou para $j = j_r + 1, \ldots, n$, se $k = r$.

Logo, se $k < r$, o pivô da $(k+1)$-ésima linha de S ocorre numa coluna maior ou igual à j_{k+1}. Trocando-se R por S e usando o argumento anterior chegamos a conclusão que $R_{j_{k+1}} = S_{j_{k+1}}$ e assim $R_1 = S_1, \ldots, R_{j_r} = S_{j_r}$. E se $k = r$, então

$$R_1 = S_1, \ldots, R_n = S_n.$$

Portanto, $R = S$. ■

Cópia Digital

5.3 Produto Escalar em $\mathbb{R}^n$

5.3.1 Produto Interno

Vimos que podemos estender a soma e a multiplicação de vetores por escalar para o $\mathbb{R}^n$. Podemos estender também os conceitos de produto escalar e ortogonalidade.

Definição 5.7. (a) Definimos o **produto escalar ou interno** de dois vetores $X = (x_1, \ldots, x_n) \in \mathbb{R}^n$ e $Y = (y_1, \ldots, y_n) \in \mathbb{R}^n$ por

$$X \cdot Y = x_1y_1 + x_2y_2 + \ldots + x_ny_n = \sum_{i=1}^{n} x_iy_i\,.$$

(b) Definimos a **norma** de um vetor $X = (x_1, \ldots, x_n) \in \mathbb{R}^n$ por

$$||X|| = \sqrt{X \cdot X} = \sqrt{x_1^2 + \ldots + x_n^2} = \sqrt{\sum_{i=1}^{n} x_i^2}\,.$$

Cópia digital

Escrevendo os vetores como matrizes colunas, o produto interno de dois vetores

$$X = \begin{bmatrix} x_1 \\ \vdots \\ x_n \end{bmatrix} \quad \text{e} \quad Y = \begin{bmatrix} y_1 \\ \vdots \\ y_n \end{bmatrix}$$

pode ser escrito em termos do produto de matrizes como

$$X \cdot Y = X^t Y.$$

Exemplo 5.27. Sejam $V = (1, -2, 4, 3, 5)$ e $W = (5, 3, -1, -2, 1)$ vetores do $\mathbb{R}^5$. O produto escalar entre V e W é dado por

$$V \cdot W = (1)(5) + (-2)(3) + (4)(-1) + (3)(-2) + (5)(1) = -6.$$

As normas de V e W são dadas por

$$||V|| = \sqrt{1^2 + (-2)^2 + 4^2 + 3^2 + 5^2} = \sqrt{55},$$

$$||W|| = \sqrt{5^2 + 3^2 + (-1)^2 + (-2)^2 + 1^2} = \sqrt{40}.$$

São válidas as seguintes propriedades para o produto escalar e a norma de vetores de $\mathbb{R}^n$.

Cópia Digital

Proposição 5.16. *Se X, Y e Z são vetores de $\mathbb{R}^n$ e α é um escalar, então*

(a) $X \cdot Y = Y \cdot X$ *(comutatividade);*

(b) $X \cdot (Y + Z) = X \cdot Y + X \cdot Z$ *(distributividade em relação à soma);*

(c) $(\alpha X) \cdot Y = \alpha(X \cdot Y) = X \cdot (\alpha Y)$;

(d) $X \cdot X = ||X||^2 \geq 0$ *e* $||X|| = 0$ *se, e somente se,* $X = \bar{0}$;

(e) $||\alpha X|| = |\alpha|\,||X||$;

(f) $|X \cdot Y| \leq ||X||||Y||$ *(desigualdade de Cauchy-Schwarz);*

(g) $||X + Y|| \leq ||X|| + ||Y||$ *(desigualdade triangular).*

Demonstração. Sejam $X, Y, Z \in \mathbb{R}^n$ e $\alpha \in \mathbb{R}$. Usando o fato de que se os vetores são escritos como matrizes colunas, então o produto escalar pode ser escrito como o produto de matrizes, $X \cdot Y = X^t Y$, e as propriedades da álgebra matricial (Teorema 1.1 na página 9), temos que

(a) $X \cdot Y = x_1 y_1 + \cdots + x_n y_n = y_1 x_1 + \cdots + y_n x_n = Y \cdot X$.

(b) $X \cdot (Y + Z) = X^t(Y + Z) = X^t Y + X^t Z = X \cdot Y + X \cdot Z$.

(c) $\alpha(X \cdot Y) = \alpha(X^t Y) = (\alpha X^t)Y = (\alpha X)^t Y = (\alpha X) \cdot Y$. A outra igualdade é inteiramente análoga.

(d) $X \cdot X$ é uma soma de quadrados, por isso é sempre maior ou igual à zero e é zero se, e somente se, todas as parcelas são iguais a zero.

Cópia

(e) $||\alpha X||^2 = (\alpha x_1)^2 + \cdots + (\alpha x_n)^2 = \alpha^2(x_1^2 + \cdots + x_n^2) = \alpha^2||X||^2$. Tomando a raiz quadrada, segue-se o resultado.

(f) A norma de $\lambda X + Y$ é maior ou igual à zero, para qualquer λ real. Assim,

$$0 \leq ||\lambda X + Y||^2 = (\lambda X + Y) \cdot (\lambda X + Y) = (||X||^2)\lambda^2 + (2X \cdot Y)\lambda + ||Y||^2,$$

para qualquer λ real. Logo, o discriminante deste trinômio tem que ser menor ou igual à zero. Ou seja, $\Delta = 4(X \cdot Y)^2 - 4||X||^2||Y||^2 \leq 0$. Logo,

$$|X \cdot Y| \leq ||X||\,||Y||.$$

(g) Pelo item anterior temos que

$$\begin{aligned} ||X+Y||^2 &= (X+Y)\cdot(X+Y) = ||X||^2 + 2X\cdot Y + ||Y||^2 \\ &\leq ||X||^2 + 2|X\cdot Y| + ||Y||^2 \\ &\leq ||X||^2 + 2||X||||Y|| + ||Y||^2 = (||X|| + ||Y||)^2. \end{aligned}$$

Tomando a raiz quadrada, segue-se o resultado. ■

Dizemos que dois vetores X e Y são **ortogonais** se $X \cdot Y = 0$. As propriedades do produto escalar permitem introduzir o conceito de bases ortogonais no $\mathbb{R}^n$. Antes temos o seguinte resultado.

Proposição 5.17. *Se $V_1, \ldots, V_k$ são vetores **não nulos** de $\mathbb{R}^n$ **ortogonais**, isto é, $V_i \cdot V_j = 0$, para $i \neq j$, então*

Cópia Digital

(a) *O conjunto* $\{V_1, \ldots, V_k\}$ *é LI.*

(b) *Se* $V = \sum_{i=1}^{k} \alpha_i V_i$, *então* $\alpha_i = \dfrac{V \cdot V_i}{||V_i||^2}$.

Demonstração. (a) Considere a equação vetorial

$$x_1 V_1 + \ldots + x_k V_k = \bar{0}\,. \tag{5.19}$$

Fazendo o produto escalar de ambos os membros de (5.19) com V_i, $i = 1, \ldots, k$ e aplicando as propriedades do produto escalar, obtemos

$$x_1(V_1 \cdot V_i) + \ldots + x_i(V_i \cdot V_i) + \ldots + x_k(V_k \cdot V_i) = 0\,. \tag{5.20}$$

Mas, $V_i \cdot V_j = 0$, se $i \neq j$. Assim, de (5.20) obtemos que

$$x_i ||V_i||^2 = 0\,.$$

Mas, como $V_i \neq \bar{0}$, então $||V_i|| \neq 0$ e $x_i = 0$, para $i = 1 \ldots, k$.

(b) Seja

$$V = \sum_{i=1}^{k} \alpha_i V_i. \tag{5.21}$$

Fazendo o produto escalar de V com V_j, para $j = 1, \ldots, k$, obtemos que

$$V \cdot V_j = \left(\sum_{i=1}^{k} \alpha_i V_i\right) \cdot V_j = \sum_{i=1}^{k} \left(\alpha_i\, V_i \cdot V_j\right) = \alpha_j\, ||V_j||^2.$$

Cópia Digital

Assim,

$$\alpha_j = \frac{V \cdot V_j}{||V_j||^2}, \quad \text{para } j = 1, \ldots, k.$$

■

Observe que o item (a) é uma consequência imediata do item (b).

Definimos a **projeção ortogonal** de um vetor V sobre um vetor não nulo W, por

$$\boxed{\text{proj}_W V = \left(\frac{V \cdot W}{||W||^2}\right) W.}$$

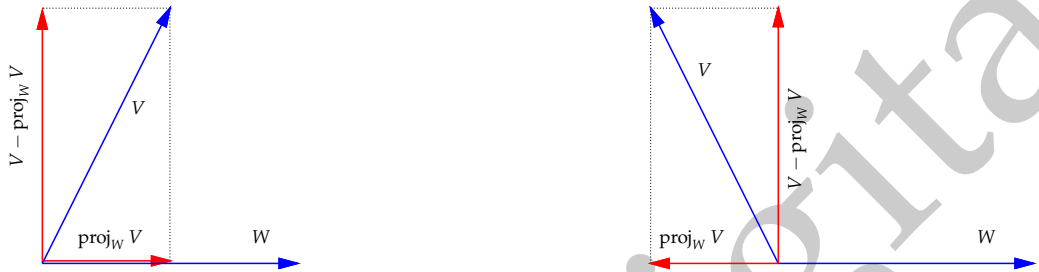

Figura 5.27. Projeção ortogonal do vetor V sobre o vetor W

Observe que a projeção ortogonal de um vetor V sobre um vetor não nulo W é um múltiplo escalar do vetor W. Além disso temos o seguinte resultado.

Cópia Digital

Proposição 5.18. *Seja $W \in \mathbb{R}^n$ um vetor não nulo. Então, $V - \text{proj}_W V$ é ortogonal a W, para qualquer vetor $V \in \mathbb{R}^n$.*

Demonstração. Precisamos calcular o produto escalar de W com $V - \text{proj}_W V$:

$$(V - \text{proj}_W V) \cdot W = V \cdot W - \left(\frac{V \cdot W}{||W||^2}\right) W \cdot W = 0.$$

Portanto, $V - \text{proj}_W V$ é ortogonal a W. ■

O próximo resultado é uma generalização da Proposição 5.18.

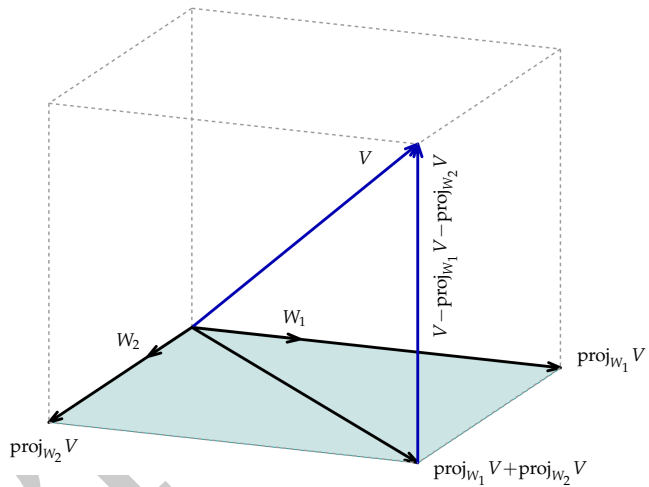

Figura 5.28. $V - \text{proj}_{W_1} V - \text{proj}_{W_2} V$ é ortogonal a W_1 e a W_2

Proposição 5.19. *Sejam $W_1, W_2, \ldots, W_k$ vetores não nulos de $\mathbb{R}^n$, ortogonais entre si, então para qualquer vetor V,*

$$V - \text{proj}_{W_1} V - \ldots - \text{proj}_{W_k} V$$

é ortogonal a W_i, para $i = 1, \ldots, k$.

Demonstração. Vamos calcular o produto interno de $V - \text{proj}_{W_1} V - \ldots - \text{proj}_{W_k} V$ com W_j, para $j = 1, \ldots, k$.

$$\left(V - \sum_{i=1}^{k} \text{proj}_{W_i} V\right) \cdot W_j = V \cdot W_j - \sum_{i=1}^{k} \left(\frac{V \cdot W_i}{||W_i||^2}\right) W_i \cdot W_j = V \cdot W_j - \left(\frac{V \cdot W_j}{||W_j||^2}\right) W_j \cdot W_j = 0,$$

pois $W_i \cdot W_j = 0$, se $i \neq j$ e $W_j \cdot W_j = ||W_j||^2$. ■

Cópia Digital

Cópia Digital

Vamos mostrar no próximo exemplo como encontrar no conjunto solução do sistema linear homogêneo $AX = \bar{0}$ um conjunto com o maior número possível de vetores unitários (com norma igual à 1) ortogonais.

Exemplo 5.28. Considere o sistema linear homogêneo $AX = \bar{0}$, em que

$$A = \begin{bmatrix} 1 & 1 & 0 & 0 & 1 \\ -2 & -2 & 1 & -1 & -1 \\ 1 & 1 & -1 & 1 & 0 \end{bmatrix}.$$

Escalonando a matriz aumentada do sistema acima, obtemos a matriz escalonada reduzida

$$\left[\begin{array}{ccccc:c} 1 & 1 & 0 & 0 & 1 & 0 \\ 0 & 0 & 1 & -1 & 1 & 0 \\ 0 & 0 & 0 & 0 & 0 & 0 \end{array}\right].$$

E assim a solução geral do sistema pode ser escrita como

$$x_1 = -\alpha - \gamma,\ x_2 = \gamma,\ x_3 = -\alpha + \beta,\ x_4 = \beta\ x_5 = \alpha$$

para todos os valores de $\alpha, \beta, \gamma \in \mathbb{R}$, ou seja, o conjunto solução do sistema $AX = \bar{0}$ é

$$\mathbb{W} = \{(x_1, x_2, x_3, x_4, x_5) = (-\alpha - \gamma, \gamma, -\alpha + \beta, \beta, \alpha) \mid \alpha, \beta, \gamma \in \mathbb{R}\}.$$

Agora, um elemento qualquer de $\mathbb{W}$ pode ser escrito como uma combinação linear de vetores de $\mathbb{W}$:

$$\begin{aligned} (-\alpha - \gamma, \gamma, -\alpha + \beta, \beta, \alpha) &= (-\alpha, 0, -\alpha, 0, \alpha) + (0, 0, \beta, \beta, 0) + (-\gamma, \gamma, 0, 0, 0) \\ &= \alpha(-1, 0, -1, 0, 1) + \beta(0, 0, 1, 1, 0) + \gamma(-1, 1, 0, 0, 0) \end{aligned}$$

Cópia Digital

Assim, todo vetor de $\mathbb{W}$ pode ser escrito como combinação linear dos vetores

$$V_1 = (-1,0,-1,0,1),\ V_2 = (0,0,1,1,0) \text{ e } V_3 = (-1,1,0,0,0)$$

pertencentes a $\mathbb{W}$ (V_1 é obtido fazendo-se $\alpha = 1$ e $\beta = \gamma = 0$, V_2 fazendo-se $\alpha = \gamma = 0$ e $\beta = 1$ e V_3 fazendo-se $\alpha = \beta = 0$ e $\gamma = 1$). Além disso segue da equação anterior que V_1, V_2 e V_3 são LI. Logo $\{V_1, V_2, V_3\}$ é uma base de $\mathbb{W}$.

Vamos, agora, encontrar uma base ortonormal para $\mathbb{W}$. Para isso vamos aplicar a Proposição 5.18 na página 347.

$$\begin{aligned}
W_1 &= V_1 = (-1,0,-1,0,1);\\
W_2 &= V_2 - \text{proj}_{W_1} V_2 = (0,0,1,1,0) + \frac{1}{3}(-1,0,-1,0,1) = \frac{1}{3}(-1,0,2,3,1)\\
W_3 &= V_3 - \text{proj}_{W_1} V_3 - \text{proj}_{W_2} V_3 = (-1,1,0,0,0) - \frac{1}{3}(-1,0,-1,0,1) - \frac{1}{15}(-1,0,2,3,1)\\
&= \frac{1}{5}(-3,5,1,-1,-2)
\end{aligned}$$

Agora, vamos "dividir" cada vetor pela sua norma para obtermos vetores de norma igual à 1 (**unitários**).

$$\begin{aligned}
U_1 &= \left(\frac{1}{||W_1||}\right) W_1 = (-\frac{1}{\sqrt{3}}, 0, -\frac{1}{\sqrt{3}}, 0, \frac{1}{\sqrt{3}})\\
U_2 &= \left(\frac{1}{||W_2||}\right) W_2 = (-\frac{1}{\sqrt{15}}, 0, \frac{2}{\sqrt{15}}, \frac{3}{\sqrt{15}}, \frac{1}{\sqrt{15}})\\
U_3 &= \left(\frac{1}{||W_3||}\right) W_3 = (-\frac{3}{2\sqrt{10}}, \frac{5}{2\sqrt{10}}, \frac{1}{2\sqrt{10}}, -\frac{1}{2\sqrt{10}}, -\frac{1}{\sqrt{10}})
\end{aligned}$$

5.3.2 Bases Ortogonais e Ortonormais

Cópia Digital

Definição 5.8. Seja $\{V_1, \ldots, V_k\}$ uma base de um subespaço de $\mathbb{R}^n$.

(a) Dizemos que $\{V_1, \ldots, V_k\}$ é uma **base ortogonal**, se $V_i \cdot V_j = 0$, para $i \neq j$, ou seja, se quaisquer dois vetores da base são ortogonais;

(b) Dizemos que $\{V_1, \ldots, V_k\}$ é uma **base ortonormal**, se além de ser uma base ortogonal, $||V_i|| = 1$, ou seja, o vetor V_i é **unitário**, para $i = 1, \ldots m$.

Exemplo 5.29. A **base canônica de** $\mathbb{R}^n$, que é formada pelos vetores

$$E_1 = (1, 0, \ldots, 0), \quad E_2 = (0, 1, 0, \ldots, 0), \quad \ldots \quad E_n = (0, \ldots, 0, 1)$$

é uma base ortonormal de $\mathbb{R}^n$.

Exemplo 5.30. No Exemplo 5.28, $\{W_1, W_2, W_3\}$ é uma base ortogonal de $\mathbb{W}$ e $\{U_1, U_2, U_3\}$ é uma base ortonormal de $\mathbb{W}$.

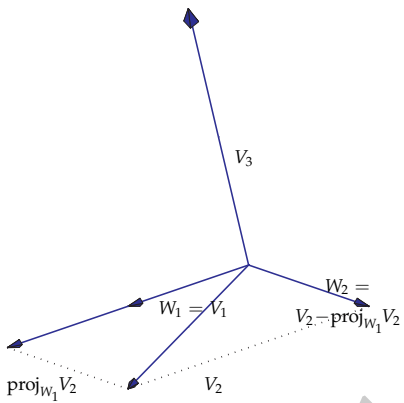

Figura 5.29. $W_1 = V_1$ e $W_2 = V_2 - \text{proj}_{W_1} V_2$

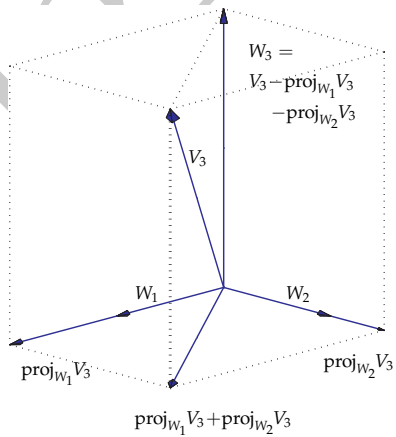

Figura 5.30. $W_3 = V_3 - \text{proj}_{W_1} V_3 - \text{proj}_{W_2} V_3$

O resultado a seguir mostra que o procedimento usado no Exemplo 5.28 conhecido como **processo de ortogonalização de Gram-Schmidt** pode ser aplicado a qualquer subespaço de $\mathbb{R}^n$. Nas Figuras 5.29 e 5.30 vemos como isto é possível no caso em que o subespaço é o $\mathbb{R}^3$, já que o $\mathbb{R}^3$ é subespaço dele mesmo.

Cópia Digital

Cópia Digital

Teorema 5.20 (Gram-Schmidt). *Seja $\{V_1, \ldots, V_k\}$ uma base de um subespaço $\mathbb{W}$ de $\mathbb{R}^n$. Então, existe uma base $\{U_1, \ldots, U_k\}$ de $\mathbb{W}$ que é ortonormal e tal que o subespaço gerado por $U_1, \ldots, U_j$ é igual ao subespaço gerado por $V_1, \ldots, V_j$ para $j = 1, \ldots, k$.*

Demonstração. (a) Sejam

$$\begin{aligned}
W_1 &= V_1\,,\\
W_2 &= V_2 - \text{proj}_{W_1} V_2\,,\\
W_3 &= V_3 - \text{proj}_{W_1} V_3 - \text{proj}_{W_2} V_3\,,\\
&\ldots\\
W_k &= V_k - \text{proj}_{W_1} V_k - \text{proj}_{W_2} V_k \ldots - \text{proj}_{W_{k-1}} V_k.
\end{aligned}$$

Pela Proposição 5.18, segue-se que W_2 é ortogonal a W_1 e $W_2 \neq \bar{0}$, pois V_1 e V_2 são LI Assim, W_1 e W_2 formam uma base ortogonal do subespaço gerado por V_1 e V_2. Agora, supondo que $W_1, \ldots, W_{k-1}$ seja uma base ortogonal do subespaço gerado por $V_1, \ldots, V_{k-1}$, segue-se da Proposição 5.19, que W_k é ortogonal a $W_1, \ldots, W_{k-1}$. $W_k \neq \bar{0}$, pois caso contrário, V_k pertenceria ao subespaço gerado por $W_1, \ldots, W_{k-1}$ que é igual ao subespaço gerado por $V_1, \ldots, V_{k-1}$ e assim $V_1, \ldots, V_k$ seriam LD Como $W_1, \ldots, W_k$ são ortogonais não nulos, pela Proposição 5.17 na página 344, eles são LI e portanto formam uma base do subespaço $\mathbb{W}$.

Cópia Digital

(b) Sejam, agora

$$U_1 = \left(\frac{1}{||W_1||}\right) W_1, \quad U_2 = \left(\frac{1}{||W_2||}\right) W_2, \quad \ldots, \quad U_k = \left(\frac{1}{||W_k||}\right) W_k\,.$$

Assim, $\{U_1, \ldots, U_k\}$ é uma base ortonormal para o subespaço $\mathbb{W}$.

■

Cópia Digital

Exercícios Numéricos (respostas na página 595)

5.3.1. Sejam $X = (1, 1, -2)$ e $Y = (a, -1, 2)$. Para quais valores de a, X e Y são ortogonais?

5.3.2. Sejam $X = (1/\sqrt{2}, 0, 1/\sqrt{2})$ e $Y = (a, 1/\sqrt{2}, -b)$. Para quais valores de a e b, o conjunto $\{X, Y\}$ é ortonormal?

5.3.3. Encontre uma base ortonormal para o plano $x + y + z = 0$.

5.3.4. Encontre um subconjunto com o maior número possível de vetores ortonormais no subespaço dos vetores $(a, b, c, d) \in \mathbb{R}^4$ tais que $a - b - 2c + d = 0$.

5.3.5. Encontre um subconjunto com o maior número possível de vetores ortonormais no conjunto solução do sistema homogêneo

$$\begin{cases} x + y - z + w = 0 \\ 2x + y + 2z - w = 0 \\ 4x + y + 8z - 5w = 0 \\ -x + y - 7z + 5w = 0. \end{cases}$$

5.3.6. Considere as retas $(x, y, z) = t(1, 2, -3)$ e $(x, y, z) = (0, 1, 2) + s(2, 4, -6)$ em $\mathbb{R}^3$. Encontre a equação geral do plano que contém estas duas retas e ache um subconjunto com o maior número possível de vetores ortonormais neste plano.

5.3.7. Use o processo de ortogonalização de Gram-Schmidt para encontrar uma base ortonormal para o subespaço de $\mathbb{R}^4$ que tem como base $\{(1, 1, -1, 0), (0, 2, 0, 1), (-1, 0, 0, 1)\}$.

5.3.8. Aplique o processo de ortogonalização de Gram-Schmidt para obter uma base ortonormal de $\mathbb{R}^3$ a partir da base $\{(1, 1, 1), (0, 1, 1), (1, 2, 3)\}$.

5.3.9. Ache as equações dos planos em $\mathbb{R}^3$ ortogonais ao vetor $(2, 2, 2)$, que distam $\sqrt{3}$ do ponto $(1, 1, 1)$. Estes planos são subespaços de $\mathbb{R}^3$? Caso afirmativo, encontre base(s) ortonormal(is) para ele(s).

Exercícios Teóricos

Cópia Digital

5.3.10. Mostre que se V é ortogonal a W, então V é ortogonal a αW, para todo escalar α.

5.3.11. Mostre que se V é ortogonal a $W_1, \ldots, W_k$, então V é ortogonal a qualquer combinação linear de $W_1, \ldots, W_k$.

5.3.12. Sejam X, Y e Z vetores de $\mathbb{R}^n$. Prove que se $X \cdot Y = X \cdot Z$, então $Y - Z$ é ortogonal a X.

5.3.13. Mostre que se $W_1, \ldots, W_k$ são vetores não nulos ortogonais entre si e $X = \alpha_1 W_1 + \ldots + \alpha_k W_k$, então $X = \text{proj}_{W_1} X + \ldots + \text{proj}_{W_k} X$.

5.3.14. Sejam $V_1, \ldots, V_k$ vetores linearmente dependentes. Mostre que, aplicando-se o processo de ortogonalização de Gram-Schmidt aos vetores $V_1, \ldots, V_k$, se obtém um vetor W_i que é nulo, para algum $i = 1, \ldots, k$. (Sugestão: Seja V_i o primeiro vetor tal que $V_i \in [V_1, \ldots, V_{i-1}] = [W_1, \ldots, W_{i-1}]$ e use o exercício anterior.)

5.3.15. Seja $S = \{W_1, \ldots, W_k\}$ uma base ortogonal de um subespaço $\mathbb{W}$ de $\mathbb{R}^n$. Mostre que um todo vetor V de $\mathbb{W}$ pode ser escrito como

$$V = \frac{V \cdot W_1}{||W_1||^2} W_1 + \frac{V \cdot W_2}{||W_2||^2} W_2 + \ldots + \frac{V \cdot W_k}{||W_k||^2} W_k.$$

(Sugestão: escreva $V = x_1 W_1 + \ldots + x_k W_k$, faça o produto escalar de V com W_i e conclua que $x_i = \frac{V \cdot W_i}{||W_i||^2}$, para $i = 1, \ldots, k$.)

5.3.16. Mostre que o conjunto de todos os vetores do $\mathbb{R}^n$ ortogonais a um dado vetor $V = (a_1, \ldots, a_n)$,

$$\mathbb{W} = \{X = (x_1, \ldots, x_n) \in \mathbb{R}^n \mid X \cdot V = 0\} \quad \text{é um subespaço de } \mathbb{R}^n.$$

5.3.17. Demonstre que, se V e W são vetores quaisquer de $\mathbb{R}^n$, então:

(a) $V \cdot W = \frac{1}{4}[||V + W||^2 - ||V - W||^2]$ (identidade polar);

(b) $||V + W||^2 + ||V - W||^2 = 2(||V||^2 + ||W||^2)$ (lei do paralelogramo).

Cópia Digital

(Sugestão: desenvolva os segundos membros das igualdades acima observando que $||V+W||^2 = (V+W)\cdot(V+W)$ e $||V-W||^2 = (V-W)\cdot(V-W)$)

5.3.18. Seja $\{U_1, \ldots, U_n\}$ uma base ortonormal de $\mathbb{R}^n$. Se $A = [\ U_1\ \ldots\ U_n\ ]$ é uma matriz $n \times n$ cujas colunas são os vetores $U_1, \ldots, U_n$, então A é invertível e $A^{-1} = A^t$. (Sugestão: mostre que $A^t A = I_n$.)

5.3.19. Mostre que o ângulo entre dois vetores não nulos $X = (x_1, \ldots, x_n)$ e $Y = (y_1, \ldots, y_n)$ de $\mathbb{R}^n$, que é definido como sendo o número real θ entre 0 e π tal que

$$\cos\theta = \frac{X \cdot Y}{||X||\,||Y||},$$

está bem definido, ou seja, que existe um tal número real θ e é único. (Sugestão: mostre, usando a desigualdade de Cauchy-Schwarz, que
$-1 \leq \dfrac{X \cdot Y}{||X||\,||Y||} \leq 1$.)

5.3.20. Seja $\mathbb{W}$ um subespaço de $\mathbb{R}^n$. Mostre que o conjunto de todos os vetores ortogonais a todos os vetores de $\mathbb{W}$ é um subespaço de $\mathbb{R}^n$. Este subespaço é chamado de **complemento ortogonal de** $\mathbb{W}$ e denotado por $\mathbb{W}^\perp$, ou seja,

$$\mathbb{W}^\perp = \{X \in \mathbb{R}^n \mid X \cdot Y = 0, \text{para todo } Y \in \mathbb{W}\}.$$

5.3.21. Mostre que todo subespaço $\mathbb{W}$ de $\mathbb{R}^n$ é o espaço solução de um sistema linear homogêneo. (Sugestão: seja $\{W_1, \ldots, W_k\}$ uma base de $\mathbb{W}^\perp$ tome $A = [\ W_1 \ldots W_k\ ]^t$.)

5.3.22. Embora não exista o produto vetorial de dois vetores em $\mathbb{R}^n$, para $n > 3$, podemos definir o **produto vetorial de** $n-1$ **vetores**, $V_1 = (v_{11}, \ldots, v_{1n}), \ldots, V_{n-1} = (v_{(n-1)1}, \ldots, v_{(n-1)n})$ como

$$V_1 \times V_2 \times \cdots \times V_{n-1} = \left((-1)^{n+1}\det(v_{ij})_{j\neq 1}, (-1)^{n+2}\det(v_{ij})_{j\neq 2}, \ldots, (-1)^{2n}\det(v_{ij})_{j\neq n}\right).$$

Mostre que:

(a) $V_1 \times V_2 \times \cdots \times V_{n-1}$ é ortogonal a $V_1, \ldots, V_{n-1}$.
(b) $\alpha(V_1 \times V_2 \times \cdots \times V_{n-1}) = V_1 \times \cdots \alpha V_i \times \cdots \times V_{n-1}$

Cópia Digital

5.4 Mudança de Coordenadas

Cópia Digital

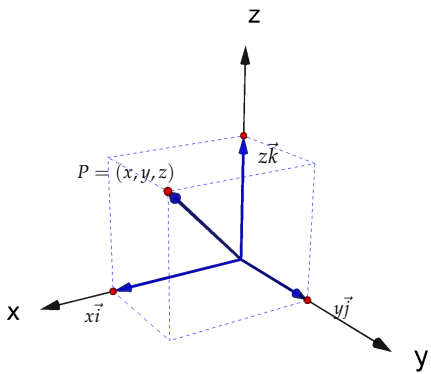

Figura 5.31. $\overrightarrow{OP} = x\vec{i} + y\vec{j} + z\vec{k}$

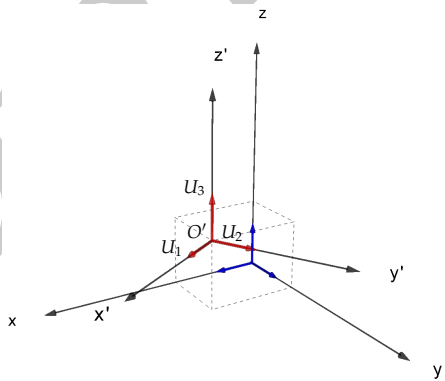

Figura 5.32. Dois sistemas de coordenadas ortogonais $\{O, \vec{i}, \vec{j}, \vec{k}\}$ e $\{O', U_1, U_2, U_3\}$

Cópia Digital

Se as coordenadas de um ponto P no espaço são (x, y, z), então as componentes do vetor $\overrightarrow{OP}$ também são (x, y, z) e então podemos escrever

$$\begin{aligned}\overrightarrow{OP} &= (x, y, z) = (x, 0, 0) + (0, y, 0) + (0, 0, z)\\ &= x(1, 0, 0) + y(0, y, 0) + z(0, 0, 1) = x\vec{i} + y\vec{j} + z\vec{k},\end{aligned}$$

em que $\vec{i} = (1, 0, 0)$, $\vec{j} = (0, 1, 0)$ e $\vec{k} = (0, 0, 1)$. Ou seja, as coordenadas de um ponto P são iguais aos escalares que aparecem ao escrevermos $\overrightarrow{OP}$ como uma combinação linear dos vetores canônicos. Assim, o ponto $O = (0, 0, 0)$ e os vetores $\vec{i}$, $\vec{j}$ e $\vec{k}$ determinam um sistema de coordenadas ortogonal, $\{O, \vec{i}, \vec{j}, \vec{k}\}$. Para resolver alguns problemas geométricos é necessário usarmos um segundo **sistema de coordenadas ortogonal** determinado por uma origem O' e por 3 vetores U_1, U_2 e U_3 ortonormais de $\mathbb{R}^3$.* Por exemplo, se $O' = (2, 3/2, 3/2)$, $U_1 = (\sqrt{3}/2, 1/2, 0)$, $U_2 = (-1/2, \sqrt{3}/2, 0)$ e $U_3 = (0, 0, 1) = \vec{k}$, então $\{O', U_1, U_2, U_3\}$ determina um novo sistema de coordenadas: aquele com origem no ponto O', cujos eixos x', y' e z' são retas que passam por O' orientadas com os sentidos e direções de U_1, U_2 e U_3, respectivamente (Figura 5.32).

As coordenadas de um ponto P no sistema de coordenadas $\{O', U_1, U_2, U_3\}$ é definido como sendo os escalares que aparecem ao escrevermos $\overrightarrow{O'P}$ como combinação linear dos vetores U_1, U_2 e U_3, ou seja, se

$$\overrightarrow{O'P} = x'U_1 + y'U_2 + z'U_3,$$

então as coordenadas de P no sistema $\{O', U_1, U_2, U_3\}$ são dadas por

$$[P]_{\{O', U_1, U_2, U_3\}} = \begin{bmatrix} x' \\ y' \\ z' \end{bmatrix}.$$

*Em geral, um sistema de coordenadas (**não** necessariamente ortogonal) é definido por um ponto O' e três vetores V_1, V_2 e V_3 LI de $\mathbb{R}^3$ (não necessariamente ortonormais) (veja o Exercício 5.4.9 na página 381).

Cópia Digital

Vamos considerar inicialmente o caso em que $O = O'$. Assim, se $\overrightarrow{OP} = (x, y, z)$, então $x'U_1 + y'U_2 + z'U_3 = \overrightarrow{OP}$ é equivalente ao sistema linear

$$QX' = X, \quad \text{em que} \quad Q = [\, U_1 \; U_2 \; U_3 \,], \; X' = \begin{bmatrix} x' \\ y' \\ z' \end{bmatrix}, \; X = \begin{bmatrix} x \\ y \\ z \end{bmatrix}.$$

Como a matriz Q é invertível (por que?) a solução é dada por

$$X' = Q^{-1}X.$$

Mas, como U_1, U_2 e U_3 formam uma base ortonormal de $\mathbb{R}^3$, então

$$Q^tQ = \begin{bmatrix} U_1^t \\ U_2^t \\ U_3^t \end{bmatrix} [\, U_1 \; U_2 \; U_3 \,] = \begin{bmatrix} U_1^tU_1 & U_1^tU_2 & U_1^tU_3 \\ U_2^tU_1 & U_2^tU_2 & U_2^tU_3 \\ U_3^tU_1 & U_3^tU_2 & U_3^tU_3 \end{bmatrix} = \begin{bmatrix} U_1 \cdot U_1 & U_1 \cdot U_2 & U_1 \cdot U_3 \\ U_2 \cdot U_1 & U_2 \cdot U_2 & U_2 \cdot U_3 \\ U_3 \cdot U_1 & U_3 \cdot U_2 & U_3 \cdot U_3 \end{bmatrix} = I_3$$

Assim, a matriz $Q = [\, U_1 \, U_2 \, U_3 \,]$ é invertível e $Q^{-1} = Q^t$. Desta forma as coordenadas de um ponto P no espaço em relação ao sistema $\{O, U_1, U_2, U_3\}$, x', y' e z' estão unicamente determinados e

$$[P]_{\{O,U_1,U_2,U_3\}} = Q^t[P]_{\{O,\vec{i},\vec{j},\vec{k}\}} \quad \text{ou} \quad \begin{bmatrix} x' \\ y' \\ z' \end{bmatrix} = Q^t \begin{bmatrix} x \\ y \\ z \end{bmatrix}.$$

Também no plano temos o mesmo tipo de situação que é tratada de forma inteiramente análoga. As coordenadas de um ponto P no plano em relação a um sistema de coordenadas $\{O', U_1, U_2\}$, em que U_1 e U_2 são vetores que formam uma base ortonormal do $\mathbb{R}^2$, é definido como sendo os escalares que aparecem ao escrevermos $\overrightarrow{O'P}$ como combinação linear de U_1 e U_2, ou seja, se

$$\overrightarrow{O'P} = x'U_1 + y'U_2,$$

Cópia Digital

então as coordenadas de P no sistema $\{O', U_1, U_2\}$ são dadas por

$$[P]_{\{O',U_1,U_2\}} = \begin{bmatrix} x' \\ y' \end{bmatrix}.$$

As coordenadas de um ponto P no plano em relação ao sistema $\{O, U_1, U_2, U_3\}$ estão bem definidas, ou seja, x' e y' estão unicamente determinados e são dados por

$$[P]_{\{O,U_1,U_2\}} = Q^t[P]_{\{O,E_1,E_2\}} \quad \text{ou} \quad \begin{bmatrix} x' \\ y' \end{bmatrix} = Q^t \begin{bmatrix} x \\ y \end{bmatrix},$$

em que $E_1 = (1,0)$ e $E_2 = (0,1)$. Observe que, tanto no caso do plano quanto no caso do espaço, a matriz Q satisfaz, $Q^{-1} = Q^t$. Uma matriz que satisfaz esta propriedade é chamada **matriz ortogonal**.

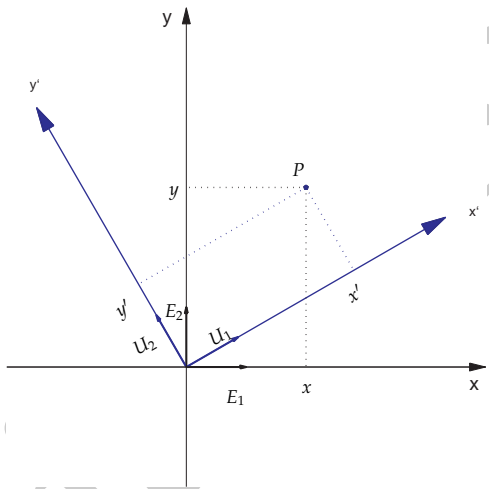

Figura 5.33. Coordenadas de um ponto P em dois sistemas

Exemplo 5.31. Considere o sistema de coordenadas no plano em que $O' = O$ e $U_1 = (\sqrt{3}/2, 1/2)$ e $U_2 = (-1/2, \sqrt{3}/2)$. Se $P = (2,4)$, vamos determinar as coordenadas de P em relação ao novo sistema de coordenadas.

$$Q = [\, U_1 \; U_2 \,] = \begin{bmatrix} \sqrt{3}/2 & -1/2 \\ 1/2 & \sqrt{3}/2 \end{bmatrix}.$$

Assim, as coordenadas de P em relação ao novo sistema de coordenadas são dadas por

$$[P]_{\{O,U_1,U2\}} = Q^t \begin{bmatrix} 2 \\ 4 \end{bmatrix} = \begin{bmatrix} U_1^t \\ U_2^t \end{bmatrix} \begin{bmatrix} 2 \\ 4 \end{bmatrix} = \begin{bmatrix} \sqrt{3}/2 & 1/2 \\ -1/2 & \sqrt{3}/2 \end{bmatrix} \begin{bmatrix} 2 \\ 4 \end{bmatrix} = \begin{bmatrix} 2+\sqrt{3} \\ 2\sqrt{3}-1 \end{bmatrix}.$$

Cópia Digital

Cópia digital

Exemplo 5.32. Considere o mesmo sistema de coordenadas do exemplo anterior, mas agora seja $P = (x, y)$ um ponto qualquer do plano. Vamos determinar as coordenadas de P em relação ao novo sistema de coordenadas.

As coordenadas de P em relação ao novo sistema de coordenadas são dadas por

$$[P]_{\{O,U_1,U2\}} = Q^t \begin{bmatrix} x \\ y \end{bmatrix} = \begin{bmatrix} U_1^t \\ U_2^t \end{bmatrix} \begin{bmatrix} x \\ y \end{bmatrix} = \begin{bmatrix} \sqrt{3}/2 & 1/2 \\ -1/2 & \sqrt{3}/2 \end{bmatrix} \begin{bmatrix} x \\ y \end{bmatrix} = \begin{bmatrix} (\sqrt{3}\,x + y)/2 \\ (-x + \sqrt{3}\,y)/2 \end{bmatrix}.$$

Exemplo 5.33. Vamos agora considerar um problema inverso àqueles apresentados nos exemplos anteriores. Suponha que sejam válidas as seguintes equações

$$\begin{cases} x = \frac{1}{\sqrt{5}}x' + \frac{2}{\sqrt{5}}y' \\ y = \frac{2}{\sqrt{5}}x' - \frac{1}{\sqrt{5}}y' \end{cases},$$

ou equivalentemente

$$\begin{bmatrix} x \\ y \end{bmatrix} = \begin{bmatrix} \frac{1}{\sqrt{5}} & \frac{2}{\sqrt{5}} \\ \frac{2}{\sqrt{5}} & -\frac{1}{\sqrt{5}} \end{bmatrix} \begin{bmatrix} x' \\ y' \end{bmatrix}$$

entre as coordenadas $\begin{bmatrix} x' \\ y' \end{bmatrix}$ de um ponto P em relação a um sistema de coordenadas $\{O, U_1, U_2\}$ e as coordenadas de P, $\begin{bmatrix} x \\ y \end{bmatrix}$, em relação ao sistema de coordenadas original

$$\{O, E_1 = (1, 0), E_2 = (0, 1)\}.$$

Queremos determinar quais são os vetores U_1 e U_2.

Cópia Digital

Os vetores U_1 e U_2 da nova base possuem coordenadas $\begin{bmatrix} 1 \\ 0 \end{bmatrix}$ e $\begin{bmatrix} 0 \\ 1 \end{bmatrix}$, respectivamente, em relação ao novo sistema de coordenadas, $\{O, U_1, U_2\}$. Pois, $U_1 = 1\,U_1 + 0\,U_2$ e $U_2 = 0\,U_1 + 1\,U_2$. Queremos saber quais as coordenadas destes vetores em relação ao sistema de coordenadas original, $\{O, E_1 = (1,0), E_2 = (0,1)\}$. Logo,

$$\begin{aligned} U_1 &= \begin{bmatrix} \frac{1}{\sqrt{5}} & \frac{2}{\sqrt{5}} \\ \frac{2}{\sqrt{5}} & -\frac{1}{\sqrt{5}} \end{bmatrix} \begin{bmatrix} 1 \\ 0 \end{bmatrix} = \begin{bmatrix} \frac{1}{\sqrt{5}} \\ \frac{2}{\sqrt{5}} \end{bmatrix} \\ U_2 &= \begin{bmatrix} \frac{1}{\sqrt{5}} & \frac{2}{\sqrt{5}} \\ \frac{2}{\sqrt{5}} & -\frac{1}{\sqrt{5}} \end{bmatrix} \begin{bmatrix} 0 \\ 1 \end{bmatrix} = \begin{bmatrix} \frac{2}{\sqrt{5}} \\ -\frac{1}{\sqrt{5}} \end{bmatrix} \end{aligned}$$

Ou seja, U_1 e U_2 são as colunas da matriz $Q = \begin{bmatrix} \frac{1}{\sqrt{5}} & \frac{2}{\sqrt{5}} \\ \frac{2}{\sqrt{5}} & -\frac{1}{\sqrt{5}} \end{bmatrix}$.

Cópia Digital

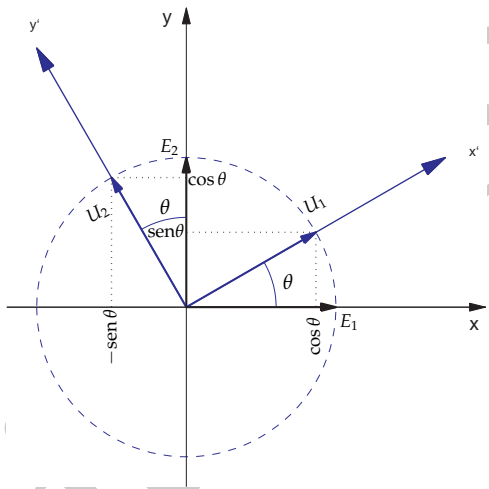

Figura 5.34. Rotação de um ângulo θ

Cópia digital

5.4.1 Rotação

Suponha que o novo sistema de coordenadas $\{O, U_1, U_2\}$ seja obtido do sistema original $\{O, E_1 = (1,0), E_2 = (0,1)\}$ por uma rotação de um ângulo θ. Observando a Figura 5.34, obtemos

$$\begin{array}{rcl} U_1 & = & (\cos\theta, \operatorname{sen}\theta) \\ U_2 & = & (-\operatorname{sen}\theta, \cos\theta) \end{array}$$

seja $P = (x, y)$ um ponto qualquer do plano. Vamos determinar as coordenadas de P em relação ao novo sistema de coordenadas.

A matriz

$$Q = [\ U_1\ U_2\ ] = \begin{bmatrix} \cos\theta & -\operatorname{sen}\theta \\ \operatorname{sen}\theta & \cos\theta \end{bmatrix} = R_\theta$$

é chamada **matriz de rotação**.

As coordenadas de P em relação ao novo sistema de coordenadas são dadas por

$$\begin{bmatrix} x' \\ y' \end{bmatrix} = R_\theta^t \begin{bmatrix} x \\ y \end{bmatrix} = \begin{bmatrix} \cos\theta & \operatorname{sen}\theta \\ -\operatorname{sen}\theta & \cos\theta \end{bmatrix} \begin{bmatrix} x \\ y \end{bmatrix}.$$

O sistema de coordenadas que aparece nos dois primeiros exemplos desta seção podem ser obtidos por uma rotação de um ângulo $\theta = \pi/6$ em relação ao sistema original.

Cópia Digital

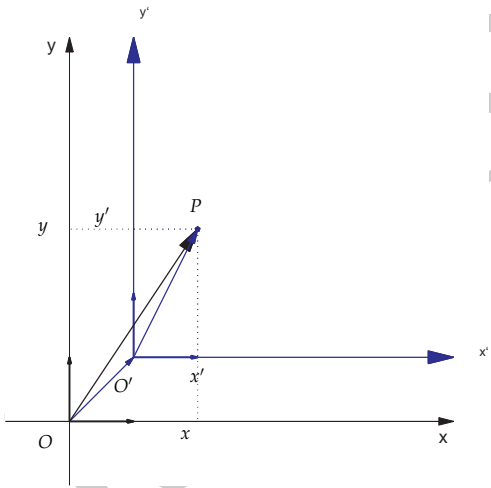

Figura 5.35. Coordenadas de um ponto P em dois sistemas (translação)

Cópia digital

5.4.2 Translação

Vamos considerar, agora, o caso em que $O' \neq O$, ou seja, em que ocorre uma **translação** dos eixos coordenados.

Observando a Figura 5.35, obtemos

$$\overrightarrow{O'P} = \overrightarrow{OP} - \overrightarrow{OO'}. \tag{5.22}$$

Assim, se $\overrightarrow{OO'} = (h, k)$, então

$$\overrightarrow{O'P} = (x', y') = (x, y) - (h, k) = (x - h, y - k)$$

Logo, as coordenadas de P em relação ao novo sistema são dadas por

$$[P]_{\{O', E_1, E_2\}} = \begin{bmatrix} x' \\ y' \end{bmatrix} = \begin{bmatrix} x - h \\ y - k \end{bmatrix}. \tag{5.23}$$

O eixo x′ tem equação $y' = 0$, ou seja, $y = k$ e o eixo y′, $x' = 0$, ou seja, $x = h$.

Cópia Digital

5.4.3 Aplicação: Computação Gráfica - Projeção Ortográfica

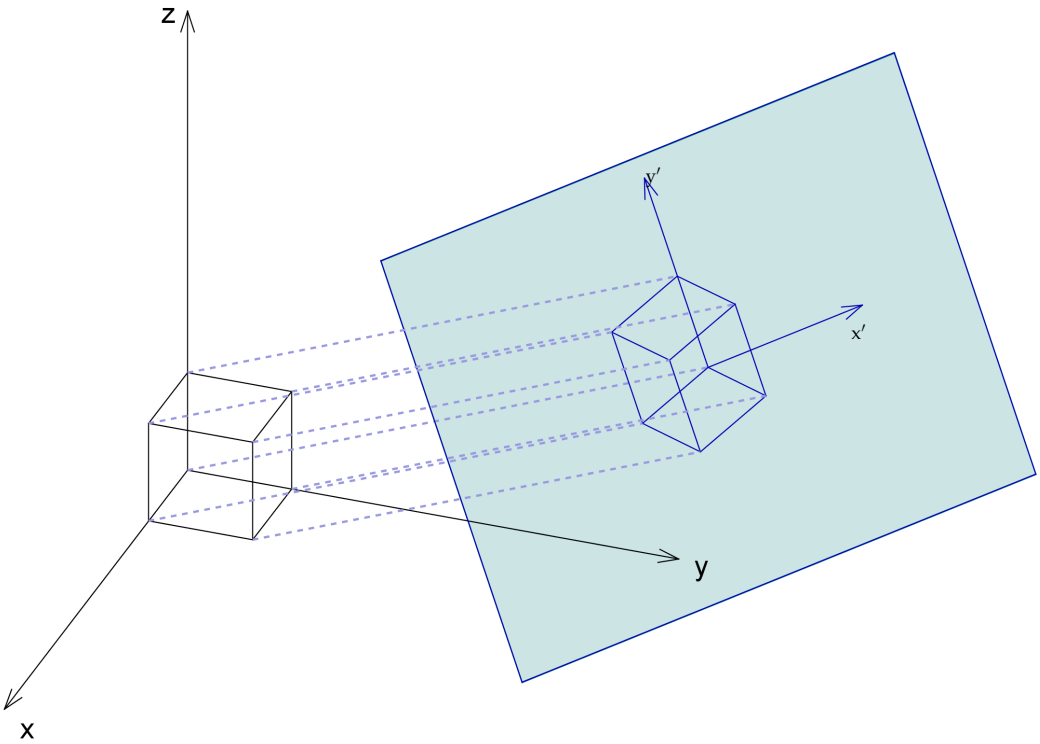

Figura 5.36. Projeção ortográfica de um cubo

Esta projeção é usada para fazer desenhos de objetos tridimensionais no papel ou na tela do computador. Com esta projeção os pontos no espaço são projetados ortogonalmente ao plano do desenho.

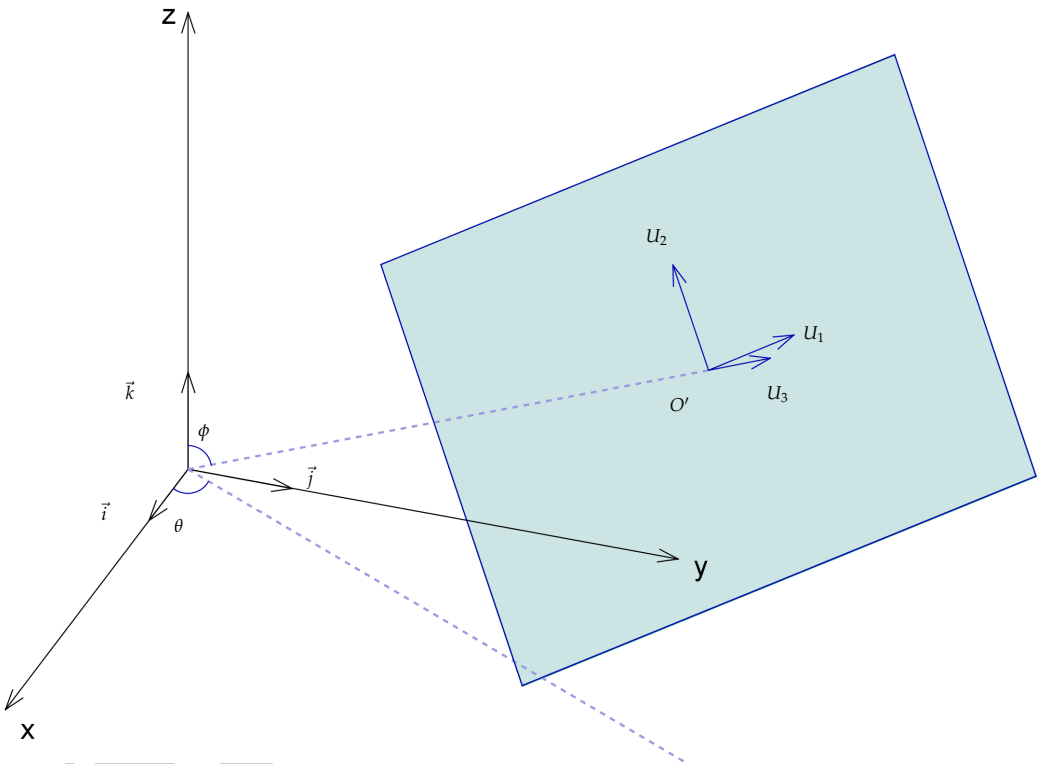

Figura 5.37. sistemas de coordenadas relacionados à projeção ortográfica

Para encontrar a projeção de um ponto P podemos encontrar as coordenadas de P em relação ao sistema $\mathcal{S}' = \{O', U_1, U_2, U_3\}$ e tomar as duas primeiras coordenadas.

Como a projeção em qualquer plano paralelo ao plano do desenho fornece as mesmas coordenadas podemos supor que $O' = O$, ou seja, que os dois sistemas têm a mesma origem.

A relação entre as coordenadas de um ponto nos dois sistemas

$$\mathcal{S}' = \{O, U_1, U_2, U_3\} \quad \text{e} \quad \mathcal{S} = \{O, \vec{i}, \vec{j}, \vec{k}\}$$

é dada por

$$X' = Q^t X, \quad \text{em que } Q = [\, U_1 \, U_2 \, U_3 \,]$$

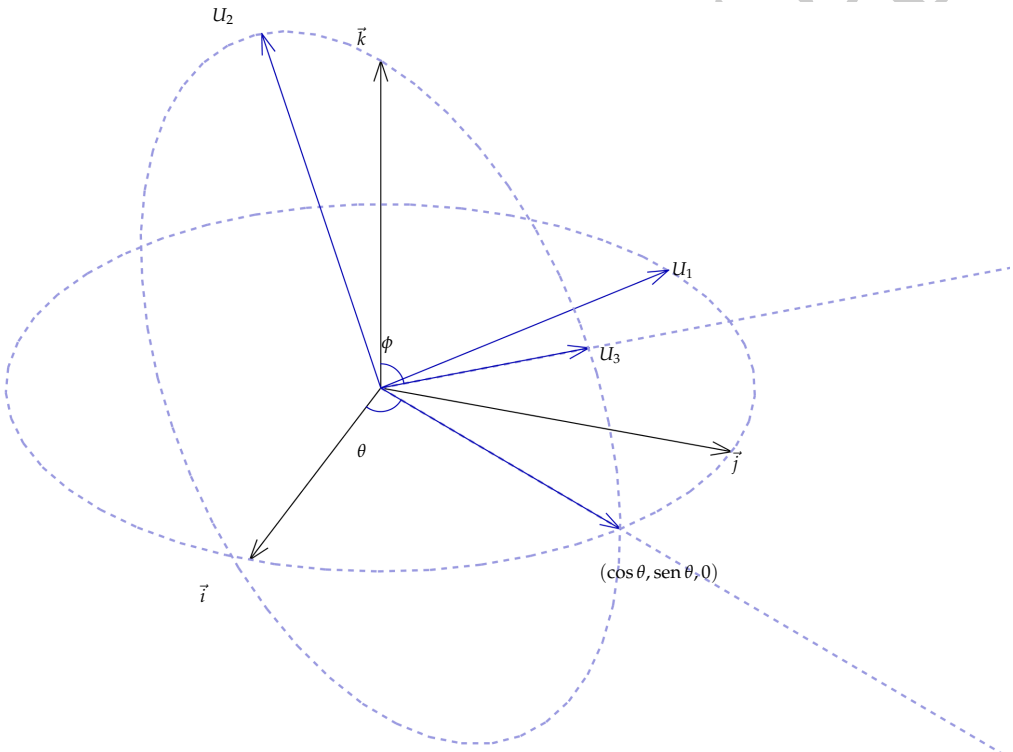

Figura 5.38. Bases relacionadas à projeção ortográfica

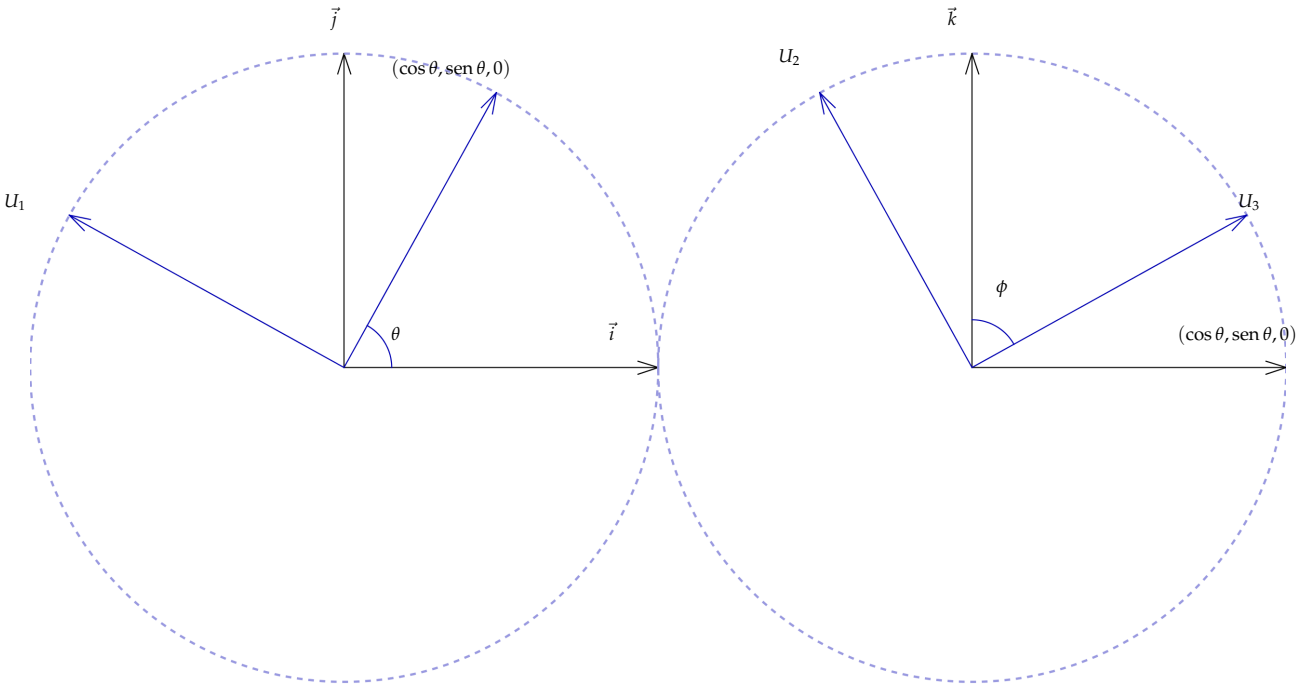

Figura 5.39. Relação entre os vetores das bases $\{U_1, U_2, U_3\}$ e $\{\vec{i}, \vec{j}, \vec{k}\}$

Vamos encontrar os vetores U_1, U_2 e U_3 em função dos ângulos θ e ϕ. O vetor U_1 é paralelo ao plano xy e é perpendicular ao vetor $(\cos\theta, \operatorname{sen}\theta, 0)$, ou seja,

$$U_1 = (-\operatorname{sen}\theta, \cos\theta, 0).$$

Cópia Digital

Os vetores U_2 e U_3 estão no plano definido por $\vec{k}$ e $(\cos\theta, \operatorname{sen}\theta, 0)$.

$$\begin{aligned} U_2 &= -\cos\phi(\cos\theta, \operatorname{sen}\theta, 0) + \operatorname{sen}\phi\vec{k} = (-\cos\phi\cos\theta, -\cos\phi\operatorname{sen}\theta, \operatorname{sen}\phi) \\ U_3 &= \cos\phi\vec{k} + \operatorname{sen}\phi(\cos\theta, \operatorname{sen}\theta, 0) = (\operatorname{sen}\phi\cos\theta, \operatorname{sen}\phi\operatorname{sen}\theta, \cos\phi) \end{aligned}$$

Assim, a relação entre as coordenadas de um ponto nos dois sistemas

$$\mathcal{S}' = \{O, U_1, U_2, U_3\} \quad \text{e} \quad \mathcal{S} = \{O, \vec{i}, \vec{j}, \vec{k}\}$$

é dada por

$$\begin{bmatrix} x' \\ y' \\ z' \end{bmatrix} = \begin{bmatrix} -\operatorname{sen}\theta & \cos\theta & 0 \\ -\cos\phi\cos\theta & -\cos\phi\operatorname{sen}\theta & \operatorname{sen}\phi \\ \operatorname{sen}\phi\cos\theta & \operatorname{sen}\phi\operatorname{sen}\theta & \cos\phi \end{bmatrix} \begin{bmatrix} x \\ y \\ z \end{bmatrix}$$

e a projeção é dada por

$$\begin{bmatrix} x' \\ y' \end{bmatrix} = \begin{bmatrix} -\operatorname{sen}\theta & \cos\theta & 0 \\ -\cos\phi\cos\theta & -\cos\phi\operatorname{sen}\theta & \operatorname{sen}\phi \end{bmatrix} \begin{bmatrix} x \\ y \\ z \end{bmatrix}.$$

Por exemplo para $\theta = 30^\circ$ e $\phi = 60^\circ$ temos que

$$\begin{bmatrix} x' \\ y' \end{bmatrix} = \begin{bmatrix} -\frac{1}{2} & \frac{\sqrt{3}}{2} & 0 \\ -\frac{\sqrt{3}}{4} & -\frac{1}{4} & \frac{\sqrt{3}}{2} \end{bmatrix} \begin{bmatrix} x \\ y \\ z \end{bmatrix} \approx \begin{bmatrix} -0.50 & 0.87 & 0 \\ -0.43 & -0.25 & 0.87 \end{bmatrix} \begin{bmatrix} x \\ y \\ z \end{bmatrix}.$$

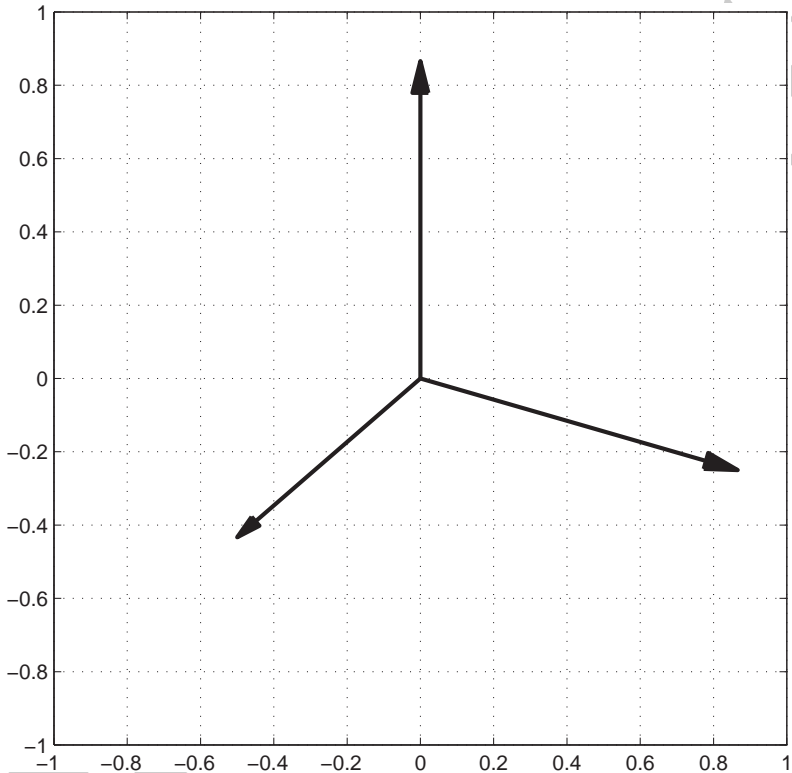

Figura 5.40. Vetores $\vec{i}$, $\vec{j}$ e $\vec{k}$ desenhados usando projeção ortográfica

Usando esta projeção os vetores $\vec{i}$, $\vec{j}$ e $\vec{k}$ são desenhados como na figura abaixo.

Cópia Digital

Cópia Parcial

Experimente desenhar o cubo que tem a origem $O = (0,0,0)$ como um dos vértices e como vértices adjacentes à origem $(1,0,0)$, $(0,1,0)$ e $(0,0,1)$. Observe que não é necessário calcular a projeção dos outros pontos (por que?)

Cópia Digital

Exercícios Numéricos (respostas na página 600)

5.4.1. Encontre as coordenadas do ponto P com relação ao sistema de coordenadas $\mathcal{S}$, nos seguintes casos:

(a) $\mathcal{S} = \{O, (1/\sqrt{2}, -1/\sqrt{2}), (1/\sqrt{2}, 1/\sqrt{2})\}$ e $P = (1, 3)$;

(b) $\mathcal{S} = \{O, (1/\sqrt{2}, -1/\sqrt{2}, 0), (0, 0, 1), (1/\sqrt{2}, 1/\sqrt{2}, 0)\}$ e $P = (2, -1, 2)$;

5.4.2. Encontre o ponto P, se as coordenadas de P em relação ao sistema de coordenadas $\mathcal{S}$, $[P]_{\mathcal{S}}$, são:

(a) $[P]_{\mathcal{S}} = \begin{bmatrix} 2 \\ 1 \end{bmatrix}$, em que $\mathcal{S} = \{O, (-1/\sqrt{2}, 1/\sqrt{2}), (1/\sqrt{2}, 1/\sqrt{2})\}$.

(b) $[P]_{\mathcal{S}} = \begin{bmatrix} -1 \\ 1 \\ 2 \end{bmatrix}$, em que $\mathcal{S} = \{O, (0, 1/\sqrt{2}, -1/\sqrt{2}), (1, 0, 0), (0, 1/\sqrt{2}, 1/\sqrt{2})\}$.

5.4.3. Sejam $[P]_{\mathcal{R}} = \begin{bmatrix} x \\ y \\ z \end{bmatrix}$ as coordenadas de um ponto P em relação ao sistema de coordenadas $\mathcal{R} = \{O, \vec{i}, \vec{j}, \vec{k}\}$ e $[P]_{\mathcal{S}} = \begin{bmatrix} x' \\ y' \\ z' \end{bmatrix}$, em relação ao sistema de coordenadas $\mathcal{S} = \{O, U_1, U_2, U_3\}$. Suponha que temos a seguinte relação:

$$\begin{bmatrix} x \\ y \\ z \end{bmatrix} = \begin{bmatrix} 1 & 0 & 0 \\ 0 & 1/2 & -\sqrt{3}/2 \\ 0 & \sqrt{3}/2 & 1/2 \end{bmatrix} \begin{bmatrix} x' \\ y' \\ z' \end{bmatrix}.$$

Quais são os vetores U_1, U_2 e U_3?

5.4.4. Determine qual a rotação do plano em que as coordenadas do ponto $P = (\sqrt{3}, 1)$ são $\begin{bmatrix} \sqrt{3} \\ -1 \end{bmatrix}$.

Cópia Digital

5.4.5. Considere o plano $\pi:\ 3x - \sqrt{3}y + 2z = 0$.

(a) Determine uma base ortonormal para o plano em que o primeiro vetor esteja no plano xy.

(b) Complete a base encontrada para se obter uma base ortonormal $\{U_1, U_2, U_3\}$ de $\mathbb{R}^3$.

(c) Determine as coordenadas dos vetores $\vec{i}$, $\vec{j}$ e $\vec{k}$ no sistema $\{O, U_1, U_2, U_3\}$.

5.4.6. Considere dois sistemas de coordenadas $\mathcal{R} = \{O, \vec{i}, \vec{j}, \vec{k}\}$ e $\mathcal{S} = \{O, \vec{i}, U_2, U_3\}$, em que o sistema $\mathcal{S}$ é obtido do sistema $\mathcal{R}$ por uma rotação do ângulo θ em torno do eixo x. Determine a relação entre as coordenadas, (x', y', z'), em relação ao sistema $\mathcal{S}$ e (x, y, z), em relação ao sistema $\mathcal{R}$

Cópia Digital

Exercícios Teóricos

5.4.7. Mostre que

(a) $R_{\theta_1} R_{\theta_2} = R_{\theta_1+\theta_2}$.

(b) $R_\theta^{-1} = R_{-\theta}$.

5.4.8. Seja B uma matriz quadrada 2×2.

(a) Verifique que $R_\theta B$ é a matriz obtida girando as colunas de B de θ.

(b) Verifique que BR_θ é a matriz obtida girando as linhas de B de $-\theta$.

(c) Quais as condições sobre B e θ para que $R_\theta B = BR_\theta$. Dê um exemplo.

5.4.9. Definimos coordenadas de pontos no espaço em relação a um sistema de coordenadas determinado por um ponto O' e três vetores V_1, V_2 e V_3 LI não necessariamente ortonormais do $\mathbb{R}^3$ da mesma forma como fizemos quando os vetores formam uma base ortonormal. As coordenadas de um ponto P no sistema de coordenadas $\{O', V_1, V_2, V_3\}$ é definido como sendo os escalares que aparecem ao escrevermos $\overrightarrow{O'P}$ como combinação linear dos vetores V_1, V_2 e V_3, ou seja, se

$$\overrightarrow{O'P} = x'V_1 + y'V_2 + z'V_3,$$

então as coordenadas de P no sistema $\{O', V_1, V_2, V_3\}$ são dadas por

$$[P]_{\{O',V_1,V_2,V_3\}} = \begin{bmatrix} x' \\ y' \\ z' \end{bmatrix}.$$

Assim, se $\overrightarrow{O'P} = (x, y, z)$, então $x'V_1 + y'V_2 + z'V_3 = \overrightarrow{O'P}$ pode ser escrito como

$$\begin{bmatrix} V_1 & V_2 & V_3 \end{bmatrix} \begin{bmatrix} x' \\ y' \\ z' \end{bmatrix} = \begin{bmatrix} x \\ y \\ z \end{bmatrix}$$

Cópia Digital

(a) Mostre que a matriz $Q = [\, V_1\ V_2\ V_3 \,]$ é invertível.

(b) Mostre que as coordenadas de um ponto P no espaço em relação ao sistema $\{O', V_1, V_2, V_3\}$ estão bem definidas, ou seja, x', y' e z' estão unicamente determinados e são dados por

$$[P]_{\{O',V_1,V_2,V_3\}} = \begin{bmatrix} x' \\ y' \\ z' \end{bmatrix} = Q^{-1} \begin{bmatrix} x \\ y \\ z \end{bmatrix} = Q^{-1}[P]_{\{O',\vec{i},\vec{j},\vec{k}\}}.$$

Cópia Digital

Teste do Capítulo

1. Sejam S_1 e S_2 subconjuntos finitos do $\mathbb{R}^n$ tais que S_1 seja um subconjunto de S_2 ($S_1 \neq S_2$). Se S_2 é linearmente dependente, então:

   (a) S_1 pode ser linearmente dependente? Em caso afirmativo dê um exemplo.

   (b) S_1 pode ser linearmente independente? Em caso afirmativo dê um exemplo.

2. Encontre os valores de λ tais que o sistema homogêneo $(A - \lambda I_3)X = \bar{0}$ tem solução não trivial e para estes valores de λ, encontre um subconjunto de vetores ortonormais no conjunto solução, para a matriz

$$A = \begin{bmatrix} 0 & 0 & 0 \\ 0 & 2 & 2 \\ 0 & 2 & 2 \end{bmatrix}$$

3. Considere o vetor $U_1 = (\frac{1}{2}, \frac{\sqrt{3}}{2})$.

   (a) Escolha U_2 de forma que $\mathcal{S} = \{U_1, U_2\}$ seja base ortonormal do $\mathbb{R}^2$. Mostre que $\mathcal{S}$ é base.

   (b) Considere $P = (\sqrt{3}, 3)$. Escreva P como combinação linear dos elementos de $\mathcal{S}$.

   (c) Determine $[P]_{\{O,\mathcal{S}\}}$, as coordenadas de P em relação ao sistema de coordenadas determinado pela origem O e pela base $\mathcal{S}$.

Cópia Digital

6

Diagonalização

6.1 Diagonalização de Matrizes

6.1.1 Motivação

Certos processos são descritos em cada estágio por uma matriz A quadrada e em k estágios pela potência k da matriz A, A^k, em que k é um número inteiro positivo. Suponha que desejamos saber a matriz que corresponde a k estágios, para k um inteiro positivo qualquer. Se a matriz A é diagonal,

$$A = \begin{bmatrix} \lambda_1 & 0 & \dots & 0 \\ 0 & \lambda_2 & \dots & 0 \\ \vdots & & \ddots & \vdots \\ 0 & \dots & 0 & \lambda_n \end{bmatrix}, \quad \text{então} \quad A^k = \begin{bmatrix} \lambda_1^k & 0 & \dots & 0 \\ 0 & \lambda_2^k & \dots & 0 \\ \vdots & & \ddots & \vdots \\ 0 & \dots & 0 & \lambda_n^k \end{bmatrix}.$$

Cópia Digital

Se a matriz A não é diagonal, mas existe uma matriz P tal que

$$A = PDP^{-1}, \quad \text{em que} \quad D = \begin{bmatrix} \lambda_1 & 0 & \dots & 0 \\ 0 & \lambda_2 & \dots & 0 \\ \vdots & & \ddots & \vdots \\ 0 & \dots & 0 & \lambda_n \end{bmatrix},$$

então

$$A^2 = (PDP^{-1})(PDP^{-1}) = PD(P^{-1}P)DP^{-1} = PD^2P^{-1}.$$

Agora, supondo que $A^{k-1} = PD^{k-1}P^{-1}$, temos que

$$\begin{aligned} A^k &= A^{k-1}A = (PDP^{-1})^{k-1}(PDP^{-1}) \\ &= (PD^{k-1}P^{-1})(PDP^{-1}) = PD^{k-1}(P^{-1}P)DP^{-1} \\ &= PD^kP^{-1} = P \begin{bmatrix} \lambda_1^k & 0 & \dots & 0 \\ 0 & \lambda_2^k & \dots & 0 \\ \vdots & & \ddots & \vdots \\ 0 & \dots & 0 & \lambda_n^k \end{bmatrix} P^{-1}. \end{aligned}$$

Assim, podemos facilmente encontrar a k-ésima potência de A.

Exemplo 6.1. Seja

$$A = \begin{bmatrix} 1 & -1 \\ -4 & 1 \end{bmatrix}.$$

mostraremos no Exemplo 6.6 na página 403 que

$$P = \begin{bmatrix} 1 & 1 \\ -2 & 2 \end{bmatrix} \quad \text{e} \quad D = \begin{bmatrix} 3 & 0 \\ 0 & -1 \end{bmatrix}$$

Cópia Digital

são tais que

$$A = PDP^{-1}.$$

Assim,

$$\begin{aligned} A^k &= PD^kP^{-1} = \begin{bmatrix} 1 & 1 \\ -2 & 2 \end{bmatrix} \begin{bmatrix} 3^k & 0 \\ 0 & (-1)^k \end{bmatrix} \begin{bmatrix} 1 & 1 \\ -2 & 2 \end{bmatrix}^{-1} \\ &= \begin{bmatrix} 3^k & (-1)^k \\ -2\,3^k & 2(-1)^k \end{bmatrix} \frac{1}{4} \begin{bmatrix} 2 & -1 \\ 2 & 1 \end{bmatrix} \\ &= \frac{1}{4} \begin{bmatrix} 2(3^k + (-1)^k) & (-1)^k - 3^k \\ 4((-1)^k - 3^k) & 2(3^k + (-1)^k) \end{bmatrix} \end{aligned}$$

Vamos descobrir, a seguir, como podemos determinar matrizes P e D, quando elas existem, tais que $A = PDP^{-1}$, ou multiplicando à esquerda por P^{-1} e à direita por P, $D = P^{-1}AP$, com D sendo uma matriz diagonal. Chamamos **diagonalização** ao processo de encontrar as matrizes P e D.

6.1.2 Autovalores e Autovetores

Definição 6.1. Dizemos que uma matriz A, $n \times n$, é **diagonalizável**, se existem matrizes P e D tais que $A = PDP^{-1}$, ou equivalentemente, $D = P^{-1}AP$, em que D é uma matriz diagonal.

Cópia Digital

Exemplo 6.2. Toda matriz diagonal

$$A = \begin{bmatrix} \lambda_1 & 0 & \dots & 0 \\ 0 & \lambda_2 & \dots & 0 \\ \vdots & & \ddots & \vdots \\ 0 & \dots & 0 & \lambda_n \end{bmatrix}$$

é diagonalizável, pois

$$A = (I_n)^{-1} A I_n.$$

Vamos supor inicialmente que a matriz A seja diagonalizável. Então existe uma matriz P tal que

$$P^{-1}AP = D\,, \tag{6.1}$$

em que D é uma matriz diagonal. Vamos procurar tirar conclusões sobre as matrizes P e D.

Multiplicando à esquerda por P ambos os membros da equação anterior, obtemos

$$AP = PD\,. \tag{6.2}$$

Sejam

$$D = \begin{bmatrix} \lambda_1 & 0 & \dots & 0 \\ 0 & \lambda_2 & \dots & 0 \\ \vdots & & \ddots & \vdots \\ 0 & \dots & 0 & \lambda_n \end{bmatrix} \quad \text{e} \quad P = \begin{bmatrix} V_1 & V_2 & \dots & V_n \end{bmatrix},$$

Cópia Digital

em que V_j é a coluna j de P. Por um lado

$$AP = A\begin{bmatrix} V_1 & V_2 & \dots & V_n \end{bmatrix} = \begin{bmatrix} AV_1 & AV_2 & \dots & AV_n \end{bmatrix}$$

(Exercício 1.1.18 na página 25) e por outro lado

$$PD = \begin{bmatrix} V_1 & V_2 & \dots & V_n \end{bmatrix}\begin{bmatrix} \lambda_1 & 0 & \dots & 0 \\ 0 & \lambda_2 & \dots & 0 \\ \vdots & & \ddots & \vdots \\ 0 & \dots & 0 & \lambda_n \end{bmatrix} = \begin{bmatrix} \lambda_1 V_1 & \lambda_2 V_2 & \dots & \lambda_n V_n \end{bmatrix}$$

(Exercício 1.1.17 na página 25) Assim, (6.2) pode ser reescrita como,

$$\begin{bmatrix} AV_1 & AV_2 & \dots & AV_n \end{bmatrix} = \begin{bmatrix} \lambda_1 V_1 & \lambda_2 V_2 & \dots & \lambda_n V_n \end{bmatrix}.$$

Logo,

$$AV_j = \lambda_j V_j,$$

para $j = 1, \dots n$. Ou seja, as colunas de P, V_j, e os elementos da diagonal de D, λ_j, satisfazem a equação

$$AX = \lambda X,$$

em que λ e X são incógnitas. Isto motiva a seguinte definição.

Definição 6.2. Seja A uma matriz $n \times n$. Um número real λ é chamado **autovalor** (real) de A, se existe um vetor *não nulo* $V = \begin{bmatrix} v_1 \\ \vdots \\ v_n \end{bmatrix}$ de $\mathbb{R}^n$, tal que

$$AV = \lambda V. \tag{6.3}$$

Um vetor *não nulo* que satisfaça (6.3), é chamado de **autovetor** de A.

Cópia Digital

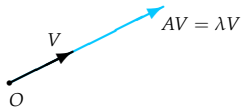

$\lambda > 1$

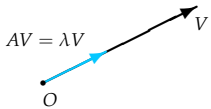

$0 < \lambda < 1$

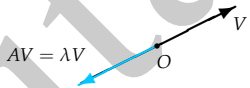

$\lambda < 0$

Observe que, usando o fato de que a matriz identidade

$$I_n = \begin{bmatrix} 1 & 0 & \dots & 0 \\ 0 & 1 & \dots & 0 \\ \vdots & & \ddots & \vdots \\ 0 & \dots & 0 & 1 \end{bmatrix}$$

é tal que $I_n V = V$, a equação (6.3) pode ser escrita como

$$AV = \lambda I_n V$$

ou

$$(A - \lambda I_n)V = \bar{0}\,. \tag{6.4}$$

Como os autovetores são vetores não nulos, os autovalores são os valores de λ, para os quais o sistema $(A - \lambda I_n)X = \bar{0}$ tem solução não trivial. Mas, este sistema homogêneo tem solução não trivial se, e somente se, $\det(A - \lambda I_n) = 0$ (Teorema 2.15 na página 113). Assim, temos um método para encontrar os autovalores e os autovetores de uma matriz A.

Cópia Digital

Proposição 6.1. *Seja A uma matriz $n \times n$.*

*(a) Os autovalores (reais) de A são as raízes **reais** do polinômio*

$$p(t) = \det(A - t\, I_n) \tag{6.5}$$

(b) Para cada autovalor λ, os autovetores associados a λ são os vetores não nulos da solução do sistema

$$(A - \lambda I_n)X = \bar{0}\,. \tag{6.6}$$

Definição 6.3. Seja A uma matriz $n \times n$. O polinômio

$$p(t) = \det(A - t\, I_n) \tag{6.7}$$

é chamado **polinômio característico de** A.

Exemplo 6.3. Vamos determinar os autovalores e autovetores da matriz

$$A = \begin{bmatrix} 1 & -1 \\ -4 & 1 \end{bmatrix}$$

Para esta matriz o polinômio característico é

$$p(t) = \det(A - tI_2) = \det \begin{bmatrix} 1-t & -1 \\ -4 & 1-t \end{bmatrix} = (1-t)^2 - 4 = t^2 - 2t - 3\,.$$

Como os autovalores de A são as raízes de $p(t)$, então os autovalores de A são $\lambda_1 = 3$ e $\lambda_2 = -1$.

Agora, vamos determinar os autovetores associados aos autovalores $\lambda_1 = 3$ e $\lambda_2 = -1$. Para isto vamos resolver os sistemas $(A - \lambda_1 I_2)X = \bar{0}$ e $(A - \lambda_2 I_2)X = \bar{0}$.

$$(A - \lambda_1 I_2)X = \bar{0}$$

é

$$\begin{bmatrix} -2 & -1 \\ -4 & -2 \end{bmatrix} \begin{bmatrix} x \\ y \end{bmatrix} = \begin{bmatrix} 0 \\ 0 \end{bmatrix} \quad \text{ou} \quad \begin{cases} -2x & - & y & = & 0 \\ -4x & - & 2y & = & 0 \end{cases}$$

cuja solução geral é

$$\mathbb{W}_1 = \{(\alpha, -2\alpha) \mid \alpha \in \mathbb{R}\}.$$

que é o conjunto de todos os autovetores associados a $\lambda_1 = 3$ acrescentado o vetor nulo. Agora,

$$(A - \lambda_2 I_2)X = \bar{0}$$

é

$$\begin{bmatrix} 2 & -1 \\ -4 & 2 \end{bmatrix} \begin{bmatrix} x \\ y \end{bmatrix} = \begin{bmatrix} 0 \\ 0 \end{bmatrix}$$

cuja solução geral é

$$\mathbb{W}_2 = \{(\alpha, 2\alpha) \mid \alpha \in \mathbb{R}\},$$

que é o conjunto de todos os autovetores associados a $\lambda_2 = -1$ acrescentado o vetor nulo.

Cópia Digital

Para determinarmos os autovalores de uma matriz A precisamos determinar as raízes reais do seu polinômio característico, que tem a forma $p(t) = (-1)^n t^n + a_{n-1}t^{n-1} + \ldots + a_1 t + a_0$. (por que?) Um resultado sobre polinômios que muitas vezes é útil, é o seguinte

Proposição 6.2. *Se $a_0, a_1, \ldots, a_{n-1}$ são inteiros, então as raízes racionais (se existirem) de*

$$p(t) = (-1)^n t^n + a_{n-1}t^{n-1} + \ldots + a_1 t + a_0.$$

são números inteiros e divisores do coeficiente do termo de grau zero a_0.

Demonstração. Seja $\frac{r}{s}$ raiz de $p(t)$, com r e s inteiros primos entre si, então

$$(-1)^n \frac{r^n}{s^n} + a_{n-1}\frac{r^{n-1}}{s^{n-1}} + \cdots + a_1 \frac{r}{s} + a_0 = 0 \tag{6.8}$$

multiplicando-se por s^n obtemos

$$(-1)^n r^n = -a_{n-1}r^{n-1}s - \cdots - a_1 r s^{n-1} - a_0 s^n = -s(a_{n-1}r^{n-1} + \cdots + a_1 r s^{n-2} + a_0 s^{n-1}).$$

Como r e s são primos entre si, então $s = 1$. Substituindo-se $s = 1$ na equação (6.8) obtemos

$$(-1)^n r^n + a_{n-1}r^{n-1} + \cdots + a_1 r = -a_0$$

Cópia Digital

colocando-se r em evidência obtemos

$$r[(-1)^n r^{n-1} + a_{n-1}r^{n-2} + \cdots + a_1] = -a_0,$$

o que prova o que queríamos. ■

Por exemplo, se $p(t) = -t^3 + 6t^2 - 11t + 6$, então as possíveis raízes racionais são $\pm 1, \pm 2, \pm 3$ e ± 6. Substituindo estes valores de t em $p(t)$, vemos que $p(1) = 0$, ou seja, 1 é uma raiz de $p(t)$. Dividindo $p(t)$ por $t - 1$, obtemos

$$\frac{p(t)}{t-1} = -t^2 + 5t - 6,$$

ou seja, $p(t) = (t-1)(-t^2 + 5t - 6)$. Como as raízes de $-t^2 + 5t - 6$ são 2 e 3, então as raízes de $p(t)$, são $1, 2$ e 3.

Exemplo 6.4. Vamos determinar os autovalores e autovetores da matriz

$$A = \begin{bmatrix} 4 & 2 & 2 \\ 2 & 4 & 2 \\ 2 & 2 & 4 \end{bmatrix}$$

Cópia Digital

Para esta matriz o polinômio característico é

$$\begin{aligned}
p(t) &= \det(A - t\,I_3) = \det \begin{bmatrix} 4-t & 2 & 2 \\ 2 & 4-t & 2 \\ 2 & 2 & 4-t \end{bmatrix} \\
&= (4-t)\det \begin{bmatrix} 4-t & 2 \\ 2 & 4-t \end{bmatrix} - 2\det \begin{bmatrix} 2 & 2 \\ 2 & 4-t \end{bmatrix} + 2\det \begin{bmatrix} 2 & 4-t \\ 2 & 2 \end{bmatrix} \\
&= (4-t)\det \begin{bmatrix} 4-t & 2 \\ 2 & 4-t \end{bmatrix} - 4\det \begin{bmatrix} 2 & 2 \\ 2 & 4-t \end{bmatrix} \\
&= (4-t)[(4-t)^2 - 4] - 8(2-t) = -t^3 + 12t^2 - 36t + 32
\end{aligned}$$

Como não fatoramos o polinômio característico (neste caso até é possível!), sabemos que se ele tem raízes racionais, então elas são números inteiros e são divisores de 32, ou seja, podem ser $\pm 1, \pm 2, \pm 4, \pm 8, \pm 16, \pm 32$. Substituindo-se $t = \pm 1$ obtemos

$$p(1) = -1 + 12 - 36 + 32 > 0, \quad p(-1) = 1 + 12 + 36 + 32 > 0.$$

Substituindo-se $t = 2$ obtemos $p(2) = 0$. Dividindo-se $p(t)$ por $t - 2$ obtemos

$$\frac{p(t)}{t-2} = -t^2 + 10t - 16$$

ou seja, $p(t) = (t-2)(-t^2 + 10t - 16) = (t-2)^2(8-t)$. Portanto, os autovalores de A são $\lambda_1 = 2$ e $\lambda_2 = 8$.

Alternativamente, poderíamos calcular o polinômio característico aplicando ope-

Cópia Digital

rações elementares na matriz $A - tI_3$:

$$\begin{aligned}
p(t) &= \det(A - t\,I_3) = \det\begin{bmatrix} 4-t & 2 & 2 \\ 2 & 4-t & 2 \\ 2 & 2 & 4-t \end{bmatrix} \\
&= -\det\begin{bmatrix} 2 & 4-t & 2 \\ 4-t & 2 & 2 \\ 2 & 2 & 4-t \end{bmatrix} = -2\det\begin{bmatrix} 1 & -\frac{t-4}{2} & 1 \\ -(t-4) & 2 & 2 \\ 2 & 2 & -(t-4) \end{bmatrix} \\
&= -2\det\begin{bmatrix} 1 & -\frac{t-4}{2} & 1 \\ 0 & -\frac{(t-6)(t-2)}{2} & t-2 \\ 0 & t-2 & -(t-2) \end{bmatrix} = -2\det\begin{bmatrix} -\frac{(t-6)(t-2)}{2} & t-2 \\ t-2 & -(t-2) \end{bmatrix} \\
&= -2(t-2)^2\det\begin{bmatrix} -\frac{t-6}{2} & 1 \\ 1 & -1 \end{bmatrix} = -(t-2)^2(t-8).
\end{aligned}$$

Agora, vamos determinar os autovetores associados aos autovalores λ_1 e λ_2. Para isto vamos resolver os sistemas $(A - \lambda_1 I_3)X = \bar{0}$ e $(A - \lambda_2 I_3)X = \bar{0}$. Como

$$(A - \lambda_1 I_3)X = \bar{0} \quad \text{é} \quad \begin{bmatrix} 2 & 2 & 2 \\ 2 & 2 & 2 \\ 2 & 2 & 2 \end{bmatrix}\begin{bmatrix} x \\ y \\ z \end{bmatrix} = \begin{bmatrix} 0 \\ 0 \\ 0 \end{bmatrix}$$

A forma escalonada reduzida da matriz aumentada do sistema é

$$\left[\begin{array}{ccc:c} 1 & 1 & 1 & 0 \\ 0 & 0 & 0 & 0 \\ 0 & 0 & 0 & 0 \end{array}\right]$$

Assim, a solução geral do sistema $(A - \lambda_1 I_3)X = \bar{0}$ é

$$\mathbb{W}_1 = \{(-\alpha - \beta, \beta, \alpha) \mid \alpha, \beta \in \mathbb{R}\},$$

que é o conjunto de todos os autovetores associados a $\lambda_1 = 2$ acrescentado o vetor nulo.

Cópia Digital

Com relação ao autovalor $\lambda_2 = 8$, o sistema $(A - \lambda_2 I_3)X = \bar{0}$ é

$$\begin{bmatrix} -4 & 2 & 2 \\ 2 & -4 & 2 \\ 2 & 2 & -4 \end{bmatrix} \begin{bmatrix} x \\ y \\ z \end{bmatrix} = \begin{bmatrix} 0 \\ 0 \\ 0 \end{bmatrix}$$

A forma escalonada reduzida da matriz aumentada do sistema é

$$\left[\begin{array}{ccc:c} 1 & 0 & -1 & 0 \\ 0 & 1 & -1 & 0 \\ 0 & 0 & 0 & 0 \end{array}\right]$$

Assim, a solução geral do sistema $(A - \lambda_2 I_3)X = \bar{0}$ é

$$\mathbb{W}_2 = \{(\alpha, \alpha, \alpha) \mid \alpha \in \mathbb{R}\}.$$

Para cada autovalor λ, o conjunto dos autovetores associados a ele acrescentado o vetor nulo é o conjunto solução do sistema linear homogêneo $(A - \lambda I_n)X = \bar{0}$ e é chamado de **autoespaço associado ao autovalor** λ.

6.1.3 Diagonalização

Vamos enunciar e demonstrar o resultado principal deste capítulo. Já vimos que se uma matriz A é diagonalizável, então as colunas da matriz P, que faz a diagonalização, são autovetores associados a autovalores, que por sua vez são elementos da matriz diagonal D. Como a matriz P é invertível, estes n autovetores são LI. Vamos mostrar, a seguir, que se a matriz A tem n autovetores LI, então ela é diagonalizável.

Cópia Digital

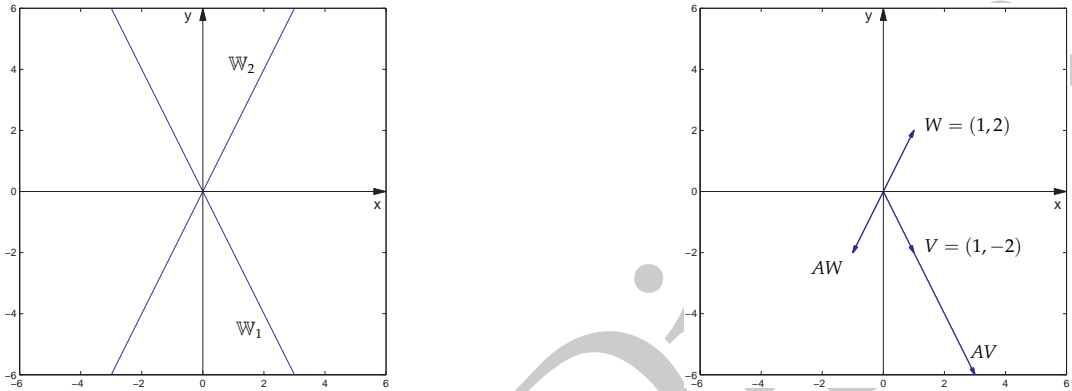

Figura 6.1. Autovetores associados a $\lambda_1 = 3$ e a $\lambda_2 = -1$ da matriz do Exemplo 6.3

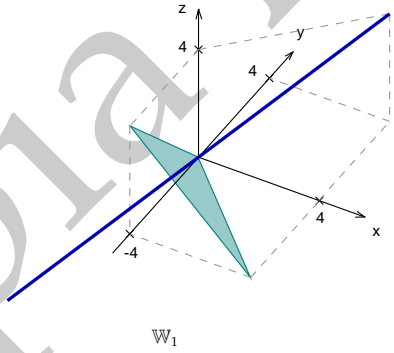

Figura 6.2. Autoespaços do Exemplo 6.4

Cópia Digital

Teorema 6.3. *Seja A uma matriz $n \times n$ que tem n autovetores LI, $V_1, \ldots, V_n$ associados a $\lambda_1, \ldots, \lambda_n$, respectivamente. Então as matrizes*

$$P = \begin{bmatrix} V_1 & V_2 & \ldots & V_n \end{bmatrix} \quad e \quad D = \begin{bmatrix} \lambda_1 & 0 & \ldots & 0 \\ 0 & \lambda_2 & \ldots & 0 \\ \vdots & & \ddots & \vdots \\ 0 & \ldots & 0 & \lambda_n \end{bmatrix}.$$

são tais que

$$A = PDP^{-1},$$

ou seja, A é diagonalizável. Reciprocamente, se A é diagonalizável, então ela possui n autovetores linearmente independentes.

Demonstração. Suponha que $V_1, \ldots, V_n$ são n autovetores linearmente independentes associados a $\lambda_1, \ldots, \lambda_n$, respectivamente. Vamos definir as matrizes

$$P = \begin{bmatrix} V_1 & V_2 & \ldots & V_n \end{bmatrix} \quad \text{e} \quad D = \begin{bmatrix} \lambda_1 & 0 & \ldots & 0 \\ 0 & \lambda_2 & \ldots & 0 \\ \vdots & & \ddots & \vdots \\ 0 & \ldots & 0 & \lambda_n \end{bmatrix}.$$

Como $AV_j = \lambda_j V_j$, para $j = 1, \ldots, n$, então

$$\begin{aligned} AP &= A \begin{bmatrix} V_1 & V_2 & \ldots & V_n \end{bmatrix} = \begin{bmatrix} AV_1 & AV_2 & \ldots & AV_n \end{bmatrix} \\ &= \begin{bmatrix} \lambda_1 V_1 & \lambda_2 V_2 & \ldots & \lambda_n V_n \end{bmatrix} = \begin{bmatrix} V_1 & V_2 & \ldots & V_n \end{bmatrix} \begin{bmatrix} \lambda_1 & 0 & \ldots & 0 \\ 0 & \lambda_2 & \ldots & 0 \\ \vdots & & \ddots & \vdots \\ 0 & \ldots & 0 & \lambda_n \end{bmatrix} = PD. \end{aligned}$$

Cópia Fiel

Como $V_1, \ldots, V_n$ são LI, a matriz P é invertível. Assim, multiplicando a equação anterior por P^{-1} à direita obtemos

$$A = PDP^{-1}.$$

Ou seja, a matriz A é diagonalizável.

Vamos, agora, provar que se A é diagonalizável, então ela possui n autovetores LI. Se a matriz A é diagonalizável, então existe uma matriz P tal que

$$A = PDP^{-1}, \tag{6.9}$$

em que D é uma matriz diagonal. Multiplicando à direita por P ambos os membros da equação anterior, obtemos

$$AP = PD. \tag{6.10}$$

Sejam

$$D = \begin{bmatrix} \lambda_1 & 0 & \ldots & 0 \\ 0 & \lambda_2 & \ldots & 0 \\ \vdots & & \ddots & \vdots \\ 0 & \ldots & 0 & \lambda_n \end{bmatrix} \text{ e } P = \begin{bmatrix} V_1 & V_2 & \ldots & V_n \end{bmatrix},$$

em que V_j é a coluna j de P. Usando as definições de P e D temos que

$$AP = A \begin{bmatrix} V_1 & V_2 & \ldots & V_n \end{bmatrix} = \begin{bmatrix} AV_1 & AV_2 & \ldots & AV_n \end{bmatrix}$$

$$PD = \begin{bmatrix} V_1 & V_2 & \ldots & V_n \end{bmatrix} \begin{bmatrix} \lambda_1 & 0 & \ldots & 0 \\ 0 & \lambda_2 & \ldots & 0 \\ \vdots & & \ddots & \vdots \\ 0 & \ldots & 0 & \lambda_n \end{bmatrix} = \begin{bmatrix} \lambda_1 V_1 & \lambda_2 V_2 & \ldots & \lambda_n V_n \end{bmatrix}$$

Assim, de (6.10) segue-se que

$$AV_j = \lambda_j V_j,$$

Cópia Digital

para $j = 1, \ldots n$. Como a matriz P é invertível, pela Proposição 5.3 na página 295, os autovetores $V_1, \ldots, V_n$ são LI.

■

Assim, se uma matriz A é diagonalizável e $A = PDP^{-1}$, então os autovalores de A formam a diagonal de D e n autovetores linearmente independentes associados aos autovalores formam as colunas de P.

O resultado que vem a seguir, garante que se conseguirmos para cada autovalor, autovetores LI, então ao juntarmos todos os autovetores obtidos, eles continuarão sendo LI.

Proposição 6.4. *Seja A uma matriz $n \times n$. Se $V_1^{(1)}, \ldots, V_{n_1}^{(1)}$ são autovetores LI associados a λ_1, $V_1^{(2)}, \ldots, V_{n_2}^{(2)}$ são autovetores LI associados a λ_2, ..., $V_1^{(k)}, \ldots, V_{n_k}^{(k)}$ são autovetores LI associados a λ_k, com $\lambda_1, \ldots, \lambda_k$ distintos, então $\{V_1^{(1)}, \ldots, V_{n_1}^{(1)}, \ldots, V_1^{(k)}, \ldots, V_{n_k}^{(k)}\}$ é um conjunto LI.*

Demonstração. Vamos demonstrar apenas para o caso em que temos dois autovalores diferentes. O caso geral é inteiramente análogo. Sejam $V_1^{(1)}, \ldots, V_{n_1}^{(1)}$ autovetores LI associados a λ_1 e $V_1^{(2)}, \ldots, V_{n_2}^{(2)}$ autovetores LI associados a λ_2. Precisamos mostrar que a única solução da equação

$$x_1^{(1)} V_1^{(1)} + \ldots + x_{k_1}^{(1)} V_{n_1}^{(1)} + x_1^{(2)} V_1^{(2)} + \ldots + x_{k_2}^{(2)} V_{n_2}^{(2)} = \bar{0} \tag{6.11}$$

Cópia Digital

é a solução trivial. Multiplicando a equação (6.11) por A e usando o fato de que os $V_i^{(j)}$ são autovetores, obtemos

$$x_1^{(1)}\lambda_1 V_1^{(1)} + \ldots + x_{n_1}^{(1)}\lambda_1 V_{n_1}^{(1)} + x_1^{(2)}\lambda_2 V_1^{(2)} + \ldots + x_{n_2}^{(2)}\lambda_2 V_{n_2}^{(2)} = \bar{0} \tag{6.12}$$

Multiplicando a equação (6.11) por λ_1, obtemos

$$x_1^{(1)}\lambda_1 V_1^{(1)} + \ldots + x_{n_1}^{(1)}\lambda_1 V_{n_1}^{(1)} + x_1^{(2)}\lambda_1 V_1^{(2)} + \ldots + x_{n_2}^{(2)}\lambda_1 V_{n_2}^{(2)} = \bar{0}\,. \tag{6.13}$$

Subtraindo a equação (6.12) da equação (6.13), obtemos

$$x_1^{(2)}(\lambda_2 - \lambda_1)V_1^{(2)} + \ldots + x_{n_2}^{(2)}(\lambda_2 - \lambda_1)V_{n_2}^{(2)} = \bar{0}\,.$$

Como $V_1^{(2)}, \ldots, V_{n_2}^{(2)}$ são LI, temos que $x_1^{(2)} = \ldots = x_{n_2}^{(2)} = 0$. Agora, multiplicando a equação (6.11) por λ_2 e subtraindo da equação (6.13) obtemos

$$x_1^{(1)}(\lambda_2 - \lambda_1)V_1^{(1)} + \ldots + x_{n_1}^{(1)}(\lambda_2 - \lambda_1)V_{n_1}^{(1)} = \bar{0}\,.$$

Como $V_1^{(1)}, \ldots, V_{n_1}^{(1)}$ são LI, temos que $x_1^{(1)} = \ldots = x_{n_1}^{(1)} = 0$. O que prova que todos os autovetores juntos são LI.

■

Exemplo 6.5. Considere a matriz

$$A = \begin{bmatrix} 4 & 2 & 2 \\ 2 & 4 & 2 \\ 2 & 2 & 4 \end{bmatrix}$$

Cópia Digital

Já vimos no Exemplo 6.4 na página 393 que seu polinômio característico é $p(t) = (t-2)(-t^2+10t-16) = (t-2)^2(8-t)$, os seus autovalores são $\lambda_1 = 2$ e $\lambda_2 = 8$ e os autoespaços correspondentes são

$$\mathbb{W}_1 = \{(-\alpha-\beta, \beta, \alpha) \mid \alpha, \beta \in \mathbb{R}\},$$

$$\mathbb{W}_2 = \{(\alpha, \alpha, \alpha) \mid \alpha \in \mathbb{R}\},$$

respectivamente. Vamos encontrar, para cada autoespaço, o maior número possível de autovetores LI, ou seja, vamos encontrar uma base para cada autoespaço. E o teorema anterior garante que se juntarmos todos estes autovetores eles vão continuar sendo LI.

Para $\mathbb{W}_1$, temos que

$$(-\alpha-\beta, \beta, \alpha) = \alpha(-1,0,1) + \beta(-1,1,0).$$

Assim, os vetores $V_1 = (-1,0,1)$ e $V_2 = (-1,1,0)$ geram $\mathbb{W}_1$. Como além disso, eles são LI (um não é múltiplo escalar do outro), então eles formam uma base para $\mathbb{W}_1$. Assim, não podemos ter um número maior de autovetores LI associados a $\lambda_1 = 2$ (Teorema 5.6 na página 313).

Para $\mathbb{W}_2$, temos que o conjunto $\{V_3 = (1,1,1)\}$ é uma base para $\mathbb{W}_2$, pois como

$$(\alpha, \alpha, \alpha) = \alpha(1,1,1),$$

V_3 gera $\mathbb{W}_2$ e um vetor não nulo é LI. Assim, não podemos ter um número maior de autovetores LI associados a $\lambda_2 = 8$ (Teorema 5.6 na página 313).

Como V_1 e V_2 são autovetores LI associados a λ_1 e V_3 é um autovetor LI associado a λ_2, então pela Proposição 6.4 na página 400 os autovetores juntos V_1, V_2 e V_3 são LI. Assim, a matriz A é diagonalizável e as matrizes

$$D = \begin{bmatrix} \lambda_1 & 0 & 0 \\ 0 & \lambda_1 & 0 \\ 0 & 0 & \lambda_2 \end{bmatrix} = \begin{bmatrix} 2 & 0 & 0 \\ 0 & 2 & 0 \\ 0 & 0 & 8 \end{bmatrix} \quad \text{e} \quad P = [\, V_1 \; V_2 \; V_3 \,] = \begin{bmatrix} -1 & -1 & 1 \\ 0 & 1 & 1 \\ 1 & 0 & 1 \end{bmatrix}$$

Cópia Digital

são tais que

$$A = PDP^{-1}.$$

Exemplo 6.6. Considere a matriz

$$A = \begin{bmatrix} 1 & -1 \\ -4 & 1 \end{bmatrix}$$

Já vimos no Exemplo 6.3 na página 391 que o seu polinômio característico é $p(t) = \det(A - t\,I_2) = t^2 - 2t - 3$, que os seus autovalores são $\lambda_1 = 3$ e $\lambda_2 = -1$ e que os autoespaços correspondentes são

$$\mathbb{W}_1 = \{(\alpha, -2\alpha) \mid \alpha \in \mathbb{R}\} \quad \text{e} \quad \mathbb{W}_2 = \{(\alpha, 2\alpha) \mid \alpha \in \mathbb{R}\},$$

respectivamente.

Para $\lambda_1 = 3$, temos que $\{V_1 = (1, -2)\}$ é uma base de $\mathbb{W}_1$. Assim, não podemos ter mais autovetores LI associados a λ_1. De forma análoga para $\lambda_2 = -1$, $\{V_2 = (1, 2)\}$ é um conjunto com o maior número possível de autovetores LI associados a λ_2. Assim, a matriz A é diagonalizável e as matrizes

$$P = [\ V_1\ V_2\ ] = \begin{bmatrix} 1 & 1 \\ -2 & 2 \end{bmatrix} \quad \text{e} \quad D = \begin{bmatrix} \lambda_1 & 0 \\ 0 & \lambda_2 \end{bmatrix} = \begin{bmatrix} 3 & 0 \\ 0 & -1 \end{bmatrix}$$

são tais que $D = P^{-1}AP$.

Exemplo 6.7. Considere a matriz

$$A = \begin{bmatrix} 0 & 1 \\ 0 & 0 \end{bmatrix}$$

Cópia Digital

O seu polinômio característico é $p(t) = \det(A - t\,I_2) = t^2$, assim A possui um único autovalor: $\lambda_1 = 0$. Agora, vamos determinar os autovetores associados ao autovalor $\lambda_1 = 0$. Para isto vamos resolver o sistema $(A - \lambda_1 I_2)X = \bar{0}$. Como

$$A - \lambda_1 I_2 = A = \begin{bmatrix} 0 & 1 \\ 0 & 0 \end{bmatrix},$$

então $(A - \lambda_1 I_2)X = \bar{0}$ é

$$\begin{bmatrix} 0 & 1 \\ 0 & 0 \end{bmatrix} \begin{bmatrix} x \\ y \end{bmatrix} = \begin{bmatrix} 0 \\ 0 \end{bmatrix}$$

ou

$$\begin{cases} y = 0 \\ 0 = 0 \end{cases}$$

cuja solução geral é

$$\mathbb{W}_1 = \{(\alpha, 0) \mid \alpha \in \mathbb{R}\} = \{\alpha(1,0) \mid \alpha \in \mathbb{R}\}.$$

que é o autoespaço correspondente a $\lambda_1 = 0$. Assim, para $\lambda_1 = 0$, temos que $\{V_1 = (1,0)\}$ é um subconjunto LI de $\mathbb{V}_1$. Pelo Teorema 5.6 na página 313 não podemos ter um número maior de autovetores LI associados a λ_1 e como só temos um autovalor não podemos ter mais autovetores LI. Portanto, pelo Teorema 6.3 na página 398, a matriz A **não** é diagonalizável, ou seja, não existem matrizes P e D tais que

$$A = PDP^{-1}.$$

6.1.4 Aplicação: Cadeias de Markov

Exemplo 6.8. Vamos retomar a cadeia de Markov do Exemplo 1.9 na página 16. Vamos supor que uma população é dividida em três estados (por exemplo: ricos,

Cópia Digital

classe média e pobres) e que em cada unidade de tempo a probabilidade de mudança de um estado para outro seja constante no tempo, só dependa dos estados.

Seja t_{ij} a probabilidade de mudança do estado j para o estado i em uma unidade de tempo (geração). A matriz de transição é dada por

$$T = \begin{array}{c} \begin{array}{ccc} ① & ② & ③ \end{array} \\ \begin{bmatrix} t_{11} & t_{12} & t_{13} \\ t_{21} & t_{22} & t_{23} \\ t_{31} & t_{32} & t_{33} \end{bmatrix} \end{array} \begin{array}{c} \\ ① \\ ② \\ ③ \end{array}$$

Vamos considerar a matriz de transição

$$T = \begin{array}{c} \begin{array}{ccc} ① & ② & ③ \end{array} \\ \begin{bmatrix} \frac{1}{2} & \frac{1}{4} & 0 \\ \frac{1}{2} & \frac{1}{2} & \frac{1}{2} \\ 0 & \frac{1}{4} & \frac{1}{2} \end{bmatrix} \end{array} \begin{array}{c} \\ ① \\ ② \\ ③ \end{array}$$

Vamos calcular potências k de T, para k um inteiro positivo qualquer. Para isto vamos diagonalizar a matriz T. Para isso precisamos determinar seus os autovalores e autovetores. Para esta matriz o polinômio característico é

$$\begin{aligned} p(t) &= \det(T - t\,I_3) = \det \begin{bmatrix} \frac{1}{2} - t & \frac{1}{4} & 0 \\ \frac{1}{2} & \frac{1}{2} - t & \frac{1}{2} \\ 0 & \frac{1}{4} & \frac{1}{2} - t \end{bmatrix} \\ &= (\frac{1}{2} - t) \det \begin{bmatrix} \frac{1}{2} - t & \frac{1}{2} \\ \frac{1}{4} & \frac{1}{2} - t \end{bmatrix} - \frac{1}{4} \det \begin{bmatrix} \frac{1}{2} & \frac{1}{2} \\ 0 & \frac{1}{2} - t \end{bmatrix} \\ &= (\frac{1}{2} - t) \left[(\frac{1}{2} - t)^2 - \frac{1}{8} \right] - \frac{1}{8}(\frac{1}{2} - t) \\ &= -t^3 + \frac{3}{2}t^2 - \frac{1}{2}t = t(-t^2 + \frac{3}{2}t - \frac{1}{2}) = -t(t-1)(t - \frac{1}{2}) \end{aligned}$$

Cópia Digital

Portanto, os autovalores de T são $\lambda_1 = 0, \lambda_2 = 1/2$ e $\lambda_3 = 1$. Agora, vamos determinar os autovetores associados aos autovalores λ_1, λ_2 e λ_3. Para isto vamos resolver os sistemas $(T - \lambda_1 I_3)X = \bar{0}$, $(T - \lambda_2 I_3)X = \bar{0}$ e $(T - \lambda_3 I_3)X = \bar{0}$. Como

$$(T - \lambda_1 I_3)X = TX = \bar{0} \quad \text{é} \quad \begin{bmatrix} \frac{1}{2} & \frac{1}{4} & 0 \\ \frac{1}{2} & \frac{1}{2} & \frac{1}{2} \\ 0 & \frac{1}{4} & \frac{1}{2} \end{bmatrix} \begin{bmatrix} x \\ y \\ z \end{bmatrix} = \begin{bmatrix} 0 \\ 0 \\ 0 \end{bmatrix}$$

A forma escalonada reduzida da matriz aumentada do sistema é

$$\left[\begin{array}{ccc:c} 1 & 0 & -1 & 0 \\ 0 & 1 & 2 & 0 \\ 0 & 0 & 0 & 0 \end{array}\right]$$

Assim, a solução geral do sistema $(T - \lambda_1 I_3)X = \bar{0}$ é

$$\mathbb{W}_1 = \{(\alpha, -2\alpha, \alpha) \mid \alpha \in \mathbb{R}\},$$

que é o conjunto de todos os autovetores associados a $\lambda_1 = 0$ acrescentado o vetor nulo. O conjunto $\{V_1 = (1, -2, 1)\}$ é uma base para $\mathbb{W}_1$, pois como

$$(\alpha, -2\alpha, \alpha) = \alpha(1, -2, 1),$$

V_1 gera $\mathbb{W}_1$ e um vetor não nulo é LI.

Com relação ao autovalor $\lambda_2 = 1/2$, o sistema $(T - \lambda_2 I_3)X = \bar{0}$ é

$$\begin{bmatrix} 0 & \frac{1}{4} & 0 \\ \frac{1}{2} & 0 & \frac{1}{2} \\ 0 & \frac{1}{4} & 0 \end{bmatrix} \begin{bmatrix} x \\ y \\ z \end{bmatrix} = \begin{bmatrix} 0 \\ 0 \\ 0 \end{bmatrix}$$

A forma escalonada reduzida da matriz aumentada do sistema é

$$\left[\begin{array}{ccc:c} 1 & 0 & 1 & 0 \\ 0 & 1 & 0 & 0 \\ 0 & 0 & 0 & 0 \end{array}\right]$$

Cópia Digital

Assim, a solução geral do sistema $(T - \lambda_2 I_3)X = \bar{0}$ é

$$\mathbb{W}_2 = \{(\alpha, 0, \alpha) \mid \alpha \in \mathbb{R}\}.$$

O conjunto $\{V_2 = (1, 0, 1)\}$ é uma base para $\mathbb{W}_2$, pois como $(\alpha, 0, \alpha) = \alpha(1, 0, 1)$, V_3 gera $\mathbb{W}_2$ e um vetor não nulo é LI.

Com relação ao autovalor $\lambda_3 = 1$, o sistema $(T - \lambda_3 I_3)X = \bar{0}$ é

$$\begin{bmatrix} -\frac{1}{2} & \frac{1}{4} & 0 \\ \frac{1}{2} & -\frac{1}{2} & \frac{1}{2} \\ 0 & \frac{1}{4} & -\frac{1}{2} \end{bmatrix} \begin{bmatrix} x \\ y \\ z \end{bmatrix} = \begin{bmatrix} 0 \\ 0 \\ 0 \end{bmatrix}$$

A forma escalonada reduzida da matriz aumentada do sistema é

$$\left[\begin{array}{ccc:c} 1 & 0 & -1 & 0 \\ 0 & 1 & -2 & 0 \\ 0 & 0 & 0 & 0 \end{array}\right]$$

Assim, a solução geral do sistema $(T - \lambda_3 I_3)X = \bar{0}$ é

$$\mathbb{W}_3 = \{(\alpha, 2\alpha, \alpha) \mid \alpha \in \mathbb{R}\},$$

que é o conjunto de todos os autovetores associados a $\lambda_3 = 1$ acrescentado o vetor nulo. O conjunto $\{V_1 = (1, 2, 1)\}$ é uma base para $\mathbb{W}_1$, pois como

$$(\alpha, 2\alpha, \alpha) = \alpha(1, 2, 1),$$

V_1 gera $\mathbb{W}_1$ e um vetor não nulo é LI.

Como V_1, V_2 e V_3 são autovetores associados a λ_1, λ_2 e λ_3, respectivamente, então pela Proposição 6.4 na página 400 os autovetores juntos V_1, V_2 e V_3 são LI. Assim, a matriz A é diagonalizável e as matrizes

$$D = \begin{bmatrix} \lambda_1 & 0 & 0 \\ 0 & \lambda_2 & 0 \\ 0 & 0 & \lambda_3 \end{bmatrix} = \begin{bmatrix} 0 & 0 & 0 \\ 0 & \frac{1}{2} & 0 \\ 0 & 0 & 1 \end{bmatrix} \quad \text{e} \quad Q = [\, V_1 \; V_2 \; V_3 \,] = \begin{bmatrix} 1 & -1 & 1 \\ -2 & 0 & 2 \\ 1 & 1 & 1 \end{bmatrix}$$

Cópia Digital

são tais que

$$D = Q^{-1}TQ \quad \text{ou} \quad T = QDQ^{-1}.$$

Assim,

$$\begin{aligned} T^k &= QD^kQ^{-1} = \begin{bmatrix} 1 & -1 & 1 \\ -2 & 0 & 2 \\ 1 & 1 & 1 \end{bmatrix} \begin{bmatrix} 0 & 0 & 0 \\ 0 & (\frac{1}{2})^k & 0 \\ 0 & 0 & 1 \end{bmatrix} \begin{bmatrix} \frac{1}{4} & -\frac{1}{4} & \frac{1}{4} \\ -\frac{1}{2} & 0 & \frac{1}{2} \\ \frac{1}{4} & \frac{1}{4} & \frac{1}{4} \end{bmatrix} \\ &= \begin{bmatrix} \frac{1}{4} + (\frac{1}{2})^{k+1} & \frac{1}{4} & \frac{1}{4} - (\frac{1}{2})^{k+1} \\ \frac{1}{2} & \frac{1}{2} & \frac{1}{2} \\ \frac{1}{4} - (\frac{1}{2})^{k+1} & \frac{1}{4} & \frac{1}{4} + (\frac{1}{2})^{k+1} \end{bmatrix} \end{aligned}$$

Esta é a matriz que dá a transição entre k unidades de tempo (gerações).

Cópia Digital

Exercícios Numéricos (respostas na página 603)

6.1.1. Ache o polinômio característico, os autovalores e os autovetores de cada matriz:

(a) $\begin{bmatrix} 1 & 1 \\ 1 & 1 \end{bmatrix}$ (b) $\begin{bmatrix} 1 & -1 \\ 2 & 4 \end{bmatrix}$

(c) $\begin{bmatrix} 0 & 1 & 2 \\ 0 & 0 & 3 \\ 0 & 0 & 0 \end{bmatrix}$ (d) $\begin{bmatrix} 1 & 0 & 0 \\ -1 & 3 & 0 \\ 3 & 2 & -2 \end{bmatrix}$

(e) $\begin{bmatrix} 2 & -2 & 3 \\ 0 & 3 & -2 \\ 0 & -1 & 2 \end{bmatrix}$ (f) $\begin{bmatrix} 2 & 2 & 3 \\ 1 & 2 & 1 \\ 2 & -2 & 1 \end{bmatrix}$

6.1.2. Ache bases para os auto-espaços associados a cada autovalor

(a) $\begin{bmatrix} 2 & 0 & 0 \\ 3 & -1 & 0 \\ 0 & 4 & 3 \end{bmatrix}$ (b) $\begin{bmatrix} 2 & 3 & 0 \\ 0 & 1 & 0 \\ 0 & 0 & 2 \end{bmatrix}$

(c) $\begin{bmatrix} 1 & 2 & 3 & 4 \\ 0 & -1 & 3 & 2 \\ 0 & 0 & 3 & 3 \\ 0 & 0 & 0 & 2 \end{bmatrix}$ (d) $\begin{bmatrix} 2 & 2 & 3 & 4 \\ 0 & 2 & 3 & 2 \\ 0 & 0 & 1 & 1 \\ 0 & 0 & 0 & 1 \end{bmatrix}$

6.1.3. Verifique quais das matrizes são diagonalizáveis:

(a) $\begin{bmatrix} 1 & 4 \\ 1 & -2 \end{bmatrix}$ (b) $\begin{bmatrix} 1 & 0 \\ -2 & 1 \end{bmatrix}$

(c) $\begin{bmatrix} 1 & 1 & -2 \\ 4 & 0 & 4 \\ 1 & -1 & 4 \end{bmatrix}$ (d) $\begin{bmatrix} 1 & 2 & 3 \\ 0 & -1 & 2 \\ 0 & 0 & 2 \end{bmatrix}$

6.1.4. Ache para cada matriz A, se possível, uma matriz não-singular P tal que $P^{-1}AP$ seja diagonal:

Cópia Digital

(a) $\begin{bmatrix} 1 & 1 & 2 \\ 0 & 1 & 0 \\ 0 & 1 & 3 \end{bmatrix}$ (b) $\begin{bmatrix} 4 & 2 & 3 \\ 2 & 1 & 2 \\ -1 & -2 & 0 \end{bmatrix}$

(c) $\begin{bmatrix} 1 & 2 & 3 \\ 0 & 1 & 0 \\ 2 & 1 & 2 \end{bmatrix}$ (d) $\begin{bmatrix} 3 & -2 & 1 \\ 0 & 2 & 0 \\ 0 & 0 & 0 \end{bmatrix}$

6.1.5. Sabendo-se que $V_1 = (-4, -4, -1)$, $V_2 = (5, 4, 1)$ e $V_3 = (5, 3, 1)$ são autovetores da matriz

$$A = \begin{bmatrix} -\frac{1}{3} & -\frac{5}{6} & \frac{20}{3} \\ -\frac{2}{3} & -\frac{1}{6} & \frac{16}{3} \\ -\frac{1}{6} & -\frac{1}{6} & \frac{11}{6} \end{bmatrix}$$

(a) Sem obter o polinômio característico determine os autovalores correspondentes a estes autovetores.

(b) A matriz é diagonalizável? Justifique?

6.1.6. Dê exemplo de:

(a) Uma matriz que não tem autovalor (real) (Sugestão: use o Exercício 27 na página 413).

(b) Uma matriz que tem um autovalor (real) e não é diagonalizável (em $\mathbb{R}^n$).

(c) Uma matriz que tem dois autovalores (reais) e não é diagonalizável (em $\mathbb{R}^n$).

6.1.7. Considere a seguinte matriz

$$A = \begin{bmatrix} 0 & 1 & -5 & -3 \\ 2 & -2 & -4 & 0 \\ -1 & 2 & 4 & 0 \\ 2 & -4 & -4 & 2 \end{bmatrix}$$

(a) Determine os autovalores da matriz A.

(b) Para cada autovalor da matriz A encontre os autovetores correspondentes.

Cópia Digital

(c) Se possível, diagonalize a matriz A, ou seja, determine uma matriz P e uma matriz diagonal D tais que $A = PDP^{-1}$.

Exercícios usando o MATLAB®

» `A=[a11,a12,...,a1n;a21,a22,...; ...,amn]` cria uma matriz, m por n, usando os elementos `a11, a12, ..., amn` e a armazena numa variável `A`;

» `A=[A1,...,An]` cria uma matriz `A` formada pelas matrizes, definidas anteriormente, `A1, ..., An` colocadas uma ao lado da outra;

» `[P,D]=eig(A)` determina matrizes `P` e `D` (diagonal) tais que `AP=PD`.

`inv(A)` calcula a inversa da matriz `A`.

`A=sym(A)` converte a matriz `A` numa matriz em que os elementos são armazenados no formato simbólico. A função `numeric` faz o processo inverso.

Comandos do pacote GAAL:

» `A=randi(n)` ou » `A=randi(m,n)` cria uma matriz `n` por `n` ou `m` por `n`, respectivamente, com elementos inteiros aleatórios.

» `escalona(A)` calcula passo a passo a forma reduzida escalonada da matriz `A`.

6.1.8. Defina as matrizes `B=sym(randi(2))` e `A=[B-B',zeros(2,1);zeros(1,2),randi]`. A matriz `A` é diagonalizável? Por que?

6.1.9. Defina as matrizes `L=[eye(2),zeros(2,1);randi(1,2),0]` e `A=sym(L*L')`. Determine o polinômio característico de `A`, os autovalores e um conjunto de autovetores linearmente independentes com o maior número possível de vetores. Encontre matrizes `P` e `D` (diagonal) tais que `inv(P)*A*P=D`, se possível. Verifique o resultado. Use o comando `[P,D]=eig(A)` e compare com as matrizes que você encontrou.

6.1.10. Defina `a=randi,b=randi` e `A=sym([2*a,a-b,a-b;0,a+b,b-a;0,b-a,a+b])`. Determine o polinômio característico de `A`, os autovalores e um conjunto de autovetores linearmente independentes com o maior número possível de vetores. Encontre matrizes `P` e `D` (diagonal) tais que `inv(P)*A*P=D`, se possível. Verifique o resultado. Use o comando `[P,D]=eig(A)` e compare com as matrizes que você encontrou.

Cópia Digital

Exercícios Teóricos

6.1.11. Dizemos que uma matriz B, $n \times n$, é **semelhante** a uma matriz A, $n \times n$, se existir uma matriz P não singular tal que $B = P^{-1}AP$. Demonstre:

(a) A é semelhante a A;

(b) Se A é semelhante a B, então B é semelhante a A;

(c) Se A é semelhante a B e B é semelhante a C, então A é semelhante a C.

6.1.12. Seja λ um autovalor (fixo) de A. Demonstre que o conjunto formado por todos os autovetores de A associados a λ, juntamente com o vetor nulo, é um subespaço de $\mathbb{R}^n$. Este subespaço é chamado de **autoespaço associado a** λ. Em outras palavras, combinação linear de autovetores associados a um mesmo autovalor é um autovetor associado a esse mesmo autovalor.

6.1.13. Demonstre que se A e B são semelhantes, então possuem os mesmos polinômios característicos e portanto os mesmos autovalores.

6.1.14. Demonstre que se A é uma matriz triangular superior, então os autovalores de A são os elementos da diagonal principal de A.

6.1.15. Demonstre que A e A^t possuem os mesmos autovalores. O que podemos dizer sobre os autovetores de A e A^t?

6.1.16. Seja λ um autovalor de A com autovetor associado X. Demonstre que λ^k é um autovalor de $A^k = A \dots A$ associado a X, em que k é um inteiro positivo.

6.1.17. Uma matriz A é chamada **nilpotente** se $A^k = \bar{0}$, para algum inteiro positivo k. Reveja o Exercício 1.1.29 na página 27. Demonstre que se A é nilpotente, então o único autovalor de A é 0. (Sugestão: use o exercício anterior)

6.1.18. Seja A uma matriz $n \times n$.

(a) Mostre que o determinante de A é o produto de todas as raízes do polinômio característico de A; (Sugestão: $p(t) = \det(A - t\,I_n) = (-1)^n(t - \lambda_1)\dots(t - \lambda_n)$.)

Cópia Digital

(b) Mostre que A é singular se, e somente se, 0 for um autovalor de A.

6.1.19. Seja λ um autovalor da matriz não-singular A com autovetor associado X. Mostre que $1/\lambda$ é um autovalor de A^{-1} com autovetor associado X.

6.1.20. Seja $A = \begin{bmatrix} a & b \\ c & d \end{bmatrix}$. Ache condições necessárias e suficientes para que A seja diagonalizável.

6.1.21. Se V e W são autovetores associados a um autovalor λ, então $W - \text{proj}_V W$ é também um autovetor associado a λ? E se V e W forem autovetores associados a autovalores diferentes?

6.1.22. Sejam A e B matrizes $n \times n$. Mostre que AB e BA possuem os mesmos autovalores. (Sugestão: Separe em dois casos: $\lambda = 0$ e $\lambda \neq 0$. No segundo caso, mostre que se V é autovetor de AB, então BV é autovetor de BA.)

6.1.23. Seja A uma matriz $n \times n$ diagonalizável. Mostre que o traço de A é igual à soma das raízes do seu polinômio característico, incluindo as multiplicidades. (Sugestão: use o fato de que $\text{tr}(AB) = \text{tr}(BA)$.)

6.1.24. Suponha que duas matrizes $n \times n$ A e B são tais que $B = \alpha A$, para um escalar $\alpha \neq 0$. Mostre que se λ é autovalor de uma matriz A, então $\alpha\lambda$ é autovalor de B.

6.1.25. Seja A uma matriz $n \times n$ com n autovalores diferentes. Mostre que A é diagonalizável.

6.1.26. (a) Mostre que se V é autovetor de A, então V é autovetor de A^k. Com qual autovalor?

(b) E se V é autovetor de A^k, então V é autovetor de A? (Sugestão: veja o que acontece com uma matriz nilpotente)

6.1.27. Dado um polinômio

$$p(t) = (-1)^n(t^n + a_{n-1}t^{n-1} + \cdots + a_0)$$

Cópia Digital

Verifique que a matriz

$$A = \begin{bmatrix} 0 & 1 & 0 & \cdots & 0 \\ 0 & 0 & 1 & \cdots & 0 \\ \vdots & \vdots & \ddots & \ddots & \vdots \\ 0 & 0 & 0 & \cdots & 1 \\ -a_0 & -a_1 & -a_2 & \cdots & -a_{n-1} \end{bmatrix}_{n\times n},$$

é tal que o seu polinômio característico é $p(t)$. Esta matriz é chamada **matriz companheira** do polinômio $p(t)$. (Sugestão: verifique para $n = 2$ e depois supondo que seja verdade para matrizes $(n-1)\times(n-1)$ mostre que é verdade para matrizes $n \times n$ expandindo em cofatores em relação a primeira coluna)

Cópia Digital

6.2 Diagonalização de Matrizes Simétricas

6.2.1 Motivação

O problema da identificação de uma **cônica** (curva no plano descrita por uma equação de 2º grau em x e y) através da sua equação é facilmente resolvido se a equação **não** possui um termo em que aparece o produto xy. Mas, ao contrário, se aparece este termo misto, temos que fazer uma mudança de coordenadas de forma que nas novas coordenadas ele não apareça. Vejamos o exemplo seguinte.

Exemplo 6.9. Considere o problema de identificar uma cônica representada pela equação

$$3x^2 + 2xy + 3y^2 = 4\,. \tag{6.14}$$

Usando matrizes, esta equação pode ser escrita como

$$[3x + y \quad x + 3y] \begin{bmatrix} x \\ y \end{bmatrix} = 4$$

ou

$$[x \quad y] \begin{bmatrix} 3 & 1 \\ 1 & 3 \end{bmatrix} \begin{bmatrix} x \\ y \end{bmatrix} = 4$$

ou ainda,

$$X^t A X = 4\,, \tag{6.15}$$

em que

$$A = \begin{bmatrix} 3 & 1 \\ 1 & 3 \end{bmatrix} \text{ e } X = \begin{bmatrix} x \\ y \end{bmatrix}.$$

Cópia Digital

Como veremos adiante (Exemplo 6.11 na página 421), podemos escrever

$$A = PDP^t$$

em que

$$P = \begin{bmatrix} \frac{1}{\sqrt{2}} & \frac{1}{\sqrt{2}} \\ -\frac{1}{\sqrt{2}} & \frac{1}{\sqrt{2}} \end{bmatrix} \text{ e } D = \begin{bmatrix} 2 & 0 \\ 0 & 4 \end{bmatrix}.$$

Assim, a equação (6.15) pode ser escrita como

$$(X^tP)D(P^tX) = (P^tX)^tD(P^tX) = 4\,.$$

Se fazemos a mudança de variáveis (ou de coordenadas) $X = PX'$, então como $P^tP = I_2$, a equação (6.15) se transforma em

$$X'^tDX' = 4$$

ou

$$\begin{bmatrix} x' & y' \end{bmatrix} \begin{bmatrix} 2 & 0 \\ 0 & 4 \end{bmatrix} \begin{bmatrix} x' \\ y' \end{bmatrix} = 4$$

que pode ser reescrita como,

$$2x'^2 + 4y'^2 = 4\,,$$

ou dividindo por 4, como

$$\frac{x'^2}{2} + \frac{y'^2}{1} = 1$$

que é a equação da elipse mostrada na Figura 6.3. Veremos na próxima seção como traçar esta elipse.

A matriz P, tem a propriedade de que a sua inversa é simplesmente a sua transposta, $P^{-1} = P^t$. Uma matriz que satisfaz esta propriedade é chamada de **matriz ortogonal**. O que possibilitou a identificação da cônica, no exemplo anterior, foi o fato de que

Cópia Digital

a matriz A é diagonalizável através de uma matriz ortogonal P. Ou seja, existe uma matriz P tal que $A = PDP^{-1}$ e $P^{-1} = P^t$.

Já vimos que nem toda matriz é diagonalizável (Exemplo 6.7 na página 403). Vamos ver que se uma matriz A é simétrica, então ela é diagonalizável, isto é, existe uma matriz diagonal D e uma matriz invertível P tal que $A = PDP^{-1}$. Além disso, para matrizes simétricas, existe uma matriz P tal que $A = PDP^t$. Isto porque existe uma matriz ortogonal P que faz a diagonalização, ou seja, que tem a propriedade $P^{-1} = P^t$. Em algumas aplicações a diagonalização com uma tal matriz é necessária, como por exemplo na identificação de cônicas.

Vamos em primeiro lugar, caracterizar as matrizes ortogonais.

6.2.2 Matrizes Ortogonais

Uma matriz P tal que $P^{-1} = P^t$ é chamada de matriz **ortogonal**.

Proposição 6.5. *Uma matriz P é ortogonal se, e somente se, as suas colunas formam um conjunto ortonormal de vetores.*

Demonstração. Vamos escrever $P = [U_1 \ \dots \ U_n]$. Ou seja, $U_1, \dots, U_n$ são as colunas de P. A inversa de P é P^t se, e somente se, $P^tP = I_n$. Mas,

$$P^tP = \begin{bmatrix} U_1^t \\ \vdots \\ U_n^t \end{bmatrix} [U_1 \ \dots \ U_n] = \begin{bmatrix} U_1^tU_1 & U_1^tU_2 & \dots & U_1^tU_n \\ U_2^tU_1 & U_2^tU_2 & \dots & U_2^tU_n \\ \vdots & & \ddots & \vdots \\ U_n^tU_1 & U_n^tU_2 & \dots & U_n^tU_n \end{bmatrix}$$

Cópia Digital

Logo, $P^tP = I_n$ se, e somente se, $U_i^tU_j = U_i \cdot U_j = 0$ para $i \neq j$ e $U_i^tU_i = U_i \cdot U_i = 1$ para $i = 1, \ldots n$. Ou seja, $P^tP = I_n$ se, e somente se, $U_1, \ldots, U_n$ são ortonormais. ■

Vamos supor que uma matriz A é diagonalizável através de uma matriz ortogonal, ou seja, que existe uma matriz P tal que $D = P^tAP$ é uma matriz diagonal. Como a matriz P é uma matriz cujas colunas são autovetores de A, deduzimos da proposição anterior que uma matriz A é diagonalizável através de uma matriz ortogonal se, e somente se, ela possui um conjunto ortonormal de autovetores. Como veremos, as matrizes simétricas possuem esta característica.

Proposição 6.6. *Para uma matriz A simétrica, os autovetores associados a autovalores diferentes são ortogonais.*

Demonstração. Sejam V_1 e V_2 autovetores de A associados aos autovalores λ_1 e λ_2, respectivamente, com $\lambda_1 \neq \lambda_2$. Então, $AV_1 = \lambda_1 V_1$ e $AV_2 = \lambda_2 V_2$.

Agora, se escrevemos os vetores como matrizes colunas, o produto escalar é simplesmente o produto matricial da transposta da primeira matriz pela segunda. Assim,

$$AV_1 \cdot V_2 = (AV_1)^t V_2 = V_1^t A^t V_2 = V_1 \cdot A^t V_2 \,. \tag{6.16}$$

Como A é simétrica $A^t = A$ e como V_1 e V_2 são autovetores de A, temos de (6.16) que

$$\lambda_1 V_1 \cdot V_2 = \lambda_2 V_1 \cdot V_2$$

ou

$$(\lambda_1 - \lambda_2) V_1 \cdot V_2 = 0 \,.$$

Cópia Digital

Como $\lambda_1 \neq \lambda_2$, concluímos que $V_1 \cdot V_2 = 0$, ou seja, V_1, V_2 são ortogonais.

■

Como autovetores associados a autovalores diferentes já são ortogonais, para diagonalizarmos uma matriz simétrica A através de uma matriz P ortogonal, precisamos encontrar, para cada autovalor, autovetores ortonormais associados a eles. Para isso, podemos aplicar a Proposição 5.18 ou a Proposição 5.19 na página 347 a cada conjunto de autovetores LI associados a cada um dos autovalores.

Exemplo 6.10. Considere a matriz

$$A = \begin{bmatrix} 4 & 2 & 2 \\ 2 & 4 & 2 \\ 2 & 2 & 4 \end{bmatrix}$$

Esta é a matriz do Exemplo 6.5 na página 401. Para esta matriz o polinômio característico é

$$p(t) = \det(A - t\,I_3) = (t-2)^2(8-t)$$

Portanto, os autovalores de A são $\lambda_1 = 2$ e $\lambda_2 = 8$.

Os autovetores associados aos autovalores $\lambda_1 = 2$ e $\lambda_2 = 8$ são as soluções de $(A - \lambda_1 I_3)X = \bar{0}$ e $(A - \lambda_2 I_3)X = \bar{0}$ respectivamente.

A forma escalonada reduzida de

$$A - 2I_3 = \begin{bmatrix} 2 & 2 & 2 \\ 2 & 2 & 2 \\ 2 & 2 & 2 \end{bmatrix} \quad \text{é} \quad \begin{bmatrix} 1 & 1 & 1 \\ 0 & 0 & 0 \\ 0 & 0 & 0 \end{bmatrix}.$$

Portanto, o autoespaço associado a $\lambda_1 = 2$ é

$$\mathbb{W}_1 = \{(-\alpha - \beta, \beta, \alpha) \mid \alpha, \beta \in \mathbb{R}\}.$$

Cópia Digital

Agora, $(-\alpha-\beta,\beta,\alpha)=\alpha(-1,0,1)+\beta(-1,1,0)$. Assim, os vetores $V_1=(-1,0,1)$ e $V_2=(-1,1,0)$ geram $\mathbb{W}_1$. Como além disso, eles são LI (um não é múltiplo escalar do outro), então eles formam uma base para $\mathbb{W}_1$.

Vamos encontrar dois autovetores ortonormais associados a $\lambda_1=2$. Para isso vamos usar a Proposição 5.18 na página 347.

$$W_1=V_1=(-1,0,1),\qquad W_2=V_2-\text{proj}_{W_1}V_2=(-1/2,1,-1/2),$$

$$U_1=\left(\frac{1}{||W_1||}\right)W_1=\left(-\frac{1}{\sqrt{2}},0,\frac{1}{\sqrt{2}}\right),\quad U_2=\left(\frac{1}{||W_2||}\right)W_2=\left(-\frac{1}{\sqrt{6}},\frac{2}{\sqrt{6}},-\frac{1}{\sqrt{6}}\right).$$

Com relação ao autovalor $\lambda_2=8$, a forma escalonada reduzida da matriz

$$A-8I_3=\begin{bmatrix}-4&2&2\\2&-4&2\\2&2&-4\end{bmatrix}\quad\text{é}\quad\begin{bmatrix}1&0&-1\\0&1&-1\\0&0&0\end{bmatrix}.$$

Assim, o autoespaço associado a $\lambda_2=8$ é

$$\mathbb{W}_2=\{(\alpha,\alpha,\alpha)\mid\alpha\in\mathbb{R}\}.$$

O conjunto $\{V_3=(1,1,1)\}$ é uma base para $\mathbb{W}_2$, pois como $(\alpha,\alpha,\alpha)=\alpha(1,1,1)$, V_3 gera $\mathbb{W}_2$ e um vetor não nulo é LI. Assim, o vetor

$$U_3=\left(\frac{1}{||V_3||}\right)V_3=(1/\sqrt{3},1/\sqrt{3},1/\sqrt{3})$$

forma uma base ortonormal para $\mathbb{W}_2$. Como a matriz A é simétrica, autovetores associados a autovalores diferentes são ortogonais. Portanto, U_1, U_2 e U_3 são ortonormais e assim as matrizes

$$P=[U_1U_2U_3]=\begin{bmatrix}-\frac{1}{\sqrt{2}}&-\frac{1}{\sqrt{6}}&\frac{1}{\sqrt{3}}\\0&\frac{2}{\sqrt{6}}&\frac{1}{\sqrt{3}}\\\frac{1}{\sqrt{2}}&-\frac{1}{\sqrt{6}}&\frac{1}{\sqrt{3}}\end{bmatrix}\text{ e }D=\begin{bmatrix}2&0&0\\0&2&0\\0&0&8\end{bmatrix}$$

são tais que $A=PDP^t$.

Cópia Digital

Exemplo 6.11. Considere a matriz $A = \begin{bmatrix} 3 & 1 \\ 1 & 3 \end{bmatrix}$. O seu polinômio característico é

$$p(t) = \det(A - t\,I_2) = t^2 - 6t + 8 = (t-2)(t-4).$$

Portanto, os autovalores de A são $\lambda_1 = 2$ e $\lambda_2 = 4$. Os autovetores associados aos autovalores $\lambda_1 = 2$ e $\lambda_2 = 4$ são as soluções de $(A - \lambda_1 I_2)X = \bar{0}$ e $(A - \lambda_2 I_2)X = \bar{0}$ respectivamente.

A solução geral do sistema $(A - 2I_2)X = \bar{0}$ é o autoespaço

$$\mathbb{W}_1 = \{(\alpha, -\alpha) \mid \alpha \in \mathbb{R}\}.$$

Como $(\alpha, -\alpha) = \alpha(1, -1)$, então $V_1 = (1, -1)$ gera $\mathbb{W}_1$ e como um vetor não nulo é LI, $\{V_1\}$ é uma base de $\mathbb{W}_1$. Assim,

$$U_1 = \left(\frac{1}{||W_1||}\right) = \left(\frac{1}{\sqrt{2}}, -\frac{1}{\sqrt{2}}\right)$$

é uma base ortonormal de $\mathbb{W}_1$.

Para determinar os autovetores associados a autovalor $\lambda_2 = 4$ não precisamos resolver outro sistema linear. Como a matriz A é simétrica, pela Proposição 6.6 na página 418, autovetores associados a autovalores distintos são ortogonais. Logo o autoespaço associado a $\lambda_2 = 4$ é dado por

$$\mathbb{W}_2 = \{\alpha(1, 1) \mid \alpha \in \mathbb{R}\}.$$

O vetor $V_2 = (1, 1)$ gera $\mathbb{W}_2$ e como um vetor não nulo é LI, $\{V_2\}$ é uma base de $\mathbb{W}_2$.

$$U_2 = \left(\frac{1}{||W_2||}\right) = \left(\frac{1}{\sqrt{2}}, \frac{1}{\sqrt{2}}\right)$$

é uma base ortonormal de $\mathbb{W}_2$.

Cópia Digital

Como a matriz A é simétrica, autovetores associados a autovalores diferentes são ortogonais. Portanto,

$$P = \begin{bmatrix} \frac{1}{\sqrt{2}} & \frac{1}{\sqrt{2}} \\ -\frac{1}{\sqrt{2}} & \frac{1}{\sqrt{2}} \end{bmatrix} \text{ e } D = \begin{bmatrix} 2 & 0 \\ 0 & 4 \end{bmatrix}.$$

são tais que $A = PDP^t$.

Observe que se uma matriz A é diagonalizável com uma matriz ortogonal, ou seja, se $A = PDP^t$, com D diagonal e P ortogonal, então

$$A^t = (PDP^t)^t = (P^t)^t D^t P^t = PDP^t = A,$$

ou seja, a matriz A tem que ser simétrica.

O próximo resultado, que está demonstrado no Apêndice V na página 426, garante que toda matriz simétrica é diagonalizável através de uma matriz ortogonal, ou seja, o procedimento seguido nos dois exemplos anteriores sempre funciona para matrizes simétricas e somente para elas.

Teorema 6.7. *Se A é uma matriz simétrica, então ela é diagonalizável com uma matriz ortogonal, ou seja, existe uma matriz ortogonal P e uma matriz diagonal D tal que*

$$A = PDP^t.$$

Cópia Digital

Exercícios Numéricos (respostas na página 615)

6.2.1. Diagonalize cada matriz dada A por meio de uma matriz ortogonal, ou seja, ache uma matriz ortogonal P tal que P^tAP seja diagonal:

(a) $\begin{bmatrix} 2 & 2 \\ 2 & 2 \end{bmatrix}$ (b) $\begin{bmatrix} 2 & 1 \\ 1 & 2 \end{bmatrix}$

(c) $\begin{bmatrix} 0 & 0 & 1 \\ 0 & 0 & 0 \\ 1 & 0 & 0 \end{bmatrix}$ (d) $\begin{bmatrix} 0 & 0 & 0 \\ 0 & 2 & 2 \\ 0 & 2 & 2 \end{bmatrix}$

(e) $\begin{bmatrix} 1 & 1 & 0 \\ 1 & 1 & 0 \\ 0 & 0 & 1 \end{bmatrix}$ (f) $\begin{bmatrix} 2 & 1 & 1 \\ 1 & 2 & 1 \\ 1 & 1 & 2 \end{bmatrix}$

(g) $\begin{bmatrix} 1 & 2 & 0 & 0 \\ 2 & 1 & 0 & 0 \\ 0 & 0 & 1 & 2 \\ 0 & 0 & 2 & 1 \end{bmatrix}$ (h) $\begin{bmatrix} 0 & 0 & 0 & 0 \\ 0 & 0 & 0 & 0 \\ 0 & 0 & 0 & 1 \\ 0 & 0 & 1 & 0 \end{bmatrix}$

6.2.2. Seja A uma matriz simétrica. Sabendo-se que

$$V_1 = (0, 2, -2, 1) \quad \text{e} \quad V_2 = (2, 1, -2, 3)$$

são autovetores de A associados a $\lambda_1 = 2$ e

$$V_3 = (-2, 0, 1, 2) \quad \text{e} \quad V_4 = (-3, -2, -1, 2)$$

são autovetores associados a $\lambda_2 = 4$ determine, se possível, uma matriz P e uma matriz diagonal D tais que $A = PDP^t$.

Exercícios Teóricos

6.2.3. Mostre que se A é uma matriz ortogonal, então $\det(A) = \pm 1$.

6.2.4. Mostre que se A e B são matrizes ortogonais, então AB é ortogonal.

Cópia Digital

6.2.5. (a) Verifique se a matriz $\begin{bmatrix} \cos\theta & -\operatorname{sen}\theta \\ \operatorname{sen}\theta & \cos\theta \end{bmatrix}$ é ortogonal;

(b) Mostre que $X = (x, y)$ é ortogonal a $V = (a, b) \neq \bar{0}$ com $||X|| = ||V||$ se, e somente se, $X = (-b, a)$ ou $X = (b, -a)$.

(c) Mostre que se A é uma matriz ortogonal 2×2, então existe um número real θ tal que

$$A = \begin{bmatrix} \cos\theta & -\operatorname{sen}\theta \\ \operatorname{sen}\theta & \cos\theta \end{bmatrix} \qquad \text{ou} \qquad A = \begin{bmatrix} \cos\theta & \operatorname{sen}\theta \\ \operatorname{sen}\theta & -\cos\theta \end{bmatrix}.$$

A primeira matriz, tem determinante igual à 1, é a **matriz de rotação** (veja a Subseção 5.4.1 na página 368). Observe que a segunda matriz além de ortogonal é simétrica.

(Sugestão: Comece com uma matriz $(a_{ij})_{2\times 2}$ e use o fato de que as colunas são ortonormais. Uma das equações será $a_{11}^2 + a_{21}^2 = 1$. Faça $a_{11} = \cos\theta$ e $a_{21} = \operatorname{sen}\theta$. Use o item anterior.)

6.2.6. Mostre que se uma matriz A é diagonalizável por uma matriz ortogonal (isto é, existem P e D, com $P^{-1} = P^t$ e D diagonal, tais que $A = PDP^t$), então A é uma matriz simétrica.

6.2.7. Dizemos que uma matriz simétrica A, $n \times n$, é **(definida) positiva** se $X^t AX > 0$, para todo $X \in \mathbb{R}^n$, $X \neq \bar{0}$, X escrito como matriz coluna. Mostre que são equivalentes as seguintes afirmações:

(a) A matriz A é definida positiva.

(b) A é simétrica e todos os autovalores de A são positivos.

(c) Existe uma matriz definida positiva B tal que $A = B^2$. A matriz B é chamada a **raiz quadrada** de A.

(Sugestão: Mostre que (a)⇒(b)⇒(c)⇒(a). Na parte (b)⇒(c) faça primeiro o caso em que A é uma matriz diagonal)

6.2.8. Seja A uma matriz invertível $n \times n$. Mostre que existe uma matriz simétrica definida positiva P e uma matriz ortogonal U, tal que $A = PU$. Esta decomposição é única chamada de **decomposição polar de** A. (Sugestão: Sejam $P = (AA^t)^{1/2}$ e $U = P^{-1}A$. Mostre que $UU^t = I_n$.)

Cópia Digital

6.2.9. Seja A uma matriz $n \times n$. Para $k = 1, \ldots, n$, seja A_k a submatriz obtida de A eliminando-se as últimas $n - k$ linhas e colunas. A_k é chamada **submatriz principal de** A **de ordem** k. Mostre que se A é uma matriz simétrica definida positiva $n \times n$, então

(a) A é não singular;

(b) $\det(A) > 0$;

(c) as submatrizes principais $A_1, \ldots, A_n$ são todas definidas positivas. (Sugestão: considere vetores X_k tais que os últimos $n - k$ elementos são nulos.)

Cópia Digital

Apêndice V: Autovalores Complexos

Vamos provar que toda matriz simétrica é diagonalizável através de uma matriz ortogonal. Para isto, precisamos trabalhar com matrizes cujas entradas são números complexos. Vamos chamar o conjunto das matrizes $m \times n$ cujas entradas são números complexos de $\mathcal{M}_{mn}(\mathbb{C})$.

Para uma matriz $A = (a_{ij}) \in \mathcal{M}_{mn}(\mathbb{C})$, definimos o **conjugado da matriz** A, denotado por $\overline{A}$ como sendo a matriz $B = (b_{ij}) \in \mathcal{M}_{mn}(\mathbb{C})$ dada por $b_{ij} = \bar{a}_{ij}$, em que, se $a_{ij} = \alpha_{ij} + i\beta_{ij}$, então $\bar{a}_{ij} = \alpha_{ij} - i\beta_{ij}$.

Para as matrizes de $\mathcal{M}_{mn}(\mathbb{C})$ além das propriedades que já foram demonstradas no Teorema 1.1 na página 9 são válidas as seguintes propriedades, cuja demonstração deixamos a cargo do leitor:

(p) Se $A \in \mathcal{M}_{mp}(\mathbb{C})$ e $B \in \mathcal{M}_{pn}(\mathbb{C})$, então

$$\overline{AB} = \overline{A}\,\overline{B}.$$

(q) Se $A \in \mathcal{M}_{mn}(\mathbb{C})$ e $\alpha \in \mathbb{C}$, então

$$\overline{\alpha A} = \bar{\alpha}\overline{B}.$$

Proposição 6.8. *Seja A uma matriz $n \times n$ com entradas reais. Se $Z \in \mathcal{M}_{n1}(\mathbb{C})$, é um autovetor de A associado a um autovalor complexo $\lambda = \alpha + i\beta$ com $\beta \neq 0$, ou seja, se $AZ = \lambda Z$, então $\overline{Z}$ também é um autovetor de A associado a $\overline{\lambda} = \alpha - i\beta$.*

Cópia Digital

Demonstração.

$$A\overline{Z} = \overline{A}\,\overline{Z} = \overline{(AZ)} = \overline{\lambda Z} = \bar{\lambda}\,\overline{Z}.$$

■

Teorema 6.9. *Toda matriz simétrica, cujas entradas são números reais, possui autovalor real.*

Demonstração. Seja A uma matriz simétrica, cujas entradas são números reais. Vamos mostrar que as raízes do seu polinômio característico são reais. Seja λ uma raiz do polinômio característico de A. Então o sistema linear $(A - \lambda I_n)Z = \bar{0}$ tem solução não trivial $Z \in \mathcal{M}_{n1}(\mathbb{C})$. O que implica que

$$AZ = \lambda Z.$$

Como A é uma matriz cujas entradas são números reais, pela Proposição 6.8 temos que $A\overline{Z} = \bar{\lambda}\,\overline{Z}$. Por um lado,

$$\overline{Z}^t AZ = \overline{Z}^t \lambda Z = \lambda \overline{Z}^t Z = \lambda \sum_{i=1}^{n} |z_i|^2.$$

Por outro lado

$$\overline{Z}^t AZ = \overline{Z}^t A^t Z = (A\overline{Z})^t Z = \bar{\lambda}\,\overline{Z}^t Z = \bar{\lambda} \sum_{i=1}^{n} |z_i|^2.$$

Logo, $\overline{\lambda} = \lambda$, ou seja, λ é um número real. ■

Cópia Digital

Demonstração do Teorema 6.7 na página 422. O resultado é obvio se $n = 1$. Vamos supor que o resultado seja verdadeiro para matrizes $(n-1) \times (n-1)$ e vamos provar que ele é verdadeiro para matrizes $n \times n$. Pelo Teorema 6.9 a matriz A tem um autovalor λ_1. Isto significa que existem autovetores associados a λ_1. Seja V_1 um autovetor de norma igual à 1 associado a λ_1. Sejam $V_2, \ldots, V_n$ vetores tais que $\{V_1, \ldots, V_n\}$ é uma base ortonormal de $\mathbb{R}^n$ (isto pode ser conseguido aplicando-se o processo de ortogonalização de Gram-Schmidt a uma base de $\mathbb{R}^n$ que contenha V_1.) Seja $P_1 = [\, V_1 \ \ldots \ V_n \,]$. Como $AV_1 = \lambda_1 V_1$ e $AV_2, \ldots, AV_n$ são combinações lineares de $V_1, \ldots, V_n$, temos que

$$AP_1 = [\, AV_1 \ \ldots \ AV_n \,] = [\, V_1 \ \ldots \ V_n \,]M = P_1 M, \tag{6.17}$$

em que $M = \left[\begin{array}{c|ccc} \lambda_1 & * & \ldots & * \\ \hline 0 & & & \\ \vdots & & B & \\ 0 & & & \end{array}\right]$. Multiplicando-se à esquerda (6.17) por P_1^t obtemos $M = P_1^t A P_1$. Mas, $M^t = (P_1^t A P_1)^t = P_1^t A^t P_1 = P_1^t A P_1 = M$, ou seja, a matriz M é simétrica. Portanto,

$$M = \left[\begin{array}{c|ccc} \lambda_1 & 0 & \ldots & 0 \\ \hline 0 & & & \\ \vdots & & B & \\ 0 & & & \end{array}\right]$$

com B uma matriz simétrica $(n-1) \times (n-1)$. Como estamos supondo o resultado verdadeiro para matrizes $(n-1) \times (n-1)$, então existe uma matriz ortogonal $\tilde{P}_2$, $(n-1) \times (n-1)$, tal que $D_2 = \tilde{P}_2^t B \tilde{P}_2$ é diagonal. Seja $P_2 = \left[\begin{array}{c|ccc} 1 & 0 & \ldots & 0 \\ \hline 0 & & & \\ \vdots & & \tilde{P}_2 & \\ 0 & & & \end{array}\right]$.

Cópia Digital

Seja $P = P_1P_2$. P é ortogonal (verifique!) e pela equação (6.17)

$$AP = (AP_1)P_2 = P_1MP_2 = P_1\left[\begin{array}{c|ccc} \lambda_1 & 0 & \dots & 0 \\ \hline 0 & & & \\ \vdots & & B\tilde{P}_2 & \\ 0 & & & \end{array}\right]$$

Mas, $B\tilde{P}_2 = \tilde{P}_2D_2$ e assim,

$$AP = P_1P_2\left[\begin{array}{c|ccc} \lambda_1 & 0 & \dots & 0 \\ \hline 0 & & & \\ \vdots & & D_2 & \\ 0 & & & \end{array}\right] = PD,$$

em que $D = \left[\begin{array}{c|ccc} \lambda_1 & 0 & \dots & 0 \\ \hline 0 & & & \\ \vdots & & D_2 & \\ 0 & & & \end{array}\right]$. Multiplicando-se à direita por P^t obtemos o resultado. ■

Cópia Digital

6.3 Aplicação: Identificação de Cônicas

Uma **cônica** no plano é definida como o conjunto dos pontos $P = (x, y)$ que satisfazem a equação

$$ax^2 + bxy + cy^2 + dx + ey + f = 0,$$

em que a, b, c, d, e e f são números reais, com a, b e c não simultaneamente nulos. Vamos estudar a elipse, a hipérbole e a parábola, que são chamadas **cônicas não degeneradas**. As outras que incluem um único ponto e um par de retas são chamadas **cônicas degeneradas**. Como veremos adiante as cônicas não degeneradas podem ser obtidas da interseção de um cone circular com um plano.

Dizemos que a equação de uma cônica não degenerada está na forma padrão se ela tem uma das formas dadas na Figura 6.19 na página 458.

Nesta seção veremos como a diagonalização de matrizes simétricas pode ser usada na identificação das cônicas cujas equações não estão na forma padrão. Antes, porem, vamos definir as cônicas como conjunto de pontos que satisfazem certas propriedades e determinar as equações na forma padrão.

6.3.1 Elipse

Cópia Digital

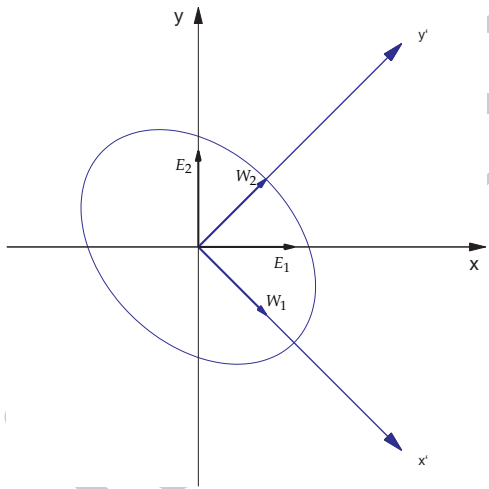

Figura 6.3. Elipse do Exemplo 6.9

Cópia digital

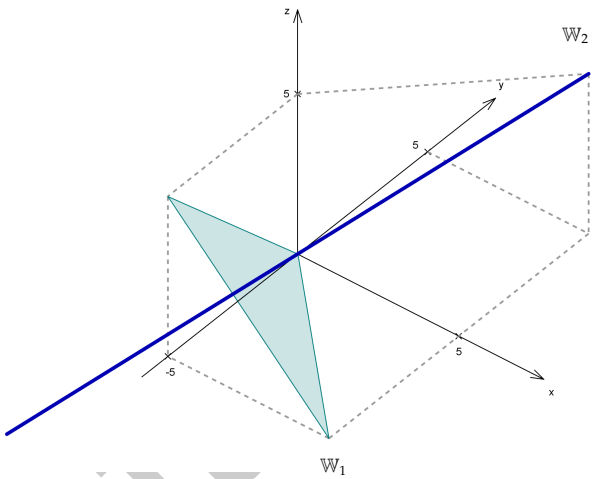

Figura 6.4. Autoespaços do Exemplo 6.10

Cópia digital

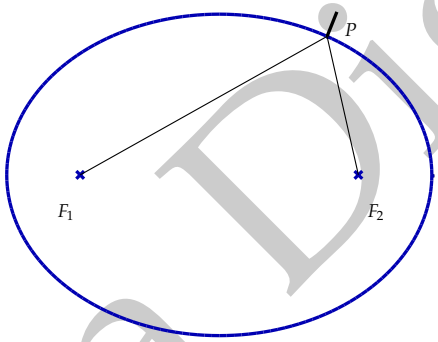

Figura 6.5. Elipse que é o conjunto dos pontos P tais que $\text{dist}(P, F_1) + \text{dist}(P, F_2) = 2a$

Cópia Digital

Definição 6.4. A **elipse** é o conjunto dos pontos P no plano tais que a soma das distâncias de P a dois pontos fixos F_1 e F_2 (**focos**) é constante, ou seja, se $\text{dist}(F_1, F_2) = 2c$, então a elipse é o conjunto dos pontos P tais que

$$\text{dist}(P, F_1) + \text{dist}(P, F_2) = 2a,$$

em que $a > c$.

Uma elipse pode ser desenhada se fixarmos as extremidades de um barbante de comprimento $2a$ nos focos e esticarmos o barbante com uma caneta. Movimentando-se a caneta, mantendo o barbante esticado, a elipse será traçada (Figura 6.5).

Cópia Digital

Proposição 6.10. *(a) A equação da* ***elipse*** *cujos focos são* $F_1 = (-c, 0)$ *e* $F_2 = (c, 0)$ *é*

$$\frac{x^2}{a^2} + \frac{y^2}{b^2} = 1, \tag{6.18}$$

(b) A equação da ***elipse*** *cujos focos são* $F_1 = (0, -c)$ *e* $F_2 = (0, c)$ *é*

$$\frac{x^2}{b^2} + \frac{y^2}{a^2} = 1. \tag{6.19}$$

Em ambos os casos $b = \sqrt{a^2 - c^2}$.

Cópia

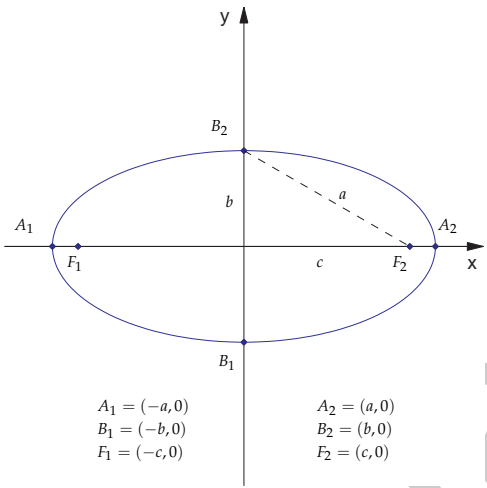

Figura 6.6. Elipse com focos nos pontos $F_1 = (-c, 0)$ e $F_2 = (c, 0)$

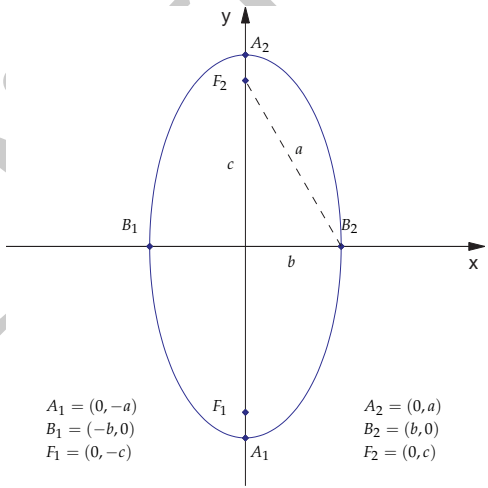

Figura 6.7. Elipse com focos nos pontos $F_1 = (0, -c)$ e $F_2 = (0, c)$

Cópia Digital

Demonstração.

(a) Vamos provar que se $P = (x, y)$ pertence a elipse, então ele satisfaz (6.18) e deixamos para o leitor, como exercício, a demonstração da recíproca. A elipse é o conjunto dos pontos $P = (x, y)$ tais que

$$\text{dist}(P, F_1) + \text{dist}(P, F_2) = 2a,$$

ou seja,

$$|| \overrightarrow{F_1P} || + || \overrightarrow{F_1P} || = 2a,$$

que neste caso é

$$\sqrt{(x+c)^2 + y^2} + \sqrt{(x-c)^2 + y^2} = 2a$$

ou

$$\sqrt{(x+c)^2 + y^2} = 2a - \sqrt{(x-c)^2 + y^2}.$$

Elevando ao quadrado e simplificando, temos

$$a\sqrt{(x-c)^2 + y^2} = a^2 - cx.$$

Elevando novamente ao quadrado e simplificando, temos

$$(a^2 - c^2)x^2 + a^2y^2 = a^2(a^2 - c^2)$$

Como $a > c$, então $a^2 - c^2 > 0$. Assim, podemos definir $b = \sqrt{a^2 - c^2}$ e dividir e equação acima por $a^2b^2 = a^2(a^2 - c^2)$, obtendo (6.18).

(b) Trocando-se x por y no item anterior obtemos o resultado.

■

Cópia Digital

Nas Figuras 6.6 e 6.7, os pontos A_1, A_2, B_1 e B_2 são chamados **vértices da elipse**. Os segmentos A_1A_2 e B_1B_2 são chamados **eixos da elipse**.

A **excentricidade** da elipse é o número $e = \dfrac{c}{a}$. Como, $c < a$, a excentricidade de uma elipse é um número real não negativo menor que 1. Observe que se $F_1 = F_2$, então a elipse reduz-se ao **círculo** de raio a. Além disso, como $c = 0$, então $e = 0$. Assim, um círculo é uma elipse de excentricidade nula.

A elipse é a curva que se obtém seccionando-se um cone com um plano que não passa pelo vértice, não é paralelo a uma **reta geratriz** (reta que gira em torno do eixo do cone de forma a gerá-lo) e que corta apenas uma das folhas da superfície (a demonstração deste fato está no Exercício 6.3.18 na página 480).

A elipse tem a propriedade de refletir os raios vindos de um dos focos na direção do outro foco (a demonstração deste fato está no Exercício 6.3.16 na página 473). Este fato é usado na construção de espelhos para dentistas e para escaneres.

Os planetas possuem órbitas elípticas em torno do Sol, assim como os satélites em torno dos planetas. A excentricidade da órbita da Terra em torno do Sol é 0,017. Da Lua em volta da Terra é 0,055. Netuno é o planeta, cuja órbita, tem a menor excentricidade do sistema solar, que é 0,005. Mercúrio tem a órbita de maior, e é 0,206. Triton, que é a maior lua de Netuno é o corpo, cuja órbita tem a menor excentricidade do sistema solar, que é de 0,00002. O cometa Halley tem uma órbita elíptica em torno do sol com excentricidade 0,967. O coliseu de Roma tem a base elíptica com eixo maior igual à 94 metros e eixo menor igual à 78 metros.

Cópia Digital

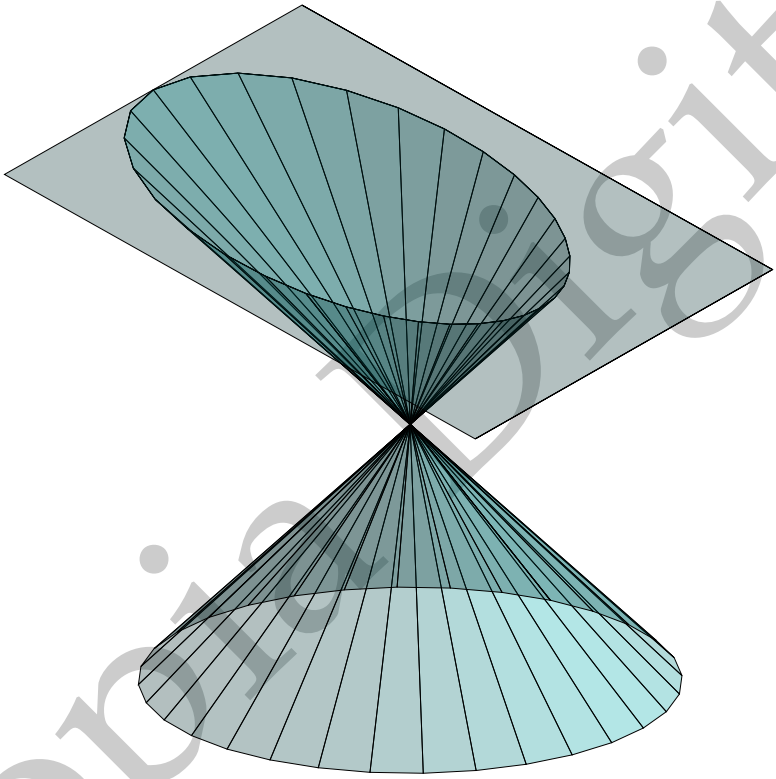

Figura 6.8. Elipse obtida seccionando-se um cone com um plano

Cópia Digital

6.3.2 Hipérbole

Cópia Digital

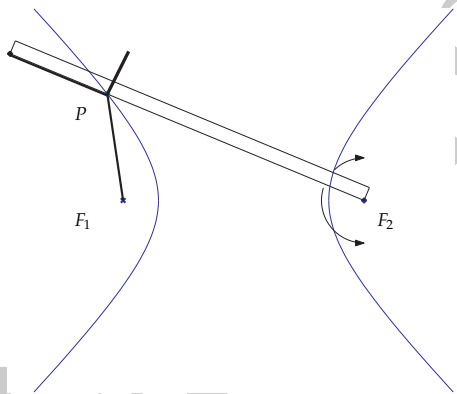

Figura 6.9. Hipérbole que é o conjunto dos pontos $P = (x, y)$ tais que $|\operatorname{dist}(P, F_1) - \operatorname{dist}(P, F_2)| = 2a$

Cópia digital

Definição 6.5. A **hipérbole** é o conjunto dos pontos P no plano tais que o módulo da diferença entre as distâncias de P a dois pontos fixos F_1 e F_2 (**focos**) é constante, ou seja, se $\text{dist}(F_1, F_2) = 2c$, então a hipérbole é o conjunto dos pontos P tais que

$$|\,\text{dist}(P, F_1) - \text{dist}(P, F_2)| = 2a,$$

em que $a < c$.

Podemos desenhar uma parte de um ramo de uma hipérbole da seguinte forma. Fixamos uma extremidade de uma régua em um dos focos, fixamos uma extremidade de um barbante (de comprimento igual ao comprimento da régua menos $2a$) na outra ponta da régua e a outra extremidade do barbante no outro foco. Esticamos o barbante com uma caneta de forma que ela fique encostada na régua. Girando-se a régua em torno do foco no qual ela foi fixada, mantendo o barbante esticado com a caneta encostada na régua, uma parte de um ramo da hipérbole será traçada (Figura 6.9).

Cópia Digital

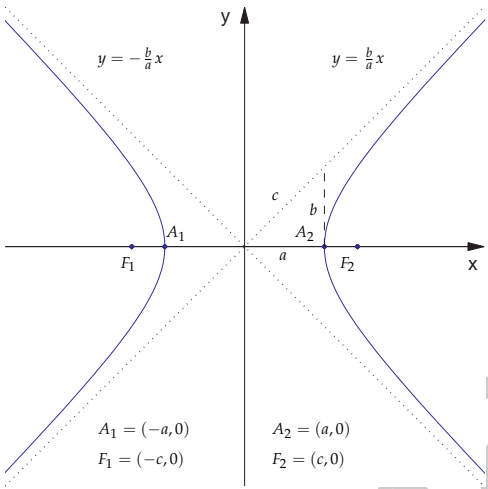

Figura 6.10. Hipérbole com focos nos pontos $F_1 = (-c, 0)$ e $F_2 = (c, 0)$

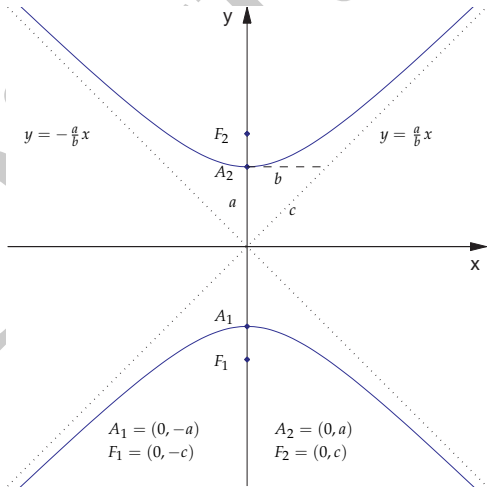

Figura 6.11. Hipérbole com focos nos pontos $F_1 = (0, -c)$ e $F_2 = (0, c)$

Cópia Digital

Proposição 6.11. *(a) A equação da* ***hipérbole*** *cujos focos são $F_1 = (-c, 0)$ e $F_2 = (c, 0)$ é*

$$\frac{x^2}{a^2} - \frac{y^2}{b^2} = 1 \tag{6.20}$$

e das ***assíntotas*** *(retas para onde a curva se aproxima, quando $x \to \pm\infty$) são*

$$y = \pm\frac{b}{a}x,$$

(b) A equação da ***hipérbole*** *cujos focos são $F_1 = (0, -c)$ e $F_2 = (0, c)$ é*

$$\frac{y^2}{a^2} - \frac{x^2}{b^2} = 1 \tag{6.21}$$

e das assíntotas são

$$x = \pm\frac{a}{b}y.$$

Em ambos os casos $b = \sqrt{c^2 - a^2}$.

Demonstração.

(a) Vamos provar que se $P = (x, y)$ é uma ponto da hipérbole então ele satisfaz (6.20) e deixamos para o leitor, como exercício, a demonstração da recíproca. A hipérbole é o conjunto dos pontos $P = (x, y)$ tais que

$$\text{dist}(P, F_1) - \text{dist}(P, F_2) = \pm 2a,$$

ou seja,

$$\| \overrightarrow{F_1P} \| - \| \overrightarrow{F_2P} \| = \pm 2a,$$

que neste caso é

$$\sqrt{(x+c)^2+y^2} - \sqrt{(x-c)^2+y^2} = \pm 2a$$

ou

$$\sqrt{(x+c)^2+y^2} = \pm 2a + \sqrt{(x-c)^2+y^2}.$$

Elevando ao quadrado e simplificando, temos

$$\pm a\sqrt{(x-c)^2+y^2} = a^2 - cx.$$

Elevando novamente ao quadrado e simplificando, temos

$$(a^2-c^2)x^2 + a^2y^2 = a^2(a^2-c^2)$$

Como $a < c$, então $c^2 - a^2 > 0$. Assim, podemos definir $b = \sqrt{c^2-a^2}$ e dividir e equação acima por $-a^2b^2 = a^2(a^2-c^2)$, obtendo (6.20).
A equação (6.20) pode ser reescrita como

$$y^2 = b^2\left(\frac{x^2}{a^2} - 1\right) = \frac{b^2}{a^2}x^2\left(1 - \frac{a^2}{x^2}\right).$$

Para x muito grande, $\dfrac{a^2}{x^2}$ é próximo de 0 e a equação se aproxima de

$$y^2 = \frac{b^2}{a^2}x^2 \quad \Rightarrow \quad y = \pm\frac{b}{a}x.$$

(b) Trocando-se x por y no item anterior obtemos o resultado.

Cópia Digital

■

Nas Figuras 6.10 e 6.11, os pontos A_1 e A_2 são chamados **vértices da hipérbole**. A **excentricidade** da hipérbole é o número $e = \frac{c}{a}$. Como, $c > a$, a excentricidade de uma hipérbole é um número real maior que 1.

A hipérbole é a curva que se obtém seccionando-se um cone com um plano que não passa pelo vértice, não é paralelo a uma reta geratriz e que corta as duas folhas da superfície (a demonstração deste fato está no Exercício 6.3.18 na página 480).

A hipérbole tem a propriedade de refletir os raios vindos na direção de um dos focos na direção do outro foco (a demonstração deste fato está no Exercício 6.3.17 na página 476). Este fato é usado na construção de espelhos para telescópios e para máquinas fotográficas.

O cometa C/1980 E1 tinha um período orbital aproximado de 7,1 milhões de anos antes da passagem pelo periélio em 1982, mas um encontro com Júpiter tornou a sua órbita a mais excêntrica observada até agora (1,057) de todos os cometas. É esperado que este cometa não volte mais ao sistema solar.

Cópia Digital

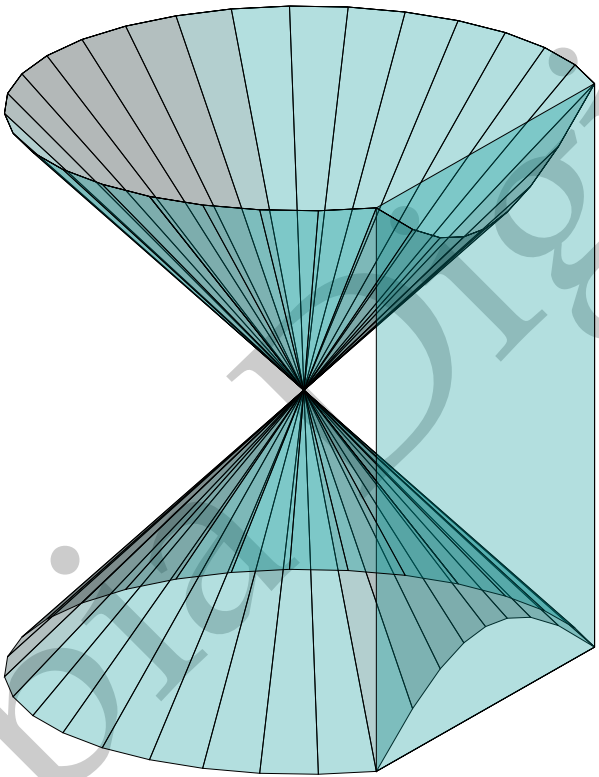

Figura 6.12. Hipérbole obtida seccionando-se um cone com um plano

Cópia Digital

6.3.3 Parábola

Cópia Digital

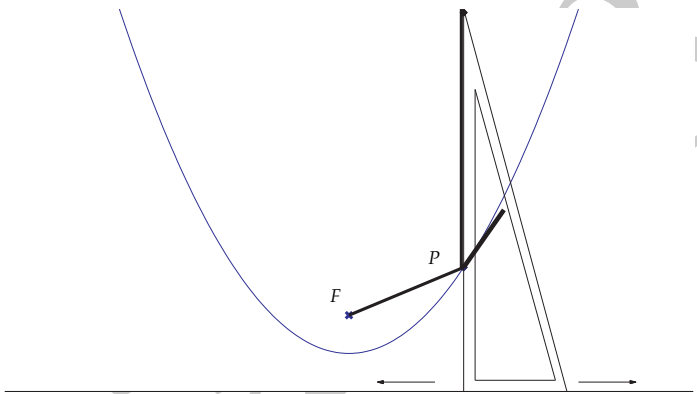

Figura 6.13. Parábola que é o conjunto dos pontos $P = (x, y)$ tais que $\text{dist}(P, F) = \text{dist}(P, r)$

Cópia Digital

Definição 6.6. Uma **parábola** é o conjunto dos pontos P no plano equidistantes de uma reta r (**diretriz**) e de um ponto F (**foco**), não pertencente a r, ou seja, a parábola é o conjunto dos pontos P tais que

$$\text{dist}(P, F) = \text{dist}(P, r).$$

Podemos desenhar uma parte da parábola da seguinte forma. Colocamos um esquadro com um lado cateto encostado na reta diretriz, fixamos uma extremidade de um barbante (de comprimento igual ao lado cateto do esquadro perpendicular à reta diretriz) no foco, a outra extremidade na ponta do esquadro oposta ao lado que está encostado na reta diretriz. Esticamos o barbante com a caneta de forma que ela fique encostada no lado do esquadro perpendicular à reta diretriz. Deslizando-se o esquadro na direção da reta diretriz mantendo o lado encostado nela, uma parte da parábola é traçada (Figura 6.13).

Cópia Digital

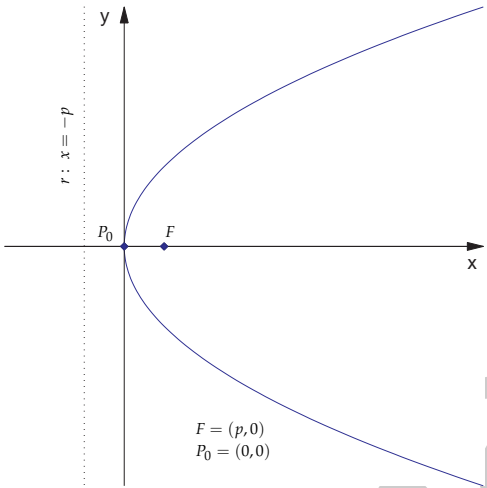

Figura 6.14. Parábola com foco no ponto $F = (p, 0)$ e $p > 0$

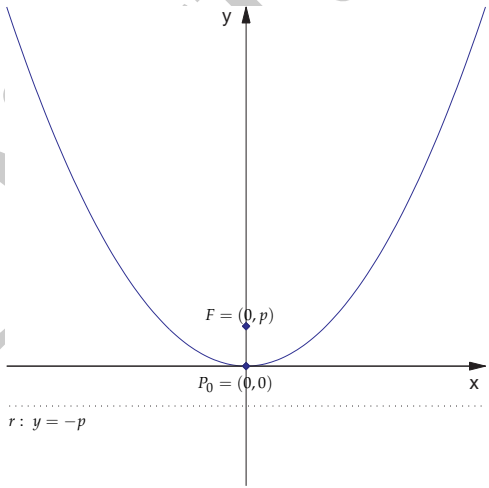

Figura 6.15. Parábola com foco no ponto $F = (0, p)$ e $p > 0$

Cópia Digital

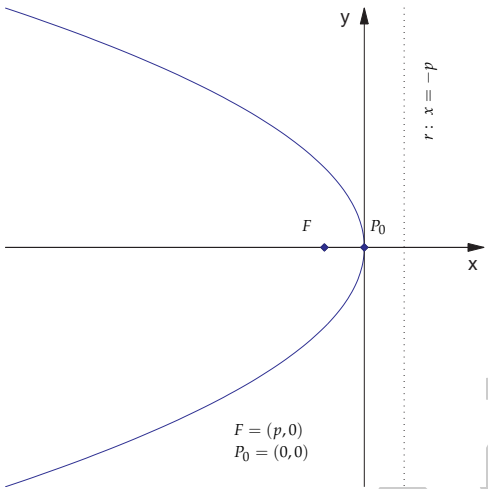

Figura 6.16. Parábola com foco no ponto $F = (p, 0)$ e $p < 0$

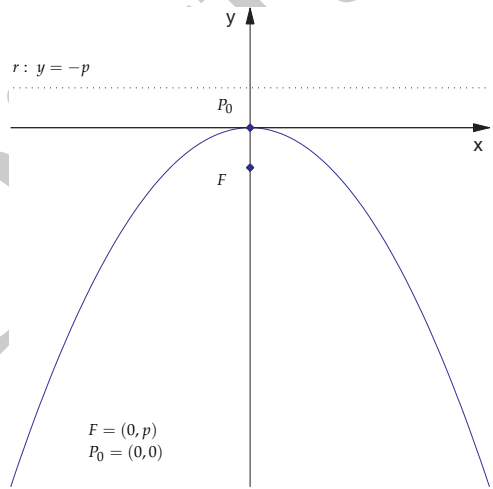

Figura 6.17. Parábola com foco no ponto $F = (0, p)$ e $p < 0$

Cópia Digital

Proposição 6.12. *(a) A equação da* ***parábola*** *com foco $F = (p, 0)$ e reta diretriz $r: \ x = -p$ é*

$$y^2 = 4px, \tag{6.22}$$

(b) A equação da ***parábola*** *com foco $F = (0, p)$ e reta diretriz $r: \ y = -p$ é*

$$x^2 = 4py. \tag{6.23}$$

Cópia Digital

Demonstração.

(a) Vamos provar que se $P = (x, y)$ pertence a parábola, então ele satisfaz (6.22) e deixamos para o leitor, como exercício, a demonstração da recíproca. A parábola é o conjunto dos pontos $P = (x, y)$ tais que

$$\text{dist}(P, F) = \text{dist}(P, r),$$

que neste caso é

$$\sqrt{(x-p)^2 + y^2} = |x + p|,$$

Elevando ao quadrado e simplificando, obtemos (6.22).

(b) Trocando-se x por y no item anterior obtemos o resultado.

■

Nas Figuras 6.14, 6.15, 6.16 e 6.17, o ponto P_0 é o ponto da parábola mais próximo da reta diretriz e é chamado de **vértice da parábola**. A parábola é a curva que se obtém seccionando-se um cone por um plano paralelo a uma **reta geratriz do cone** conforme a Figura 6.18 na página 455 (ver Exercício 6.3.18 na página 480).

A parábola tem a propriedade de refletir os raios vindos do foco na direção do seu eixo (a demonstração deste fato está no Exercício 6.3.15 na página 467). Este fato é usado na construção de faróis e lanternas. Também, naturalmente, reflete na direção do foco os raios que incidem paralelos ao eixo de simetria, fato usado na construção de antenas receptoras.

Cópia Digital

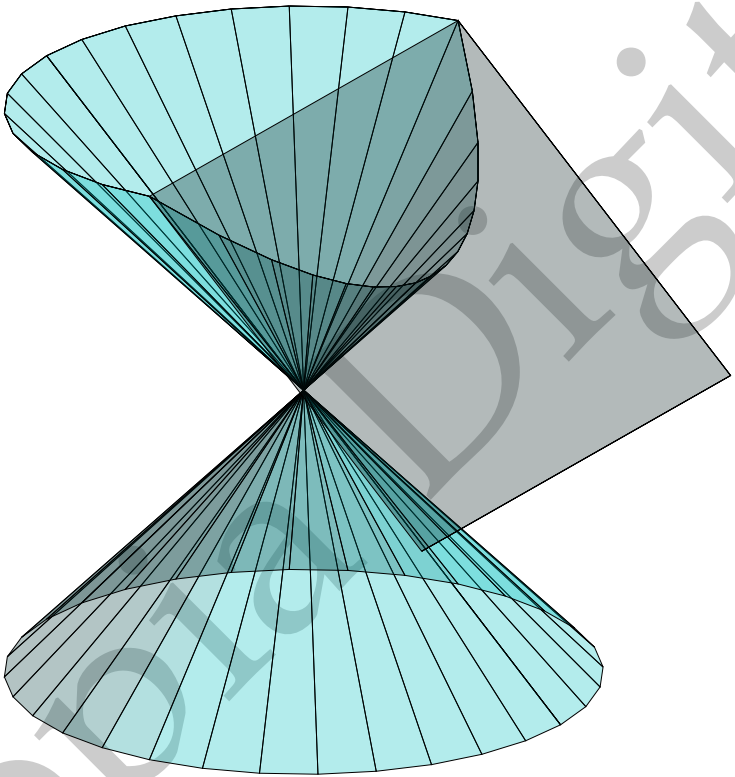

Figura 6.18. Parábola obtida seccionando-se um cone com um plano

Cópia Digital

Vamos resumir numa tabela as cônicas não degeneradas e suas equações na forma padrão.

Cópia Digital

$$\frac{x^2}{a^2}+\frac{y^2}{b^2}=1,\ a>b$$

Elipse

$$\frac{y^2}{a^2}+\frac{x^2}{b^2}=1,\ a>b$$

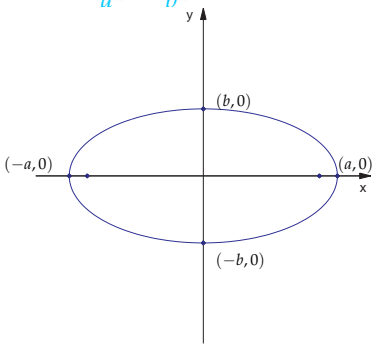

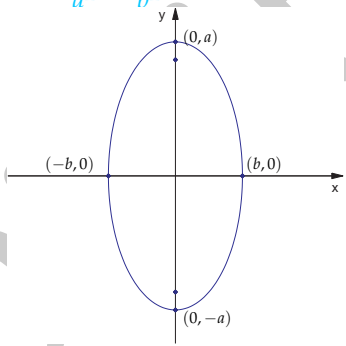

$$\frac{x^2}{a^2}-\frac{y^2}{b^2}=1$$

Hipérbole

$$\frac{y^2}{a^2}-\frac{x^2}{b^2}=1$$

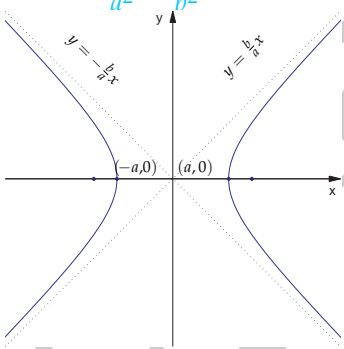

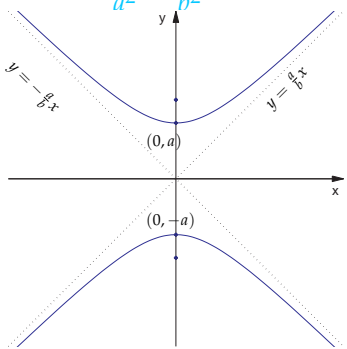

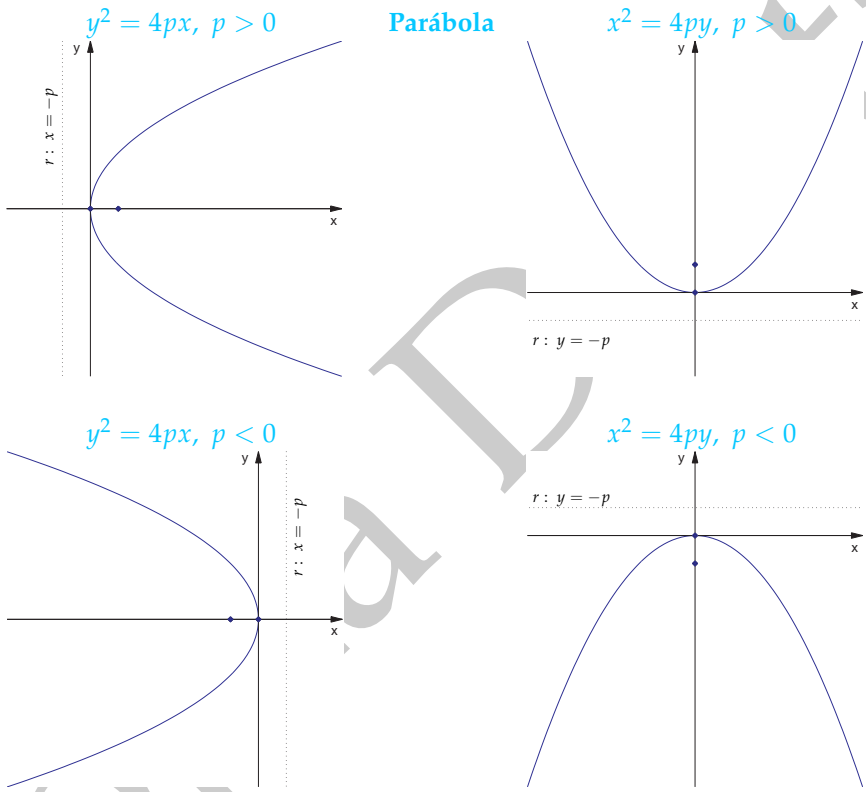

Figura 6.19. Cônicas não degeneradas com equações na forma padrão

Corrigendal

Vamos ver, agora, como a diagonalização de matrizes simétricas pode ser usada na identificação das cônicas cujas equações não estão na forma padrão. Vamos estudar alguns exemplos.

Exemplo 6.12. Considere a cônica C cuja equação é

$$5x^2 - 4xy + 8y^2 - 36 = 0.$$

Esta equação pode ser escrita como

$$X^t A X - 36 = 0\,, \tag{6.24}$$

em que

$$A = \begin{bmatrix} 5 & -2 \\ -2 & 8 \end{bmatrix} \quad \text{e} \quad X = \begin{bmatrix} x \\ y \end{bmatrix}.$$

O polinômio característico de A é

$$p(\lambda) = \det(A - \lambda I_2) = \det \begin{bmatrix} 5-\lambda & -2 \\ -2 & 8-\lambda \end{bmatrix} = \lambda^2 - 13\lambda + 36\,.$$

Logo, os autovalores de A são $\lambda_1 = 4$ e $\lambda_2 = 9$. Os autovetores associados a $\lambda_1 = 4$ são as soluções não nulas do sistema

$$(A - 4I_2)X = \bar{0}$$

ou

$$\begin{bmatrix} 1 & -2 \\ -2 & 4 \end{bmatrix} \begin{bmatrix} x \\ y \end{bmatrix} = \begin{bmatrix} 0 \\ 0 \end{bmatrix},$$

cuja solução é

$$\mathbb{W}_1 = \{(2\alpha, \alpha) \mid \alpha \in \mathbb{R}\}\,.$$

Cópia Digital

Assim, $V_1 = (2,1)$ é uma base para $\mathbb{W}_1$, pois gera $\mathbb{V}_1$ e é LI. E $W_1 = \frac{V_1}{||V_1||} = (\frac{2}{\sqrt{5}}, \frac{1}{\sqrt{5}})$ é uma base ortonormal para $\mathbb{W}_1$.

Não precisamos resolver outro sistema linear para encontrar os autovetores associados a $\lambda_2 = 9$. Como a matriz A é simétrica, pela Proposição 6.6 na página 418, autovetores associados a autovalores distintos são ortogonais. Assim, o autoespaço associado a $\lambda_2 = 9$ é dado por

$$\mathbb{W}_2 = \{\alpha(1,-2) \mid \alpha \in \mathbb{R}\}.$$

Logo $V_2 = (1,-2)$ é uma base para $\mathbb{V}_2$, pois gera $\mathbb{V}_2$ e é LI. E

$$W_2 = \frac{V_2}{||V_2||} = (\frac{1}{\sqrt{5}}, -\frac{2}{\sqrt{5}})$$

é uma base ortonormal para $\mathbb{W}_2$. Portanto,

$$A = PDP^t$$

em que,

$$D = \begin{bmatrix} 4 & 0 \\ 0 & 9 \end{bmatrix}$$

e

$$P = [W_1 \ -W_2] = \begin{bmatrix} \frac{2}{\sqrt{5}} & \frac{-1}{\sqrt{5}} \\ \frac{1}{\sqrt{5}} & \frac{2}{\sqrt{5}} \end{bmatrix}.$$

Pelo Exercício 6.2.5 na página 424 a matriz P é uma matriz de rotação.

Substituindo-se $A = PDP^t$ na equação (6.24) obtemos

$$X^t PDP^t X - 36 = 0.$$

Substituindo-se $X = PX'$, ou equivalentemente, $X' = P^t X$, em que $X' = \begin{bmatrix} x' \\ y' \end{bmatrix}$ na equação (6.24), obtemos

$$X'^t DX' - 36 = 0,$$

Cópia Digital

ou

$$4x'^2 + 9y'^2 - 36 = 0,$$

ou ainda

$$\frac{x'^2}{9} + \frac{y'^2}{4} = 1 \tag{6.25}$$

que é a equação de uma elipse cujo esboço é mostrado na Figura 6.20. Para fazer o esboço do gráfico, em primeiro lugar temos que traçar os eixos x′ e y′. O eixo x′ é obtido fazendo $y' = 0$ na equação

$$X = PX' \quad \text{ou} \quad \begin{bmatrix} x \\ y \end{bmatrix} = \begin{bmatrix} \frac{2}{\sqrt{5}} & \frac{-1}{\sqrt{5}} \\ \frac{1}{\sqrt{5}} & \frac{2}{\sqrt{5}} \end{bmatrix} \begin{bmatrix} x' \\ y' \end{bmatrix}$$

e o eixo y′ é obtido fazendo $x' = 0$. Assim, eixo x′ passa pela origem, é paralelo e possui o mesmo sentido do vetor W_1, que tem coordenadas $\begin{bmatrix} 1 \\ 0 \end{bmatrix}$ em relação ao sistema de coordenadas x′y′. Ou seja, $W_1 = P \begin{bmatrix} 1 \\ 0 \end{bmatrix}$, que é a primeira coluna de P. O eixo y′ passa pela origem, é paralelo e possui o mesmo sentido de W_2 que tem coordenadas $\begin{bmatrix} 0 \\ 1 \end{bmatrix}$ em relação ao sistema de coordenadas x′y′. Ou seja, $W_2 = P \begin{bmatrix} 0 \\ 1 \end{bmatrix}$, que é a segunda coluna de P. Depois, a partir da equação (6.25), verificamos na Figura 6.19 na página 458 a forma da curva em relação aos eixos x′ e y′.

Exemplo 6.13. Considere a cônica cuja equação é dada por

$$5x^2 - 4xy + 8y^2 + \frac{20}{\sqrt{5}}x - \frac{80}{\sqrt{5}}y + 4 = 0\,.$$

Esta equação pode ser escrita como

$$X^t AX + KX + 4 = 0\,, \tag{6.26}$$

Cópia Digital

em que

$$A = \begin{bmatrix} 5 & -2 \\ -2 & 8 \end{bmatrix} \text{ e } K = \begin{bmatrix} \frac{20}{\sqrt{5}} & -\frac{80}{\sqrt{5}} \end{bmatrix}.$$

A matriz A é a mesma do exemplo anterior. Assim, temos que

$$A = PDP^t$$

em que,

$$D = \begin{bmatrix} 4 & 0 \\ 0 & 9 \end{bmatrix}, \text{ e } P = [W_1\ W_2] = \begin{bmatrix} \frac{2}{\sqrt{5}} & \frac{-1}{\sqrt{5}} \\ \frac{1}{\sqrt{5}} & \frac{2}{\sqrt{5}} \end{bmatrix}.$$

Substituindo-se $A = PDP^t$ na equação (6.26) obtemos

$$X^t PDP^t X + KX + 4 = 0.$$

Substituindo-se $X = PX'$ ou $X' = P^t X$, em que $X' = \begin{bmatrix} x' \\ y' \end{bmatrix}$.

$$X'^t DX' + KPX' + 4 = 0,$$

ou

$$4x'^2 + 9y'^2 - 8x' - 36y' + 4 = 0\,.$$

ou ainda,

$$4(x'^2 - 2x') + 9(y'^2 - 4y') + 4 = 0$$

Completando-se os quadrados, obtemos

$$4[(x'^2 - 2x' + 1) - 1] + 9[(y'^2 - 4y' + 4) - 4] + 4 = 0$$

ou

$$4(x' - 1)^2 + 9(y' - 2)^2 - 36 = 0.$$

Cópia Digital

Fazendo-se mais uma mudança de variáveis

$$x'' = x' - 1 \text{ e} \tag{6.27}$$
$$y'' = y' - 2 \tag{6.28}$$

obtemos

$$4x''^2 + 9y''^2 - 36 = 0$$

ou

$$\frac{x''^2}{9} + \frac{y''^2}{4} = 1 \tag{6.29}$$

que é a equação de uma elipse cujo esboço é mostrado na Figura 6.21. Antes de fazer o esboço do gráfico temos que traçar os eixos x'' e y'', que por sua vez são translações dos eixos x' e y'. O eixo x' tem a direção e o sentido do vetor $W_1 = P\begin{bmatrix} 1 \\ 0 \end{bmatrix}$ (a primeira coluna de P). O eixo y' tem a direção e o sentido do vetor $W_2 = P\begin{bmatrix} 0 \\ 1 \end{bmatrix}$ (a segunda coluna de P). O eixo x'' tem equação $y'' = 0$. Usando a equação (6.27) obtemos $y' = 2$. O eixo y'' tem equação $x'' = 0$. Usando a equação (6.28) obtemos $x' = 1$. Depois, a partir da equação (6.29), verificamos na Figura 6.19 na página 458 a forma da curva em relação aos eixos x'' e y''.

Os exemplos anteriores são casos particulares do próximo teorema, cuja demonstração é feita da mesma forma que fizemos com os exemplos e por isso deixamos para o leitor a tarefa de escrevê-la.

Cópia Digital

Teorema 6.13. *Considere a equação*

$$ax^2 + bxy + cy^2 + dx + ey + f = 0, \tag{6.30}$$

com $a, b, c, d, e, f \in \mathbb{R}$, sendo a, b e c não simultaneamente nulos. Então existe um sistema de coordenadas ortogonal $x'y'$, em que a equação (6.30) tem a forma

$$\lambda_1 x'^2 + \lambda_2 y'^2 + d'x' + e'y' + f = 0\,,$$

em que λ_1, λ_2 são os autovalores de

$$A = \begin{bmatrix} a & b/2 \\ b/2 & c \end{bmatrix}.$$

Mais ainda,

$$X = PX'\,,$$

em que $X' = \begin{bmatrix} x' \\ y' \end{bmatrix}$, $X = \begin{bmatrix} x \\ y \end{bmatrix}$ e P é uma matriz ortogonal ($P^{-1} = P^t$).

Cópia

Exercícios Numéricos (respostas na página 622)

Identificar a cônica, achar a equação no último sistema de coordenadas utilizado e fazer um esboço do gráfico.

6.3.1. $9x^2 - 4xy + 6y^2 = 30$;

6.3.2. $3x^2 - 8xy - 12y^2 + 81 = 0$;

6.3.3. $2x^2 - 4xy - y^2 = -24$;

6.3.4. $21x^2 + 6xy + 13y^2 - 132 = 0$;

6.3.5. $4x^2 - 20xy + 25y^2 - 15x - 6y = 0$;

6.3.6. $9x^2 + y^2 + 6xy - 10\sqrt{10}x + 10\sqrt{10}y + 90 = 0$;

6.3.7. $5x^2 + 5y^2 - 6xy - 30\sqrt{2}x + 18\sqrt{2}y + 82 = 0$;

6.3.8. $5x^2 + 12xy - 12\sqrt{13}x = 36$;

6.3.9. $6x^2 + 9y^2 - 4xy - 4\sqrt{5}x - 18\sqrt{5}y = 5$;

6.3.10. $x^2 - y^2 + 2\sqrt{3}xy + 6x = 0$;

6.3.11. $8x^2 + 8y^2 - 16xy + 33\sqrt{2}x - 31\sqrt{2}y + 70 = 0$;

6.3.12. $x^2 - 6xy - 7y^2 + 10x + 2y + 9 = 0$;

Exercícios usando o MATLAB®

Comandos do pacote GAAL:

Cópia Digital

» `[P,D]=diagonal(A)` diagonaliza a matriz `A`, de forma que `AP=PD`, em que `D` é uma matriz diagonal e `P` é uma matriz ortogonal.

» `subst(expr,[x;y],[a;b])` substitui na expressão `expr` as variáveis `x,y` por `a,b`, respectivamente.

» `elipse(a,b)` desenha a elipse $\frac{x^2}{a^2} + \frac{y^2}{b^2} = 1$.

» `elipse(a,b,[U1 U2])` desenha a elipse $\frac{x'^2}{a^2} + \frac{y'^2}{b^2} = 1$, em que x' e y' são as coordenadas em relação à base ortonormal `U1` e `U2`.

» `elipse(a,b,[U1 U2],X0)` desenha a elipse $\frac{x''^2}{a^2} + \frac{y''^2}{b^2} = 1$, em que x'' e y'' são as coordenadas em relação ao sistema de coordenadas determinado pela base ortonormal `U1` e `U2` e pelo ponto `X0`.

» `hiperbx(a,b)` desenha a hipérbole $\frac{x^2}{a^2} - \frac{y^2}{b^2} = 1$.

» `hiperbx(a,b,[U1 U2])` desenha a hipérbole $\frac{x'^2}{a^2} - \frac{y'^2}{b^2} = 1$, em que x' e y' são as coordenadas em relação à base ortonormal `U1` e `U2`.

» `hiperbx(a,b,[U1 U2],X0)` desenha a hipérbole $\frac{x''^2}{a^2} - \frac{y''^2}{b^2} = 1$, em que x'' e y'' são as coordenadas em relação ao sistema de coordenadas determinado pela base ortonormal `U1` e `U2` e pelo ponto `X0`.

» `hiperby(a,b)` desenha a hipérbole $\frac{y^2}{a^2} - \frac{x^2}{b^2} = 1$.

» `hiperby(a,b,[U1 U2])` desenha a hipérbole $\frac{y'^2}{a^2} - \frac{x'^2}{b^2} = 1$, em que x' e y' são as coordenadas em relação à base ortonormal `U1` e `U2`.

» `hiperby(a,b,[U1 U2],X0)` desenha a hipérbole $\frac{y''^2}{a^2} - \frac{x''^2}{b^2} = 1$, em que x'' e y'' são as coordenadas em relação ao sistema de coordenadas determinado pela base ortonormal `U1` e `U2` e pelo ponto `X0`.

» `parabx(p)` desenha a parábola $y^2 = 4px$.

» `parabx(p,[U1 U2])` desenha a parábola $y'^2 = 4px'$, em que x' e y' são as coordenadas em relação à base ortonormal `U1` e `U2`.

» `parabx(p,[U1 U2],X0)` desenha a parábola $y''^2 = 4px''$, em que x'' e y'' são as coordenadas em relação ao sistema de coordenadas determinado pela base ortonormal `U1` e `U2` e por `X0`.

Cópia Digital

» `paraby(p)` desenha a parábola $x^2 = 4py$.

» `paraby(p,[U1 U2])` desenha a parábola $x'^2 = 4py'$, em que x' e y' são as coordenadas em relação à base ortonormal `U1` e `U2`.

» `paraby(p,[U1 U2],X0)` desenha a parábola $x''^2 = 4py''$, em que x'' e y'' são as coordenadas em relação ao sistema de coordenadas determinado pela base ortonormal `U1` e `U2` e por `X0`.

6.3.13. Use o MATLAB® para resolver os **Exercícios Numéricos**

Exercícios Teóricos

6.3.14. (a) Verifique que com o procedimento abaixo realmente desenhamos uma parte de um ramo de uma hipérbole. Fixamos uma extremidade de uma régua em um dos focos, fixamos uma extremidade de um barbante (de comprimento igual ao comprimento da régua menos $2a$) na outra ponta da régua e a outra extremidade do barbante no outro foco. Esticamos o barbante com uma caneta de forma que ela fique encostada na régua. Girando-se a régua em torno do foco no qual ela foi fixada, mantendo o barbante esticado com a caneta encostada na régua, uma parte de um ramo da hipérbole será traçada (Figura 6.9 na página 441).

(b) Verifique que com o procedimento abaixo realmente desenhamos uma parte de um ramo de uma parábola. Colocamos um esquadro com um lado cateto encostado na reta diretriz, fixamos uma extremidade de um barbante (de comprimento igual ao lado cateto do esquadro perpendicular à reta diretriz) no foco, a outra extremidade na ponta do esquadro oposta ao lado que está encostado na reta diretriz. Esticamos o barbante com a caneta de forma que ela fique encostada no lado do esquadro perpendicular à reta diretriz. Deslizando-se o esquadro na direção da reta diretriz mantendo o lado encostado nela uma parte da parábola é traçada (Figura 6.13 na página 449).

6.3.15. Mostre que um espelho parabólico reflete na mesma direção do seu eixo de simetria os raios que incidem vindos do foco, seguindo os seguintes passos:

Cópia Digital

(a) Considere a parábola $y^2 = 4px$. Use o fato de que a inclinação da reta tangente à parabola no ponto $P = (\frac{y_0^2}{4p}, y_0)$ é $\tan(\alpha) = \frac{dy}{dx} = \frac{2p}{y_0}$. Mostre que a reta tangente à parabola no ponto P intercepta o eixo x no ponto $Q = (-x_0, 0)$.

(b) Mostre que $d(Q, F) = d(F, P)$, em que $F = (p, 0)$. Logo o triângulo QFP é isósceles e assim, o ângulo de incidência do raio que incide em P vindo do foco, α_2, é igual ao ângulo de reflexão do raio que parte de P na mesma direção do eixo de simetria, α_1. Portanto, o raio que vem de F e se reflete em P necessariamente segue paralelo ao eixo de simetria da parábola (veja a Figura 6.22).

Cópia Digital

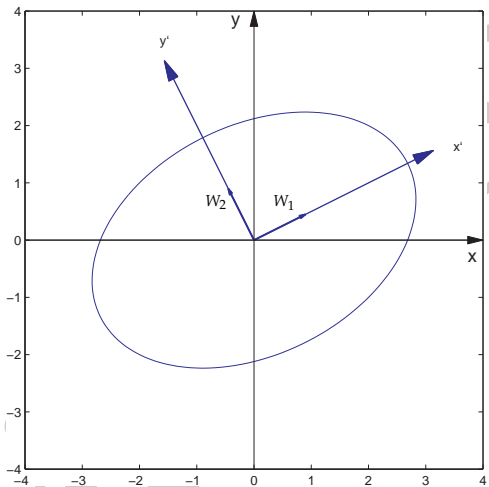

Figura 6.20. Elipse do Exemplo 6.12

Cópia digital

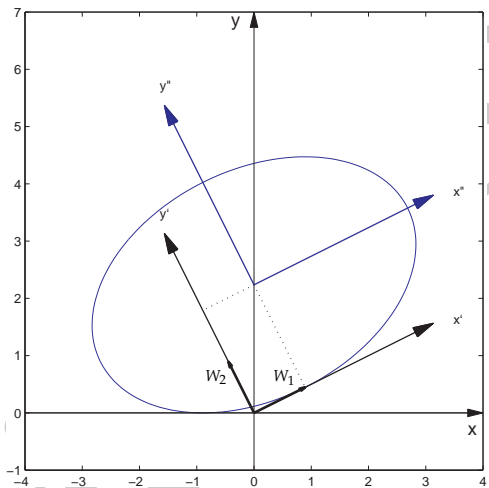

Figura 6.21. Elipse do Exemplo 6.13

Cópia digital

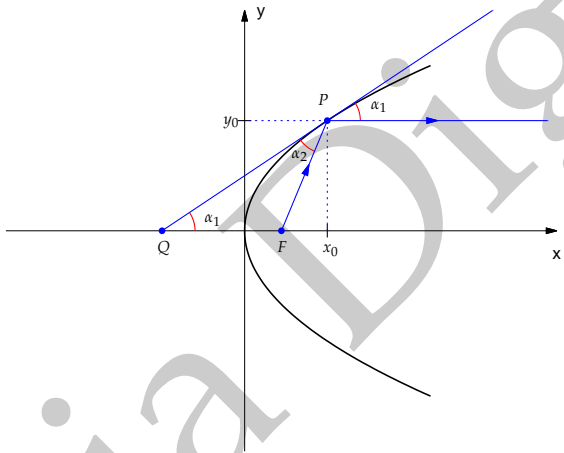

Figura 6.22. Espelho parabólico refletindo na direção do seu eixo de simetria os raios vindos do foco.

Cópia Digital

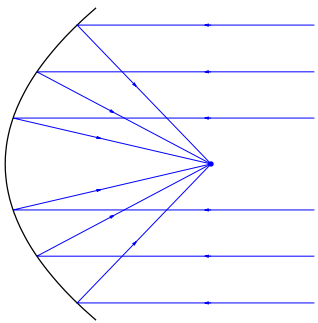

Figura 6.23. Espelho parabólico refletindo, na direção do foco, os raios que incidem paralelos ao seu eixo

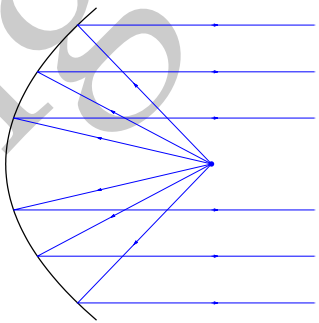

Figura 6.24. Espelho parabólico refletindo na direção do seu eixo os raios originários do foco

Cópia Digital

6.3.16. Mostre que um espelho elíptico, reflete na direção de um foco, os raios que incidem na elipse vindo do outro foco, seguindo os seguintes passos:

(a) Considere a elipse $\dfrac{x^2}{a^2} + \dfrac{y^2}{b^2} = 1$. Usando o fato de que um ponto da elipse pode ser escrito na forma $P = (a\cos t, b\operatorname{sen} t)$, para $t \in [0, 2\pi)$ e que a inclinação da reta tangente à elipse neste ponto é $\dfrac{dy}{dx} = -\dfrac{b\cos t}{a\operatorname{sen} t}$, mostre que a equação da reta tangente à elipse em P é

$$y = b\operatorname{sen} t - \frac{b\cos t}{a\operatorname{sen} t}(x - a\cos t), \quad \text{para } t \neq 0, \pi,$$

e que a equação da reta que passa por F_2 e é paralela ao raio que passa por F_1 depois de ser refletido em P é

$$y = \frac{b\operatorname{sen} t}{c + a\cos t}(x - c).$$

(b) Mostre que a interseção da reta tangente à elipse que passa por P e a reta que passa por F_2 e é paralela ao raio que passa por F_1 depois de ser refletido em P é o ponto

$$P_1 = \left(\frac{a(c\operatorname{sen}^2 t + a\cos t + c)}{a + c\cos t}, \frac{b\operatorname{sen} t(a - c\cos t)}{a + c\cos t}\right)$$

(c) Mostre que $\operatorname{dist}(P, F_2) = \operatorname{dist}(P_1, F_2) = a - c\cos t$. Logo o triângulo PF_2P_1 é isósceles e assim o ângulo de reflexão do raio que passa por F_1 depois de ser refletido em P, α_1, e o ângulo de incidência do raio que se reflete em P vindo de F_2, α_2, são iguais. Portanto, o raio que vem de F_2 e se reflete em P necessariamente passa por F_1 (veja a Figura 6.25).

Cópia Digital

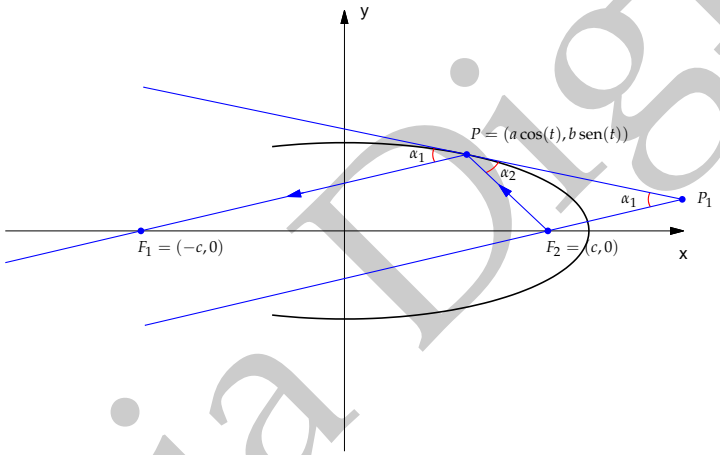

Figura 6.25. Elipse refletindo, na direção de um foco, os raios que incidem na elipse vindo do outro foco

Cópia Digital

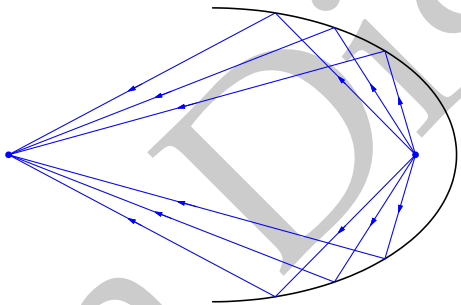

Figura 6.26. Espelho elíptico refletindo, na direção de um foco, os raios que incidem vindo do outro foco

Cópia Digital

6.3.17. Mostre que um espelho hiperbólico, reflete na direção de um foco, os raios que incidem na hipérbole na direção do outro foco, seguindo os seguintes passos:

(a) Considere a hipérbole $\dfrac{x^2}{a^2} - \dfrac{y^2}{b^2} = 1$. Usando o fato de que um ponto do ramo esquerdo da hipérbole pode ser escrito na forma $P = (-a\sec t, b\tan t)$, para $t \in (-\pi/2, \pi/2)$ e que a inclinação da reta tangente à hipérbole neste ponto é $\dfrac{dy}{dx} = -\dfrac{b}{a\operatorname{sen} t}$, mostre que a equação da reta tangente à hipérbole em P é

$$y = b\tan t - \frac{b}{a\operatorname{sen} t}(x + a\sec t), \quad \text{para } t \neq 0,$$

e que a equação da reta que passa por F_2 e é paralela ao raio que incide na direção de F_1 e se reflete em P é

$$y = \frac{b\tan t}{c - a\sec t}(x - c).$$

(b) Mostre que a interseção da reta tangente à hipérbole que passa por P e a reta que passa por F_2 e é paralela ao raio que incide na direção de F_1 e se reflete em P é o ponto

$$P_1 = \left(\frac{a(2c\cos^2 t - a\cos t - c)}{\cos t(a\cos t - c)}, \frac{b\operatorname{sen} t(a\cos t + c)}{\cos t(a\cos t - c)}\right)$$

(c)

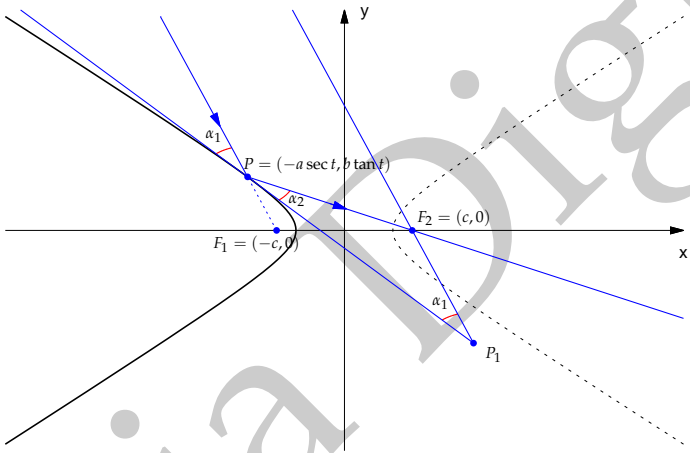

Figura 6.27. Hipérbole refletindo, na direção de um foco, os raios que incidem na hipérbole na direção do outro foco

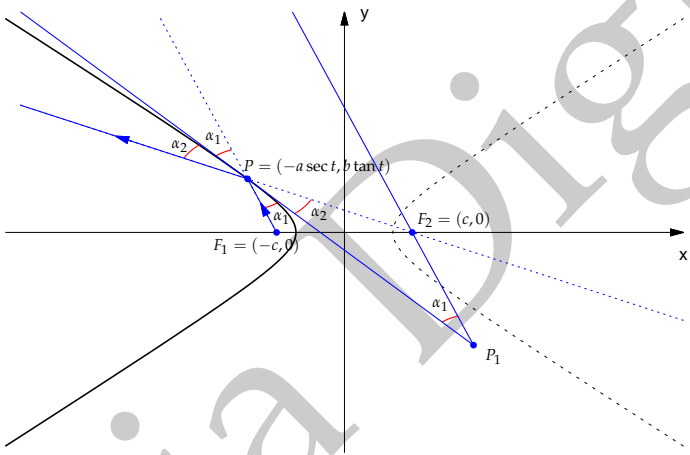

Figura 6.28. Hipérbole refletindo, na direção de um foco, os raios que incidem na hipérbole na direção do outro foco

Mostre que $\operatorname{dist}(P, F_2) = \operatorname{dist}(P_1, F_2) = a + c\sec t$. Logo o triângulo PF_2P_1 é isósceles e assim o ângulo de incidência do raio que incide na direção de F_1 e se reflete em P, α_1, e o ângulo de reflexão do raio que se reflete em P na direção de F_2, α_2, são iguais. Portanto, o raio que incide na direção de F_1 e se reflete em P necessariamente passa por F_2 (veja as Figuras 6.27 e 6.28)

Cópia Digital

Cópia Digital

Cópia Digital

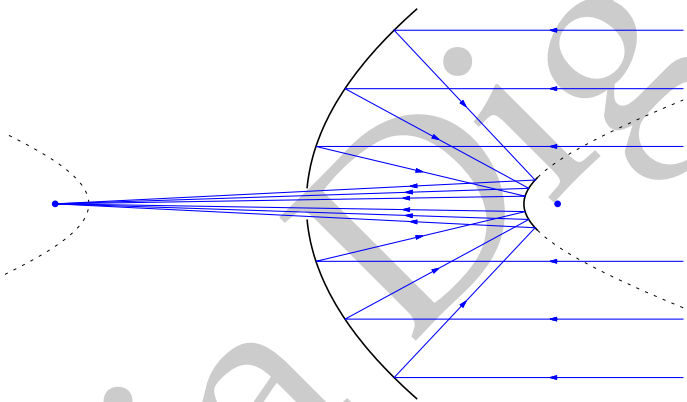

Figura 6.29. Espelho maior parabólico refletindo na direção do foco, em seguida os raios são refletidos por um espelho hiperbólico na direção do outro foco da hipérbole

Cópia Digital

6.3.18. Mostre que a interseção de um cone circular com plano que não passa pelo seu vértice é uma cônica seguindo os seguintes passos:

(a) Considere dois sistemas de coordenadas $\mathcal{R} = \{O, \vec{i}, \vec{j}, \vec{k}\}$ e $\mathcal{S} = \{O, \vec{i}, U_2, U_3\}$, em que o sistema $\mathcal{S}$ é obtido do sistema $\mathcal{R}$ por uma rotação de ângulo θ em torno do eixo x. Mostre que é válida a seguinte relação entre as coordenadas, (x', y', z'), em relação ao sistema $\mathcal{S}$ e (x, y, z), em relação ao sistema $\mathcal{R}$

$$\begin{bmatrix} x' \\ y' \\ z' \end{bmatrix} = \begin{bmatrix} 1 & 0 & 0 \\ 0 & \cos\theta & \operatorname{sen}\theta \\ 0 & -\operatorname{sen}\theta & \cos\theta \end{bmatrix} \begin{bmatrix} x \\ y \\ z \end{bmatrix} = \begin{bmatrix} x \\ (\cos\theta)y + (\operatorname{sen}\theta)z \\ -(\operatorname{sen}\theta)y + (\cos\theta)z \end{bmatrix}.$$

(b) Mostre que o cone circular de equação

$$x'^2 + y'^2 = z'^2$$

no sistema $\mathcal{S}$, tem equação

$$x^2 + (\cos 2\theta)y^2 + (2\operatorname{sen} 2\theta)yz - (\cos 2\theta)z^2 = 0$$

no sistema $\mathcal{R}$.

(c) Mostre que a interseção do cone com o plano $z = 1$ é a cônica no plano de equação

$$x^2 + (\cos 2\theta)y^2 + (2\operatorname{sen} 2\theta)y = \cos 2\theta$$

(d) Mostre que se $\theta = \pm\frac{\pi}{4}$, então a cônica é a parábola no plano de equação

$$x^2 \pm 2y = 0.$$

(e) Mostre que se $\theta \neq \pm\frac{\pi}{4}$, então a cônica no plano tem equação

$$\frac{x^2}{\sec 2\theta} + \frac{(y + \tan 2\theta)^2}{\sec^2 2\theta} = 1,$$

que é uma elipse se $|\theta| < \frac{\pi}{4}$ e uma hipérbole se $\frac{\pi}{4} < |\theta| \leq \frac{\pi}{2}$.

Cópia Digital

6.3.19. Demonstre o Teorema 6.13 na página 464.

6.3.20. Seja $\mathcal{C}$ o conjunto dos pontos do plano que satisfazem a equação

$$ax^2 + bxy + cy^2 + dx + ey + f = 0,$$

com $a, b, c, d, e, f \in \mathbb{R}$, sendo a, b e c não simultaneamente nulos. Consideremos a matriz

$$A = \begin{bmatrix} a & b/2 \\ b/2 & c \end{bmatrix}.$$

Sejam λ e μ os autovalores de A.

(a) Mostre que $\lambda\mu = ac - b^2/4$.

(b) Mostre que se $b^2 - 4ac < 0$, então $\mathcal{C}$ é uma elipse, um ponto ou o conjunto vazio.

(c) Mostre que se $b^2 - 4ac > 0$, então $\mathcal{C}$ é uma hipérbole, ou um par de retas concorrentes.

(d) Mostre que se $b^2 - 4ac = 0$, então $\mathcal{C}$ é uma parábola, um par de retas paralelas, uma reta ou o conjunto vazio.

Cópia Digital

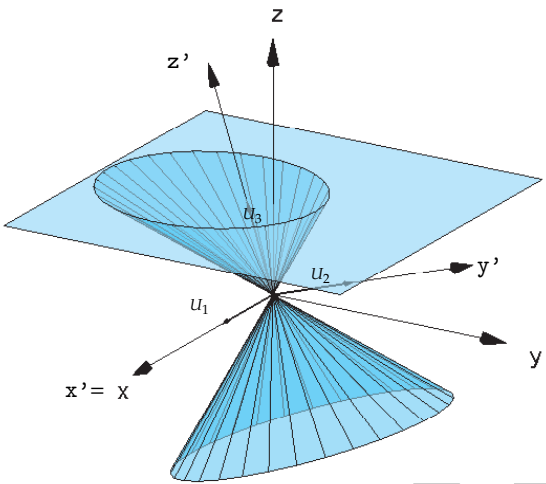

Figura 6.30. Elipse interseção do cone circular com um plano

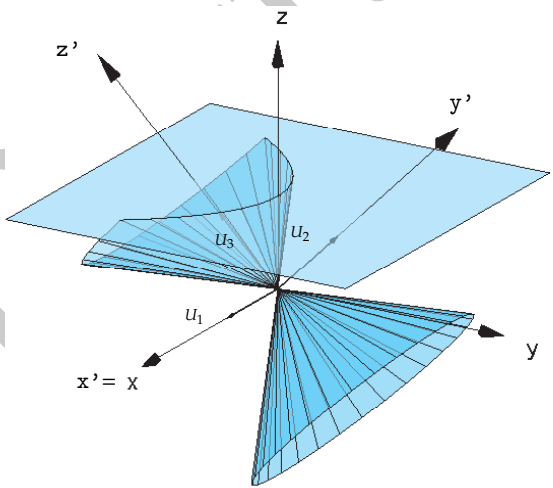

Figura 6.31. Parábola interseção do cone circular com um plano

Cópia Digital

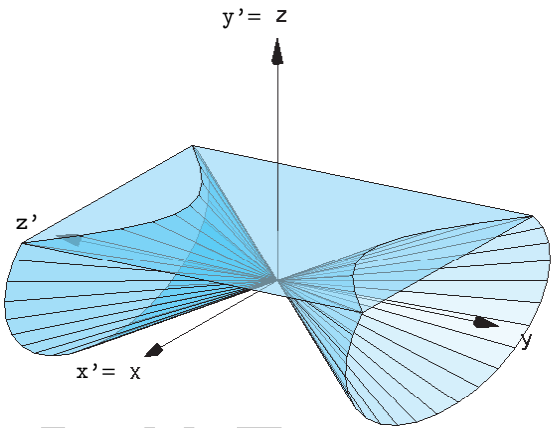

Figura 6.32. Hipérbole interseção do cone circular com um plano

Cópia digital

Teste do Capítulo

1. (a) Encontre matrizes P e D tais que

$$D = P^t A P,$$

em que

$$A = \begin{bmatrix} 8 & -8 \\ -8 & 8 \end{bmatrix}.$$

(b) Identificar a cônica, achar a equação no último sistema de coordenadas utilizado e fazer um esboço do gráfico.

$$8x^2 + 8y^2 - 16xy + 33\sqrt{2}x - 31\sqrt{2}y + 70 = 0$$

2. Verifique quais das matrizes seguintes são diagonalizáveis:

(a) $\begin{bmatrix} a & b \\ 3b & c \end{bmatrix}$ (b) $\begin{bmatrix} a & -b \\ b & a \end{bmatrix}$

3. (a) Seja $D = \begin{bmatrix} 1 & 0 \\ 0 & -1 \end{bmatrix}$. Calcule D^{10}.

(b) Sabendo-se que $A = P^{-1}DP$, calcule A^{10}.

4. Diga se é verdadeiro ou falso cada item abaixo, justificando.

(a) Se A é uma matriz 2×2 com somente 1 autovalor, então A não é diagonalizável;

Cópia Digital

(b) Se V e W são autovetores associados a um autovalor λ, então $W - \text{proj}_V W$ é também um autovetor associado a λ.

(c) Se A não é singular, então 0 não é autovalor de A;

(d) As matrizes A e A^2 possuem os mesmos autovetores;

Cópia Digital

Respostas dos Exercícios

1.1. Matrizes (página 17)

1.1.1. (a)

$$\begin{bmatrix} -24 & -20 \\ 58 & 24 \end{bmatrix}$$

(b) Não é possível pois C é 2×3 e D é 3×3.

(c)

$$(2D^t - 3E^t)^t = 2D - 3E = \begin{bmatrix} -30 & -19 & 27 \\ 5 & 2 & 20 \\ 6 & 0 & 15 \end{bmatrix}$$

(d)

$$D^2 - DE = D(D - E) = \begin{bmatrix} 80 & 34 & -22 \\ -10 & -4 & 45 \\ 72 & 30 & -12 \end{bmatrix}$$

No item (c) foram usadas as propriedades (l) e (n) do Teorema 1.1 e no item (d) foi usada a propriedade (i).

1.1.2. $A(B + C) = AB + AC$ pela propriedade (b), $B^tA^t = (AB)^t$ e $C^tA^t = (AC)^t$ pela propriedade (o) e $(ABA)C = (AB)(AC)$ pela propriedade (h) do Teorema 1.1.

1.1.3. (a)

$$AB = \begin{bmatrix} -2 & 6 \\ 6 & -4 \end{bmatrix}, \; BA = \begin{bmatrix} -7 & 2 & 3 \\ -6 & 4 & 2 \\ 3 & 6 & -3 \end{bmatrix}$$

Cópia Digital

(b)

$$AE_1 = \begin{bmatrix} -3 \\ 1 \end{bmatrix}, AE_2 = \begin{bmatrix} 2 \\ 2 \end{bmatrix}, AE_3 = \begin{bmatrix} 1 \\ -1 \end{bmatrix}$$

$$E_1^t B = [2 \quad -1], E_2^t B = [2 \quad 0], E_3^t B = [0 \quad 3]$$

(c)

$$CD = \begin{bmatrix} -2\,d_1 & d_2 & -d_3 \\ 0 & d_2 & d_3 \\ -d_1 & 0 & d_3 \end{bmatrix} = [\ d_1C_1\ d_2C_2\ d_3C_3\ ]$$

(d)

$$DC = \begin{bmatrix} -2\,d_1 & d_1 & -d_1 \\ 0 & d_2 & d_2 \\ -d_3 & 0 & d_3 \end{bmatrix} = \begin{bmatrix} d_1C_1 \\ d_2C_2 \\ d_3C_3 \end{bmatrix}$$

(e)

$$AB = \begin{bmatrix} -2 & 6 \\ 6 & -4 \end{bmatrix} = [\ AB_1\ AB_2\ ]$$

(f)

$$AB = \begin{bmatrix} -2 & 6 \\ 6 & -4 \end{bmatrix} = \begin{bmatrix} A_1B \\ A_2B \end{bmatrix}$$

1.1.4.

$$xA_1 + yA_2 + zA_3 = \begin{bmatrix} x \\ 0 \end{bmatrix} + \begin{bmatrix} -3\,y \\ 4\,y \end{bmatrix} + \begin{bmatrix} 0 \\ -2\,z \end{bmatrix} = \begin{bmatrix} x - 3\,y \\ 4\,y - 2\,z \end{bmatrix} = AX$$

1.1.5.

$$AB^t = 2x - 22 = 0$$

$$x = 11$$

1.1.6.

$$A^2 = \begin{bmatrix} 2 & \frac{2}{y} \\ 2\,y & 2 \end{bmatrix}$$

$$2A = \begin{bmatrix} 2 & \frac{2}{y} \\ 2\,y & 2 \end{bmatrix}$$

Cópia Digital

1.1.7. Sejam

$$A = \begin{bmatrix} x & y \\ z & w \end{bmatrix}, M = \begin{bmatrix} 0 & 1 \\ -1 & 0 \end{bmatrix}$$

$$AM - MA = \begin{bmatrix} -z-y & x-w \\ x-w & z+y \end{bmatrix} = \bar{0}$$

se, e somente se,

$$w = x, z = -y.$$

Ou seja, uma matriz A comuta com a matriz M ($AM = MA$) se, e somente se, são válidas as seguintes relações entre os seus elementos:

$$a_{22} = a_{11} \quad \text{e} \quad a_{21} = -a_{12}.$$

Assim,

$$A = \begin{bmatrix} x & y \\ -y & x \end{bmatrix}. \quad \text{e} \quad B = \begin{bmatrix} a & b \\ -b & a \end{bmatrix}, \text{ para quaisquer } x, y, a, b,$$

são tais que $AM = MA$ e $BM = MB$.

$$AB = \begin{bmatrix} a\,x - b\,y & a\,y + b\,x \\ -a\,y - b\,x & a\,x - b\,y \end{bmatrix}, BA = \begin{bmatrix} a\,x - b\,y & a\,y + b\,x \\ -a\,y - b\,x & a\,x - b\,y \end{bmatrix}$$

Logo, $AB = BA$.

1.1.8. (a) Sejam $A = \begin{bmatrix} x & 0 \\ 0 & y \end{bmatrix}$ e $B = \begin{bmatrix} a & b \\ c & d \end{bmatrix}$.

$$AB = \begin{bmatrix} a\,x & b\,x \\ c\,y & d\,y \end{bmatrix} = BA = \begin{bmatrix} a\,x & b\,y \\ c\,x & d\,y \end{bmatrix}$$

se, e somente se, $yb = xb$, para todo b. Em particular para $b = 1$, obtemos que $y = x$. Assim, a matriz A que além de ser diagonal tem que ter os elementos da diagonal iguais.

(b) Sejam $A = \begin{bmatrix} x & y \\ z & w \end{bmatrix}$ e $B = \begin{bmatrix} a & b \\ c & d \end{bmatrix}$. $AB = \begin{bmatrix} c\,y + a\,x & d\,y + b\,x \\ a\,z + c\,w & b\,z + d\,w \end{bmatrix} = BA = \begin{bmatrix} b\,z + a\,x & a\,y + b\,w \\ d\,z + c\,x & c\,y + d\,w \end{bmatrix}$.

Comparando os elementos de posição 1,1 obtemos que $cy = bz$, para todos os valores de b e c. Em particular para $b = 0$ e $c = 1$, obtemos que $y = 0$ e para $b = 1$ e $c = 0$, obtemos que $z = 0$. Ou seja, a matriz A tem que ser diagonal. Assim, pelo item anterior temos que a matriz A tem que ser diagonal com os elementos da diagonal iguais.

Cópia Digital

1.1.9.

$$A^2 = \begin{bmatrix} 0 & 0 & 1 \\ 0 & 0 & 0 \\ 0 & 0 & 0 \end{bmatrix}$$

$$A^3 = \begin{bmatrix} 0 & 0 & 0 \\ 0 & 0 & 0 \\ 0 & 0 & 0 \end{bmatrix}$$

1.1.10. (a)

```
>> A=[1,1/2;0,1/3]
A =
    1.0000    0.5000
         0    0.3333
>> A^2,A^3,A^4,A^5
ans =
    1.0000    0.6667
         0    0.1111
ans =
    1.0000    0.7222
         0    0.0370
ans =
    1.0000    0.7407
         0    0.0123
ans =
    1.0000    0.7469
         0    0.0041
>> A^6,A^7,A^8,A^9
ans =
    1.0000    0.7490
         0    0.0014
ans =
    1.0000    0.7497
         0    0.0005
ans =
    1.0000    0.7499
         0    0.0002
ans =
    1.0000    0.7500
         0    0.0001
```

A sequência parece estar convergindo para a matriz $\begin{bmatrix} 1 & 0.75 \\ 0 & 0 \end{bmatrix}$.

(b)

```
>> A=[1/2,1/3;0,-1/5]
A =
    0.5000    0.3333
         0   -0.2000
```

Cópia Digital

```
>> A^2,A^3,A^4,A^5
ans =
    0.2500    0.1000
         0    0.0400
ans =
    0.1250    0.0633
         0   -0.0080
ans =
    0.0625    0.0290
         0    0.0016
ans =
    0.0312    0.0150
         0   -0.0003
>> A^6,A^7,A^8,A^9
ans =
    0.0156    0.0074
         0    0.0001
ans =
    0.0078    0.0037
         0    0.0000
ans =
    0.0039    0.0019
         0    0.0000
ans =
    0.0020    0.0009
         0    0.0000
```

A sequência parece estar convergindo para a matriz nula $\begin{bmatrix} 0 & 0 \\ 0 & 0 \end{bmatrix}$.

1.1.11. (a)

```
>> A=[0,0,1;1,0,0;0,1,0];
>> A=sym(A)
[ 0, 0, 1]
[ 1, 0, 0]
[ 0, 1, 0]
>> A^2
[ 0, 1, 0]
[ 0, 0, 1]
[ 1, 0, 0]
>> A^3
[ 1, 0, 0]
[ 0, 1, 0]
[ 0, 0, 1]
```

Para $k = 3$, $A^k = I_3$.

(b)

```
>> A=[0,1,0,0;-1,0,0,0;0,0,0,1;...
```

Cópia Digital

```
0,0,1,0];
>> A=sym(A)
[  0,  1,  0,  0]
[ -1,  0,  0,  0]
[  0,  0,  0,  1]
[  0,  0,  1,  0]
>> A^2
[ -1,  0,  0,  0]
[  0, -1,  0,  0]
[  0,  0,  1,  0]
[  0,  0,  0,  1]
>> A^3
[  0, -1,  0,  0]
[  1,  0,  0,  0]
[  0,  0,  0,  1]
[  0,  0,  1,  0]
>> A^4
[ 1, 0, 0, 0]
[ 0, 1, 0, 0]
[ 0, 0, 1, 0]
[ 0, 0, 0, 1]
```

Para $k = 4$, $A^k = I_4$.

(c)
```
>> A=[0,1,0,0;0,0,1,0;0,0,0,1;0,0,0,0];
>> A=sym(A)
[ 0, 1, 0, 0]
[ 0, 0, 1, 0]
[ 0, 0, 0, 1]
[ 0, 0, 0, 0]
>> A^2
[ 0, 0, 1, 0]
[ 0, 0, 0, 1]
[ 0, 0, 0, 0]
[ 0, 0, 0, 0]
>> A^3
[ 0, 0, 0, 1]
[ 0, 0, 0, 0]
[ 0, 0, 0, 0]
[ 0, 0, 0, 0]
>> A^4
[ 0, 0, 0, 0]
[ 0, 0, 0, 0]
[ 0, 0, 0, 0]
[ 0, 0, 0, 0]
```

Para $k = 4$, $A^k = \tilde{0}$.

Cópia Digital

1.1.12. Concluímos que é muito raro encontrar matrizes cujo produto comute.

1.1.13. Concluímos que matrizes diagonais em geral comutam. Pode-se mostrar que elas sempre comutam (Exercício 28 na página 27).

1.1.14. Se a matriz `A` for diagonal, então o produto comuta, se os elementos da diagonal de `A` são iguais. (ver Exercício 17 na página 24). A probabilidade de um tal par de matrizes comute é aproximadamente igual à probabilidade de que a primeira matriz tenha os elementos da sua diagonal iguais, ou seja, $11/11^3 = 1/11^2 \approx 1\%$.

1.2. Sistemas Lineares (página 57)

1.2.1. As matrizes que estão na forma escalonada reduzida são A e C.

1.2.2. (a) $X = \begin{bmatrix} x \\ y \\ z \\ w \end{bmatrix} = \begin{bmatrix} 8+7\alpha \\ 2-3\alpha \\ -5-\alpha \\ \alpha \end{bmatrix}, \forall \alpha \in \mathbb{R}.$

(b) $X = \begin{bmatrix} x_1 \\ x_2 \\ x_3 \\ x_4 \\ x_5 \end{bmatrix} = \begin{bmatrix} -2-3\alpha+6\beta \\ \beta \\ 7-4\alpha \\ 8-5\alpha \\ \alpha \end{bmatrix}, \forall \alpha, \beta \in \mathbb{R}.$

(c) $X = \begin{bmatrix} x \\ y \\ z \\ w \end{bmatrix} = \begin{bmatrix} 6 \\ 3 \\ 2-\alpha \\ \alpha \end{bmatrix}, \forall \alpha \in \mathbb{R}.$

(d) $X = \begin{bmatrix} x_1 \\ x_2 \\ x_3 \\ x_4 \\ x_5 \end{bmatrix} = \begin{bmatrix} -3+8\alpha-7\beta \\ \beta \\ 5-6\alpha \\ 9-3\alpha \\ \alpha \end{bmatrix}, \forall \alpha, \beta \in \mathbb{R}.$

1.2.3. (a)
```
1a. eliminação:
linha 2 --> linha 2 + (1)*linha 1
linha 3 --> linha 3 + (-3)*linha 1
```

$$\begin{bmatrix} 1 & 1 & 2 & 8 \\ 0 & -1 & 5 & 9 \\ 0 & -10 & -2 & -14 \end{bmatrix}$$

```
2a. eliminação:
linha 2 --> -1*linha 2
```

Cópia Digital

$$\begin{bmatrix} 1 & 1 & 2 & 8 \\ 0 & 1 & -5 & -9 \\ 0 & -10 & -2 & -14 \end{bmatrix}$$

```
linha 1 --> linha 1 + (-1)*linha 2
linha 3 --> linha 3 + (10)*linha 2
```

$$\begin{bmatrix} 1 & 0 & 7 & 17 \\ 0 & 1 & -5 & -9 \\ 0 & 0 & -52 & -104 \end{bmatrix}$$

```
3a. eliminação:
linha 3 --> -(1/52)*linha 3
```

$$\begin{bmatrix} 1 & 0 & 7 & 17 \\ 0 & 1 & -5 & -9 \\ 0 & 0 & 1 & 2 \end{bmatrix}$$

```
linha 1 --> linha 1 + (-7)*linha 3
linha 2 --> linha 2 + (5)*linha 3
```

$$\begin{bmatrix} 1 & 0 & 0 & 3 \\ 0 & 1 & 0 & 1 \\ 0 & 0 & 1 & 2 \end{bmatrix}$$

$$X = \begin{bmatrix} x_1 \\ x_2 \\ x_3 \end{bmatrix} = \begin{bmatrix} 3 \\ 1 \\ 2 \end{bmatrix}.$$

(b)
```
1a. eliminação:
linha 1 --> (1/2)*linha 1
```

$$\begin{bmatrix} 1 & 1 & 1 & 0 \\ -2 & 5 & 2 & 1 \\ 8 & 1 & 4 & -1 \end{bmatrix}$$

```
linha 2 --> linha 2 + (2)*linha 1
linha 3 --> linha 3 + (-8)*linha 1
```

$$\begin{bmatrix} 1 & 1 & 1 & 0 \\ 0 & 7 & 4 & 1 \\ 0 & -7 & -4 & -1 \end{bmatrix}$$

```
2a. eliminação:
linha 2 --> (1/7)*linha 2
```

$$\begin{bmatrix} 1 & 1 & 1 & 0 \\ 0 & 1 & \frac{4}{7} & \frac{1}{7} \\ 0 & -7 & -4 & -1 \end{bmatrix}$$

Cópia Digital

```
linha 1 --> linha 1 + (-1)*linha 2
linha 3 --> linha 3 + (7)*linha 2
```

$$\begin{bmatrix} 1 & 0 & \frac{3}{7} & -\frac{1}{7} \\ 0 & 1 & \frac{4}{7} & \frac{1}{7} \\ 0 & 0 & 0 & 0 \end{bmatrix}$$

$$X = \begin{bmatrix} x_1 \\ x_2 \\ x_3 \end{bmatrix} = \begin{bmatrix} -\frac{1}{7} - \frac{3}{7}\alpha \\ \frac{1}{7} - \frac{4}{7}\alpha \\ \alpha \end{bmatrix}, \forall \alpha \in \mathbb{R}.$$

(c) 1a. eliminação:

```
linha 2<--> linha 1
```

$$\begin{bmatrix} 3 & 6 & -3 & -2 \\ 0 & -2 & 3 & 1 \\ 6 & 6 & 3 & 5 \end{bmatrix}$$

```
linha 1 --> (1/3)*linha 1
```

$$\begin{bmatrix} 1 & 2 & -1 & -\frac{2}{3} \\ 0 & -2 & 3 & 1 \\ 6 & 6 & 3 & 5 \end{bmatrix}$$

```
linha 3 --> linha 3 + (-6)*linha 1
```

$$\begin{bmatrix} 1 & 2 & -1 & -\frac{2}{3} \\ 0 & -2 & 3 & 1 \\ 0 & -6 & 9 & 9 \end{bmatrix}$$

2a. eliminação:

```
linha 2 --> -(1/2)*linha 2
```

$$\begin{bmatrix} 1 & 2 & -1 & -\frac{2}{3} \\ 0 & 1 & -\frac{3}{2} & -\frac{1}{2} \\ 0 & -6 & 9 & 9 \end{bmatrix}$$

```
linha 1 --> linha 1 + (-2)*linha 2
linha 3 --> linha 3 + (6)*linha 2
```

$$\begin{bmatrix} 1 & 0 & 2 & \frac{1}{3} \\ 0 & 1 & -\frac{3}{2} & -\frac{1}{2} \\ 0 & 0 & 0 & 6 \end{bmatrix}$$

O sistema **não** tem solução!

Cópia Digital

1.2.4.
```
1a. eliminação:
linha 2 --> linha 2 + (-2)*linha 1
linha 3 --> linha 3 + (-3)*linha 1
```

$$\begin{bmatrix} 1 & -2 & 1 & 1 & 2 \\ 0 & -1 & -1 & -4 & -5 \\ 0 & -1 & -1 & -4 & -4 \end{bmatrix}$$

```
2a. eliminação:
linha 2 --> -1*linha 2
```

$$\begin{bmatrix} 1 & -2 & 1 & 1 & 2 \\ 0 & 1 & 1 & 4 & 5 \\ 0 & -1 & -1 & -4 & -4 \end{bmatrix}$$

```
linha 1 --> linha 1 + (2)*linha 2
linha 3 --> linha 3 + (1)*linha 2
```

$$\begin{bmatrix} 1 & 0 & 3 & 9 & 12 \\ 0 & 1 & 1 & 4 & 5 \\ 0 & 0 & 0 & 0 & 1 \end{bmatrix}$$

```
3a. eliminação:
linha 1 --> linha 1 + (-12)*linha 3
linha 2 --> linha 2 + (-5)*linha 3
```

$$\begin{bmatrix} 1 & 0 & 3 & 9 & 0 \\ 0 & 1 & 1 & 4 & 0 \\ 0 & 0 & 0 & 0 & 1 \end{bmatrix}$$

(a) $X = \begin{bmatrix} x_1 \\ x_2 \\ x_3 \end{bmatrix} = \begin{bmatrix} 9 - 3\alpha \\ 4 - \alpha \\ \alpha \end{bmatrix}, \forall \alpha \in \mathbb{R}.$

(b) O sistema **não** tem solução!

1.2.5.

$$AX = \lambda X \iff AX = \lambda I_3 X \iff (A - \lambda I_3)X = \bar{0}$$

(a)

$$A + 4I_3 = \begin{bmatrix} 5 & 0 & 5 \\ 1 & 5 & 1 \\ 0 & 1 & 0 \end{bmatrix}.$$

Cópia Digital

```
1a. eliminação:
linha 2<--> linha 1
```

$$\begin{bmatrix} 1 & 5 & 1 \\ 5 & 0 & 5 \\ 0 & 1 & 0 \end{bmatrix}$$

```
linha 2 --> linha 2 + (-5)*linha 1
```

$$\begin{bmatrix} 1 & 5 & 1 \\ 0 & -25 & 0 \\ 0 & 1 & 0 \end{bmatrix}$$

```
2a. eliminação:
linha 3<--> linha 2
```

$$\begin{bmatrix} 1 & 5 & 1 \\ 0 & 1 & 0 \\ 0 & -25 & 0 \end{bmatrix}$$

```
linha 1 --> linha 1 + (-5)*linha 2
linha 3 --> linha 3 + (25)*linha 2
```

$$\begin{bmatrix} 1 & 0 & 1 \\ 0 & 1 & 0 \\ 0 & 0 & 0 \end{bmatrix}$$

$$X = \begin{bmatrix} x \\ y \\ z \end{bmatrix} = \begin{bmatrix} -\alpha \\ 0 \\ \alpha \end{bmatrix}, \forall \alpha \in \mathbb{R}.$$

(b)

$$A - 2I_3 = \begin{bmatrix} -1 & 0 & 5 \\ 1 & -1 & 1 \\ 0 & 1 & -6 \end{bmatrix}$$

```
1a. eliminação:
linha 1 --> -1*linha 1
```

$$\begin{bmatrix} 1 & 0 & -5 \\ 1 & -1 & 1 \\ 0 & 1 & -6 \end{bmatrix}$$

```
linha 2 --> linha 2 + (-1)*linha 1
```

$$\begin{bmatrix} 1 & 0 & -5 \\ 0 & -1 & 6 \\ 0 & 1 & -6 \end{bmatrix}$$

Cópia Digital

```
2a. eliminação:
linha 2 --> -1*linha 2
```

$$\begin{bmatrix} 1 & 0 & -5 \\ 0 & 1 & -6 \\ 0 & 1 & -6 \end{bmatrix}$$

```
linha 3 --> linha 3 + (-1)*linha 2
```

$$\begin{bmatrix} 1 & 0 & -5 \\ 0 & 1 & -6 \\ 0 & 0 & 0 \end{bmatrix}$$

$$X = \begin{bmatrix} x \\ y \\ z \end{bmatrix} = \begin{bmatrix} 5\alpha \\ 6\alpha \\ \alpha \end{bmatrix}, \forall \alpha \in \mathbb{R}.$$

1.2.6. (a)

```
1a. eliminação:
linha 2 --> linha 2 + (-3)*linha 1
linha 3 --> linha 3 + (-4)*linha 1
```

$$\begin{bmatrix} 1 & 2 & -3 & 4 \\ 0 & -7 & 14 & -10 \\ 0 & -7 & a^2-2 & a-14 \end{bmatrix}$$

```
2a. eliminação:
linha 2 --> -(1/7)*linha 2
```

$$\begin{bmatrix} 1 & 2 & -3 & 4 \\ 0 & 1 & -2 & \frac{10}{7} \\ 0 & -7 & a^2-2 & a-14 \end{bmatrix}$$

```
linha 1 --> linha 1 + (-2)*linha 2
linha 3 --> linha 3 + (7)*linha 2
```

$$\begin{bmatrix} 1 & 0 & 1 & \frac{8}{7} \\ 0 & 1 & -2 & \frac{10}{7} \\ 0 & 0 & a^2-16 & a-4 \end{bmatrix}$$

i. Se $a^2 - 16 = 0$ e $a - 4 = 0$, então o sistema tem infinitas soluções. Neste caso, $a = 4$;

ii. Se $a^2 - 16 = 0$ e $a - 4 \neq 0$, então o sistema não tem solução. Neste caso, $a = -4$;

iii. Se $a^2 - 16 \neq 0$, então o sistema tem solução única. Neste caso, $a \neq \pm 4$;

(b)

```
1a. eliminação:
linha 2 --> linha 2 + (-2)*linha 1
linha 3 --> linha 3 + (-2)*linha 1
```

$$\begin{bmatrix} 1 & 1 & 1 & 2 \\ 0 & 1 & 0 & 1 \\ 0 & 1 & a^2-3 & a-3 \end{bmatrix}$$

Cópia Digital

```
2a. eliminação:
linha 1 --> linha 1 + (-1)*linha 2
linha 3 --> linha 3 + (-1)*linha 2
```

$$\begin{bmatrix} 1 & 0 & 1 & 1 \\ 0 & 1 & 0 & 1 \\ 0 & 0 & a^2-3 & a-4 \end{bmatrix}$$

i. Se $a^2 - 3 = 0$ e $a - 4 = 0$, então o sistema tem infinitas soluções. Este caso não pode ocorrer;

ii. Se $a^2 - 3 = 0$ e $a - 4 \neq 0$, então o sistema não tem solução. Neste caso, $a = \pm\sqrt{3}$;

iii. Se $a^2 - 3 \neq 0$, então o sistema tem solução única. Neste caso, $a \neq \pm\sqrt{3}$;

1.2.7.

$$\begin{array}{r} \\ \text{gramas de A/kg} \\ \text{gramas de B/kg} \\ \text{preço/kg} \end{array} \begin{array}{c} \begin{array}{ccc} X & Y & Z \end{array} \\ \begin{bmatrix} 2 & 1 & 3 \\ 1 & 3 & 5 \\ 3 & 2 & 4 \end{bmatrix} \end{array}$$

$$\begin{bmatrix} x \\ y \\ z \end{bmatrix} \begin{array}{l} \text{kg de X} \\ \text{kg de Y} \\ \text{kg de Z} \end{array} \quad \begin{bmatrix} 1900 \\ 2400 \\ 2900 \end{bmatrix} \begin{array}{l} \text{gramas de A} \\ \text{gramas de B} \\ \text{arrecadação} \end{array}$$

$$\begin{bmatrix} 2 & 1 & 3 \\ 1 & 3 & 5 \\ 3 & 2 & 4 \end{bmatrix} \begin{bmatrix} x \\ y \\ z \end{bmatrix} = \begin{bmatrix} 1900 \\ 2400 \\ 2900 \end{bmatrix}$$

Vamos escalonar a matriz aumentada do sistema

$$\begin{bmatrix} 2 & 1 & 3 & 1900 \\ 1 & 3 & 5 & 2400 \\ 3 & 2 & 4 & 2900 \end{bmatrix}$$

```
1a. eliminação:
linha 2<--> linha 1
```

$$\begin{bmatrix} 1 & 3 & 5 & 2400 \\ 2 & 1 & 3 & 1900 \\ 3 & 2 & 4 & 2900 \end{bmatrix}$$

```
linha 2 --> linha 2 + (-2)*linha 1
linha 3 --> linha 3 + (-3)*linha 1
```

Cópia Digital

$$\begin{bmatrix} 1 & 3 & 5 & 2400 \\ 0 & -5 & -7 & -2900 \\ 0 & -7 & -11 & -4300 \end{bmatrix}$$

```
2a. eliminação:
linha 2 --> -(1/5)*linha 2
```

$$\begin{bmatrix} 1 & 3 & 5 & 2400 \\ 0 & 1 & \frac{7}{5} & 580 \\ 0 & -7 & -11 & -4300 \end{bmatrix}$$

```
linha 1 --> linha 1 + (-3)*linha 2
linha 3 --> linha 3 + (7)*linha 2
```

$$\begin{bmatrix} 1 & 0 & \frac{4}{5} & 660 \\ 0 & 1 & \frac{7}{5} & 580 \\ 0 & 0 & -\frac{6}{5} & -240 \end{bmatrix}$$

```
3a. eliminação:
linha 3 --> -(5/6)*linha 3
```

$$\begin{bmatrix} 1 & 0 & \frac{4}{5} & 660 \\ 0 & 1 & \frac{7}{5} & 580 \\ 0 & 0 & 1 & 200 \end{bmatrix}$$

```
linha 1 --> linha 1 + (-4/5)*linha 3
linha 2 --> linha 2 + (-7/5)*linha 3
```

$$\begin{bmatrix} 1 & 0 & 0 & 500 \\ 0 & 1 & 0 & 300 \\ 0 & 0 & 1 & 200 \end{bmatrix}$$

Foram vendidos 500 kg do produto X, 300 kg do produto Y e 200 kg do produto Z.

Cópia Digital

1.2.8. Substituindo os pontos na função obtemos:

$$\begin{cases} & & & & & & d & = & 10 \\ a & + & b & + & c & + & d & = & 7 \\ 27a & + & 9b & + & 3c & + & d & = & -11 \\ 64a & + & 16b & + & 4c & + & d & = & -14 \end{cases}.$$

```
1a. eliminação:
linha 2<--> 1
```

$$\begin{bmatrix} 1 & 1 & 1 & 1 & 7 \\ 0 & 0 & 0 & 1 & 10 \\ 27 & 9 & 3 & 1 & -11 \\ 64 & 16 & 4 & 1 & -14 \end{bmatrix}$$

```
linha 3 --> linha 3 + (-27)*linha 1
linha 4 --> linha 4 + (-64)*linha 1
```

$$\begin{bmatrix} 1 & 1 & 1 & 1 & 7 \\ 0 & 0 & 0 & 1 & 10 \\ 0 & -18 & -24 & -26 & -200 \\ 0 & -48 & -60 & -63 & -462 \end{bmatrix}$$

```
2a. eliminação:
linha 3<--> 2
```

$$\begin{bmatrix} 1 & 1 & 1 & 1 & 7 \\ 0 & -18 & -24 & -26 & -200 \\ 0 & 0 & 0 & 1 & 10 \\ 0 & -48 & -60 & -63 & -462 \end{bmatrix}$$

```
linha 2 --> -(1/18)*linha 2
```

$$\begin{bmatrix} 1 & 1 & 1 & 1 & 7 \\ 0 & 1 & \frac{4}{3} & \frac{13}{9} & \frac{100}{9} \\ 0 & 0 & 0 & 1 & 10 \\ 0 & -48 & -60 & -63 & -462 \end{bmatrix}$$

```
linha 1 --> linha 1 + (-1)*linha 2
linha 4 --> linha 4 + (48)*linha 2
```

Cópia Digital

$$\begin{bmatrix} 1 & 0 & -\frac{1}{3} & -\frac{4}{9} & -\frac{37}{9} \\ 0 & 1 & \frac{4}{3} & \frac{13}{9} & \frac{100}{9} \\ 0 & 0 & 0 & 1 & 10 \\ 0 & 0 & 4 & \frac{19}{3} & \frac{214}{3} \end{bmatrix}$$

```
3a. eliminação:
linha 4<--> 3
```

$$\begin{bmatrix} 1 & 0 & -\frac{1}{3} & -\frac{4}{9} & -\frac{37}{9} \\ 0 & 1 & \frac{4}{3} & \frac{13}{9} & \frac{100}{9} \\ 0 & 0 & 4 & \frac{19}{3} & \frac{214}{3} \\ 0 & 0 & 0 & 1 & 10 \end{bmatrix}$$

```
linha 3 --> (1/4)*linha 3
```

$$\begin{bmatrix} 1 & 0 & -\frac{1}{3} & -\frac{4}{9} & -\frac{37}{9} \\ 0 & 1 & \frac{4}{3} & \frac{13}{9} & \frac{100}{9} \\ 0 & 0 & 1 & \frac{19}{12} & \frac{107}{6} \\ 0 & 0 & 0 & 1 & 10 \end{bmatrix}$$

```
linha 1 --> linha 1 + (1/3)*linha 3
linha 2 --> linha 2 + (-4/3)*linha 3
```

$$\begin{bmatrix} 1 & 0 & 0 & \frac{1}{12} & \frac{11}{6} \\ 0 & 1 & 0 & -\frac{2}{3} & -\frac{38}{3} \\ 0 & 0 & 1 & \frac{19}{12} & \frac{107}{6} \\ 0 & 0 & 0 & 1 & 10 \end{bmatrix}$$

```
4a. eliminação:
linha 1 --> linha 1 + (-1/12)*linha 4
linha 2 --> linha 2 + (2/3)*linha 4
linha 3 --> linha 3 + (-19/12)*linha 4
```

$$\begin{bmatrix} 1 & 0 & 0 & 0 & 1 \\ 0 & 1 & 0 & 0 & -6 \\ 0 & 0 & 1 & 0 & 2 \\ 0 & 0 & 0 & 1 & 10 \end{bmatrix}$$

Assim, os coeficientes são $a = 1, b = -6, c = 2$ e $d = 10$ e o polinômio $p(x) = x^3 - 6x^2 + 2x + 10$.

Cópia Digital

1.2.9. Substituindo os pontos na equação do círculo obtemos:

$$\begin{cases} -2a + 7b + c = -[(-2)^2+7^2] = -53 \\ -4a + 5b + c = -[(-4)^2+5^2] = -41 \\ 4a - 3b + c = -[4^2+3^2] = -25 \end{cases}.$$

```
1a. eliminação:
linha 1 --> -(1/2)*linha 1
```

$$\begin{bmatrix} 1 & -\frac{7}{2} & -\frac{1}{2} & \frac{53}{2} \\ -4 & 5 & 1 & -41 \\ 4 & -3 & 1 & -25 \end{bmatrix}$$

```
linha 2 --> linha 2 + (4)*linha 1
linha 3 --> linha 3 + (-4)*linha 1
```

$$\begin{bmatrix} 1 & -\frac{7}{2} & -\frac{1}{2} & \frac{53}{2} \\ 0 & -9 & -1 & 65 \\ 0 & 11 & 3 & -131 \end{bmatrix}$$

```
2a. eliminação:
linha 2 --> -(1/9)*linha 2
```

$$\begin{bmatrix} 1 & -\frac{7}{2} & -\frac{1}{2} & \frac{53}{2} \\ 0 & 1 & \frac{1}{9} & -\frac{65}{9} \\ 0 & 11 & 3 & -131 \end{bmatrix}$$

```
linha 1 --> linha 1 + (7/2)*linha 2
linha 3 --> linha 3 + (-11)*linha 2
```

$$\begin{bmatrix} 1 & 0 & -\frac{1}{9} & \frac{11}{9} \\ 0 & 1 & \frac{1}{9} & -\frac{65}{9} \\ 0 & 0 & \frac{16}{9} & -\frac{464}{9} \end{bmatrix}$$

```
3a. eliminação:
linha 3 --> (9/16)*linha 3
```

$$\begin{bmatrix} 1 & 0 & -\frac{1}{9} & \frac{11}{9} \\ 0 & 1 & \frac{1}{9} & -\frac{65}{9} \\ 0 & 0 & 1 & -29 \end{bmatrix}$$

Cópia Digital

```
linha 1 --> linha 1 + (1/9)*linha 3
linha 2 --> linha 2 + (-1/9)*linha 3
```

$$\begin{bmatrix} 1 & 0 & 0 & -2 \\ 0 & 1 & 0 & -4 \\ 0 & 0 & 1 & -29 \end{bmatrix}$$

Os coeficientes são $a = -2, b = -4$ e $c = -29$ e a equação do círculo é $x^2 + y^2 - 2x - 4y - 29 = 0$.

1.2.10. (a)

```
1a. eliminação:
linha 2 --> linha 2 + (-4)*linha 1
linha 3 --> linha 3 + (3)*linha 1
```

$$\begin{bmatrix} 1 & -2 & 5 & b_1 \\ 0 & 3 & -12 & b_2 - 4\,b_1 \\ 0 & -3 & 12 & b_3 + 3\,b_1 \end{bmatrix}$$

```
2a. eliminação:
linha 2 --> (1/3)*linha 2
```

$$\begin{bmatrix} 1 & -2 & 5 & b_1 \\ 0 & 1 & -4 & \frac{b_2 - 4\,b_1}{3} \\ 0 & -3 & 12 & b_3 + 3\,b_1 \end{bmatrix}$$

```
linha 1 --> linha 1 + (2)*linha 2
linha 3 --> linha 3 + (3)*linha 2
```

$$\begin{bmatrix} 1 & 0 & -3 & \frac{2\,b_2 - 5\,b_1}{3} \\ 0 & 1 & -4 & \frac{b_2 - 4\,b_1}{3} \\ 0 & 0 & 0 & b_3 + b_2 - b_1 \end{bmatrix}$$

O sistema é consistente se, e somente se, $b_3 - b_1 + b_2 = 0$.

(b)

```
1a. eliminação:
linha 2 --> linha 2 + (4)*linha 1
linha 3 --> linha 3 + (4)*linha 1
```

$$\begin{bmatrix} 1 & -2 & -1 & b_1 \\ 0 & -3 & -2 & b_2 + 4\,b_1 \\ 0 & -1 & 0 & b_3 + 4\,b_1 \end{bmatrix}$$

```
2a. eliminação:
linha 3<--> linha 2
```

$$\begin{bmatrix} 1 & -2 & -1 & b_1 \\ 0 & -1 & 0 & b_3 + 4\,b_1 \\ 0 & -3 & -2 & b_2 + 4\,b_1 \end{bmatrix}$$

Cópia Digital

```
linha 2 --> -1*linha 2
```

$$\begin{bmatrix} 1 & -2 & -1 & b_1 \\ 0 & 1 & 0 & -b_3 - 4\,b_1 \\ 0 & -3 & -2 & b_2 + 4\,b_1 \end{bmatrix}$$

```
linha 1 --> linha 1 + (2)*linha 2
linha 3 --> linha 3 + (3)*linha 2
```

$$\begin{bmatrix} 1 & 0 & -1 & -2\,b_3 - 7\,b_1 \\ 0 & 1 & 0 & -b_3 - 4\,b_1 \\ 0 & 0 & -2 & -3\,b_3 + b_2 - 8\,b_1 \end{bmatrix}$$

O sistema é consistente para todos os valores reais de b_1, b_2 e b_3.

1.2.11.

$$\begin{bmatrix} 0 & 1 & 7 & 8 \\ 1 & 3 & 3 & 8 \\ -2 & -5 & 1 & -8 \end{bmatrix}$$

```
1a. eliminação:
linha 2<--> linha 1
```

$$\begin{bmatrix} 1 & 3 & 3 & 8 \\ 0 & 1 & 7 & 8 \\ -2 & -5 & 1 & -8 \end{bmatrix}$$

```
linha 3 --> linha 3 + (2)*linha 1
```

$$\begin{bmatrix} 1 & 3 & 3 & 8 \\ 0 & 1 & 7 & 8 \\ 0 & 1 & 7 & 8 \end{bmatrix}$$

```
2a. eliminação:
linha 1 --> linha 1 + (-3)*linha 2
linha 3 --> linha 3 + (-1)*linha 2
```

Cópia Digital

$$\begin{bmatrix} 1 & 0 & -18 & -16 \\ 0 & 1 & 7 & 8 \\ 0 & 0 & 0 & 0 \end{bmatrix}$$

$$E = \begin{bmatrix} 1 & 0 & 0 \\ 0 & 1 & 0 \\ 0 & -1 & 1 \end{bmatrix}, F = \begin{bmatrix} 1 & -3 & 0 \\ 0 & 1 & 0 \\ 0 & 0 & 1 \end{bmatrix},$$

$$G = \begin{bmatrix} 1 & 0 & 0 \\ 0 & 1 & 0 \\ 2 & 0 & 1 \end{bmatrix}, H = \begin{bmatrix} 0 & 1 & 0 \\ 1 & 0 & 0 \\ 0 & 0 & 1 \end{bmatrix}.$$

1.2.12. (a)

$$\begin{bmatrix} 1 & 2 & 0 & -3 & 1 & 0 & 2 \\ 1 & 2 & 1 & -3 & 1 & 2 & 3 \\ 1 & 2 & 0 & -3 & 2 & 1 & 4 \\ 3 & 6 & 1 & -9 & 4 & 3 & 9 \end{bmatrix}$$

```
1a. eliminação:
linha 2 --> linha 2 + (-1)*linha 1
linha 3 --> linha 3 + (-1)*linha 1
linha 4 --> linha 4 + (-3)*linha 1
```

$$\begin{bmatrix} 1 & 2 & 0 & -3 & 1 & 0 & 2 \\ 0 & 0 & 1 & 0 & 0 & 2 & 1 \\ 0 & 0 & 0 & 0 & 1 & 1 & 2 \\ 0 & 0 & 1 & 0 & 1 & 3 & 3 \end{bmatrix}$$

```
2a. eliminação:
linha 4 --> linha 4 + (-1)*linha 2
```

$$\begin{bmatrix} 1 & 2 & 0 & -3 & 1 & 0 & 2 \\ 0 & 0 & 1 & 0 & 0 & 2 & 1 \\ 0 & 0 & 0 & 0 & 1 & 1 & 2 \\ 0 & 0 & 0 & 0 & 1 & 1 & 2 \end{bmatrix}$$

```
3a. eliminação:
linha 1 --> linha 1 + (-1)*linha 3
linha 4 --> linha 4 + (-1)*linha 3
```

Cópia Digital

$$\begin{bmatrix} 1 & 2 & 0 & -3 & 0 & -1 & 0 \\ 0 & 0 & 1 & 0 & 0 & 2 & 1 \\ 0 & 0 & 0 & 0 & 1 & 1 & 2 \\ 0 & 0 & 0 & 0 & 0 & 0 & 0 \end{bmatrix}$$

$$\begin{cases} x_1 + 2x_2 \qquad - 3x_4 \qquad - \quad x_6 = 0 \\ \qquad\qquad x_3 \qquad\qquad + \quad 2x_6 = 1 \\ \qquad\qquad\qquad\qquad x_5 + \quad x_6 = 2 \end{cases}$$

$X = [\alpha + 3\beta - 2\gamma \quad \gamma \quad 1 - 2\alpha \quad \beta \quad 2 - \alpha \quad \alpha]^t$,
$\forall \alpha, \beta, \gamma \in \mathbb{R}$

(b)

$$\begin{bmatrix} 1 & 3 & -2 & 0 & 2 & 0 & 0 \\ 2 & 6 & -5 & -2 & 4 & -3 & -1 \\ 0 & 0 & 5 & 10 & 0 & 15 & 5 \\ 2 & 6 & 0 & 8 & 4 & 18 & 6 \end{bmatrix}$$

```
1a. eliminação:
linha 2 --> linha 2 + (-2)*linha 1
linha 4 --> linha 4 + (-2)*linha 1
```

$$\begin{bmatrix} 1 & 3 & -2 & 0 & 2 & 0 & 0 \\ 0 & 0 & -1 & -2 & 0 & -3 & -1 \\ 0 & 0 & 5 & 10 & 0 & 15 & 5 \\ 0 & 0 & 4 & 8 & 0 & 18 & 6 \end{bmatrix}$$

```
2a. eliminação:
linha 2 --> -1*linha 2
```

$$\begin{bmatrix} 1 & 3 & -2 & 0 & 2 & 0 & 0 \\ 0 & 0 & 1 & 2 & 0 & 3 & 1 \\ 0 & 0 & 5 & 10 & 0 & 15 & 5 \\ 0 & 0 & 4 & 8 & 0 & 18 & 6 \end{bmatrix}$$

```
linha 1 --> linha 1 + (2)*linha 2
linha 3 --> linha 3 + (-5)*linha 2
linha 4 --> linha 4 + (-4)*linha 2
```

$$\begin{bmatrix} 1 & 3 & 0 & 4 & 2 & 6 & 2 \\ 0 & 0 & 1 & 2 & 0 & 3 & 1 \\ 0 & 0 & 0 & 0 & 0 & 0 & 0 \\ 0 & 0 & 0 & 0 & 0 & 6 & 2 \end{bmatrix}$$

Cópia Digital

```
3a. eliminação:
linha 4<--> linha 3
```

$$\begin{bmatrix} 1 & 3 & 0 & 4 & 2 & 6 & 2 \\ 0 & 0 & 1 & 2 & 0 & 3 & 1 \\ 0 & 0 & 0 & 0 & 0 & 6 & 2 \\ 0 & 0 & 0 & 0 & 0 & 0 & 0 \end{bmatrix}$$

```
linha 3 --> (1/6)*linha 3
```

$$\begin{bmatrix} 1 & 3 & 0 & 4 & 2 & 6 & 2 \\ 0 & 0 & 1 & 2 & 0 & 3 & 1 \\ 0 & 0 & 0 & 0 & 0 & 1 & \frac{1}{3} \\ 0 & 0 & 0 & 0 & 0 & 0 & 0 \end{bmatrix}$$

```
linha 1 --> linha 1 + (-6)*linha 3
linha 2 --> linha 2 + (-3)*linha 3
```

$$\begin{bmatrix} 1 & 3 & 0 & 4 & 2 & 0 & 0 \\ 0 & 0 & 1 & 2 & 0 & 0 & 0 \\ 0 & 0 & 0 & 0 & 0 & 1 & \frac{1}{3} \\ 0 & 0 & 0 & 0 & 0 & 0 & 0 \end{bmatrix}$$

$$\begin{cases} x_1 + 3x_2 \qquad + 4x_4 + 2x_5 = 0 \\ \qquad\quad x_3 + 2x_4 \qquad\quad = 0 \\ \qquad\qquad\qquad\qquad x_6 = \frac{1}{3} \end{cases}$$

$X = [-2\alpha - 4\beta - 3\gamma \quad \gamma \quad -2\beta \quad \beta \quad \alpha \quad 1/3]^t$,
$\forall \alpha, \beta, \gamma \in \mathbb{R}$

1.2.13.

$$\begin{bmatrix} 1 & 1 & 1 & 1 & 4 \\ 1 & 3 & -2 & a & 3 \\ 2 & 2a-2 & -a-2 & 3a-1 & 1 \\ 3 & a+2 & -3 & 2a+1 & 6 \end{bmatrix}$$

```
1a. eliminação:
linha 2 --> linha 2 + (-1)*linha 1
linha 3 --> linha 3 + (-2)*linha 1
linha 4 --> linha 4 + (-3)*linha 1
```

Cópia Digital

$$\begin{bmatrix} 1 & 1 & 1 & 1 & 4 \\ 0 & 2 & -3 & a-1 & -1 \\ 0 & 2a-4 & -a-4 & 3a-3 & -7 \\ 0 & a-1 & -6 & 2a-2 & -6 \end{bmatrix}$$

```
2a. eliminação:
linha 2 --> (1/2)*linha 2
```

$$\begin{bmatrix} 1 & 1 & 1 & 1 & 4 \\ 0 & 1 & -\frac{3}{2} & \frac{a-1}{2} & -\frac{1}{2} \\ 0 & 2a-4 & -a-4 & 3a-3 & -7 \\ 0 & a-1 & -6 & 2a-2 & -6 \end{bmatrix}$$

```
linha 1 --> linha 1 + (-1)*linha 2
linha 3 --> linha 3 + (4-2\,a)*linha 2
linha 4 --> linha 4 + (1-a)*linha 2
```

$$\begin{bmatrix} 1 & 0 & \frac{5}{2} & -\frac{a-3}{2} & \frac{9}{2} \\ 0 & 1 & -\frac{3}{2} & \frac{a-1}{2} & -\frac{1}{2} \\ 0 & 0 & 2a-10 & -a^2+6a-5 & a-9 \\ 0 & 0 & \frac{3a-15}{2} & -\frac{a^2-6a+5}{2} & \frac{a-13}{2} \end{bmatrix}$$

Se $a = 5$, então o sistema não tem solução. Se $a \neq 5$, então continuamos escalonando a matriz acima

```
3a. eliminação:
linha 3 --> 1/(2a-10)*linha 3
```

$$\begin{bmatrix} 1 & 0 & \frac{5}{2} & -\frac{a-3}{2} & \frac{9}{2} \\ 0 & 1 & -\frac{3}{2} & \frac{a-1}{2} & -\frac{1}{2} \\ 0 & 0 & 1 & -\frac{a-1}{2} & \frac{a-9}{2a-10} \\ 0 & 0 & \frac{3a-15}{2} & -\frac{a^2-6a+5}{2} & \frac{a-13}{2} \end{bmatrix}$$

```
linha 1 --> linha 1 + (-5/2)*linha 3
linha 2 --> linha 2 + (3/2)*linha 3
linha 4 --> linha 4 + -(3a-15)/2*linha 3
```

Cópia Digital

$$\begin{bmatrix} 1 & 0 & 0 & \frac{3a+1}{4} & \frac{13a-45}{4a-20} \\ 0 & 1 & 0 & -\frac{a-1}{4} & \frac{a-17}{4a-20} \\ 0 & 0 & 1 & -\frac{a-1}{2} & \frac{a-9}{2a-10} \\ 0 & 0 & 0 & \frac{a^2-6a+5}{4} & -\frac{a-1}{4} \end{bmatrix}$$

Se $a = 1$, então $X = [2-\alpha, 1, 1, \alpha]^t \ \forall \alpha \in \mathbb{R}$.

Se $a \neq 1$ e $a \neq 5$, então continuamos escalonando a matriz acima

```
4a. eliminação:
linha 4 --> 4/(a^2-6a+5)*linha 4
```

$$\begin{bmatrix} 1 & 0 & 0 & \frac{3a+1}{4} & \frac{13a-45}{4a-20} \\ 0 & 1 & 0 & -\frac{a-1}{4} & \frac{a-17}{4a-20} \\ 0 & 0 & 1 & -\frac{a-1}{2} & \frac{a-9}{2a-10} \\ 0 & 0 & 0 & 1 & -\frac{1}{a-5} \end{bmatrix}$$

```
linha 1 --> linha 1 + -(3a+1)/4*linha 4
linha 2 --> linha 2 + (a-1)/4*linha 4
linha 3 --> linha 3 + (a-1)/2*linha 4
```

$$\begin{bmatrix} 1 & 0 & 0 & 0 & \frac{4a-11}{a-5} \\ 0 & 1 & 0 & 0 & -\frac{4}{a-5} \\ 0 & 0 & 1 & 0 & -\frac{4}{a-5} \\ 0 & 0 & 0 & 1 & -\frac{1}{a-5} \end{bmatrix}$$

Se $a \neq 1$ e $a \neq 5$, então $X = [\frac{4a-11}{a-5} \ \frac{-4}{a-5} \ \frac{-4}{a-5} \ \frac{-1}{a-5}]^t$.

1.2.14. (a)
```
1a. eliminação:
linha 2 --> linha 2 + (-1)*linha 1
linha 3 --> linha 3 + (-1)*linha 1
```

$$\begin{bmatrix} 1 & 2 & 3 & 1 & 8 \\ 0 & 1 & -3 & 0 & -1 \\ 0 & -2 & -1 & 0 & -5 \end{bmatrix}$$

Cópia Digital

```
2a. eliminação:
linha 1 --> linha 1 + (-2)*linha 2
linha 3 --> linha 3 + (2)*linha 2
```

$$\begin{bmatrix} 1 & 0 & 9 & 1 & 10 \\ 0 & 1 & -3 & 0 & -1 \\ 0 & 0 & -7 & 0 & -7 \end{bmatrix}$$

```
3a. eliminação:
linha 3 --> -(1/7)*linha 3
```

$$\begin{bmatrix} 1 & 0 & 9 & 1 & 10 \\ 0 & 1 & -3 & 0 & -1 \\ 0 & 0 & 1 & 0 & 1 \end{bmatrix}$$

```
linha 1 --> linha 1 + (-9)*linha 3
linha 2 --> linha 2 + (3)*linha 3
```

$$\begin{bmatrix} 1 & 0 & 0 & 1 & 1 \\ 0 & 1 & 0 & 0 & 2 \\ 0 & 0 & 1 & 0 & 1 \end{bmatrix}$$

$$\{(1-\alpha, 2, 1, \alpha) \mid \alpha \in \mathbb{R}\}$$

(b)
```
1a. eliminação:
linha 3 --> linha 3 + (-1)*linha 1
```

$$\begin{bmatrix} 1 & 1 & 3 & -3 & 0 \\ 0 & 2 & 1 & -3 & 3 \\ 0 & -1 & -1 & 2 & -1 \end{bmatrix}$$

```
2a. eliminação:
linha 3<--> linha 2
```

$$\begin{bmatrix} 1 & 1 & 3 & -3 & 0 \\ 0 & -1 & -1 & 2 & -1 \\ 0 & 2 & 1 & -3 & 3 \end{bmatrix}$$

```
linha 2 --> -1*linha 2
```

Cópia Digital

$$\begin{bmatrix} 1 & 1 & 3 & -3 & 0 \\ 0 & 1 & 1 & -2 & 1 \\ 0 & 2 & 1 & -3 & 3 \end{bmatrix}$$

```
linha 1 --> linha 1 + (-1)*linha 2
linha 3 --> linha 3 + (-2)*linha 2
```

$$\begin{bmatrix} 1 & 0 & 2 & -1 & -1 \\ 0 & 1 & 1 & -2 & 1 \\ 0 & 0 & -1 & 1 & 1 \end{bmatrix}$$

```
3a. eliminação:
linha 3 --> -1*linha 3
```

$$\begin{bmatrix} 1 & 0 & 2 & -1 & -1 \\ 0 & 1 & 1 & -2 & 1 \\ 0 & 0 & 1 & -1 & -1 \end{bmatrix}$$

```
linha 1 --> linha 1 + (-2)*linha 3
linha 2 --> linha 2 + (-1)*linha 3
```

$$\begin{bmatrix} 1 & 0 & 0 & 1 & 1 \\ 0 & 1 & 0 & -1 & 2 \\ 0 & 0 & 1 & -1 & -1 \end{bmatrix}$$

$$\{(1-\alpha, 2+\alpha, -1+\alpha, \alpha) \mid \alpha \in \mathbb{R}\}$$

(c)
```
1a. eliminação:
linha 2 --> linha 2 + (-1)*linha 1
linha 3 --> linha 3 + (-1)*linha 1
linha 4 --> linha 4 + (-1)*linha 1
```

$$\begin{bmatrix} 1 & 2 & 3 \\ 0 & -1 & -2 \\ 0 & -1 & -1 \\ 0 & 1 & 0 \end{bmatrix}$$

```
2a. eliminação:
linha 2 --> -1*linha 2
```

Cópia Digital

$$\begin{bmatrix} 1 & 2 & 3 \\ 0 & 1 & 2 \\ 0 & -1 & -1 \\ 0 & 1 & 0 \end{bmatrix}$$

```
linha 1 --> linha 1 + (-2)*linha 2
linha 3 --> linha 3 + (1)*linha 2
linha 4 --> linha 4 + (-1)*linha 2
```

$$\begin{bmatrix} 1 & 0 & -1 \\ 0 & 1 & 2 \\ 0 & 0 & 1 \\ 0 & 0 & -2 \end{bmatrix}$$

```
3a. eliminação:
linha 1 --> linha 1 + (1)*linha 3
linha 2 --> linha 2 + (-2)*linha 3
linha 4 --> linha 4 + (2)*linha 3
```

$$\begin{bmatrix} 1 & 0 & 0 \\ 0 & 1 & 0 \\ 0 & 0 & 1 \\ 0 & 0 & 0 \end{bmatrix}$$

$$\{(0,0,0)\}$$

1.2.15. Vamos determinar um vetor de estado P tal que

$$TP = P \quad \text{ou} \quad TP = I_3 P \quad \text{ou} \quad (T - I_3)P = \bar{0}.$$

Assim, precisamos resolver o sistema linear homogêneo

$$(T - I_3)X = \bar{0} \quad \Leftrightarrow \quad \begin{cases} -\frac{2}{3}x + \frac{1}{3}y = 0 \\ \frac{2}{3}x - \frac{2}{3}y + \frac{2}{3}z = 0 \\ \frac{1}{3}y - \frac{2}{3}z = 0 \end{cases}$$

Vamos escalonar a matriz do sistema homogêneo que é

$$\begin{bmatrix} -\frac{2}{3} & \frac{1}{3} & 0 \\ \frac{2}{3} & -\frac{2}{3} & \frac{2}{3} \\ 0 & \frac{1}{3} & -\frac{2}{3} \end{bmatrix}$$

Cópia Digital

```
1a. eliminação:
linha 1 --> -(3/2)*linha 1
```

$$\begin{bmatrix} 1 & -\frac{1}{2} & 0 \\ \frac{2}{3} & -\frac{2}{3} & \frac{2}{3} \\ 0 & \frac{1}{3} & -\frac{2}{3} \end{bmatrix}$$

```
linha 2 --> linha 2 + (-2/3)*linha 1
```

$$\begin{bmatrix} 1 & -\frac{1}{2} & 0 \\ 0 & -\frac{1}{3} & \frac{2}{3} \\ 0 & \frac{1}{3} & -\frac{2}{3} \end{bmatrix}$$

```
2a. eliminação:
linha 2 --> -3*linha 2
```

$$\begin{bmatrix} 1 & -\frac{1}{2} & 0 \\ 0 & 1 & -2 \\ 0 & \frac{1}{3} & -\frac{2}{3} \end{bmatrix}$$

```
linha 1 --> linha 1 + (1/2)*linha 2
linha 3 --> linha 3 + (-1/3)*linha 2
```

$$\begin{bmatrix} 1 & 0 & -1 \\ 0 & 1 & -2 \\ 0 & 0 & 0 \end{bmatrix}$$

Portanto, o sistema dado é equivalente ao sistema seguinte

$$\begin{cases} x & & - & z & = & 0 \\ & y & - & 2z & = & 0 \end{cases}$$

Seja $z = \alpha$. Então $y = 2\alpha$ e $x = \alpha$. Assim, a solução geral do sistema é

$$X = \begin{bmatrix} p_1 \\ p_2 \\ p_3 \end{bmatrix} = \alpha \begin{bmatrix} 1 \\ 2 \\ 1 \end{bmatrix}, \quad \text{para todo } \alpha \in \mathbb{R}.$$

Tomando a solução tal que $p_1 + p_2 + p_3 = 1$ obtemos que se a população inicial for distribuída de forma que $p_1 = 1/4$ da população esteja no estado 1, $p_2 = 1/2$ da população esteja no estado 2 e $p_3 = 1/4$, esteja no estado 3, então esta distribuição permanecerá constante.

Cópia Digital

1.2.16.
```
>> P=randi(4,2)
P =  5     4
    -3     3
     1     0
     0    -5
>> A=matvand(P(:,1),3),B=P(:,2)
A =125    25     5     1
   -27     9    -3     1
     1     1     1     1
     0     0     0     1
B =  4
     3
     0
    -5
>> R=escalona([A,B])
R  = [ 1,  0,  0,  0, -163/480]
     [ 0,  1,  0,  0,    99/80]
     [ 0,  0,  1,  0, 1969/480]
     [ 0,  0,  0,  1,       -5]

>> p=poly2sym(R(:,5),x)
p = -163/480*x^3+99/80*x^2+1969/480*x-5
>> clf,po(P),syms x,plotf1(p,[-5,5])
>> eixos
```

Pode não ser possível encontrar o polinômio, se mais de um ponto tiver a mesma abscissa x_i.

Cópia Digital

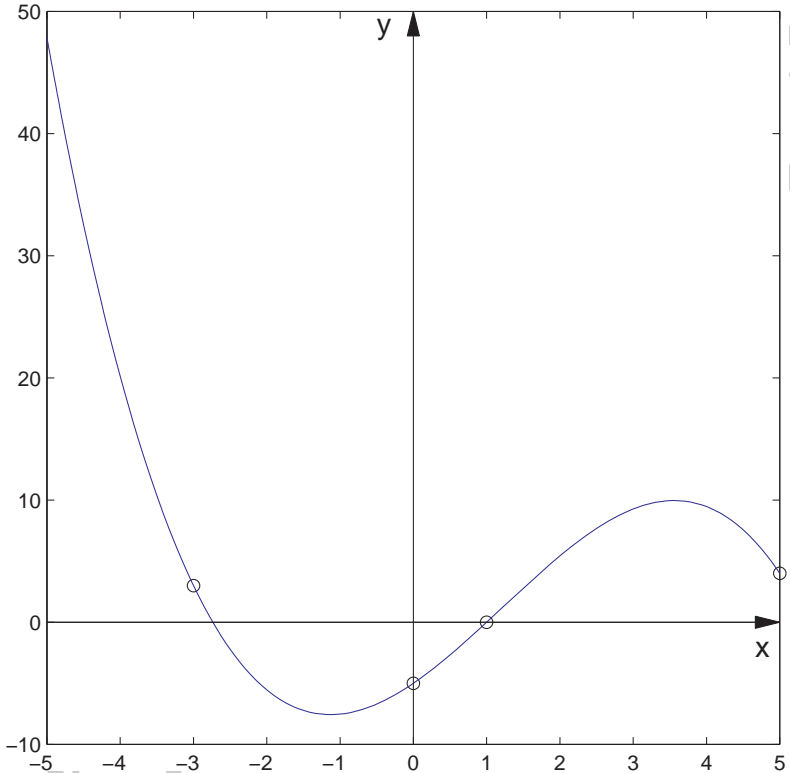

Observação. A sua resposta pode ser diferente da que está aqui.

1.2.17.
```
>> P=randi(5,2)
P =
     3     2
    -1    -3
     1    -1
     3     4
     4     4
```

Cópia

```
>> A=matvand(P,2)
A =  9     6     4     3     2     1
     1     3     9    -1    -3     1
     1    -1     1     1    -1     1
     9    12    16     3     4     1
    16    16    16     4     4     1
>> R=escalona([A,zeros(5,1)])
R  = [1,     0,     0,     0,     0, -35/8,     0]
     [0,     1,     0,     0,     0,  45/8,     0]
     [0,     0,     1,     0,     0,    -2,     0]
     [0,     0,     0,     1,     0,  65/8,     0]
     [0,     0,     0,     0,     1, -39/8,     0]

>> p=poly2sym2([-R(:,6);1],x,y)
p =35/8*x^2-45/8*x*y-65/8*x+1+2*y^2+39/8*y
>> clf,po(P),syms x y,
>> plotci(p,[-5,5],[-5,5])
>> eixos
```

Cópia Digital

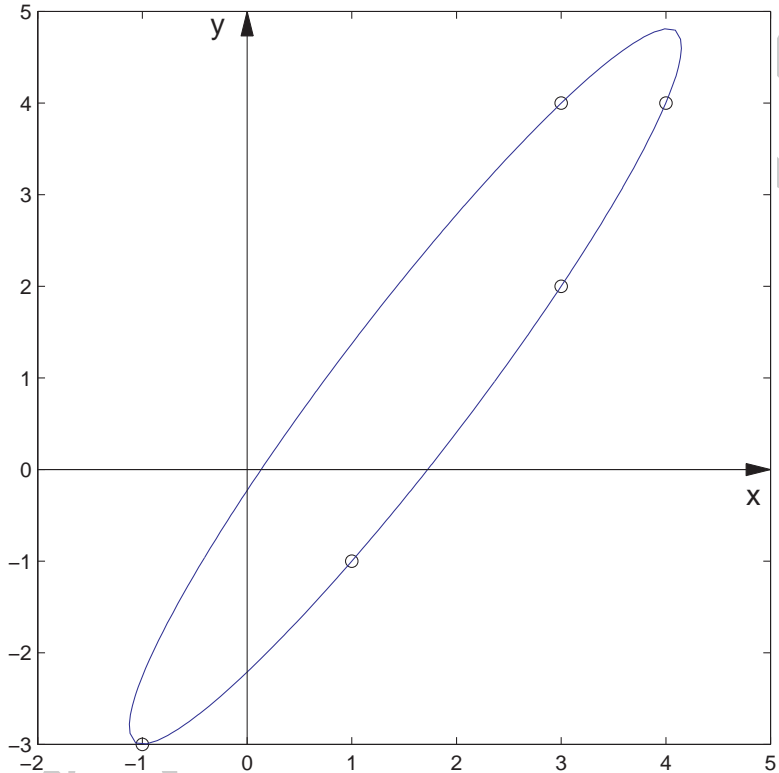

Observação. A sua resposta pode ser diferente da que está aqui.

1.2.18. (a) A inversa da operação elementar de trocar duas linhas é ela mesma.

(b) A inversa da operação elementar de multiplicar uma linha por um escalar, $\alpha \neq 0$, é a operação de multiplicar a mesma linha pelo escalar $1/\alpha$.

(c) A inversa de somar à linha k, α vezes a linha l, é somar à linha k, $-\alpha$ vezes a linha l.

Cópia

1.2.19. (a) Basta multiplicar qualquer linha da matriz pelo escalar 1.

(b) Pelo exercício anterior cada operação elementar, e, tem uma operação elementar inversa, e^{-1}, do mesmo tipo que desfaz o que a operação e fez. Se aplicando as operações elementares $e_1, \ldots, e_k$ na matriz A chegamos na matriz B, então aplicando-se as operações elementares $e_k^{-1}, \ldots, e_1^{-1}$ na matriz B chegamos na matriz A.

(c) Se aplicando as operações elementares $e_1, \ldots, e_k$ na matriz A chegamos na matriz B e aplicando as operações elementares $e_{k+1}, \ldots, e_l$ na matriz B chegamos na matriz C, então aplicando-se as operações elementares $e_1, \ldots, e_l$ na matriz A chegamos na matriz C.

Cópia Digital

2.1. Matriz Inversa (página 93)

2.1.1. A matriz é singular, pois o sistema homogêneo tem solução não trivial (Teorema 2.5).

2.1.2. (a) Vamos escalonar a matriz aumentada

$$[A\ I_3] = \begin{bmatrix} 1 & 2 & 3 & 1 & 0 & 0 \\ 1 & 1 & 2 & 0 & 1 & 0 \\ 0 & 1 & 2 & 0 & 0 & 1 \end{bmatrix}$$

```
1a. eliminação:
linha 2 --> linha 2 + (-1)*linha 1
```

$$\begin{bmatrix} 1 & 2 & 3 & 1 & 0 & 0 \\ 0 & -1 & -1 & -1 & 1 & 0 \\ 0 & 1 & 2 & 0 & 0 & 1 \end{bmatrix}$$

```
2a. eliminação:
linha 2 --> -1*linha 2
```

$$\begin{bmatrix} 1 & 2 & 3 & 1 & 0 & 0 \\ 0 & 1 & 1 & 1 & -1 & 0 \\ 0 & 1 & 2 & 0 & 0 & 1 \end{bmatrix}$$

```
linha 1 --> linha 1 + (-2)*linha 2
linha 3 --> linha 3 + (-1)*linha 2
```

$$\begin{bmatrix} 1 & 0 & 1 & -1 & 2 & 0 \\ 0 & 1 & 1 & 1 & -1 & 0 \\ 0 & 0 & 1 & -1 & 1 & 1 \end{bmatrix}$$

```
3a. eliminação:
linha 1 --> linha 1 + (-1)*linha 3
linha 2 --> linha 2 + (-1)*linha 3
```

$$\begin{bmatrix} 1 & 0 & 0 & 0 & 1 & -1 \\ 0 & 1 & 0 & 2 & -2 & -1 \\ 0 & 0 & 1 & -1 & 1 & 1 \end{bmatrix}$$

Logo, a matriz dada tem inversa e é

$$A^{-1} = \begin{bmatrix} 0 & 1 & -1 \\ 2 & -2 & -1 \\ -1 & 1 & 1 \end{bmatrix}$$

(b) Vamos escalonar a matriz aumentada

$$[A\ I_3] = \begin{bmatrix} 1 & 2 & 2 & 1 & 0 & 0 \\ 1 & 3 & 1 & 0 & 1 & 0 \\ 1 & 3 & 2 & 0 & 0 & 1 \end{bmatrix}$$

Cópia Digital

```
1a. eliminação:
linha 2 --> linha 2 + (-1)*linha 1
linha 3 --> linha 3 + (-1)*linha 1
```

$$\begin{bmatrix} 1 & 2 & 2 & 1 & 0 & 0 \\ 0 & 1 & -1 & -1 & 1 & 0 \\ 0 & 1 & 0 & -1 & 0 & 1 \end{bmatrix}$$

```
2a. eliminação:
linha 1 --> linha 1 + (-2)*linha 2
linha 3 --> linha 3 + (-1)*linha 2
```

$$\begin{bmatrix} 1 & 0 & 4 & 3 & -2 & 0 \\ 0 & 1 & -1 & -1 & 1 & 0 \\ 0 & 0 & 1 & 0 & -1 & 1 \end{bmatrix}$$

```
3a. eliminação:
linha 1 --> linha 1 + (-4)*linha 3
linha 2 --> linha 2 + (1)*linha 3
```

$$\begin{bmatrix} 1 & 0 & 0 & 3 & 2 & -4 \\ 0 & 1 & 0 & -1 & 0 & 1 \\ 0 & 0 & 1 & 0 & -1 & 1 \end{bmatrix}$$

Logo, a matriz dada tem inversa e é

$$A^{-1} = \begin{bmatrix} 3 & 2 & -4 \\ -1 & 0 & 1 \\ 0 & -1 & 1 \end{bmatrix}$$

(c) Não é preciso fazer.

(d) Vamos escalonar a matriz aumentada

$$[A\ I_3] = \begin{bmatrix} 1 & 2 & 3 & 1 & 0 & 0 \\ 0 & 2 & 3 & 0 & 1 & 0 \\ 1 & 2 & 4 & 0 & 0 & 1 \end{bmatrix}$$

```
1a. eliminação:
linha 3 --> linha 3 + (-1)*linha 1
```

$$\begin{bmatrix} 1 & 2 & 3 & 1 & 0 & 0 \\ 0 & 2 & 3 & 0 & 1 & 0 \\ 0 & 0 & 1 & -1 & 0 & 1 \end{bmatrix}$$

```
2a. eliminação:
linha 2 --> (1/2)*linha 2
```

$$\begin{bmatrix} 1 & 2 & 3 & 1 & 0 & 0 \\ 0 & 1 & \frac{3}{2} & 0 & \frac{1}{2} & 0 \\ 0 & 0 & 1 & -1 & 0 & 1 \end{bmatrix}$$

Cópia Digital

```
linha 1 --> linha 1 + (-2)*linha 2
```

$$\begin{bmatrix} 1 & 0 & 0 & 1 & -1 & 0 \\ 0 & 1 & \frac{3}{2} & 0 & \frac{1}{2} & 0 \\ 0 & 0 & 1 & -1 & 0 & 1 \end{bmatrix}$$

```
3a. eliminação:
linha 2 --> linha 2 + (-3/2)*linha 3
```

$$\begin{bmatrix} 1 & 0 & 0 & 1 & -1 & 0 \\ 0 & 1 & 0 & \frac{3}{2} & \frac{1}{2} & -\frac{3}{2} \\ 0 & 0 & 1 & -1 & 0 & 1 \end{bmatrix}$$

Logo, a matriz dada tem inversa e é

$$A^{-1} = \begin{bmatrix} 1 & -1 & 0 \\ \frac{3}{2} & \frac{1}{2} & -\frac{3}{2} \\ -1 & 0 & 1 \end{bmatrix}$$

(e) Vamos escalonar a matriz aumentada

$$[A\ I_3] = \begin{bmatrix} 1 & 2 & 3 & 1 & 0 & 0 \\ 1 & 1 & 2 & 0 & 1 & 0 \\ 0 & 1 & 1 & 0 & 0 & 1 \end{bmatrix}$$

```
1a. eliminação:
linha 2 --> linha 2 + (-1)*linha 1
```

$$\begin{bmatrix} 1 & 2 & 3 & 1 & 0 & 0 \\ 0 & -1 & -1 & -1 & 1 & 0 \\ 0 & 1 & 1 & 0 & 0 & 1 \end{bmatrix}$$

```
2a. eliminação:
linha 2 --> -1*linha 2
```

$$\begin{bmatrix} 1 & 2 & 3 & 1 & 0 & 0 \\ 0 & 1 & 1 & 1 & -1 & 0 \\ 0 & 1 & 1 & 0 & 0 & 1 \end{bmatrix}$$

```
linha 1 --> linha 1 + (-2)*linha 2
linha 3 --> linha 3 + (-1)*linha 2
```

$$\begin{bmatrix} 1 & 0 & 1 & -1 & 2 & 0 \\ 0 & 1 & 1 & 1 & -1 & 0 \\ 0 & 0 & 0 & -1 & 1 & 1 \end{bmatrix}$$

Logo, a matriz dada não tem inversa.

Cópia Digital

(f) Vamos escalonar a matriz aumentada

$$[A\ I_4] = \begin{bmatrix} 1 & 1 & 1 & 1 & 1 & 0 & 0 & 0 \\ 1 & 3 & 1 & 2 & 0 & 1 & 0 & 0 \\ 1 & 2 & -1 & 1 & 0 & 0 & 1 & 0 \\ 5 & 9 & 1 & 6 & 0 & 0 & 0 & 1 \end{bmatrix}$$

```
1a. eliminação:
linha 2 --> linha 2 + (-1)*linha 1
linha 3 --> linha 3 + (-1)*linha 1
linha 4 --> linha 4 + (-5)*linha 1
```

$$\begin{bmatrix} 1 & 1 & 1 & 1 & 1 & 0 & 0 & 0 \\ 0 & 2 & 0 & 1 & -1 & 1 & 0 & 0 \\ 0 & 1 & -2 & 0 & -1 & 0 & 1 & 0 \\ 0 & 4 & -4 & 1 & -5 & 0 & 0 & 1 \end{bmatrix}$$

```
2a. eliminação:
linha 3<--> linha 2
```

$$\begin{bmatrix} 1 & 1 & 1 & 1 & 1 & 0 & 0 & 0 \\ 0 & 1 & -2 & 0 & -1 & 0 & 1 & 0 \\ 0 & 2 & 0 & 1 & -1 & 1 & 0 & 0 \\ 0 & 4 & -4 & 1 & -5 & 0 & 0 & 1 \end{bmatrix}$$

```
linha 1 --> linha 1 + (-1)*linha 2
linha 3 --> linha 3 + (-2)*linha 2
linha 4 --> linha 4 + (-4)*linha 2
```

$$\begin{bmatrix} 1 & 0 & 3 & 1 & 2 & 0 & -1 & 0 \\ 0 & 1 & -2 & 0 & -1 & 0 & 1 & 0 \\ 0 & 0 & 4 & 1 & 1 & 1 & -2 & 0 \\ 0 & 0 & 4 & 1 & -1 & 0 & -4 & 1 \end{bmatrix}$$

```
3a. eliminação:
linha 3 --> (1/4)*linha 3
```

$$\begin{bmatrix} 1 & 0 & 3 & 1 & 2 & 0 & -1 & 0 \\ 0 & 1 & -2 & 0 & -1 & 0 & 1 & 0 \\ 0 & 0 & 1 & \frac{1}{4} & \frac{1}{4} & \frac{1}{4} & -\frac{1}{2} & 0 \\ 0 & 0 & 4 & 1 & -1 & 0 & -4 & 1 \end{bmatrix}$$

Cópia Digital

```
linha 1 --> linha 1 + (-3)*linha 3
linha 2 --> linha 2 + (2)*linha 3
linha 4 --> linha 4 + (-4)*linha 3
```

$$\begin{bmatrix} 1 & 0 & 0 & \frac{1}{4} & \frac{5}{4} & -\frac{3}{4} & \frac{1}{2} & 0 \\ 0 & 1 & 0 & \frac{1}{2} & -\frac{1}{2} & \frac{1}{2} & 0 & 0 \\ 0 & 0 & 1 & \frac{1}{4} & \frac{1}{4} & \frac{1}{4} & -\frac{1}{2} & 0 \\ 0 & 0 & 0 & 0 & -2 & -1 & -2 & 1 \end{bmatrix}$$

Logo, a matriz não tem inversa.

2.1.3. Vamos escalonar a matriz A

```
1a. eliminação:
linha 2 --> linha 2 + (-1)*linha 1
linha 3 --> linha 3 + (-1)*linha 1
```

$$\begin{bmatrix} 1 & 1 & 0 \\ 0 & -1 & 0 \\ 0 & 1 & a \end{bmatrix}$$

```
2a. eliminação:
linha 2 --> -1*linha 2
```

$$\begin{bmatrix} 1 & 1 & 0 \\ 0 & 1 & 0 \\ 0 & 1 & a \end{bmatrix}$$

```
linha 1 --> linha 1 + (-1)*linha 2
linha 3 --> linha 3 + (-1)*linha 2
```

$$\begin{bmatrix} 1 & 0 & 0 \\ 0 & 1 & 0 \\ 0 & 0 & a \end{bmatrix}$$

Logo, para valores de a diferentes de zero a matriz A tem inversa.

2.1.4.

$$(AB)^{-1} = B^{-1}A^{-1} = \begin{bmatrix} 11 & 19 \\ 7 & 0 \end{bmatrix}$$

Cópia Digital

2.1.5.

$$A^{-1}B = \begin{bmatrix} 19 \\ 23 \end{bmatrix}$$

2.1.6.

$$\begin{aligned} A^k &= PD^kP^{-1} \\ &= \begin{bmatrix} 1 & 1 \\ -2 & 2 \end{bmatrix} \begin{bmatrix} 3^k & 0 \\ 0 & (-1)^k \end{bmatrix} \begin{bmatrix} 1 & 1 \\ -2 & 2 \end{bmatrix}^{-1} \\ &= \begin{bmatrix} 3^k & (-1)^k \\ -2\,3^k & 2(-1)^k \end{bmatrix} \frac{1}{4} \begin{bmatrix} 2 & -1 \\ 2 & 1 \end{bmatrix} \\ &= \frac{1}{4} \begin{bmatrix} 2(3^k + (-1)^k) & (-1)^k - 3^k \\ 4((-1)^k - 3^k) & 2(3^k + (-1)^k) \end{bmatrix} \end{aligned}$$

2.1.7.

$$\begin{bmatrix} 1 & 2 & 3 & 1 & 0 & 0 \\ 2 & 1 & 2 & 0 & 1 & 0 \\ 0 & 1 & 2 & 0 & 0 & 1 \end{bmatrix}$$

```
1a. eliminação:
linha 2 --> linha 2 + (-2)*linha 1
```

$$\begin{bmatrix} 1 & 2 & 3 & 1 & 0 & 0 \\ 0 & -3 & -4 & -2 & 1 & 0 \\ 0 & 1 & 2 & 0 & 0 & 1 \end{bmatrix}$$

```
2a. eliminação:
linha 3<--> linha 2
```

$$\begin{bmatrix} 1 & 2 & 3 & 1 & 0 & 0 \\ 0 & 1 & 2 & 0 & 0 & 1 \\ 0 & -3 & -4 & -2 & 1 & 0 \end{bmatrix}$$

```
linha 1 --> linha 1 + (-2)*linha 2
linha 3 --> linha 3 + (3)*linha 2
```

Cópia Digital

$$\begin{bmatrix} 1 & 0 & -1 & 1 & 0 & -2 \\ 0 & 1 & 2 & 0 & 0 & 1 \\ 0 & 0 & 2 & -2 & 1 & 3 \end{bmatrix}$$

```
3a. eliminação:
linha 3 --> (1/2)*linha 3
```

$$\begin{bmatrix} 1 & 0 & -1 & 1 & 0 & -2 \\ 0 & 1 & 2 & 0 & 0 & 1 \\ 0 & 0 & 1 & -1 & \frac{1}{2} & \frac{3}{2} \end{bmatrix}$$

```
linha 1 --> linha 1 + (1)*linha 3
linha 2 --> linha 2 + (-2)*linha 3
```

$$\begin{bmatrix} 1 & 0 & 0 & 0 & \frac{1}{2} & -\frac{1}{2} \\ 0 & 1 & 0 & 2 & -1 & -2 \\ 0 & 0 & 1 & -1 & \frac{1}{2} & \frac{3}{2} \end{bmatrix}$$

$$E_1 = \begin{bmatrix} 1 & 0 & 0 \\ 2 & 1 & 0 \\ 0 & 0 & 1 \end{bmatrix}, E_2 = \begin{bmatrix} 1 & 0 & 0 \\ 0 & 0 & 1 \\ 0 & 1 & 0 \end{bmatrix}$$

$$E_3 = \begin{bmatrix} 1 & 2 & 0 \\ 0 & 1 & 0 \\ 0 & 0 & 1 \end{bmatrix}, E_4 = \begin{bmatrix} 1 & 0 & 0 \\ 0 & 1 & 0 \\ 0 & -3 & 1 \end{bmatrix}$$

$$E_5 = \begin{bmatrix} 1 & 0 & 0 \\ 0 & 1 & 0 \\ 0 & 0 & 2 \end{bmatrix}, E_6 = \begin{bmatrix} 1 & 0 & -1 \\ 0 & 1 & 0 \\ 0 & 0 & 1 \end{bmatrix}, E_7 = \begin{bmatrix} 1 & 0 & 0 \\ 0 & 1 & 2 \\ 0 & 0 & 1 \end{bmatrix}$$

são tais que $E_1E_2E_3E_4E_5E_6E_7 = A$.

2.1.8. (a)

$$A^2 = \begin{bmatrix} 0 & 0 & 6 \\ 0 & 0 & 0 \\ 0 & 0 & 0 \end{bmatrix}, \quad A^3 = \bar{0}$$

Cópia Digital

(b)

$$B^{-1} = (I_3 - A)^{-1} = I_3 + A + A^2 = \begin{bmatrix} 1 & 3 & 6 \\ 0 & 1 & 2 \\ 0 & 0 & 1 \end{bmatrix}$$

2.1.9.
```
>> menc=lerarq('menc1.txt'); key=lerarq('key.txt');
>> y=char2num(menc); M=char2num(key);
>> N=escalona([M,eye(3)])
>> N=N(:,6:10)
>> x=N*y;
>> num2char(x)
ans =
Desejo boa sorte a todos que estudam Álgebra Linear !
>> menc=lerarq('menc2.txt');
>> y=char2num(menc);
>> x=N*y;
>> num2char(x)
ans = Buda tinha este nome por que vivia setado!
```

Deve ser uma matriz com entradas entre 0 e 118 invertível de forma que a sua inversa seja uma matriz com entradas inteiras.

2.2. Determinantes (página 119)

2.2.1. $\det(A^2) = 9$; $\det(A^3) = -27$; $\det(A^{-1}) = -1/3$; $\det(A^t) = -3$.

2.2.2. $\det(A^t B^{-1}) = \det(A)/\det(B) = -2/3$.

2.2.3. (a)
$$\det\begin{bmatrix} a_{11} & a_{12} & a_{13}+a_{12} \\ a_{21} & a_{22} & a_{23}+a_{22} \\ a_{31} & a_{32} & a_{33}+a_{32} \end{bmatrix} =$$
$$\det\begin{bmatrix} a_{11} & a_{12} & a_{13} \\ a_{21} & a_{22} & a_{23} \\ a_{31} & a_{32} & a_{33} \end{bmatrix} +$$
$$\det\begin{bmatrix} a_{11} & a_{12} & a_{12} \\ a_{21} & a_{22} & a_{22} \\ a_{31} & a_{32} & a_{32} \end{bmatrix} = \det(A) + 0 = 3$$

(b)
$$\det\begin{bmatrix} a_{11}+a_{12} & a_{11}-a_{12} & a_{13} \\ a_{21}+a_{22} & a_{21}-a_{22} & a_{23} \\ a_{31}+a_{32} & a_{31}-a_{32} & a_{33} \end{bmatrix} =$$
$$\det\begin{bmatrix} a_{11} & a_{11} & a_{13} \\ a_{21} & a_{21} & a_{23} \\ a_{31} & a_{31} & a_{33} \end{bmatrix} +$$

Cópia Digital

$$\det\begin{bmatrix} a_{11} & -a_{12} & a_{13} \\ a_{21} & -a_{22} & a_{23} \\ a_{31} & -a_{32} & a_{33} \end{bmatrix} +$$
$$\det\begin{bmatrix} a_{12} & a_{11} & a_{13} \\ a_{22} & a_{21} & a_{23} \\ a_{32} & a_{31} & a_{33} \end{bmatrix} +$$
$$\det\begin{bmatrix} a_{12} & -a_{12} & a_{13} \\ a_{22} & -a_{22} & a_{23} \\ a_{32} & -a_{32} & a_{33} \end{bmatrix} = -2\det(A) = -6$$

2.2.4. (a) $\det\begin{bmatrix} e^{rt} & te^{rt} \\ re^{rt} & (1+rt)e^{rt} \end{bmatrix} =$
$e^{2rt}\det\begin{bmatrix} 1 & t \\ r & (1+rt) \end{bmatrix} = e^{2rt}$

(b) $\det\begin{bmatrix} \cos\beta t & \operatorname{sen}\beta t \\ \alpha\cos\beta t - \beta\operatorname{sen}\beta t & \alpha\operatorname{sen}\beta t + \beta\cos\beta t \end{bmatrix} = \alpha\det\begin{bmatrix} \cos\beta t & \operatorname{sen}\beta t \\ \cos\beta t & \operatorname{sen}\beta t \end{bmatrix} +$
$\beta\det\begin{bmatrix} \cos\beta t & \operatorname{sen}\beta t \\ -\operatorname{sen}\beta t & \cos\beta t \end{bmatrix} = \beta$

2.2.5. (a)
```
1a. eliminação:
linha 2 --> linha 2 + (-5)*linha 1
linha 3 --> linha 3 + (1)*linha 1
linha 4 --> linha 4 + (-2)*linha 1
```

$$\det(A) = \det\begin{bmatrix} 1 & -2 & 3 & 1 \\ 0 & 1 & -9 & -2 \\ 0 & 0 & -3 & -1 \\ 0 & 12 & 0 & -1 \end{bmatrix}$$

```
2a. eliminação:
linha 4 --> linha 4 + (-12)*linha 2
```

$$\det(A) = \det\begin{bmatrix} 1 & -2 & 3 & 1 \\ 0 & 1 & -9 & -2 \\ 0 & 0 & -3 & -1 \\ 0 & 0 & 108 & 23 \end{bmatrix}$$

```
3a. eliminação:
linha 3 --> -(1/3)*linha 3
```

$$\det(A) = -3\det\begin{bmatrix} 1 & -2 & 3 & 1 \\ 0 & 1 & -9 & -2 \\ 0 & 0 & 1 & \frac{1}{3} \\ 0 & 0 & 108 & 23 \end{bmatrix}$$

Cópia Digital

```
linha 4 --> linha 4 + (-108)*linha 3
```

$$\det(A) = -3\det\begin{bmatrix}1 & -2 & 3 & 1\\ 0 & 1 & -9 & -2\\ 0 & 0 & 1 & \frac{1}{3}\\ 0 & 0 & 0 & -13\end{bmatrix}$$

$$\det(A) = 39.$$

(b)
```
1a. eliminação:
linha 2<--> linha 1
```

$$\det(A) = -\det\begin{bmatrix}1 & 0 & 1 & 1\\ 2 & 1 & 3 & 1\\ 0 & 2 & 1 & 0\\ 0 & 1 & 2 & 3\end{bmatrix}$$

```
linha 2 --> linha 2 + (-2)*linha 1
```

$$\det(A) = -\det\begin{bmatrix}1 & 0 & 1 & 1\\ 0 & 1 & 1 & -1\\ 0 & 2 & 1 & 0\\ 0 & 1 & 2 & 3\end{bmatrix}$$

```
2a. eliminação:
linha 3 --> linha 3 + (-2)*linha 2
linha 4 --> linha 4 + (-1)*linha 2
```

$$\det(A) = -\det\begin{bmatrix}1 & 0 & 1 & 1\\ 0 & 1 & 1 & -1\\ 0 & 0 & -1 & 2\\ 0 & 0 & 1 & 4\end{bmatrix}$$

```
3a. eliminação:
linha 3 --> -1*linha 3
```

$$\det(A) = \det\begin{bmatrix}1 & 0 & 1 & 1\\ 0 & 1 & 1 & -1\\ 0 & 0 & 1 & -2\\ 0 & 0 & 1 & 4\end{bmatrix}$$

```
linha 4 --> linha 4 + (-1)*linha 3
```

$$\det(A) = \det\begin{bmatrix}1 & 0 & 1 & 1\\ 0 & 1 & 1 & -1\\ 0 & 0 & 1 & -2\\ 0 & 0 & 0 & 6\end{bmatrix}$$

$$\det(A) = 6.$$

Cópia Digital

2.2.6. (a) Expandindo em cofatores em relação a 1ª coluna.

$$\det\begin{bmatrix}-\lambda & 1 & 2\\ 0 & -\lambda & 3\\ 0 & 0 & -\lambda\end{bmatrix} = -\lambda^3 = 0 \iff \lambda = 0.$$

(b) Expandindo em cofatores em relação a 1ª linha.

$$\det\begin{bmatrix}1-\lambda & 0 & 0\\ -1 & 3-\lambda & 0\\ 3 & 2 & -\lambda-2\end{bmatrix}$$
$$= (-\lambda-2)\,(1-\lambda)\,(3-\lambda) = 0$$
$$\iff \lambda = 1 \text{ ou } \lambda = 3 \text{ ou } \lambda = -2.$$

(c) Expandindo em cofatores em relação a 1ª coluna.

$$\det\begin{bmatrix}2-\lambda & -2 & 3\\ 0 & 3-\lambda & -2\\ 0 & -1 & 2-\lambda\end{bmatrix}$$
$$= (2-\lambda)\det\begin{bmatrix}3-\lambda & -2\\ -1 & 2-\lambda\end{bmatrix}$$
$$= (2-\lambda)[(2-\lambda)(3-\lambda)-2] = (2-\lambda)(\lambda^2-5\lambda+4)$$
$$= -(\lambda-4)\,(\lambda-2)\,(\lambda-1) = 0$$
$$\iff \lambda = 2 \text{ ou } \lambda = 4 \text{ ou } \lambda = 1.$$

Cópia Digital

(d)

$$\det\begin{bmatrix} 2-\lambda & 2 & 3 \\ 1 & 2-\lambda & 1 \\ 2 & -2 & 1-\lambda \end{bmatrix}$$

$$= -\det\begin{bmatrix} 1 & 2-\lambda & 1 \\ 2-\lambda & 2 & 3 \\ 2 & -2 & 1-\lambda \end{bmatrix}$$

$$= -\det\begin{bmatrix} 1 & 2-\lambda & 1 \\ 0 & 2-(2-\lambda)^2 & 1+\lambda \\ 0 & -6+2\lambda & -(1+\lambda) \end{bmatrix}$$

$$= -\det\begin{bmatrix} 2-(2-\lambda)^2 & 1+\lambda \\ -6+2\lambda & -(1+\lambda) \end{bmatrix}$$

$$= -(1+\lambda)\det\begin{bmatrix} 2-(2-\lambda)^2 & 1 \\ -6+2\lambda & -1 \end{bmatrix}$$

$$= -(\lambda-4)\,(\lambda-2)\,(\lambda+1)$$

$$\det(A-\lambda I_3) = 0 \iff \lambda = 2 \text{ ou } \lambda = 4 \text{ ou } \lambda = -1.$$

2.2.7. $AX = \lambda X \iff AX = \lambda I_n X \iff (A-\lambda I_n)X = \bar{0}$

$(A-\lambda I_n)X = \bar{0}$ tem solução não trivial se, e somente se, $\det(A-\lambda I_n) = 0$.

(a) $\det\begin{bmatrix} 2-\lambda & 0 & 0 \\ 3 & -\lambda-1 & 0 \\ 0 & 4 & 3-\lambda \end{bmatrix} = 0 \iff \lambda = 2 \text{ ou } \lambda = 3 \text{ ou } \lambda = -1.$

(b)

$$\det\begin{bmatrix} 2-\lambda & 3 & 0 \\ 0 & 1-\lambda & 0 \\ 0 & 0 & 2-\lambda \end{bmatrix} = 0 \iff \lambda = 2 \text{ ou } \lambda = 1.$$

(c)

$$\det\begin{bmatrix} 1-\lambda & 2 & 3 & 4 \\ 0 & -\lambda-1 & 3 & 2 \\ 0 & 0 & 3-\lambda & 3 \\ 0 & 0 & 0 & 2-\lambda \end{bmatrix}$$

$$= (\lambda-3)\,(\lambda-2)\,(\lambda-1)\,(\lambda+1) = 0$$

$$\iff \lambda = 2 \text{ ou } \lambda = 3 \text{ ou } \lambda = -1 \text{ ou } \lambda = 1.$$

Cópia Digital

(d) $\det\begin{bmatrix} 2-\lambda & 2 & 3 & 4 \\ 0 & 2-\lambda & 3 & 2 \\ 0 & 0 & 1-\lambda & 1 \\ 0 & 0 & 0 & 1-\lambda \end{bmatrix} = (\lambda-2)^2(\lambda-1)^2 = 0 \iff \lambda = 2$ ou $\lambda = 1$.

2.2.8. (a) Para $\lambda = -1$:
$\mathbb{W}_{-1} = \{\begin{bmatrix} 0 \\ -\alpha \\ \alpha \end{bmatrix} | \alpha \in \mathbb{R}\}$.
Para $\lambda = 2$:
$\mathbb{W}_2 = \{\begin{bmatrix} -\alpha \\ -\alpha \\ 4\alpha \end{bmatrix} | \alpha \in \mathbb{R}\}$.
Para $\lambda = 3$:
$\mathbb{W}_3 = \{\begin{bmatrix} 0 \\ 0 \\ \alpha \end{bmatrix} | \alpha \in \mathbb{R}\}$.

(b) Para $\lambda = 1$:
$\mathbb{W}_1 = \{\begin{bmatrix} -3\alpha \\ \alpha \\ 0 \end{bmatrix} | \alpha \in \mathbb{R}\}$.
Para $\lambda = 2$:
$\mathbb{W}_2 = \{\begin{bmatrix} \alpha \\ 0 \\ \beta \end{bmatrix} | \alpha, \beta \in \mathbb{R}\}$.

(c) Para $\lambda = -1$:
$\mathbb{W}_{-1} = \{[\ -\alpha \quad \alpha \quad 0 \quad 0\ ]^t \mid \alpha \in \mathbb{R}\}$.
Para $\lambda = 1$:
$\mathbb{W}_1 = \{[\ \alpha \quad 0 \quad 0 \quad 0\ ]^t \mid \alpha \in \mathbb{R}\}$.
Para $\lambda = 2$:
$\mathbb{W}_2 = \{[\ -29\alpha \quad -7\alpha \quad -9\alpha \quad 3\alpha\ ]^t \mid \alpha \in \mathbb{R}\}$.
Para $\lambda = 3$:
$\mathbb{W}_3 = \{[\ 9\alpha \quad 3\alpha \quad 4\alpha \quad 0\ ]^t \mid \alpha \in \mathbb{R}\}$.

(d) Para $\lambda = 1$:
$\mathbb{W}_1 = \{[\ 3\alpha \quad -3\alpha \quad \alpha \quad 0\ ]^t \mid \alpha \in \mathbb{R}\}$.
Para $\lambda = 2$:
$\mathbb{W}_2 = \{[\ \alpha \quad 0 \quad 0 \quad 0\ ]^t \mid \alpha \in \mathbb{R}\}$.

2.2.9. (a) $AX = \lambda X \iff AX = \lambda I_4 X \iff (A - \lambda I_4)X = \bar{0}$
$(A - \lambda I_4)X = \bar{0}$ tem solução não trivial se, e somente se, $\det(A - \lambda I_4) = 0$.

Cópia Digital

$$\det(A-\lambda I_4) = \begin{bmatrix} -\lambda & 1 & -5 & -3 \\ 2 & -\lambda-2 & -4 & 0 \\ -1 & 2 & 4-\lambda & 0 \\ 2 & -4 & -4 & 2-\lambda \end{bmatrix}$$

```
1a. eliminação:
linha 3<--> linha 1
```

$$\det(A-\lambda I_4) = -\det \begin{bmatrix} -1 & 2 & 4-\lambda & 0 \\ 2 & -\lambda-2 & -4 & 0 \\ -\lambda & 1 & -5 & -3 \\ 2 & -4 & -4 & 2-\lambda \end{bmatrix}$$

```
linha 1 --> -linha 1
```

$$\det(A-\lambda I_4) = \det \begin{bmatrix} 1 & -2 & \lambda-4 & 0 \\ 2 & -\lambda-2 & -4 & 0 \\ -\lambda & 1 & -5 & -3 \\ 2 & -4 & -4 & 2-\lambda \end{bmatrix}$$

```
linha 2 --> linha 2 + (-2)*linha 1
linha 3 --> linha 3 + (lambda)*linha 1
linha 4 --> linha 4 + (-2)*linha 1
```

$$\det(A-\lambda I_4) = \det \begin{bmatrix} 1 & -2 & \lambda-4 & 0 \\ 0 & 2-\lambda & 4-2\lambda & 0 \\ 0 & 1-2\lambda & \lambda^2-4\lambda-5 & -3 \\ 0 & 0 & 4-2\lambda & 2-\lambda \end{bmatrix}$$

Expandindo-se em cofatores em relação a 1ª coluna obtemos

$$\det(A-\lambda I_4) = \det \begin{bmatrix} 2-\lambda & 4-2\lambda & 0 \\ 1-2\lambda & \lambda^2-4\lambda-5 & -3 \\ 0 & 4-2\lambda & 2-\lambda \end{bmatrix}$$

Expandindo-se em cofatores em relação a 1ª linha obtemos

Cópia Digital

$$
\begin{aligned}
&\det(A-\lambda I_4)\\
&\qquad = (2-\lambda)\det\begin{bmatrix}\lambda^2-4\lambda-5 & -3\\ 4-2\lambda & 2-\lambda\end{bmatrix}\\
&\qquad\quad -(4-2\lambda)\det\begin{bmatrix}1-2\lambda & -3\\ 0 & 2-\lambda\end{bmatrix}\\
&\qquad = (2-\lambda)\left(\det\begin{bmatrix}\lambda^2-4\lambda-5 & -3\\ 4-2\lambda & 2-\lambda\end{bmatrix}\right.\\
&\qquad\qquad \left.-2\det\begin{bmatrix}1-2\lambda & -3\\ 0 & 2-\lambda\end{bmatrix}\right)\\
&\qquad = (2-\lambda)^2\left(\det\begin{bmatrix}\lambda^2-4\lambda-5 & -3\\ 2 & 1\end{bmatrix}\right.\\
&\qquad\qquad \left.-2\det\begin{bmatrix}1-2\lambda & -3\\ 0 & 1\end{bmatrix}\right)\\
&\qquad\qquad = (2-\lambda)^2(\lambda^2-1) = (2-\lambda)^2(\lambda-1)(\lambda+1)
\end{aligned}
$$

Assim, $\det(A-\lambda I_4)=0$ se, e somente se, $\lambda=2$ ou $\lambda=1$ ou $\lambda=-1$.

(b) $AX=\lambda X \iff AX=\lambda I_4 X \iff (A-\lambda I_4)X=\bar{0}$

Para $\lambda=2$ temos que resolver o sistema $(A-2I_4)X=\bar{0}$. Para isso vamos escalonar a matriz do sistema

$$
A-2I_4=\begin{bmatrix}-2 & 1 & -5 & -3\\ 2 & -4 & -4 & 0\\ -1 & 2 & 2 & 0\\ 2 & -4 & -4 & 0\end{bmatrix}
$$

```
1a. eliminação:
linha 3<--> linha 1
```

$$
\begin{bmatrix}-1 & 2 & 2 & 0\\ 2 & -4 & -4 & 0\\ -2 & 1 & -5 & -3\\ 2 & -4 & -4 & 0\end{bmatrix}
$$

```
linha 1 --> -1*linha 1
```

$$
\begin{bmatrix}1 & -2 & -2 & 0\\ 2 & -4 & -4 & 0\\ -2 & 1 & -5 & -3\\ 2 & -4 & -4 & 0\end{bmatrix}
$$

Cópia Digital

```
linha 2 --> linha 2 + (-2)*linha 1
linha 3 --> linha 3 + (2)*linha 1
linha 4 --> linha 4 + (-2)*linha 1
```

$$\begin{bmatrix} 1 & -2 & -2 & 0 \\ 0 & 0 & 0 & 0 \\ 0 & -3 & -9 & -3 \\ 0 & 0 & 0 & 0 \end{bmatrix}$$

```
2a. eliminação:
linha 3<--> linha 2
```

$$\begin{bmatrix} 1 & -2 & -2 & 0 \\ 0 & -3 & -9 & -3 \\ 0 & 0 & 0 & 0 \\ 0 & 0 & 0 & 0 \end{bmatrix}$$

```
linha 2 --> -(1/3)*linha 2
```

$$\begin{bmatrix} 1 & -2 & -2 & 0 \\ 0 & 1 & 3 & 1 \\ 0 & 0 & 0 & 0 \\ 0 & 0 & 0 & 0 \end{bmatrix}$$

```
linha 1 --> linha 1 + (2)*linha 2
```

$$\begin{bmatrix} 1 & 0 & 4 & 2 \\ 0 & 1 & 3 & 1 \\ 0 & 0 & 0 & 0 \\ 0 & 0 & 0 & 0 \end{bmatrix}$$

Fazendo $w = \alpha$ e $z = \beta$, temos que $y = -\alpha - 3\beta$ e $x = -2\alpha - 4\beta$. Assim, a solução do sistema $AX = 2X$ é

$$X = \begin{bmatrix} x \\ y \\ z \\ w \end{bmatrix} = \begin{bmatrix} -2\alpha - 4\beta \\ -\alpha - 3\beta \\ \beta \\ \alpha \end{bmatrix}, \quad \alpha, \beta \in \mathbb{R}.$$

Para $\lambda = 1$ temos que resolver o sistema $(A - I_4)X = \bar{0}$. Para isso vamos escalonar a matriz do sistema

$$A - I_4 = \begin{bmatrix} -1 & 1 & -5 & -3 \\ 2 & -3 & -4 & 0 \\ -1 & 2 & 3 & 0 \\ 2 & -4 & -4 & 1 \end{bmatrix}$$

```
1a. eliminação:
linha 1 --> -1*linha 1
```

Cópia Digital

$$\begin{bmatrix} 1 & -1 & 5 & 3 \\ 2 & -3 & -4 & 0 \\ -1 & 2 & 3 & 0 \\ 2 & -4 & -4 & 1 \end{bmatrix}$$

```
linha 2 --> linha 2 + (-2)*linha 1
linha 3 --> linha 3 + (1)*linha 1
linha 4 --> linha 4 + (-2)*linha 1
```

$$\begin{bmatrix} 1 & -1 & 5 & 3 \\ 0 & -1 & -14 & -6 \\ 0 & 1 & 8 & 3 \\ 0 & -2 & -14 & -5 \end{bmatrix}$$

```
2a. eliminação:
linha 2 --> -1*linha 2
```

$$\begin{bmatrix} 1 & -1 & 5 & 3 \\ 0 & 1 & 14 & 6 \\ 0 & 1 & 8 & 3 \\ 0 & -2 & -14 & -5 \end{bmatrix}$$

```
linha 1 --> linha 1 + (1)*linha 2
linha 3 --> linha 3 + (-1)*linha 2
linha 4 --> linha 4 + (2)*linha 2
```

$$\begin{bmatrix} 1 & 0 & 19 & 9 \\ 0 & 1 & 14 & 6 \\ 0 & 0 & -6 & -3 \\ 0 & 0 & 14 & 7 \end{bmatrix}$$

```
3a. eliminação:
linha 3 --> -(1/6)*linha 3
```

$$\begin{bmatrix} 1 & 0 & 19 & 9 \\ 0 & 1 & 14 & 6 \\ 0 & 0 & 1 & \frac{1}{2} \\ 0 & 0 & 14 & 7 \end{bmatrix}$$

```
linha 1 --> linha 1 + (-19)*linha 3
linha 2 --> linha 2 + (-14)*linha 3
linha 4 --> linha 4 + (-14)*linha 3
```

Cópia Digital

$$\begin{bmatrix} 1 & 0 & 0 & -\frac{1}{2} \\ 0 & 1 & 0 & -1 \\ 0 & 0 & 1 & \frac{1}{2} \\ 0 & 0 & 0 & 0 \end{bmatrix}$$

Fazendo $w = 2\alpha$, temos $z = -\alpha, y = 2\alpha$ e $x = \alpha$. Assim, a solução geral do sistema $AX = X$ é

$$X = \begin{bmatrix} x \\ y \\ z \\ w \end{bmatrix} = \begin{bmatrix} \alpha \\ 2\alpha \\ -\alpha \\ 2\alpha \end{bmatrix}, \quad \alpha \in \mathbb{R}.$$

Para $\lambda = -1$ temos que resolver o sistema $(A + I_4)X = \bar{0}$. Para isso vamos escalonar a matriz do sistema

$$A + I_4 = \begin{bmatrix} 1 & 1 & -5 & -3 \\ 2 & -1 & -4 & 0 \\ -1 & 2 & 5 & 0 \\ 2 & -4 & -4 & 3 \end{bmatrix}$$

```
1a. eliminação:
linha 2 --> linha 2 + (-2)*linha 1
linha 3 --> linha 3 + (1)*linha 1
linha 4 --> linha 4 + (-2)*linha 1
```

$$\begin{bmatrix} 1 & 1 & -5 & -3 \\ 0 & -3 & 6 & 6 \\ 0 & 3 & 0 & -3 \\ 0 & -6 & 6 & 9 \end{bmatrix}$$

```
2a. eliminação:
linha 2 --> -(1/3)*linha 2
```

$$\begin{bmatrix} 1 & 1 & -5 & -3 \\ 0 & 1 & -2 & -2 \\ 0 & 3 & 0 & -3 \\ 0 & -6 & 6 & 9 \end{bmatrix}$$

```
linha 1 --> linha 1 + (-1)*linha 2
linha 3 --> linha 3 + (-3)*linha 2
linha 4 --> linha 4 + (6)*linha 2
```

$$\begin{bmatrix} 1 & 0 & -3 & -1 \\ 0 & 1 & -2 & -2 \\ 0 & 0 & 6 & 3 \\ 0 & 0 & -6 & -3 \end{bmatrix}$$

Cópia Digital

```
3a. eliminação:
linha 3 --> (1/6)*linha 3
```

$$\begin{bmatrix} 1 & 0 & -3 & -1 \\ 0 & 1 & -2 & -2 \\ 0 & 0 & 1 & \frac{1}{2} \\ 0 & 0 & -6 & -3 \end{bmatrix}$$

```
linha 1 --> linha 1 + (3)*linha 3
linha 2 --> linha 2 + (2)*linha 3
linha 4 --> linha 4 + (6)*linha 3
```

$$\begin{bmatrix} 1 & 0 & 0 & \frac{1}{2} \\ 0 & 1 & 0 & -1 \\ 0 & 0 & 1 & \frac{1}{2} \\ 0 & 0 & 0 & 0 \end{bmatrix}$$

Fazendo $w = 2\alpha$, temos $z = -\alpha, y = 2\alpha$ e $x = -\alpha$. Assim, a solução geral do sistema $AX = X$ é

$$X = \begin{bmatrix} x \\ y \\ z \\ w \end{bmatrix} = \begin{bmatrix} -\alpha \\ 2\alpha \\ -\alpha \\ 2\alpha \end{bmatrix}, \quad \alpha \in \mathbb{R}.$$

2.2.10. Concluímos que é muito raro encontrar matrizes invertíveis.

Cópia Digital

3.1. Soma de Vetores e Multiplicação por Escalar (página 154)

3.1.1. $\overrightarrow{AB}=\overrightarrow{OB}-\overrightarrow{OA}=(1,0)-(0,-2)=(1,2)$
$\overrightarrow{AC}=2(1,2)=(2,4)$
$\overrightarrow{OC}=\overrightarrow{OA}+\overrightarrow{AC}=(0,-2)-(2,4)=(2,2)$
$C=(2,2)$.

3.1.2. Os pontos $P_1=(0,1)$ e $P_2=(1,3)$ são pontos da reta. Assim, o vetor $V=\overrightarrow{P_1P_2}=(1,2)$ é paralelo a reta.

3.1.3. A inclinação da reta é $a=\frac{v_2}{v_1}=\frac{3}{2}$. Assim, uma equação da reta tem a forma $y=\frac{3}{2}x+b$. Substituindo-se $x=1$ e $y=2$ obtemos $b=\frac{1}{2}$. Uma equação para a reta é $y=\frac{3}{2}x+\frac{1}{2}$.

3.1.4. A equação $3X-2V=15(X-U)$ é equivalente a $3X-2V=15X-15U$. Somando-se $-15X+2V$ obtemos $-15X+3X=2V-15U$ ou $-12X=2V-15U$ multiplicando-se por $-\frac{1}{12}$ obtemos $X=\frac{5}{4}U-\frac{1}{6}V$.

3.1.5. Multiplicando-se a segunda equação por 2 e somando-se a primeira, obtemos $12X=3U+2V$ ou $X=\frac{1}{4}U+\frac{1}{6}V$. Substituindo-se X na primeira equação obtemos, $\frac{3}{2}U+V-2Y=U$ ou $2Y=\frac{1}{2}U+V$ ou $Y=\frac{1}{4}U+\frac{1}{2}V$.

3.1.6. $\overrightarrow{PQ}=V$
$\overrightarrow{PQ}=\overrightarrow{OQ}-\overrightarrow{OP}$
$\overrightarrow{OQ}=\overrightarrow{PQ}+\overrightarrow{OP}=(3,0,-3)+(2,3,-5)=(5,3,-8)$
$Q=(5,3,-8)$.

3.1.7. $\overrightarrow{MP}=\overrightarrow{OP}-\overrightarrow{OM}$
$\overrightarrow{OP'}=\overrightarrow{OM}-\overrightarrow{MP}=(1,4,-5)$
$P'=(1,4,-5)$.

3.1.8. (a) $\overrightarrow{OA}=(5,1,-3), \overrightarrow{OB}=(0,3,4), \overrightarrow{OC}=(0,3,-5)$
$\overrightarrow{AB}=\overrightarrow{OB}-\overrightarrow{OA}, \overrightarrow{AC}=\overrightarrow{OC}-\overrightarrow{OA}$,
$\overrightarrow{AB}=(-5,2,7), \overrightarrow{AC}=(-5,2,-2)$
Os pontos não são colineares, pois $\overrightarrow{AC}\neq\lambda\,\overrightarrow{AB}$.

Cópia Digital

(b) $\overrightarrow{OA}=(-1,1,3), \overrightarrow{OB}=(4,2,-3), \overrightarrow{OC}=(14,4,-15)$,
$\overrightarrow{AB}=\overrightarrow{OB}-\overrightarrow{OA}, \overrightarrow{AC}=\overrightarrow{OC}-\overrightarrow{OA}$,
$\overrightarrow{AB}=(5,1,-6), \overrightarrow{AC}=(15,3,-18)$
Os pontos são colineares, pois $\overrightarrow{AC}=3\,\overrightarrow{AB}$.

3.1.9. $\overrightarrow{OA}=(1,-2,-3), \overrightarrow{OB}=(-5,2,-1), \overrightarrow{OC}=(4,0,-1)$,
$\overrightarrow{DC}=\overrightarrow{OB}-\overrightarrow{OA}, \overrightarrow{OD}=\overrightarrow{OC}-\overrightarrow{DC}$
$\overrightarrow{DC}=(-6,4,2), \overrightarrow{OD}=(10,-4,-3)$
O ponto é $D=(10,-4,-3)$.

3.1.10. (a) A equação $xV+yW=U$ é equivalente ao sistema $\left\{\begin{array}{rcrcr} 9x & - & y & = & -4 \\ -12x & + & 7y & = & -6 \\ -6x & + & y & = & 2 \end{array}\right.$, cuja matriz aumentada é a matriz que tem colunas V, W e U.

$$\begin{bmatrix} 9 & -1 & -4 \\ -12 & 7 & -6 \\ -6 & 1 & 2 \end{bmatrix}$$

Escalonando obtemos

$$\begin{bmatrix} 1 & 0 & -\frac{2}{3} \\ 0 & 1 & -2 \\ 0 & 0 & 0 \end{bmatrix}$$

Assim, $U=-2/3V-2W$.

(b) Escalonando a matriz cujas colunas são V, W e U obtemos

$$\begin{bmatrix} 1 & 0 & -\frac{5}{3} \\ 0 & 1 & \frac{8}{3} \\ 0 & 0 & -\frac{20}{3} \end{bmatrix}$$

Assim, U não é combinação linear de V e W.

3.1.11. Para ser um paralelogramo um dos vetores $\overrightarrow{AB}$, $\overrightarrow{AC}$ e $\overrightarrow{AD}$ tem que ser igual à soma dos outros dois.

Cópia Digital

(a) $\overrightarrow{OA}= (4,-1,1), \overrightarrow{OB}= (9,-4,2)$;
$\overrightarrow{OC}= (4,3,4); \overrightarrow{OD}= (4,-21,-14)$;
$\overrightarrow{AC}=\overrightarrow{OC} - \overrightarrow{OA}= (0,4,3)$,
$\overrightarrow{AB}=\overrightarrow{OB} - \overrightarrow{OA}= (5,-3,1)$,
$\overrightarrow{AD}=\overrightarrow{OD} - \overrightarrow{OA}= (0,-20,-15)$
Não é um paralelogramo.

(b) Somente o vértice D é diferente.
$\overrightarrow{OD}= (9,0,5); \overrightarrow{AD}=\overrightarrow{OD} - \overrightarrow{OA}= (5,1,4)$
É um paralelogramo de vértices consecutivos A, B, D e C.

3.1.12. Resolvendo a equação vetorial $U = xV$ obtemos que

$$U = (6,-4,-2) = -\frac{2}{3}(-9,6,3) = -\frac{2}{3}V.$$

Fazendo o mesmo para $U = xW$ obtemos que não existe solução, logo somente os vetores U e V são paralelos.

3.1.13. (a) $M = \dfrac{A+C}{2} = (-2,-2,7/2)$,
$N = \dfrac{B+C}{2} = (-2,-5/2,3/2)$.

(b) $\overrightarrow{MN}= (0,-1/2,-2)$, $\overrightarrow{AB}= (0,-1,-4)$. Logo,

$$\overrightarrow{MN}= \frac{1}{2}\overrightarrow{AB}.$$

(c) $V =\overrightarrow{AB}= (0,-1,-4)$, $W =\overrightarrow{AC}= (2,-4,-1)$,
O ponto D é tal que $\overrightarrow{AD}= V + W = (-1,-5,-1)$
$\overrightarrow{AD}=\overrightarrow{OD} - \overrightarrow{OA}$.
Logo, $D =\overrightarrow{OD}=\overrightarrow{AD} + \overrightarrow{OA}= (-1,-5,-1)$.

3.2. Produto Escalar e Projeção Ortogonal (página 175)

Cópia Digital

3.2.1. Um ponto $P = (x, y)$ pertence a reta se, e somente se,

$$\overrightarrow{P_0P} \cdot N = 0.$$

ou seja, se, e somente se,

$$(x+1, y-1) \cdot (2,3) = 0$$

ou

$$2x + 3y - 1 = 0$$

3.2.2. Uma esfera de raio igual à 2. Se for no espaço é um cilindro de raio igual à 2, se for no plano é uma circunferência de raio igual à 2.

3.2.3. $Va = \frac{V+W}{||V+W||} = \left(\frac{3}{\sqrt{43}}, \quad \frac{3}{\sqrt{43}}, \quad -\frac{5}{\sqrt{43}} \right)$,
$Vb = \frac{V-W}{||V-W||} = \left(-\frac{1}{\sqrt{3}}, \quad \frac{1}{\sqrt{3}}, \quad -\frac{1}{\sqrt{3}} \right)$,
$Vc = \frac{2V-3W}{||2V-3W||} = \left(-\frac{4}{\sqrt{17}}, \quad \frac{1}{\sqrt{17}} \quad 0 \right)$

3.2.4. $V \cdot W = 3x + 11 = 0 \iff x = -11/3$.
Para $x = -11/3$, V e W são perpendiculares.

3.2.5. $V \cdot W = x^2 + 8$.
A equação $x^2 + 8$ não tem solução real. Logo, não existe x tal que os vetores $V = (x, 2, 4)$ e $W = (x, -2, 3)$ são perpendiculares.

3.2.6. $Va = (2,1,0); Wa = (0,1,-1); Vb = (1,1,1); Wb = (0,-2,-2); Vc = (3,3,0); Wc = (2,1,-2)$
$\cos(Va, Wa) = \frac{Va \cdot Wa}{||Va||||Wa||} = \frac{1}{10}\sqrt{5}\sqrt{2}$, $\cos(Vb, Wb) = \frac{Vb \cdot Wb}{||Vb||||Wb||} = -\frac{1}{3}\sqrt{3}\sqrt{2}$, $\cos(Vc, Wc) = \frac{Vc \cdot Wc}{||Vc||||Wc||} = \frac{1}{2}\sqrt{2}$.
Logo, o ângulo entre Va e Wa é $\arccos(\sqrt{10}/10)$ entre Vb e Wb é $\arccos(-\sqrt{6}/3)$ e entre Vc e Wc é $\arccos(\sqrt{2}/2) = \pi/4$.

3.2.7. $W = (-1, -3, 2); V = (0, 1, 3)$;
$W1 = \text{proj}_W V = \left(\frac{V \cdot W}{||W||^2} \right) W = (0, 3/10, 9/10), W2 = W - W1 = (-1, -33/10, 11/10)$

3.2.8. $V = (2, 2, 1); W = (6, 2, -3)$;
$X = \frac{V}{||V||} + \frac{W}{||W||} = (32/21, 20/21, -2/21)$
$U = \frac{X}{||X||} = \left(\frac{16}{357}\sqrt{17}\sqrt{21}, \quad \frac{10}{357}\sqrt{17}\sqrt{21}, \quad -\frac{1}{357}\sqrt{17}\sqrt{21} \right)$

3.3. Produtos Vetorial e Misto (página 199)

Cópia Digital

3.3.1. Os pontos são coplanares se, e somente se, $(\overrightarrow{AB} \times \overrightarrow{AC}) \cdot \overrightarrow{AD} = 0$.

(a) $\overrightarrow{AB} = (1,-1,1), \overrightarrow{AC} = (0,1,-1), \overrightarrow{AD} = (0,1,1)$,
$(\overrightarrow{AB} \times \overrightarrow{AC}) \cdot \overrightarrow{AD} = 2$.

(b) $\overrightarrow{AB} = (1,2,-2), \overrightarrow{AC} = (-2,2,-1), \overrightarrow{AD} = (8,-2,-1)$,
$(\overrightarrow{AB} \times \overrightarrow{AC}) \cdot \overrightarrow{AD} = 0$.

No item (a) os pontos **não** são coplanares e no item (b) eles são coplanares.

3.3.2. $\overrightarrow{AB} = (2,0,-3), \overrightarrow{AC} = (-1,2,-4), \overrightarrow{AD} = (-1,1,-5), (\overrightarrow{AB} \times \overrightarrow{AC}) \cdot \overrightarrow{AD} = -15$.
O volume do paralelepípedo é 15 unidades de vol.

3.3.3. A área do paralelogramo é $|| \overrightarrow{BA} \times \overrightarrow{BC} || = \sqrt{2}$ unidades de área.

3.3.4. A área do triângulo é $|| \overrightarrow{BA} \times \overrightarrow{BC} ||/2 = \sqrt{101}/2$ unidades de área.

3.3.5. $X = (x,y,z), V = (1,0,1), W = (2,2,-2)$.
$X \times V = (y, z-x, -y) = (2,2,-2)$ $||X||^2 = x^2 + y^2 + z^2 = 6$.
Resolvendo estas equações obtemos $x = -1, y = 2, z = 1$.
Logo, $X = (-1,2,1)$.

3.3.6. $X = (x,y,z), V = (1,1,0), W = (-1,0,1), U = (0,1,0)$
$X \cdot V = x + y = 0, X \cdot W = z - x = 0, ||X||^2 = x^2 + y^2 + z^2 = 3$,
Resolvendo estas equações obtemos $x = -1, y = 1, z = -1$ ou $x = 1, y = -1, z = 1$
Como $X \cdot U = y$ tem que ser maior que zero, então $X = (-1,1,-1)$.

3.3.7. $\overrightarrow{AB} \cdot \overrightarrow{AC} = 14, \overrightarrow{BA} \cdot \overrightarrow{BC} = 0, \overrightarrow{CA} \cdot \overrightarrow{CB} = 21$.
Portanto, o ângulo reto está no vértice B.

3.3.8. (a)

$$\begin{aligned} (xV + yW) \cdot V = x||V||^2 + yW \cdot V &= 20 \\ (xV + yW) \cdot W = xV \cdot W + y||W||^2 &= 5 \end{aligned}$$

Cópia Digital

$$\begin{aligned} 25x + 5y &= 20 \\ 5x + 4y &= 5 \end{aligned}$$

Resolvendo o sistema acima obtemos $x = 11/15$ e $y = 1/3$. Assim,

$$X = \frac{11}{15}V + \frac{1}{3}W.$$

(b)

$$\begin{aligned} (xV + yW) \times V &= yW \times V \\ (xV + yW) \cdot W &= xV \cdot W + y||W||^2 \end{aligned}$$

$$\begin{aligned} yW \times V &= \bar{0} \\ xV \cdot W + y||W||^2 = 5x + 4y &= 12 \end{aligned}$$

Resolvendo o sistema acima obtemos $x = 12/5$ e $y = 0$. Assim,

$$X = \frac{12}{5}V.$$

Cópia Digital

4.1. Equações do Plano (página 222)

4.1.1.

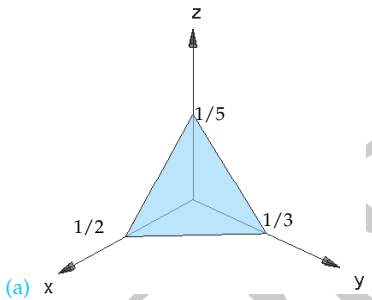

(a)

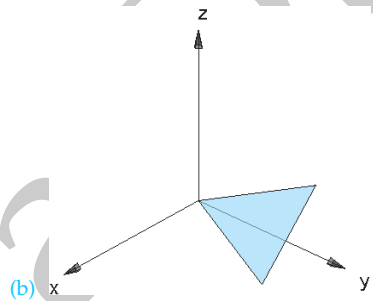

(b)

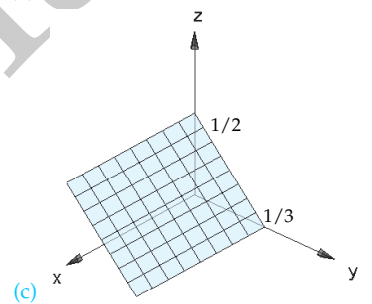

(c)

Cópia Digital

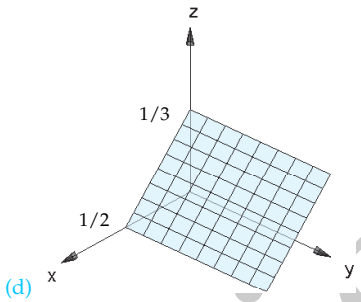

(d)

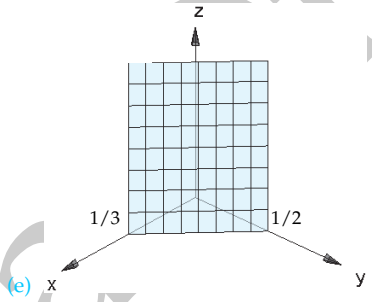

(e)

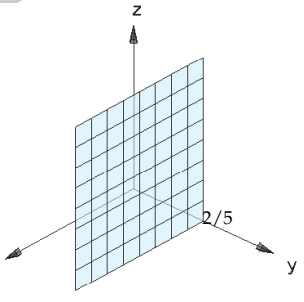

(f)

Cópia Digital

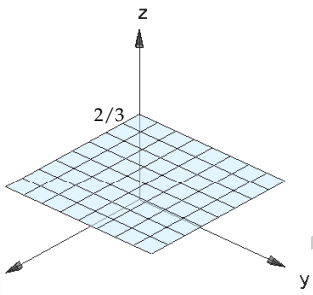

(g)

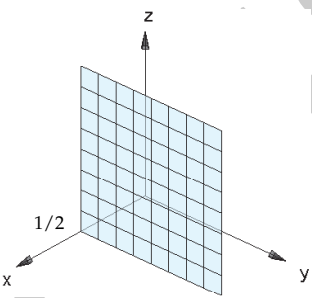

(h)

4.1.2. Como o novo plano é paralelo ao plano $2x - y + 5z - 3 = 0$, então o vetor $N = (2, -1, 5)$ é também vetor normal do plano procurado. Assim, a equação dele é $2x - y + 5z + d = 0$. Para determinar d substituímos o ponto $P = (1, -2, 1)$ na equação do plano:

$$9 + d = 0 \iff d = -9.$$

Assim, a equação do plano é $2x - y + 5z - 9 = 0$.

4.1.3. Os vetores normais dos outros planos, $N_1 = (1, 2, -3)$ e $N_2 = (2, -1, 4)$, são paralelos a ao plano procurado π. Assim, o produto vetorial $N_1 \times N_2$ é um vetor normal a π.

$$N_1 \times N_2 = (5, -10, -5).$$

Assim, a equação de π é $5x - 10y - 5z + d = 0$. Para determinar d substituímos o ponto $P = (2, 1, 0)$ na equação do plano:

$$0 = d.$$

Assim, a equação do plano π é $5x - 10y - 5z = 0$.

Cópia Digital

4.1.4. Como o plano procurado passa pelos pontos $P = (1,0,0)$ e $Q = (1,0,1)$ e é perpendicular ao plano $y - z = 0$, então os vetores $\overrightarrow{PQ} = (0,0,1)$ e o vetor normal do plano $y - z = 0$, $N_1 = (0,1,-1)$ são paralelos ao plano procurado π. Assim, o produto vetorial $\overrightarrow{PQ} \times N_1 = (-1,0,0)$ é um vetor normal a π. Assim, a equação de π é $-x + d = 0$. Para determinar d substituímos o ponto $P = (1,0,0)$ na equação do plano, obtendo que a equação de π é $-x + 1 = 0$.

4.1.5. O vetor $N = (-1,1,-1)$ é normal ao plano. A equação do plano é então $-x + y - z + d = 0$. Fazendo $z = 0$ nas equações dos planos π_1 e π_2 e resolvendo o sistema resultante, obtemos $x = 0$ e $y = 1$. Portanto, o ponto $P = (0,1,0)$ pertence a π_1 e a π_2. Substituindo-se o ponto $P = (0,1,0)$ na equação do plano $-x + y - z + d = 0$ obtemos que a equação procurada é $x - y + z + 1 = 0$.

4.1.6. Escalonando o sistema formado pelas equacões dos dois planos obtemos

$$(x,y,z) = (1/3 - 2/3\alpha, -1/3 + 5/3\alpha, \alpha), \quad \text{para } \alpha \in \mathbb{R}.$$

Os pontos $P = (1/3, -1/3, 0)$ e $Q = (-1/3, 4/3, 1)$ são pontos da interseção e são também, portanto, pontos do plano procurado π. Os vetores $\overrightarrow{AP}$ e $\overrightarrow{PQ}$ são paralelos a π. Assim, o produto vetorial $\overrightarrow{AP} \times \overrightarrow{PQ} = (-2,0,-4/3)$ é um vetor normal a π. Substituindo-se o ponto A, ou o ponto P ou o ponto Q na equação $-2x - 4/3z + d = 0$ obtemos a equação do plano $6x + 4z - 2 = 0$.

4.2. Equações da Reta (página 241)

4.2.1.

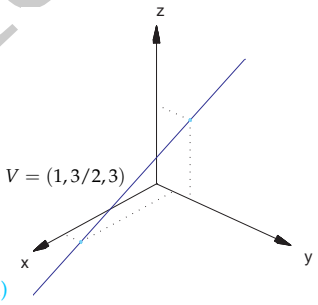

(a)

Cópia Digital

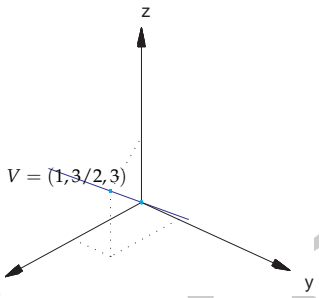

(b)

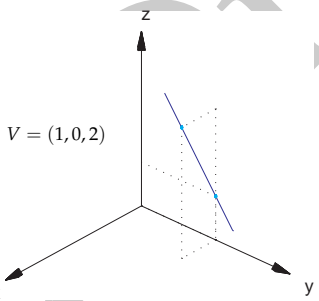

(c)

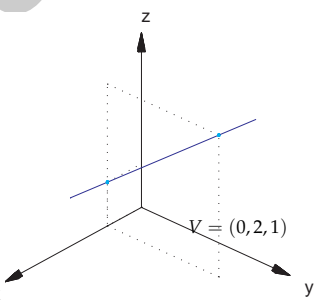

(d)

Cópia Digital

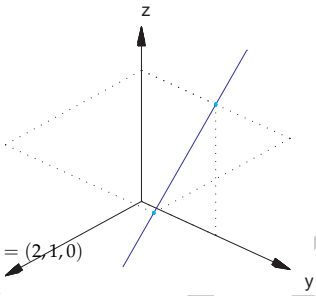

(e)

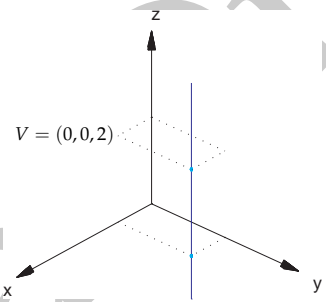

(f)

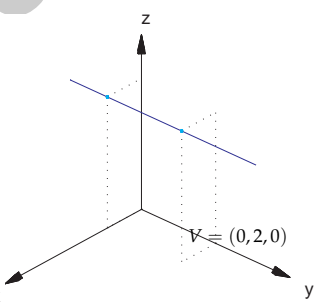

(g)

Cópia digital

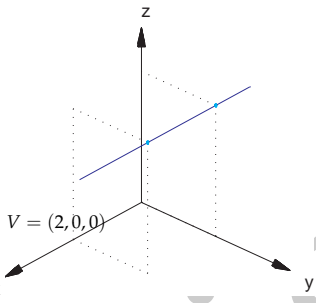

(h)

4.2.2. A equação da reta é $(x,y,z) = (t,2t,t)$. Substituindo-se o ponto da reta na equação do plano obtemos o valor de t:

$$2t + 2t + t - 5 = 0 \iff t = 1.$$

Substituindo-se este valor de t nas equações paramétricas da reta obtemos o ponto $P = (1,2,1)$.

4.2.3. Um ponto da reta r é da forma $P_r = (9t, 1+6t, -2+3t)$ e um ponto da reta s é da forma $P_s = (1+2s, 3+s, 1)$. As retas se cortam se existem t e s tais que $P_r = P_s$, ou seja, se o sistema seguinte tem solução

$$\begin{cases} 9t & = & 1+2s \\ 1+6t & = & 3+s \\ -2+3t & = & 1 \end{cases}$$

Escalonando a matriz do sistema:

$$\begin{bmatrix} 9 & -2 & 1 \\ 6 & -1 & 2 \\ 3 & 0 & 3 \end{bmatrix}$$

```
1a. eliminação:
linha 1 --> (1/9)*linha 1
```

$$\begin{bmatrix} 1 & -\frac{2}{9} & \frac{1}{9} \\ 6 & -1 & 2 \\ 3 & 0 & 3 \end{bmatrix}$$

Cópia Digital

```
linha 2 --> linha 2 + (-6)*linha 1
linha 3 --> linha 3 + (-3)*linha 1
```

$$\begin{bmatrix} 1 & -\frac{2}{9} & \frac{1}{9} \\ 0 & \frac{1}{3} & \frac{4}{3} \\ 0 & \frac{2}{3} & \frac{8}{3} \end{bmatrix}$$

```
2a. eliminação:
linha 2 --> 3*linha 2
```

$$\begin{bmatrix} 1 & -\frac{2}{9} & \frac{1}{9} \\ 0 & 1 & 4 \\ 0 & \frac{2}{3} & \frac{8}{3} \end{bmatrix}$$

```
linha 1 --> linha 1 + (2/9)*linha 2
linha 3 --> linha 3 + (-2/3)*linha 2
```

$$\begin{bmatrix} 1 & 0 & 1 \\ 0 & 1 & 4 \\ 0 & 0 & 0 \end{bmatrix}$$

Logo, a solução do sistema é $t = 1$ e $s = 4$. Substituindo-se ou $t = 1$ na equação da reta r ou $s = 4$ na equação da reta s obtemos o ponto da interseção $P = (9, 7, 1)$.

4.2.4. Os vetores diretores das retas, $V_1 = (2, 2, 1)$ e $V_2 = (1, 1, 1)$, são paralelos ao plano procurado π. Assim, o produto vetorial $V_1 \times V_2 = (1, -1, 0)$ é um vetor normal a π. Assim, a equação de π é $x - y + d = 0$. Para determinar d substituímos o ponto $P_1 = (2, 0, 0)$ da reta r na equação do plano:

$$2 + d = 0 \iff d = -2.$$

Assim, a equação do plano π é $x - y - 2 = 0$.

4.2.5. (a) Substituindo-se o ponto $P = (4, 1, -1)$ nas equações da reta r obtemos valores diferentes de t:

$$4 = 2 + t \iff t = 2,$$

$$1 = 4 - t \iff t = 3,$$

$$-1 = 1 + 2t \iff t = -1.$$

Logo não existe um valor de t tal que $P = (2 + t, 4 - t, 1 + 2t)$.

Cópia Digital

(b) O ponto $Q = (2,4,1)$ é um ponto do plano π procurado. Assim, π é paralelo aos vetores $\overrightarrow{PQ} = (-2,3,2)$ e o vetor diretor da reta r, $V = (1,-1,2)$. Logo, o produto vetorial $\overrightarrow{PQ} \times V = (8,6,-1)$ é um vetor normal ao plano π:

$$8x + 6y - z + d = 0$$

Substituindo-se o ponto P ou o ponto Q na equação de π obtemos que a equação do plano π é $8x + 6y - z - 39 = 0$.

4.2.6. (a) $N_1 = (1,2,-3)$, $N_2 = (1,-4,2)$.

$$V = N_1 \times N_2 = (-8,-5,-6).$$

Os planos se interceptam segundo uma reta cujo vetor diretor é $V = (-8,-5,-6)$.

(b) $N_1 = (2,-1,4)$, $N_2 = (4,-2,8)$.

$$V = N_1 \times N_2 = (0,0,0)$$

Os planos são paralelos.

(c) $N_1 = (1,-1,0)$, $N_2 = (1,0,1)$.

$$V = N_1 \times N_2 = (-1,-1,1)$$

Os planos se interceptam segundo uma reta cujo vetor diretor é $V = (-1,-1,1)$.

4.2.7. O vetor normal ao plano é um vetor diretor da reta procurada. Assim, as equações paramétricas de r são $(x,y,z) = (1+t, 2-t, 1+2t)$.

4.2.8. O vetor diretor da reta procurada é ortogonal ao mesmo tempo aos vetores normais dos dois planos, portanto o produto vetorial deles é um vetor diretor da reta procurada.

$$(2,3,1) \times (1,-1,1) = (4,-1,-5)$$

$(x,y,z) = (1+4t, -t, 1-5t)$.

4.2.9. Escalonando a matriz do sistema formado pelas equações dos dois planos:

$$\begin{bmatrix} 1 & 1 & -1 & 0 \\ 2 & -1 & 3 & 1 \end{bmatrix}$$

```
1a. eliminação:
linha 2 --> linha 2 + (-2)*linha 1
```

$$\begin{bmatrix} 1 & 1 & -1 & 0 \\ 0 & -3 & 5 & 1 \end{bmatrix}$$

Cópia Digital

```
2a. eliminação:
linha 2 --> -(1/3)*linha 2
```

$$\begin{bmatrix} 1 & 1 & -1 & 0 \\ 0 & 1 & -\frac{5}{3} & -\frac{1}{3} \end{bmatrix}$$

```
linha 1 --> linha 1 + (-1)*linha 2
```

$$\begin{bmatrix} 1 & 0 & \frac{2}{3} & \frac{1}{3} \\ 0 & 1 & -\frac{5}{3} & -\frac{1}{3} \end{bmatrix}$$

A reta interseção dos planos é $(x, y, z) = (1/3 - 2/3t, -1/3 + 5/3t, t)$. O vetor diretor $V = (-2/3, 5/3, 1)$ desta reta é paralelo ao plano procurado. O ponto $P = (1/3, -1/3, 0)$ é um ponto da reta e é também portanto um ponto do plano procurado π. O vetor $\overrightarrow{AP} = (-2/3, -1/3, 1)$ é também um vetor paralelo a π. Assim, o produto vetorial $\overrightarrow{AP} \times V = (-2, 0, -4/3)$ é um vetor normal a π. Substituindo-se o ponto A ou o ponto P na equação $-2x - 4/3z + d = 0$ obtemos a equação do plano $6x + 4z - 2 = 0$.

4.2.10. $\overrightarrow{BA} = (1, 0, 0), \overrightarrow{CD} = (2, 1, -3)$. $P_r = (t, 1, 0)$ é um ponto qualquer da reta r e $P_s = (-3 + 2s, 1 + s, -4 - 3s)$ é um ponto qualquer da reta s. Precisamos encontrar pontos P_r e P_s tais que $\overrightarrow{P_sP_r} = \alpha V$, ou seja, precisamos encontrar t e s tais que $(t - 2s + 3, -s, 3s + 4) = (\alpha, -5\alpha, -\alpha)$.

Escalonando o sistema obtido igualando-se as componentes:

$$\begin{bmatrix} 1 & -2 & -1 & -3 \\ 0 & -1 & 5 & 0 \\ 0 & 3 & 1 & -4 \end{bmatrix}$$

```
2a. eliminação:
linha 2 --> -1*linha 2
```

$$\begin{bmatrix} 1 & -2 & -1 & -3 \\ 0 & 1 & -5 & 0 \\ 0 & 3 & 1 & -4 \end{bmatrix}$$

```
linha 1 --> linha 1 + (2)*linha 2
linha 3 --> linha 3 + (-3)*linha 2
```

Cópia Digital

$$\begin{bmatrix} 1 & 0 & -11 & -3 \\ 0 & 1 & -5 & 0 \\ 0 & 0 & 16 & -4 \end{bmatrix}$$

```
3a. eliminação:
linha 3 --> (1/16)*linha 3
```

$$\begin{bmatrix} 1 & 0 & -11 & -3 \\ 0 & 1 & -5 & 0 \\ 0 & 0 & 1 & -\frac{1}{4} \end{bmatrix}$$

```
linha 1 --> linha 1 + (11)*linha 3
linha 2 --> linha 2 + (5)*linha 3
```

$$\begin{bmatrix} 1 & 0 & 0 & -\frac{23}{4} \\ 0 & 1 & 0 & -\frac{5}{4} \\ 0 & 0 & 1 & -\frac{1}{4} \end{bmatrix}$$

Encontramos que $t = -23/4$, $s = -5/4$ e $\alpha = -1/4$. Substituindo-se ou $t = -23/4$ em $P_r = (t, 1, 0)$ obtemos que a equação da reta é $(x, y, z) = (-23/4 + t, 1 - 5t, -t)$.

4.2.11. (a) $N_1 = (2, -1, 1)$; $N_2 = (1, 2, -1)$. Os planos se interceptam segundo uma reta que tem vetor diretor $V = N_1 \times N_2 = (-1, 3, 5)$.

(b) Escalonando a matriz

$$\begin{bmatrix} 2 & -1 & 1 & 0 \\ 1 & 2 & -1 & 1 \end{bmatrix}$$

```
1a. eliminação:
linha 2<--> linha 1
```

$$\begin{bmatrix} 1 & 2 & -1 & 1 \\ 2 & -1 & 1 & 0 \end{bmatrix}$$

```
linha 2 --> linha 2 + (-2)*linha 1
```

Cópia Digital

$$\begin{bmatrix} 1 & 2 & -1 & 1 \\ 0 & -5 & 3 & -2 \end{bmatrix}$$

```
2a. eliminação:
linha 2 --> -(1/5)*linha 2
```

$$\begin{bmatrix} 1 & 2 & -1 & 1 \\ 0 & 1 & -\frac{3}{5} & \frac{2}{5} \end{bmatrix}$$

```
linha 1 --> linha 1 + (-2)*linha 2
```

$$\begin{bmatrix} 1 & 0 & \frac{1}{5} & \frac{1}{5} \\ 0 & 1 & -\frac{3}{5} & \frac{2}{5} \end{bmatrix}$$

Um ponto qualquer da reta r é $P_r = (1/5 - t, 2/5 + 3t, 5t)$. Vamos determinar o valor de t tal que $\overrightarrow{AP_r}$ seja perpendicular ao vetor diretor da reta r.

```
>> syms t
>> Pr=[1/5-t,2/5+3*t,5*t];A=[1,0,1];
>> APr=Pr-A
APr = [  -4/5-t, 2/5+3*t,   5*t-1]
>> expr=pe(APr,[-1,3,5])
expr = -3+35*t
>> t=solve(expr)
t = 3/35
```

Substituindo-se $t = 3/35$ em $\overrightarrow{AP_r} = (-4/5 - t, 2/5 + 3t, 5t - 1)$, obtemos o vetor diretor da reta procurada e assim a equação da reta é $(x, y, z) = (1 - (31/35)t, (23/35)t, 1 - (4/7)t)$.

4.2.12. $V_1 = (1, 2, -3)$; $P_1 = (0, 0, 0)$; $V_2 = (2, 4, -6)$; $P_2 = (0, 1, 2)$; $V_1 \times V_2 = (0, 0, 0)$ $X = (x, y, z)$;

$$\det \begin{bmatrix} \overrightarrow{P_1X} \\ V1 \\ \overrightarrow{P_1P_2} \end{bmatrix} = \det \begin{bmatrix} x & y & z \\ 1 & 2 & -3 \\ 0 & 1 & 2 \end{bmatrix} = 7x - 2y + z$$

Como o produto vetorial de V_1 e V_2 (os dois vetores diretores das retas) é igual ao vetor nulo, então as retas são paralelas. Neste caso, os vetores V_1 e $\overrightarrow{P_1P_2}$ são não colineares e paralelos ao plano procurado. Assim, $7x - 2y + z = 0$ é a equação do plano.

Cópia Digital

4.2.13. (a) $N_1 = (1,2,-3); N_2 = (1,-4,2);$

$$V = N_1 \times N2 = (-8,-5,-6)$$

Os planos se interceptam segundo uma reta cujo vetor diretor é $V = (-8,-5,-6)$. Fazendo $y = 0$ nas equações obtemos um sistema de duas equações e duas incógnitas cuja solução é $x = 1, z = -1$. Assim, $P_0 = (1,0,-1)$ é um ponto da reta e as equações paramétricas da reta são

$$\begin{cases} x &= 1-8t \\ y &= -5t, \\ z &= -1-6t \end{cases} \quad \text{para } t \in \mathbb{R}$$

(b) $N_1 = (1,-1,0); N_2 = (1,0,1);$ Os planos se interceptam segundo uma reta cujo vetor diretor é $V = N_1 \times N_2 = (-1,-1,1)$. Claramente $P_0 = (0,0,0)$ é um ponto da reta e as equações paramétricas da reta são

$$\begin{cases} x &= -t \\ y &= -t, \\ z &= t \end{cases} \quad \text{para } t \in \mathbb{R}$$

4.2.14. (a)

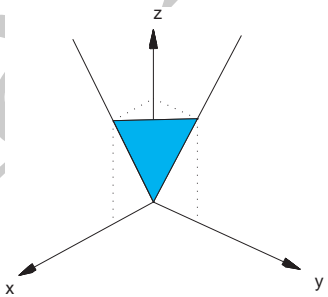

$$r: \ (x,y,z) = t(0,1,2)$$

$$s: \ (x,y,z) = t(1,0,2)$$

$$t: \ (x,y,z) = (0,1,2) + s(1,-1,0)$$

(b) $A = (0,0,2)$, $B = (0,1,2)$ e $C = (1,0,2)$.

$$\text{vol} = \tfrac{1}{6}|\overrightarrow{OA} \cdot (\overrightarrow{OB} \times \overrightarrow{OC})|$$
$$= |\det \begin{bmatrix} 0 & 0 & 2 \\ 0 & 1 & 2 \\ 1 & 0 & 2 \end{bmatrix}| = \tfrac{2}{6} = \tfrac{1}{3}.$$

Cópia Digital

(c) area $= \frac{1}{2}|| \overrightarrow{OB} \times \overrightarrow{OC} || = \frac{1}{2}||(2,2,-1)|| = \frac{3}{2}$

(d) A reta perpendicular ao plano π que passa por A é

$$(x,y,z) = (0,0,2) + t(2,2,-1) = (2t, 2t, 2-t).$$

A interseção desta reta com o plano π é obtida substituindo-se um ponto da reta na equação do plano:

$$4t + 4t - (2-t) = 0 \iff t = 2/9.$$

Logo, $P = (4/9, 4/9, 16/9)$ e

$$h = || \overrightarrow{AP} || = ||(4/9, 4/9, -2/9)|| = \frac{2}{9}||(2,2,-1)|| = \frac{2}{3}.$$

4.2.15. (a) Um ponto qualquer da reta r_1 é descrito por $P_{r_1} = (-1+t, 2+3t, 4t)$ e um ponto qualquer da reta r_2 é da forma $P_{r_2} = (-1+s, 1+2s, -2+3s)$. Aqui é necessário o uso de um parâmetro diferente para a reta r_2. O vetor

$$\overrightarrow{P_{r_1}P_{r_2}} = (s-t, -1+2s-3t, -2+3s-4t)$$

"liga" um ponto qualquer de r_1 a um ponto qualquer de r_2. Vamos determinar t e s tais que o vetor $\overrightarrow{P_{r_1}P_{r_2}}$ seja perpendicular ao vetor diretor $V_1 = (1,3,4)$ de r_1 e ao vetor diretor $V_2 = (1,2,3)$ de r_2, ou seja, temos que resolver o sistema

$$\begin{cases} \overrightarrow{P_{r_1}P_{r_2}} \cdot V_1 &= -11 + 19s - 26t &= 0 \\ \overrightarrow{P_{r_1}P_{r_2}} \cdot V_2 &= -8 + 14s - 19t &= 0 \end{cases}$$

A solução deste sistema é $t = -2/3$, $s = -1/3$. Logo $P_{r_1} = (-5/3, 0, -8/3)$, $P_{r_2} = (-4/3, 1/3, -3)$, $\overrightarrow{P_{r_1}P_{r_2}} = (1/3, 1/3, -1/3)$ e $V_3 = (1,1,-1)$ é um vetor diretor da reta procurada. Assim as equações paramétricas da reta procurada são

$$r_3 : \begin{cases} x &= -5/3 + t \\ y &= t, \\ z &= -8/3 - t \end{cases} \quad \text{para } t \in \mathbb{R}.$$

(b) Um ponto qualquer da reta r_1 é descrito por $P_{r_1} = (-1+t, 2+3t, 4t)$ e um ponto qualquer da reta r_2 é da forma $P_{r_2} = (s, 4+2s, 3+3s)$. Aqui é necessário o uso de um parâmetro diferente para a reta r_2. O vetor

$$\overrightarrow{P_{r_1}P_{r_2}} = (1+s-t, 2+2s-3t, 3+3s-4t)$$

Cópia Digital

"liga" um ponto qualquer de r_1 a um ponto qualquer de r_2. Vamos determinar t e s tais que o vetor $\overrightarrow{P_{r_1}P_{r_2}}$ seja perpendicular ao vetor diretor $V_1 = (1,3,4)$ de r_1 e ao vetor diretor $V_2 = (1,2,3)$ de r_2, ou seja, temos que resolver o sistema

$$\left\{\begin{array}{lclcl} \overrightarrow{P_{r_1}P_{r_2}} \cdot V_1 & = & 19 + 19s - 26t & = & 0 \\ \overrightarrow{P_{r_1}P_{r_2}} \cdot V_2 & = & 14 + 14s - 19t & = & 0 \end{array}\right.$$

A solução deste sistema é $t = 0$, $s = -1$. Logo $P_{r_1} = (-1,2,0)$, $P_{r_2} = (-1,2,0)$ e $\overrightarrow{P_{r_1}P_{r_2}} = (0,0,0)$. Neste caso o vetor $\overrightarrow{P_{r_1}P_{r_2}}$ não pode ser o vetor diretor da reta procurada. Vamos tomar como vetor diretor da reta procurada o vetor $V_3 = V_1 \times V_2 = (1,1,-1)$.
Assim, as equações paramétricas da reta procurada são

$$r_3 : \left\{\begin{array}{lcl} x & = & -1 + t \\ y & = & 2 + t, \\ z & = & -t \end{array}\right. \quad \text{para } t \in \mathbb{R}.$$

4.3. Ângulos e Distâncias (página 271)

4.3.1.
```
>> V=[1,3,2];W=[2,-1,1];U=[1,-2,0];
>> N=pv(W,U), projecao=(pe(V,N)/pe(N,N))*N
N = 2    1    -3  projecao = -1/7  -1/14   3/14
```

4.3.2.
```
>> N1=[2,-1,1]; N2=[1,-2,1];
>> costh=pe(N1,N2)/(no(N1)*no(N2))
costh =  5/6
>> acos(5/6)*180/pi
ans = 33.5573
```
O ângulo é $\arccos(5/6) \approx 33,5^{\circ}$.

4.3.3.
```
>> A=[1,1,1];B=[1,0,1];C=[1,1,0];
>> P=[0,0,1];Q=[0,0,0];V=[1,1,0];
>> N1=pv(B-A,C-A), N2=pv(Q-P,V),...
>> costh=pe(N1,N2)/(no(N1)*no(N2))
N1 = 1     0     0,  N2 = 1     -1     0,
costh = 1/2*2^(1/2)
```
O ângulo é $\arccos(\sqrt{2}/2) = 45^{\circ}$.

4.3.4. O vetor diretor da reta procurada $V = (a,b,c)$ faz ângulo de 45° com o vetor $\vec{i}$ e 60° com o vetor $\vec{j}$. Podemos fixar arbitrariamente a norma do vetor V. Por exemplo, podemos tomar o vetor V com norma igual à 2.

$$V = (a,b,c)$$

Cópia Digital

$$||V||^2 = a^2 + b^2 + c^2 = 4$$

$$\frac{|V \cdot \vec{i}}{||V||} = \cos 45^\circ = \frac{\sqrt{2}}{2}, \quad \Rightarrow \quad |a| = 1$$

$$\frac{|V \cdot \vec{j}}{||V||} = \cos 60^\circ = \frac{1}{2}, \quad \Rightarrow \quad |b| = 1$$

Substituindo-se estes valores em $a^2 + b^2 + c^2 = 4$:

$$2 + 1 + c^2 = 4, \quad \Rightarrow \quad |c| = 1$$

Assim, existem aparentemente, oito retas que passam pelo ponto $P = (1, -2, 3)$ e fazem ângulo de 45º com o eixo x e 60º com o eixo y. Elas são $(x, y, z) = (1, -2, 3) + t(\pm\sqrt{2}, \pm 1, \pm 1)$. Na verdade existem quatro retas (distintas), pois um vetor diretor e o seu simétrico determinam a mesma reta. Elas são $(x, y, z) = (1, -2, 3) + t(\sqrt{2}, \pm 1, \pm 1)$.

4.3.5.
```
>> syms t, A=[1,1,0]; V=[0,1,-1]; Pr=[0,t,-t];
>> PrA=A-Pr, expr1=pe(PrA,V)
PrA = [1, 1-t, t] expr1 = 1-2*t
expr2 = 2*(1-t+t^2)^(1/2)
>> expr2=no(PrA)*no(V)
>> solve((expr1/expr2)^2-1/4)
[0][1]
>> B=subs(Pr,t,0), C=subs(Pr,t,1)
B = [0, 0, 0]  C = [0, 1, -1]
```

4.3.6.
```
>> A=[1,0,0]; B=[0,1,0]; C=[1,0,1]; O=[0,0,0];
>> N=B-A
-1     2     0
>> dist=abs(pe(N,C-O))/no(N)
dist =1/2^(1/2)
```

A distância é igual à $1/\sqrt{2}$.

4.3.7. (a)
```
>> syms t s
>> A=[1,0,0]; B=[0,2,0]; V2=[1,2,3]; P2=[2,3,4];
>> Pr1=A+t*(B-A), Pr2=P2+s*V2
Pr1 = [1-t, 2*t, 0]  Pr2 = [2+s, 3+2*s, 4+3*s]
```

$P_{r_2} = (1 - t, 2t, 0)$ é um ponto qualquer da reta r_1 e $P_{r_2} = (2 + s, 3 + 2s, 4 + 3s)$ é um ponto qualquer da reta r_2. Devemos determinar t e s tais que o vetor $\overrightarrow{P_{r_1} P_{r_2}}$ seja perpendicular aos vetores diretores de r_1 e de r_2.

Cópia Digital

```
>> Pr1Pr2=Pr2-Pr1
Pr1Pr2 = [1+s+t, 3+2*s-2*t, 4+3*s]
>> expr1=pe(Pr1Pr2,B-A), expr2=pe(Pr1Pr2,V2)
expr1 = 5+3*s-5*t  expr2 = 19+14*s-3*t
>> S=solve('5+3*s-5*t','19+14*s-3*t')
>> S.t, S.s
t = 13/61, s = -80/61
>> Pr10=subs(Pr1,t,13/61),
Pr10 = [48/61, 26/61, 0]
>> Pr20=subs(Pr2,s,-80/61)
Pr20 = [42/61, 23/61, 4/61]
>> V=Pr20-Pr10, expr=Pr10+t*V
V = [-6/61, -3/61, 4/61]
expr = [48/61-6/61*t, 26/61-3/61*t, 4/61*t]
```

A equação da reta é $(x, y, z) = (48/61 - (6/61)t, 26/61 - (3/61)t, (4/61)t)$.

(b) A distância entre r_1 e r_2 é igual à norma do vetor $\overrightarrow{P_{r_1}P_{r_2}} = (-6/61, -3/61, 4/61)$ que é igual à $1/\sqrt{61}$.

4.3.8.

```
>> A=[0,2,1]; Pr=[t,2-t,-2+2*t];
>> APr=Pr-A, dist=no(APr)
APr = [t, -t, -3+2*t]
dist = 3^(1/2)*(2*t^2+3-4*t)^(1/2)
>> solve(dist^2-3)
[1][1]
>> P=subs(Pr,t,1)
P = [1, 1, 0]
```

A distância de A até a reta r é igual à $\sqrt{3}$.

4.3.9.

```
>> syms t
>> A=[1,1,1]; B=[0,0,1]; Pr=[1+t,t,t];
>> APr=Pr-A, BPr=Pr-B
APr = [t, -1+t, -1+t] BPr = [1+t, t, -1+t]
>> dist1q=pe(APr,APr), dist2q=pe(BPr,BPr)
dist1q = 3*t^2+2-4*t  dist2q = 2+3*t^2
>> solve(dist1q-dist2q)
t=0
>> subs(Pr,t,0)
[1, 0, 0]
```

O ponto $P = (1, 0, 0)$ é equidistante de A e B.

4.3.10.

```
>> A=[1,-1,2]; B=[4,3,1]; X=[x,y,z];
>> AX=X-A, BX=X-B,
AX = [x-1, y+1, z-2] BX = [x-4, y-3, z-1]
>> dist1q=pe(AX,AX), dist2q=pe(BX,BX)
dist1q = x^2-2*x+6+y^2+2*y+z^2-4*z
dist2q = x^2-8*x+26+y^2-6*y+z^2-2*z
```

Cópia Digital

```
>> expr=dist1q-dist2q
expr = 6*x-20+8*y-2*z
```

A equação do lugar geométrico é $6x + 8y - 2z - 20 = 0$. Este plano passa pelo ponto médio de AB, pois o ponto médio de AB é $M = \overrightarrow{OM} = 1/2(\overrightarrow{OA} + \overrightarrow{OB})$ (Exercício 1.18 na página 159) satisfaz a equação do plano. O plano é perpendicular ao segmento AB, pois $N = (6, 8, -2)$ é paralelo a $\overrightarrow{AB} = (3, 4, -1)$.

4.3.11.

```
>> syms x y z d
>> expr1=2*x+2*y+2*z+d;
>> P1=[0,0,-d/2]; N=[2,2,2]; P=[1,1,1];
>> expr2=abs(pe(P-P1,N))/no(N)
```

expr2 $= 1/6\ |6 + d|\ \sqrt{3}$

```
>> solve(expr2-sqrt(3),d)
ans = [   0][ -12]
```

Os planos $2x + 2y + 2z = 0$ e $2x + 2y + 2z - 12 = 0$ satisfazem as condições do exercício.

4.3.12.

```
>> N2=[1,-2,2];N3=[3,-5,7];
>> V=pv(N2,N3)
V =    -4    -1     1
```

$$N = (a, b, c),\ N_1 = (1, 0, 1)$$

$$\left\{\begin{array}{lcl} \frac{|N\cdot N_1|}{||N||||N_1||} & = & \cos(\pi/3) \\ ||N||^2 & = & 2 \\ N\cdot V & = & 0 \end{array}\right. \Rightarrow \left\{\begin{array}{lcl} \frac{|a+c|}{\sqrt{a^2+b^2+c^2}} & = & \frac{1}{2} \\ a^2+b^2+c^2 & = & 2 \\ -4a-b+c & = & 0 \end{array}\right.$$

Da 1a. equação (usando a 2a. equação) segue que

$$|a + c| = 1 \ \Rightarrow\ c = \pm 1 - a.$$

Da 3a. equação

$$b = c - 4a = \pm 1 - 5a,$$

Substituindo-se os valores de b e c encontrados na 2a. equação:

$$a^2 + (\pm 1 - 5a)^2 + (\pm 1 - a)^2 = 2,$$

$$27a^2 = \pm 12a,\ \Rightarrow\ a = 0 \ \text{ ou } \ a = \pm 4/9.$$

$$N = (0, 1, 1) \ \text{ ou } \ N = (4/9, -11/9, 5/9)$$

Os planos $y + z = 0$ e $4x - 11y + 5z = 0$ satisfazem as condições do exercício

Cópia Digital

4.3.13. (a) $N \cdot V_r = (1,1,1) \cdot (1,-1,0) = 0$

(b) Tomando $P_\pi = (0,0,0)$ e $P_r = (1,0,1)$:

$$\mathrm{d}(r,\pi) = \frac{|\overrightarrow{P_r P_\pi} \cdot N|}{||N||} = \frac{|(1,0,1)\cdot(1,1,1)|}{\sqrt{3}} = \frac{2}{\sqrt{3}}$$

(c) Não. Pois se s é uma reta reversa à r contida em π, então

$$\mathrm{d}(r,s) = \mathrm{d}(r,\pi) = \frac{2}{\sqrt{3}} < 2.$$

4.3.14. (a) $\overrightarrow{AB} = (-7/3, 7/2, 0)$

$\overrightarrow{AC} = (-7/3, -2, 11/6)$

$\overrightarrow{AB} \times \overrightarrow{AC} = (77/12, 77/18, 77/6)$

$N_1 = (36/77)\ \overrightarrow{AB} \times \overrightarrow{AC} = (3,2,6)$

A equação do plano é $3x + 2y + 6z - 6 = 0$

(b) $\overrightarrow{DE} = (5/2, -5, 11)$

$\overrightarrow{DE} \times \vec{k} = (-5, -5/2, 0)$

$N_2 = -(2/5)\ \overrightarrow{DE} \times \vec{k} = (2,1,0)$

A equação do plano é $2x + y - 2 = 0$

(c) $\begin{bmatrix} 3 & 2 & 6 & 6 \\ 2 & 1 & 0 & 2 \end{bmatrix} \sim \begin{bmatrix} 1 & 2/3 & 2 & 2 \\ 2 & 1 & 0 & 2 \end{bmatrix} \sim \begin{bmatrix} 1 & 2/3 & 2 & 2 \\ 0 & -1/3 & -4 & -2 \end{bmatrix} \sim \begin{bmatrix} 1 & 2/3 & 2 & 2 \\ 0 & 1 & 12 & 6 \end{bmatrix} \sim \begin{bmatrix} 1 & 0 & -6 & -2 \\ 0 & 1 & 12 & 6 \end{bmatrix}$

As equações paramétricas da reta são $(x,y,z) = (-2+6t, 6-12t, t)$.

Cópia Digital

(d)

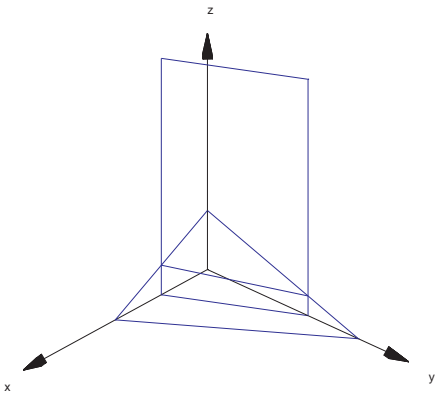

(e) $\cos(\pi_1, \pi_2) = \frac{|N_1 \cdot N_2|}{||N_1||||N_2||} = \frac{8}{7\sqrt{5}}$

(f) $\overrightarrow{OP} = \text{proj}_{N_1} \overrightarrow{OA} = \frac{N_1 \cdot \overrightarrow{OA}}{||N_1||^2} N_1 = \frac{6}{49}(3, 2, 6)$

(g) $\text{area} = ||\overrightarrow{AB} \times \overrightarrow{AC}||/2 = ||(77/12, 77/18, 77/6)||/2 = \frac{77}{72}||(3, 2, 6)|| = \frac{539}{72}$

Cópia Digital

5.1. Independência Linear (página 306)

5.1.1. Podemos resolver os quatro sistemas de uma única vez. Para isso vamos escalonar a matriz aumentada

$$\begin{bmatrix} 5 & 0 & -10 & 10 & 10 & -2 & -1 \\ -3 & 4 & 18 & -2 & 2 & -1 & 2 \\ 1 & 3 & 7 & 5 & 8 & 1 & 3 \end{bmatrix}$$

```
1a. eliminação:
linha 3<--> linha 1
```

$$\begin{bmatrix} 1 & 3 & 7 & 5 & 8 & 1 & 3 \\ -3 & 4 & 18 & -2 & 2 & -1 & 2 \\ 5 & 0 & -10 & 10 & 10 & -2 & -1 \end{bmatrix}$$

```
linha 2 --> linha 2 + (3)*linha 1
linha 3 --> linha 3 + (-5)*linha 1
```

$$\begin{bmatrix} 1 & 3 & 7 & 5 & 8 & 1 & 3 \\ 0 & 13 & 39 & 13 & 26 & 2 & 11 \\ 0 & -15 & -45 & -15 & -30 & -7 & -16 \end{bmatrix}$$

```
2a. eliminação:
linha 2 --> (1/13)*linha 2
```

$$\begin{bmatrix} 1 & 3 & 7 & 5 & 8 & 1 & 3 \\ 0 & 1 & 3 & 1 & 2 & \frac{2}{13} & \frac{11}{13} \\ 0 & -15 & -45 & -15 & -30 & -7 & -16 \end{bmatrix}$$

```
linha 1 --> linha 1 + (-3)*linha 2
linha 3 --> linha 3 + (15)*linha 2
```

$$\begin{bmatrix} 1 & 0 & -2 & 2 & 2 & \frac{7}{13} & \frac{6}{13} \\ 0 & 1 & 3 & 1 & 2 & \frac{2}{13} & \frac{11}{13} \\ 0 & 0 & 0 & 0 & 0 & -\frac{61}{13} & -\frac{43}{13} \end{bmatrix}$$

Assim, os vetores dos itens (a) e (b) são combinação linear de V_1, V_2 e V_3, pois os sistemas $[\ V_1\ V_2\ V_3\ ]X = V$, para os vetores V dos itens (a) e (b) têm solução, enquanto para os vetores dos itens (c) e (d) não têm solução.

Cópia Digital

5.1.2. Do escalonamento realizado no item anterior deduzimos que o sistema $[\ V_1\ V_2\ V_3\ ]X = \bar{0}$ tem solução não trivial. Logo, os vetores V_1, V_2 e V_3 são LD. A solução é $x = 2\alpha$, $y = -3\alpha$ e $z = \alpha$. Escolhendo $\alpha = 1$ e substituindo os valores de x, y e z na equação $xV_1 + yV_2 + zV_3 = \bar{0}$ obtemos que $V_3 = -2V_1 + 3V_2$.

5.1.3. Como os sistemas são homogêneos basta escalonar a matriz do sistema e não a matriz aumentada

$$\begin{bmatrix} 1 & 1 & 4 \\ 1 & 0 & 6 \\ 2 & 0 & 12 \end{bmatrix}$$

(a)
```
1a. eliminação:
linha 2 --> linha 2 + (-1)*linha 1
linha 3 --> linha 3 + (-2)*linha 1
```

$$\begin{bmatrix} 1 & 1 & 4 \\ 0 & -1 & 2 \\ 0 & -2 & 4 \end{bmatrix}$$

```
1a. eliminação:
linha 2 --> -1*linha 2
```

$$\begin{bmatrix} 1 & 1 & 4 \\ 0 & 1 & -2 \\ 0 & -2 & 4 \end{bmatrix}$$

```
linha 1 --> linha 1 + (-1)*linha 2
linha 3 --> linha 3 + (2)*linha 2
```

$$\begin{bmatrix} 1 & 0 & 6 \\ 0 & 1 & -2 \\ 0 & 0 & 0 \end{bmatrix}$$

Logo, a equação $x(1,1,2) + y(1,0,0) + z(4,6,12) = \bar{0}$ admite solução não trivial. Isto implica que os vetores do item (a) são LD.

(b)

$$\begin{bmatrix} 1 & -2 \\ -2 & 4 \\ 3 & -6 \end{bmatrix}$$

```
1a. eliminação:
linha 2 --> linha 2 + (2)*linha 1
linha 3 --> linha 3 + (-3)*linha 1
```

Cópia Digital

$$\begin{bmatrix} 1 & -2 \\ 0 & 0 \\ 0 & 0 \end{bmatrix}$$

Logo, a equação $x(1,-2,3) + y(-2,4,-6) = \bar{0}$ admite solução não trivial. Isto implica que os vetores da item (b) são LD. Observe que o segundo vetor é -2 vezes o primeiro.

(c)

$$\begin{bmatrix} 1 & 2 & 3 \\ 1 & 3 & 1 \\ 1 & 1 & 2 \end{bmatrix}$$

```
1a. eliminação:
linha 2 --> linha 2 + (-1)*linha 1
linha 3 --> linha 3 + (-1)*linha 1
```

$$\begin{bmatrix} 1 & 2 & 3 \\ 0 & 1 & -2 \\ 0 & -1 & -1 \end{bmatrix}$$

```
2a. eliminação:
linha 1 --> linha 1 + (-2)*linha 2
linha 3 --> linha 3 + (1)*linha 2
```

$$\begin{bmatrix} 1 & 0 & 7 \\ 0 & 1 & -2 \\ 0 & 0 & -3 \end{bmatrix}$$

```
3a. eliminação:
linha 3 --> -(1/3)*linha 3
```

$$\begin{bmatrix} 1 & 0 & 7 \\ 0 & 1 & -2 \\ 0 & 0 & 1 \end{bmatrix}$$

```
linha 1 --> linha 1 + (-7)*linha 3
linha 2 --> linha 2 + (2)*linha 3
```

$$\begin{bmatrix} 1 & 0 & 0 \\ 0 & 1 & 0 \\ 0 & 0 & 1 \end{bmatrix}$$

Logo, a equação $x(1,1,1) + y(2,3,1) + z(3,1,2) = \bar{0}$ só admite a solução trivial. Isto implica que os vetores do item (c) são LI.

Cópia Digital

(d)

$$\begin{bmatrix} 4 & 6 & 2 \\ 2 & 5 & -1 \\ -1 & -5 & 3 \end{bmatrix}$$

```
1a. eliminação:
linha 3<--> linha 1
```

$$\begin{bmatrix} -1 & -5 & 3 \\ 2 & 5 & -1 \\ 4 & 6 & 2 \end{bmatrix}$$

```
linha 1 --> -1*linha 1
```

$$\begin{bmatrix} 1 & 5 & -3 \\ 2 & 5 & -1 \\ 4 & 6 & 2 \end{bmatrix}$$

```
linha 2 --> linha 2 + (-2)*linha 1
linha 3 --> linha 3 + (-4)*linha 1
```

$$\begin{bmatrix} 1 & 5 & -3 \\ 0 & -5 & 5 \\ 0 & -14 & 14 \end{bmatrix}$$

```
2a. eliminação:
linha 2 --> -(1/5)*linha 2
```

$$\begin{bmatrix} 1 & 5 & -3 \\ 0 & 1 & -1 \\ 0 & -14 & 14 \end{bmatrix}$$

```
linha 1 --> linha 1 + (-5)*linha 2
linha 3 --> linha 3 + (14)*linha 2
```

$$\begin{bmatrix} 1 & 0 & 2 \\ 0 & 1 & -1 \\ 0 & 0 & 0 \end{bmatrix}$$

Logo, o sistema $x(4,2,-1) + y(2,3,1) + z(2,-1,3) = \bar{0}$ admite solução não trivial. Isto implica que os vetores do item (d) são LD.

5.1.4.

$$\begin{bmatrix} 3 & \lambda^2+2 \\ 1 & 2 \\ 0 & 0 \end{bmatrix}$$

Cópia Digital

```
1a. eliminação:
linha 2<--> linha 1
```

$$\begin{bmatrix} 1 & 2 \\ 3 & \lambda^2+2 \\ 0 & 0 \end{bmatrix}$$

```
linha 2 --> linha 2 + (-3)*linha 1
```

$$\begin{bmatrix} 1 & 2 \\ 0 & \lambda^2-4 \\ 0 & 0 \end{bmatrix}$$

Para $\lambda = \pm 2$ o conjunto de vetores é LD.

5.1.5. (a) $x_1W_1 + x_2W_2 + x_3W_3 = x_1(V_1+V_2) + x_2(V_1+V_3) + x_3(V_2+V_3) = (x_1+x_2)V_1 + (x_1+x_3)V_2 + (x_2+x_3)V_3 = \bar{0}$. Como V_1, V_2 e V_3 são por hipótese LI, os escalares que os estão multiplicando têm que ser iguais a zero. O que leva ao sistema

$$\begin{cases} x_1 + x_2 = 0 \\ x_1 + x_3 = 0 \\ x_2 + x_3 = 0 \end{cases}$$

$$\begin{bmatrix} 1 & 1 & 0 \\ 1 & 0 & 1 \\ 0 & 1 & 1 \end{bmatrix}$$

```
1a. eliminação:
linha 2 --> linha 2 + (-1)*linha 1
```

$$\begin{bmatrix} 1 & 1 & 0 \\ 0 & -1 & 1 \\ 0 & 1 & 1 \end{bmatrix}$$

```
2a. eliminação:
linha 2 --> -1*linha 2
```

$$\begin{bmatrix} 1 & 1 & 0 \\ 0 & 1 & -1 \\ 0 & 1 & 1 \end{bmatrix}$$

```
linha 1 --> linha 1 + (-1)*linha 2
linha 3 --> linha 3 + (-1)*linha 2
```

$$\begin{bmatrix} 1 & 0 & 1 \\ 0 & 1 & -1 \\ 0 & 0 & 2 \end{bmatrix}$$

Cópia Digital

```
3a. eliminação:
linha 3 --> (1/2)*linha 3
```

$$\begin{bmatrix} 1 & 0 & 1 \\ 0 & 1 & -1 \\ 0 & 0 & 1 \end{bmatrix}$$

```
linha 1 --> linha 1 + (-1)*linha 3
linha 2 --> linha 2 + (1)*linha 3
```

$$\begin{bmatrix} 1 & 0 & 0 \\ 0 & 1 & 0 \\ 0 & 0 & 1 \end{bmatrix}$$

Assim, o sistema e a equação vetorial inicial têm somente a solução trivial $x_1 = x_2 = x_3 = 0$. Portanto, os vetores W_1, W_2 e W_3 são LI.

(b) $x_1W_1 + x_2W_2 + x_3W_3 = x_1V_1 + x_2(V_1 + V_3) + x_3(V_1 + V_2 + V_3) = (x_1 + x_2 + x_3)V_1 + x_3V_2 + (x_2 + x_3)V_3 = \bar{0}$
Como V_1, V_2 e V_3 são por hipótese LI, os escalares que os estão multiplicando têm que ser iguais a zero. O que leva ao sistema

$$\begin{cases} x_1 + x_2 + x_3 = 0 \\ x_3 = 0 \\ x_2 + x_3 = 0 \end{cases}$$

Assim, o sistema e a equação vetorial inicial têm somente a solução trivial $x_1 = x_2 = x_3 = 0$. Portanto, os vetores W_1, W_2 e W_3 são LI.

5.1.6. (a) $P_1 = (1,0,2); V_1 = (2,1,3);$
$P_2 = (0,1,-1); V_2 = (1,m,2m);$

$$\det \begin{bmatrix} V_1 \\ V_2 \\ \overrightarrow{P_1P_2} \end{bmatrix} = -9m + 6 = 0 \iff m = 2/3$$

Para $m = 2/3$ as retas são coplanares.

(b) Para $m = 2/3$, os vetores diretores $V_1 = (2,1,3)$ e $V_2 = (1,2/3,4/3)$ são LI, pois um não é múltiplo escalar do outro. Portanto, as retas são concorrentes.

(c) $N = V_1 \times V_2 = (-2/3, 1/3, 1/3)$ Tomando como vetor normal $-3N = (2,-1,-1)$ a equação do plano é $2x - y - z + d = 0$. Para determinar d substituímos o ponto $P_1 = (1,0,2)$ na equação do plano $2x - y - z + d = 0$ obtendo $d = 0$. Assim, a equação do plano é $2x - y - z = 0$.

5.1.7. Precisamos determinar m para que os vetores $W = (2,m,1)$, $V_1 = (1,2,0)$ e $V_2 = (1,0,1)$ sejam LD.

$$\det \begin{bmatrix} W \\ V_1 \\ V_2 \end{bmatrix} = 0 \iff m = 2$$

Cópia Digital

Para $m = 2$ a reta é paralela ao plano. A reta está contida no plano se, e somente se, os vetores $\overrightarrow{OP_1}, V_1, V_2$ forem LD, em que $P_1 = (1,1,1)$ é um ponto da reta.

$$\det \begin{bmatrix} P_1 \\ V_1 \\ V_2 \end{bmatrix} = -1$$

Logo, a reta não está contida no plano.

5.1.8. (a) Precisamos saber se as equações vetoriais

$$xV_1 + yV_2 + zV_3 = V_4,$$
$$xV_1 + yV_2 + zV_3 = V_5$$

e

$$xV_1 + yV_2 + zV_3 = V_6$$

têm solução. Estas equações são equivalentes a sistemas lineares. Podemos resolver os quatro sistemas de uma única vez. Para isso vamos escalonar a matriz aumentada

$$\begin{bmatrix} -1 & -2 & 1 & 3 & -2 & -4 \\ -1 & -4 & 3 & 1 & -1 & -3 \\ 0 & 2 & -2 & 2 & -1 & -2 \\ 2 & 6 & -4 & -4 & 3 & -2 \end{bmatrix}$$

```
1a. eliminação:
linha 1 --> -1*linha 1
```

$$\begin{bmatrix} 1 & 2 & -1 & -3 & 2 & 4 \\ -1 & -4 & 3 & 1 & -1 & -3 \\ 0 & 2 & -2 & 2 & -1 & -2 \\ 2 & 6 & -4 & -4 & 3 & -2 \end{bmatrix}$$

```
linha 2 --> linha 2 + (1)*linha 1
linha 4 --> linha 4 + (-2)*linha 1
```

$$\begin{bmatrix} 1 & 2 & -1 & -3 & 2 & 4 \\ 0 & -2 & 2 & -2 & 1 & 1 \\ 0 & 2 & -2 & 2 & -1 & -2 \\ 0 & 2 & -2 & 2 & -1 & -10 \end{bmatrix}$$

```
2a. eliminação:
linha 2 --> -1/2*linha 2
```

$$\begin{bmatrix} 1 & 2 & -1 & -3 & 2 & 4 \\ 0 & 1 & -1 & 1 & -\frac{1}{2} & -\frac{1}{2} \\ 0 & 2 & -2 & 2 & -1 & -2 \\ 0 & 2 & -2 & 2 & -1 & -10 \end{bmatrix}$$

Cópia Digital

```
linha 1 --> linha 1 + (-2)*linha 2
linha 3 --> linha 3 + (-2)*linha 2
linha 4 --> linha 4 + (-2)*linha 2
```

$$\begin{bmatrix} 1 & 0 & 1 & -5 & 3 & 5 \\ 0 & 1 & -1 & 1 & -\frac{1}{2} & -\frac{1}{2} \\ 0 & 0 & 0 & 0 & 0 & -1 \\ 0 & 0 & 0 & 0 & 0 & -9 \end{bmatrix}$$

```
3a. eliminação:linha 3 --> -1*linha 3
```

$$\begin{bmatrix} 1 & 0 & 1 & -5 & 3 & 5 \\ 0 & 1 & -1 & 1 & -\frac{1}{2} & -\frac{1}{2} \\ 0 & 0 & 0 & 0 & 0 & 1 \\ 0 & 0 & 0 & 0 & 0 & -9 \end{bmatrix}$$

```
linha 1 --> linha 1 + (-5)*linha 3
linha 2 --> linha 2 + (1/2)*linha 3
linha 4 --> linha 4 + (9)*linha 3
```

$$\begin{bmatrix} 1 & 0 & 1 & -5 & 3 & 0 \\ 0 & 1 & -1 & 1 & -\frac{1}{2} & 0 \\ 0 & 0 & 0 & 0 & 0 & 1 \\ 0 & 0 & 0 & 0 & 0 & 0 \end{bmatrix}$$

Assim, os vetores V_4 e V_5 são combinação linear de V_1, V_2 e V_3, pois os sistemas $[\ V_1\ V_2\ V_3\ ]X = V_4$ e $[\ V_1\ V_2\ V_3\ ]X = V_5$, têm solução. Enquanto V_6 não é combinação linear de V_1, V_2 e V_3, pois o sistema $[\ V_1\ V_2\ V_3\ ]X = V_6$ não tem solução.
Da matriz escalonada acima temos que a solução da equação vetorial $xV_1 + yV_2 + zV_3 = V_4$, é

$$X = \begin{bmatrix} x \\ y \\ z \end{bmatrix} = \begin{bmatrix} -5-\alpha \\ 1+\alpha \\ \alpha \end{bmatrix},\ \alpha \in \mathbb{R}.$$

Tomando-se, por exemplo, $\alpha = 0$ obtemos que $-5V_1 + V_2 = V_4$.
Da matriz escalonada acima temos que a solução da equação vetorial $xV_1 + yV_2 + zV_3 = V_5$, é

$$X = \begin{bmatrix} x \\ y \\ z \end{bmatrix} = \begin{bmatrix} 3-\alpha \\ -1/2+\alpha \\ \alpha \end{bmatrix},\ \alpha \in \mathbb{R}.$$

Tomando-se, por exemplo, $\alpha = 0$ obtemos que $3V_1 - (1/2)V_2 = V_5$.

Cópia Digital

(b) Da matriz escalonada do item anterior temos que $xV_1 + yV_2 + zV_3 = \bar{0}$ é equivalente ao sistema

$$\begin{cases} x & & + & z & = & 0 \\ & y & - & z & = & 0. \end{cases}$$

que tem solução

$$X = \begin{bmatrix} x \\ y \\ z \end{bmatrix} = \begin{bmatrix} -\alpha \\ \alpha \\ \alpha \end{bmatrix}, \ \alpha \in \mathbb{R}.$$

Ou seja, $-\alpha V_1 + \alpha V_2 + \alpha V_3 = \bar{0}$. Tomando-se por exemplo $\alpha = 1$ temos que $-V_1 + V_2 + V_3 = \bar{0}$. Logo, $V_1 = V_2 + V_3$, ou $V_2 = V_1 - V_3$, ou $V_3 = V_1 - V_2$.

5.2. Subespaços, Base e Dimensão (página 328)

5.2.1. (a) Vamos escalonar a matriz do sistema

$$\begin{bmatrix} 1 & 0 & 1 & 0 \\ 1 & 2 & 3 & 1 \\ 2 & 1 & 3 & 1 \end{bmatrix}$$

```
1a. eliminação:
linha 2 --> linha 2 + (-1)*linha 1
linha 3 --> linha 3 + (-2)*linha 1
```

$$\begin{bmatrix} 1 & 0 & 1 & 0 \\ 0 & 2 & 2 & 1 \\ 0 & 1 & 1 & 1 \end{bmatrix}$$

```
2a. eliminação:
linha 3<--> linha 2
```

$$\begin{bmatrix} 1 & 0 & 1 & 0 \\ 0 & 1 & 1 & 1 \\ 0 & 2 & 2 & 1 \end{bmatrix}$$

```
linha 3 --> linha 3 + (-2)*linha 2
```

$$\begin{bmatrix} 1 & 0 & 1 & 0 \\ 0 & 1 & 1 & 1 \\ 0 & 0 & 0 & -1 \end{bmatrix}$$

Cópia Digital

```
3a. eliminação:
linha 3 --> -1*linha 3
```

$$\begin{bmatrix} 1 & 0 & 1 & 0 \\ 0 & 1 & 1 & 1 \\ 0 & 0 & 0 & 1 \end{bmatrix}$$

```
linha 2 --> linha 2 + (-1)*linha 3
```

$$\begin{bmatrix} 1 & 0 & 1 & 0 \\ 0 & 1 & 1 & 0 \\ 0 & 0 & 0 & 1 \end{bmatrix}$$

Encontramos a forma reduzida escalonada da matriz A, que corresponde ao sistema homogêneo

$$\begin{cases} x_1 & + & x_3 & & = & 0 \\ & x_2 & + & x_3 & = & 0 \\ & & & x_4 & = & 0 \end{cases}$$

Este sistema tem como solução geral

$$\mathbb{W} = \{(-\alpha, -\alpha, \alpha, 0) \,|\, \alpha \in \mathbb{R}\}\,.$$

Agora, para qualquer elemento de $\mathbb{W}$ temos:

$$(-\alpha, -\alpha, \alpha, 0) = \alpha(-1, -1, 1, 0)\,.$$

Logo, $\{V = (-1, -1, 1, 0)\}$ gera $\mathbb{W}$.

(b) Vamos escalonar a matriz do sistema

$$\begin{bmatrix} 1 & 1 & 2 & -1 \\ 2 & 3 & 6 & -2 \\ -2 & 1 & 2 & 2 \end{bmatrix}$$

```
1a. eliminação:
linha 2 --> linha 2 + (-2)*linha 1
linha 3 --> linha 3 + (2)*linha 1
```

$$\begin{bmatrix} 1 & 1 & 2 & -1 \\ 0 & 1 & 2 & 0 \\ 0 & 3 & 6 & 0 \end{bmatrix}$$

Cópia Digital

```
2a. eliminação:
linha 1 --> linha 1 + (-1)*linha 2
linha 3 --> linha 3 + (-3)*linha 2
```

$$\begin{bmatrix} 1 & 0 & 0 & -1 \\ 0 & 1 & 2 & 0 \\ 0 & 0 & 0 & 0 \end{bmatrix}$$

Encontramos a forma reduzida escalonada da matriz A, que corresponde ao sistema homogêneo

$$\begin{cases} x_1 & & + & & - & x_4 & = & 0 \\ & x_2 & + & 2x_3 & & & = & 0 \end{cases}$$

Este sistema tem como solução geral

$$\mathbb{W} = \{(\alpha, -2\beta, \beta, \alpha) \,|\, \alpha, \beta \in \mathbb{R}\}.$$

Agora, para qualquer elemento de $\mathbb{W}$ temos:

$$\begin{aligned} (\alpha, -2\beta, \beta, \alpha) &= \\ &= (\alpha, 0, 0, \alpha) + (0, -2\beta, \beta, 0) \\ &= \alpha(1, 0, 0, 1) + \beta(0, -2, 1, 0). \end{aligned}$$

Logo, $\mathcal{B} = \{V_1 = (1, 0, 0, 1), V_2 = (0, -2, 1, 0)\}$ gera $\mathbb{W}$.

5.2.2.

$$AX = \lambda X \iff AX = \lambda I_n X \iff (A - \lambda I_n)X = \bar{0}$$

$(A - \lambda I_n)X = \bar{0}$ tem solução não trivial se, e somente se, $\det(A - \lambda I_n) = 0$.

(a)

$$\det(A - \lambda I_3) = \det \begin{bmatrix} -\lambda & 0 & 1 \\ 1 & -\lambda & -3 \\ 0 & 1 & 3-\lambda \end{bmatrix} = -(\lambda - 1)^3$$

$$\det(A - \lambda I_3) = 0 \iff \lambda = 1.$$

Escalonando a matriz do sistema $(A - I_3)X = \bar{0}$:

$$\begin{bmatrix} -1 & 0 & 1 \\ 1 & -1 & -3 \\ 0 & 1 & 2 \end{bmatrix}$$

Cópia Digital

```
1a. eliminação:
linha 1 --> -1*linha 1
```

$$\begin{bmatrix} 1 & 0 & -1 \\ 1 & -1 & -3 \\ 0 & 1 & 2 \end{bmatrix}$$

```
linha 2 --> linha 2 + (-1)*linha 1
```

$$\begin{bmatrix} 1 & 0 & -1 \\ 0 & -1 & -2 \\ 0 & 1 & 2 \end{bmatrix}$$

```
2a. eliminação:
linha 2 --> -1*linha 2
```

$$\begin{bmatrix} 1 & 0 & -1 \\ 0 & 1 & 2 \\ 0 & 1 & 2 \end{bmatrix}$$

```
linha 3 --> linha 3 + (-1)*linha 2
```

$$\begin{bmatrix} 1 & 0 & -1 \\ 0 & 1 & 2 \\ 0 & 0 & 0 \end{bmatrix}$$

$$\begin{cases} x_1 & & - & x_3 & = & 0 \\ & x_2 & + & 2x_3 & = & 0 \end{cases}$$

Este sistema tem como solução geral

$$\mathbb{W} = \{(\alpha, -2\alpha, \alpha) \mid \alpha \in \mathbb{R}\}.$$

Agora, para qualquer elemento de $\mathbb{W}$ temos:

$$(\alpha, -2\alpha, \alpha) = \alpha(1, -2, 1).$$

Logo, $\mathcal{B} = \{V = (1, -2, 1)\}$ gera $\mathbb{W}$. Como um conjunto formado por um único vetor não nulo é sempre LI, então $\mathcal{B}$ é base para $\mathbb{W}$.

Cópia Digital

(b)

$$\det(A-\lambda I_4)$$

$$= \det \begin{bmatrix} 2-\lambda & 2 & 3 & 4 \\ 0 & 2-\lambda & 3 & 2 \\ 0 & 0 & 1-\lambda & 1 \\ 0 & 0 & 0 & 1-\lambda \end{bmatrix}$$

$$= (\lambda-2)^2(\lambda-1)^2$$

$$\det(A-\lambda I_4) = 0 \iff \lambda = 2 \text{ ou } \lambda = 1.$$

Para $\lambda = 1$, vamos escalonar a matriz do sistema $(A-\lambda I_4)X = \bar{0}$:

$$\begin{bmatrix} 1 & 2 & 3 & 4 \\ 0 & 1 & 3 & 2 \\ 0 & 0 & 0 & 1 \\ 0 & 0 & 0 & 0 \end{bmatrix}$$

```
2a. eliminação:
linha 1 --> linha 1 + (-2)*linha 2
```

$$\begin{bmatrix} 1 & 0 & -3 & 0 \\ 0 & 1 & 3 & 2 \\ 0 & 0 & 0 & 1 \\ 0 & 0 & 0 & 0 \end{bmatrix}$$

```
3a. eliminação:
linha 2 --> linha 2 + (-2)*linha 3
```

$$\begin{bmatrix} 1 & 0 & -3 & 0 \\ 0 & 1 & 3 & 0 \\ 0 & 0 & 0 & 1 \\ 0 & 0 & 0 & 0 \end{bmatrix}$$

$$\begin{cases} x_1 & & - & 3x_3 & & = & 0 \\ & x_2 & + & 3x_3 & & = & 0 \\ & & & & x_4 & = & 0 \end{cases}$$

Este sistema tem como solução geral

$$\mathbb{W} = \{(3\alpha, -3\alpha, \alpha, 0) \mid \alpha \in \mathbb{R}\}.$$

Cópia Digital

Agora, para qualquer elemento de $\mathbb{W}$ temos:

$$(3\alpha, -3\alpha, \alpha, 0) = \alpha(3, -3, 1, 0)\,.$$

Logo, $\mathcal{B} = \{V = (3, -3, 1, 0)\}$ gera $\mathbb{W}$. Como um conjunto formado por um único vetor não nulo é sempre LI, então $\mathcal{B}$ é base para $\mathbb{W}$.

Para $\lambda = 2$, vamos escalonar a matriz do sistema $(A - \lambda I_4)X = \bar{0}$:

$$\begin{bmatrix} 0 & 2 & 3 & 4 \\ 0 & 0 & 3 & 2 \\ 0 & 0 & -1 & 1 \\ 0 & 0 & 0 & -1 \end{bmatrix}$$

```
1a. eliminação:
linha 1 --> (1/2)*linha 1
```

$$\begin{bmatrix} 0 & 1 & \frac{3}{2} & 2 \\ 0 & 0 & 3 & 2 \\ 0 & 0 & -1 & 1 \\ 0 & 0 & 0 & -1 \end{bmatrix}$$

```
2a. eliminação:
linha 3<--> linha 2
```

$$\begin{bmatrix} 0 & 1 & \frac{3}{2} & 2 \\ 0 & 0 & -1 & 1 \\ 0 & 0 & 3 & 2 \\ 0 & 0 & 0 & -1 \end{bmatrix}$$

```
linha 2 --> -1*linha 2
```

$$\begin{bmatrix} 0 & 1 & \frac{3}{2} & 2 \\ 0 & 0 & 1 & -1 \\ 0 & 0 & 3 & 2 \\ 0 & 0 & 0 & -1 \end{bmatrix}$$

```
linha 1 --> linha 1 + -(3/2)*linha 2
linha 3 --> linha 3 + (-3)*linha 2
```

Cópia Digital

$$\begin{bmatrix} 0 & 1 & 0 & \frac{7}{2} \\ 0 & 0 & 1 & -1 \\ 0 & 0 & 0 & 5 \\ 0 & 0 & 0 & -1 \end{bmatrix}$$

```
3a. eliminação:
linha 4<--> linha 3
```

$$\begin{bmatrix} 0 & 1 & 0 & \frac{7}{2} \\ 0 & 0 & 1 & -1 \\ 0 & 0 & 0 & -1 \\ 0 & 0 & 0 & 5 \end{bmatrix}$$

```
linha 3 --> -1*linha 3
```

$$\begin{bmatrix} 0 & 1 & 0 & \frac{7}{2} \\ 0 & 0 & 1 & -1 \\ 0 & 0 & 0 & 1 \\ 0 & 0 & 0 & 5 \end{bmatrix}$$

```
linha 1 --> linha 1 + -(7/2)*linha 3
linha 2 --> linha 2 + (1)*linha 3
linha 4 --> linha 4 + (-5)*linha 3
```

$$\begin{bmatrix} 0 & 1 & 0 & 0 \\ 0 & 0 & 1 & 0 \\ 0 & 0 & 0 & 1 \\ 0 & 0 & 0 & 0 \end{bmatrix}$$

$$\begin{cases} x_2 & & & = & 0 \\ & x_3 & & = & 0 \\ & & x_4 & = & 0 \end{cases}$$

Este sistema tem como solução geral

$$\mathbb{W} = \{(\alpha, 0, 0, 0) \mid \alpha \in \mathbb{R}\}.$$

Agora, para qualquer elemento de $\mathbb{W}$ temos:

$$(\alpha, 0, 0, 0) = \alpha(1, 0, 0, 0).$$

Logo, $\mathcal{B} = \{V = (1, 0, 0, 0)\}$ gera $\mathbb{W}$. Como um conjunto formado por um único vetor não nulo é sempre LI, então $\mathcal{B}$ é base para $\mathbb{W}$.

Cópia Digital

(c)

$$\det(A-\lambda I_3)$$

$$= \det\begin{bmatrix} 1-\lambda & 1 & -2 \\ -1 & 2-\lambda & 1 \\ 0 & 1 & -\lambda-1 \end{bmatrix}$$

$$= -(\lambda-2)(\lambda-1)(\lambda+1)$$

$$\det(A-\lambda I_3)=0 \iff \lambda=2 \text{ ou } \lambda=1 \text{ ou } \lambda=-1.$$

Para $\lambda=-1$, vamos escalonar a matriz do sistema $(A-\lambda I_3)X=\bar{0}$:

$$\begin{bmatrix} 2 & 1 & -2 \\ -1 & 3 & 1 \\ 0 & 1 & 0 \end{bmatrix}$$

```
1a. eliminação:
linha 2<--> linha 1
```

$$\begin{bmatrix} -1 & 3 & 1 \\ 2 & 1 & -2 \\ 0 & 1 & 0 \end{bmatrix}$$

```
linha 1 --> -1*linha 1
```

$$\begin{bmatrix} 1 & -3 & -1 \\ 2 & 1 & -2 \\ 0 & 1 & 0 \end{bmatrix}$$

```
linha 2 --> linha 2 + (-2)*linha 1
```

$$\begin{bmatrix} 1 & -3 & -1 \\ 0 & 7 & 0 \\ 0 & 1 & 0 \end{bmatrix}$$

```
2a. eliminação:
linha 3<--> linha 2
```

$$\begin{bmatrix} 1 & -3 & -1 \\ 0 & 1 & 0 \\ 0 & 7 & 0 \end{bmatrix}$$

Cópia Digital

```
linha 1 --> linha 1 + (3)*linha 2
linha 3 --> linha 3 + (-7)*linha 2
```

$$\begin{bmatrix} 1 & 0 & -1 \\ 0 & 1 & 0 \\ 0 & 0 & 0 \end{bmatrix}$$

$$\begin{cases} x_1 & & - & 3x_3 & = & 0 \\ & x_2 & & & = & 0 \end{cases}$$

Este sistema tem como solução geral

$$\mathbb{W} = \{(\alpha, 0, \alpha) \mid \alpha \in \mathbb{R}\}.$$

Agora, para qualquer elemento de $\mathbb{W}$ temos:

$$(\alpha, 0, \alpha) = \alpha(1, 0, 1).$$

Logo, $\mathcal{B} = \{V = (1, 0, 1)\}$ gera $\mathbb{W}$. Como um conjunto formado por um único vetor não nulo é sempre LI, então $\mathcal{B}$ é base para $\mathbb{W}$.

Para $\lambda = 1$, vamos escalonar a matriz do sistema $(A - \lambda I_3)X = \bar{0}$:

$$\begin{bmatrix} 0 & 1 & -2 \\ -1 & 1 & 1 \\ 0 & 1 & -2 \end{bmatrix}$$

```
1a. eliminação:
linha 2<--> linha 1
```

$$\begin{bmatrix} -1 & 1 & 1 \\ 0 & 1 & -2 \\ 0 & 1 & -2 \end{bmatrix}$$

```
linha 1 --> -1*linha 1
```

$$\begin{bmatrix} 1 & -1 & -1 \\ 0 & 1 & -2 \\ 0 & 1 & -2 \end{bmatrix}$$

```
2a. eliminação:
linha 1 --> linha 1 + (1)*linha 2
linha 3 --> linha 3 + (-1)*linha 2
```

Cópia Digital

$$\begin{bmatrix} 1 & 0 & -3 \\ 0 & 1 & -2 \\ 0 & 0 & 0 \end{bmatrix}$$

$$\begin{cases} x_1 & & - & 3x_3 & = & 0 \\ & x_2 & - & 2x_3 & = & 0 \end{cases}$$

Este sistema tem como solução geral

$$\mathbb{W} = \{(3\alpha, 2\alpha, \alpha) \mid \alpha \in \mathbb{R}\}.$$

Agora, para qualquer elemento de $\mathbb{W}$ temos:

$$(3\alpha, 2\alpha, \alpha) = \alpha(3, 2, 1).$$

Logo, $\mathcal{B} = \{V = (3, 2, 1)\}$ gera $\mathbb{W}$. Como um conjunto formado por um único vetor não nulo é sempre LI, então $\mathcal{B}$ é base para $\mathbb{W}$.

Para $\lambda = 2$, vamos escalonar a matriz do sistema $(A - \lambda I_3)X = \tilde{0}$:

$$\begin{bmatrix} -1 & 1 & -2 \\ -1 & 0 & 1 \\ 0 & 1 & -3 \end{bmatrix}$$

```
1a. eliminação:
linha 1 --> -1*linha 1
```

$$\begin{bmatrix} 1 & -1 & 2 \\ -1 & 0 & 1 \\ 0 & 1 & -3 \end{bmatrix}$$

```
linha 2 --> linha 2 + (1)*linha 1
```

$$\begin{bmatrix} 1 & -1 & 2 \\ 0 & -1 & 3 \\ 0 & 1 & -3 \end{bmatrix}$$

```
2a. eliminação:
linha 2 --> -1*linha 2
```

$$\begin{bmatrix} 1 & -1 & 2 \\ 0 & 1 & -3 \\ 0 & 1 & -3 \end{bmatrix}$$

Cópia Digital

```
linha 1 --> linha 1 + (1)*linha 2
linha 3 --> linha 3 + (-1)*linha 2
```

$$\begin{bmatrix} 1 & 0 & -1 \\ 0 & 1 & -3 \\ 0 & 0 & 0 \end{bmatrix}$$

$$\begin{cases} x_1 & & - & x_3 & = & 0 \\ & x_2 & - & 3x_3 & = & 0 \end{cases}$$

Este sistema tem como solução geral

$$\mathbb{W} = \{(\alpha, 3\alpha, \alpha) \mid \alpha \in \mathbb{R}\}.$$

Agora, para qualquer elemento de $\mathbb{W}$ temos:

$$(\alpha, 3\alpha, \alpha) = \alpha(1, 3, 1).$$

Logo, $\mathcal{B} = \{V = (1,3,1)\}$ gera $\mathbb{W}$. Como um conjunto formado por um único vetor não nulo é sempre LI, então $\mathcal{B}$ é base para $\mathbb{W}$.

(d)

$$\det(A - \lambda I_4)$$

$$= \det \begin{bmatrix} -\lambda - 1 & 2 & 2 & 0 \\ -1 & 2-\lambda & 1 & 0 \\ -1 & 1 & 2-\lambda & 0 \\ 0 & 0 & 0 & 1-\lambda \end{bmatrix}$$

$$= (\lambda - 1)^4$$

$$\det(A - \lambda I_4) = 0 \iff \lambda = 1.$$

Para $\lambda = 1$, vamos escalonar a matriz do sistema $(A - \lambda I_4)X = \bar{0}$:

$$\begin{bmatrix} -2 & 2 & 2 & 0 \\ -1 & 1 & 1 & 0 \\ -1 & 1 & 1 & 0 \\ 0 & 0 & 0 & 0 \end{bmatrix}$$

```
1a. eliminação:
linha 2<--> linha 1
```

Cópia Digital

$$\begin{bmatrix} -1 & 1 & 1 & 0 \\ -2 & 2 & 2 & 0 \\ -1 & 1 & 1 & 0 \\ 0 & 0 & 0 & 0 \end{bmatrix}$$

```
linha 1 --> -1*linha 1
```

$$\begin{bmatrix} 1 & -1 & -1 & 0 \\ -2 & 2 & 2 & 0 \\ -1 & 1 & 1 & 0 \\ 0 & 0 & 0 & 0 \end{bmatrix}$$

```
linha 2 --> linha 2 + (2)*linha 1
linha 3 --> linha 3 + (1)*linha 1
```

$$\begin{bmatrix} 1 & -1 & -1 & 0 \\ 0 & 0 & 0 & 0 \\ 0 & 0 & 0 & 0 \\ 0 & 0 & 0 & 0 \end{bmatrix}$$

$$\{ \; x_1 \quad - \quad x_2 \quad - \quad x_3 \qquad = \quad 0$$

Este sistema tem como solução geral

$$\mathbb{W} = \{(\beta+\gamma, \gamma, \beta, \alpha) \,|\, \alpha, \beta, \gamma \in \mathbb{R}\}.$$

Agora, para qualquer elemento de $\mathbb{W}$ temos:

$$(\beta+\gamma, \gamma, \beta, \alpha) = \alpha(0,0,0,1) + \beta(1,0,1,0) + \gamma(1,1,0,0).$$

Logo, $\mathcal{B} = \{V_1 = (0,0,0,1), V_2 = (1,0,1,0), V_3 = ((1,1,0,0)\}$ gera $\mathbb{W}$. Como

$$\begin{aligned} (0,0,0,0) &= (\beta+\gamma, \gamma, \beta, \alpha) \\ &= \alpha(0,0,0,1) + \beta(1,0,1,0) + \gamma(1,1,0,0) \end{aligned}$$

implica que $\alpha = \beta = \gamma = 0$, então $\mathcal{B}$ é base para $\mathbb{W}$.

Cópia Digital

(e)

$$\det(A-\lambda I_3) = \det\begin{bmatrix} 2-\lambda & 3 & 0 \\ 0 & 1-\lambda & 0 \\ 0 & 0 & 2-\lambda \end{bmatrix} = -(\lambda-2)^2(\lambda-1)$$

$$\det(A-\lambda I_3) = 0 \iff \lambda = 2 \text{ ou } \lambda = 1.$$

Para $\lambda = 1$, o sistema $(A-\lambda I_3)X = \bar{0}$ é

$$\begin{cases} x_1 + 3x_2 = 0 \\ x_3 = 0 \end{cases}$$

Este sistema tem como solução geral

$$\mathbb{W} = \{(-3\alpha, \alpha, 0) \mid \alpha \in \mathbb{R}\}.$$

Agora, para qualquer elemento de $\mathbb{W}$ temos:

$$(-3\alpha, \alpha, 0) = \alpha(-3, 1, 0).$$

Logo, $\mathcal{B} = \{V = (-3, 1, 0)\}$ gera $\mathbb{W}$. Como um conjunto formado por um único vetor não nulo é sempre LI, então $\mathcal{B}$ é base para $\mathbb{W}$.

Para $\lambda = 2$, o sistema $(A-\lambda I_3)X = \bar{0}$ é

$$\begin{cases} 3x_2 = 0 \\ -x_2 = 0 \end{cases}$$

Este sistema tem como solução geral

$$\mathbb{W} = \{(\alpha, 0, \beta) \mid \alpha, \beta \in \mathbb{R}\}.$$

Agora, para qualquer elemento de $\mathbb{W}$ temos:

$$(\alpha, 0, \beta) = \alpha(1, 0, 0) + \beta(0, 0, 1).$$

Logo, $\mathcal{B} = \{V_1 = (1, 0, 0), V_2 = (0, 0, 1)\}$ gera $\mathbb{W}$. Como um vetor não é múltiplo escalar do outro, o conjunto $\mathcal{B}$ é LI. Assim, $\mathcal{B}$ é base para $\mathbb{W}$.

Cópia Digital

(f)

$$\det(A-\lambda I_3) = \det\begin{bmatrix} 2-\lambda & 3 & 0 \\ 0 & 2-\lambda & 0 \\ 0 & 0 & 2-\lambda \end{bmatrix} = -(\lambda-2)^3$$

$$\det(A-\lambda I_3) = 0 \iff \lambda = 2.$$

Para $\lambda = 2$, o sistema $(A-\lambda I_3)X = \bar{0}$ é

$$\{ \qquad 3x_2 \qquad = \quad 0$$

Este sistema tem como solução geral

$$\mathbb{W} = \{(\alpha, 0, \beta) \mid \alpha, \beta \in \mathbb{R}\}.$$

Agora, para qualquer elemento de $\mathbb{W}$ temos:

$$(\alpha, 0, \beta) = \alpha(1,0,0) + \beta(0,0,1).$$

Logo, $\mathcal{B} = \{V_1 = (1,0,0), V_2 = (0,0,1)\}$ gera $\mathbb{W}$. Como um vetor não é múltiplo escalar do outro, o conjunto $\mathcal{B}$ é LI. Assim, $\mathcal{B}$ é base para $\mathbb{W}$.

5.2.3. $N_1 = (1,-7,5)$ $N_2 = (3,-1,1)$ $V = N_1 \times N_2 = (-2,14,20)$

A equação paramétrica da reta interseção dos dois subespaços é $(x,y,z) = t(-2,14,20)$, para todo $t \in \mathbb{R}$. Assim, $\{V = (-2,14,20)\}$ é uma base para a reta.

5.2.4. (a) Escalonando a matriz do sistema equivalente a $xV_1 + yV_2 + zV_3 = \bar{0}$:

$$\begin{bmatrix} 4 & 2 & -2 \\ 2 & 1 & -1 \\ -3 & -2 & 0 \end{bmatrix}$$

```
1a. eliminação:
linha 1 --> (1/4)*linha 1
```

$$\begin{bmatrix} 1 & \frac{1}{2} & -\frac{1}{2} \\ 2 & 1 & -1 \\ -3 & -2 & 0 \end{bmatrix}$$

```
linha 2 --> linha 2 + (-2)*linha 1
linha 3 --> linha 3 + (3)*linha 1
```


Cópia Digital

$$\begin{bmatrix} 1 & \frac{1}{2} & -\frac{1}{2} \\ 0 & 0 & 0 \\ 0 & -\frac{1}{2} & -\frac{3}{2} \end{bmatrix}$$

```
2a. eliminação:
linha 3<--> linha 2
```

$$\begin{bmatrix} 1 & \frac{1}{2} & -\frac{1}{2} \\ 0 & -\frac{1}{2} & -\frac{3}{2} \\ 0 & 0 & 0 \end{bmatrix}$$

```
linha 2 --> -2*linha 2
```

$$\begin{bmatrix} 1 & \frac{1}{2} & -\frac{1}{2} \\ 0 & 1 & 3 \\ 0 & 0 & 0 \end{bmatrix}$$

```
linha 1 --> linha 1 + -(1/2)*linha 2
```

$$\begin{bmatrix} 1 & 0 & -2 \\ 0 & 1 & 3 \\ 0 & 0 & 0 \end{bmatrix}$$

Logo, os vetores V_1, V_2 e V_3 são LD, pois a equação $xV_1 + yV_2 + zV_3 = \bar{0}$ admite solução não trivial.

(b) Os vetores V_1 e V_2 são LI, pois um vetor não é múltiplo escalar do outro.

(c) Do item (a) obtemos que a solução de $xV_1 + yV_2 + zV_3 = \bar{0}$ é $(x, y, z) = (2\alpha, -3\alpha, \alpha)$. Tomando $\alpha = 1$ obtemos $2V_1 - 3V_2 + V_3 = \bar{0}$, ou seja, $V_3 = -2V_1 + 3V_2$. Logo, V_3 não é necessário para gerar o subespaço gerado por V_1, V_2 e V_3. Como pelo item anterior V_1 e V_2 são LI, então V_1 e V_2 formam uma base para o subespaço gerado por V_1, V_2 e V_3 e a dimensão é 2.

(d) É o plano que passa pela origem paralelo aos vetores V_1 e V_2 ou como $V_1 \times V_2 = (-1, 2, 0)$, então este subespaço é um plano que passa pela origem com vetor normal $N = V_1 \times V_2 = (-1, 2, 0)$, ou seja, é o plano $x - 2y = 0$.

5.2.5. (a) Não, pois basta tomarmos um vetor que não está no subespaço gerado por V_1 e V_2 (que é um plano que passa pela origem), que ele não será combinação linear de V_1 e V_2.

(b) Para que V_1, V_2 e V_3 formem uma base de $\mathbb{R}^3$ basta que V_1, V_2 e V_3 sejam LI. Para isso $V_3 = (a, b, c)$ deve ser um vetor que não seja combinação linear de V_1 e V_2.

Cópia Digital

(c) Devemos acrescentar um vetor V_3 que não seja combinação linear de V_1 e V_2. Por exemplo $V_3 = (0,0,1)$. Como a dimensão do $\mathbb{R}^3$ é igual à 3, então pelo Teorema 5.7 na página 319 $V_3 = (0,0,1)$, é tal que V_1, V_2 e V_3 formam uma base de $\mathbb{R}^3$.

5.2.6. Fazendo $z = \alpha$ e $y = \beta$ na equação do plano obtemos que

$$x = -2\beta - 4\alpha.$$

Assim, os pontos do plano $x + 2y + 4z = 0$ são da forma

$$(x, y, z) = (-2\beta - 4\alpha, \beta, \alpha),\ \forall \alpha, \beta \in \mathbb{R},$$

ou seja, são da forma

$$(x, y, z) = \alpha(-4, 0, 1) + \beta(-2, 1, 0) = \alpha V_1 + \beta V_2\ \forall \alpha, \beta \in \mathbb{R},$$

em que $V_1 = (-4, 0, 1)$ e $V_2 = (-2, 1, 0)$.

Assim, V_1 e V_2 formam uma base do plano $\mathbb{W}$, pois são LI (um não é múltiplo escalar do outro) e geram $\mathbb{W}$ (todo vetor de $\mathbb{W}$ é combinação linear deles).

Para estender V_1 e V_2 a uma base de $\mathbb{R}^3$, precisamos acrescentar um vetor que não seja combinação linear de V_1 e V_2. Uma maneira de se conseguir isso é tomar um vetor que não pertença ao plano, ou seja, um vetor (a, b, c) tal que $a + 2b + 4z \neq 0$. Por exemplo $V_3 = (1, 0, 0)$.

5.2.7. $V_1 = (-1, 2, 3), V_2 = (1, 3, 4)$

$N_1 = V_1 \times V_2 = (-1, 7, -5)$

$V_3 = (1, 2, -1); V_4 = (0, 1, 1)$

$N_2 = V_3 \times V_4 = (3, -1, 1)$

$V = N_1 \times N_2 = (2, -14, -20)$

A reta interseção dos dois subespaços é $(x, y, z) = t(2, -14, -20)$, para qualquer $t \in \mathbb{R}$. Uma base para a reta é $\{V = (2, -14, -20)\}$.

5.2.8. (a)

$$\begin{aligned} V &= (3a + 4b - 4c, 2a - 4b - 6c, -2a - 4b + 2c) \\ &= (3a, 2a, -2a) + (4b, -4b, -4b) + (-4c, -6c, 2c) \\ &= a(3, 2, -2) + b(4, -4, -4) + c(-4, -6, 2). \end{aligned}$$

Logo, definindo $V_1 = (3, 2, -2)$, $V_2 = (4, -4, -4)$ e $V_3 = (-4, -6, 2)$, então $\{V_1, V_2, V_3\}$ gera $\mathbb{V}$.

Cópia Digital

(b)

$$\begin{bmatrix} 3 & 4 & -4 \\ 2 & -4 & -6 \\ -2 & -4 & 2 \end{bmatrix}$$

```
1a. eliminação:
linha 1 --> (1/3)*linha 1
```

$$\begin{bmatrix} 1 & \frac{4}{3} & -\frac{4}{3} \\ 2 & -4 & -6 \\ -2 & -4 & 2 \end{bmatrix}$$

```
linha 2 --> linha 2 + (-2)*linha 1
linha 3 --> linha 3 + (2)*linha 1
```

$$\begin{bmatrix} 1 & \frac{4}{3} & -\frac{4}{3} \\ 0 & -\frac{20}{3} & -\frac{10}{3} \\ 0 & -\frac{4}{3} & -\frac{2}{3} \end{bmatrix}$$

```
2a. eliminação:
linha 2 --> -(3/20)*linha 2
```

$$\begin{bmatrix} 1 & \frac{4}{3} & -\frac{4}{3} \\ 0 & 1 & \frac{1}{2} \\ 0 & -\frac{4}{3} & -\frac{2}{3} \end{bmatrix}$$

```
linha 1 --> linha 1 + (-4/3)*linha 2
linha 3 --> linha 3 + (4/3)*linha 2
```

$$\begin{bmatrix} 1 & 0 & -2 \\ 0 & 1 & \frac{1}{2} \\ 0 & 0 & 0 \end{bmatrix}$$

A solução de $xV_1 + yV_2 + zV_3 = \bar{0}$ é $(x, y, z) = (2\alpha, \alpha/2, \alpha)$. Tomando $\alpha = 2$ obtemos $4V_1 + V_2 + 2V_3 = \bar{0}$. Ou seja, $V_2 = -2V_3 - 4V_1$.

Assim, o vetor V_2 pode ser descartado na geração de $\mathbb{V}$, pois ele é combinação linear dos outros dois. Logo, apenas V_1 e V_3 são suficientes para gerar $\mathbb{V}$. Como além disso, os vetores V_1 e V_3 são tais que um não é múltiplo escalar do outro, então eles são LI e portanto $\{V_1, V_3\}$ é uma base de $\mathbb{V}$. Também $\{V_1, V_2\}$ ou $\{V_2, V_3\}$ são bases.

Cópia Digital

5.2.9. (a) Não pois são necessários 4 vetores LI para se obter uma base de $\mathbb{R}^4$ (Teorema 5.7 na página 319).

(b) V_3 e V_4 devem ser LI e não pertencerem ao subespaço gerado por V_1 e V_2.

(c) Escalonando a matriz cujas linhas são V_1 e V_2,

$$A = \begin{bmatrix} -3 & 5 & 2 & 1 \\ 1 & -2 & -1 & 2 \end{bmatrix},$$

obtemos

$$R = \begin{bmatrix} 1 & 0 & 1 & -12 \\ 0 & 1 & 1 & -7 \end{bmatrix}$$

Acrescentando as linhas $V_3 = [\,0\,0\,1\,0\,]$ e $V_4 = [\,0\,0\,0\,1\,]$:

$$\bar{R} = \begin{bmatrix} 1 & 0 & 1 & -12 \\ 0 & 1 & 1 & -7 \\ 0 & 0 & 1 & 0 \\ 0 & 0 & 0 & 1 \end{bmatrix}$$

Vamos verificar que V_1, V_2, V_3 e V_4 são LI.

$$x_1V_1 + x_2V_2 + x_3V_3 + x_4V_4 = \bar{0}$$

é equivalente ao sistema $CX = \bar{0}$, em que $C = [\,V_1\ V_2\ V_3\ V_4\,]$. Mas como $\det(\bar{R}) \neq 0$ então $\det(C) \neq 0$, pelo Teorema 2.13 na página 108, pois $\bar{R}$ pode ser obtida de C^t aplicando-se operações elementares. Logo $\{V_1, V_2, V_3, V_4\}$ é LI. Como a dimensão do $\mathbb{R}^4$ é igual à 4 , então pelo Teorema 5.7 na página 319 V_1, V_2, V_3, V_4 formam uma base de $\mathbb{R}^4$.

5.2.10. (a) Tome três vetores no $\mathbb{R}^3$ coplanares e que quaisquer dois não são colineares.

(b) Tome dois vetores no $\mathbb{R}^3$ não colineares. Tome mais dois vetores não colineares que não pertencem ao subespaço gerado pelos dois primeiros.

5.2.11. (a)

$$AX = \lambda X \iff AX = \lambda I_4 X \iff (A - \lambda I_4)X = \bar{0}$$

$(A - \lambda I_4)X = \bar{0}$ tem solução não trivial se, e somente se, $\det(A - \lambda I_4) = 0$.

$$\det(A - \lambda I_4) = \begin{bmatrix} -\lambda & 1 & -5 & -3 \\ 2 & -\lambda - 2 & -4 & 0 \\ -1 & 2 & 4 - \lambda & 0 \\ 2 & -4 & -4 & 2 - \lambda \end{bmatrix}$$

```
1a. eliminação:
linha 3<--> linha 1
```

Cópia Digital

$$\det(A-\lambda I_4) = -\det\begin{bmatrix} -1 & 2 & 4-\lambda & 0 \\ 2 & -\lambda-2 & -4 & 0 \\ -\lambda & 1 & -5 & -3 \\ 2 & -4 & -4 & 2-\lambda \end{bmatrix}$$

```
linha 1 --> -linha 1
```

$$\det(A-\lambda I_4) = \det\begin{bmatrix} 1 & -2 & \lambda-4 & 0 \\ 2 & -\lambda-2 & -4 & 0 \\ -\lambda & 1 & -5 & -3 \\ 2 & -4 & -4 & 2-\lambda \end{bmatrix}$$

```
linha 2 --> linha 2 + (-2)*linha 1
linha 3 --> linha 3 + (lambda)*linha 1
linha 4 --> linha 4 + (-2)*linha 1
```

$$\det(A-\lambda I_4) = \det\begin{bmatrix} 1 & -2 & \lambda-4 & 0 \\ 0 & 2-\lambda & 4-2\lambda & 0 \\ 0 & 1-2\lambda & \lambda^2-4\lambda-5 & -3 \\ 0 & 0 & 4-2\lambda & 2-\lambda \end{bmatrix}$$

Expandindo-se em cofatores em relação a 1ª coluna obtemos

$$\det(A-\lambda I_4) = \det\begin{bmatrix} 2-\lambda & 4-2\lambda & 0 \\ 1-2\lambda & \lambda^2-4\lambda-5 & -3 \\ 0 & 4-2\lambda & 2-\lambda \end{bmatrix}$$

Expandindo-se em cofatores em relação a 1ª linha obtemos

Cópia Digital

$$
\begin{aligned}
&\det(A-\lambda I_4)\\
&\qquad = (2-\lambda)\det\begin{bmatrix}\lambda^2-4\lambda-5 & -3\\ 4-2\lambda & 2-\lambda\end{bmatrix}\\
&\qquad\quad -(4-2\lambda)\det\begin{bmatrix}1-2\lambda & -3\\ 0 & 2-\lambda\end{bmatrix}\\
&\qquad = (2-\lambda)\left(\det\begin{bmatrix}\lambda^2-4\lambda-5 & -3\\ 4-2\lambda & 2-\lambda\end{bmatrix}\right.\\
&\qquad\qquad \left.-2\det\begin{bmatrix}1-2\lambda & -3\\ 0 & 2-\lambda\end{bmatrix}\right)\\
&\qquad = (2-\lambda)^2\left(\det\begin{bmatrix}\lambda^2-4\lambda-5 & -3\\ 2 & 1\end{bmatrix}\right.\\
&\qquad\qquad \left.-2\det\begin{bmatrix}1-2\lambda & -3\\ 0 & 1\end{bmatrix}\right)\\
&\qquad = (2-\lambda)^2(\lambda^2-1) = (2-\lambda)^2(\lambda-1)(\lambda+1)
\end{aligned}
$$

Assim, $\det(A-\lambda I_4)=0$ se, e somente se, $\lambda=2$ ou $\lambda=1$ ou $\lambda=-1$.

(b) Para $\lambda=2$ temos que resolver o sistema $(A-2I_4)X=\tilde{0}$. Para isso vamos escalonar a matriz do sistema

$$
A-2I_4=\begin{bmatrix}-2 & 1 & -5 & -3\\ 2 & -4 & -4 & 0\\ -1 & 2 & 2 & 0\\ 2 & -4 & -4 & 0\end{bmatrix}
$$

```
1a. eliminação:
linha 3<--> linha 1
```

$$
\begin{bmatrix}-1 & 2 & 2 & 0\\ 2 & -4 & -4 & 0\\ -2 & 1 & -5 & -3\\ 2 & -4 & -4 & 0\end{bmatrix}
$$

```
linha 1 --> -1*linha 1
```

$$
\begin{bmatrix}1 & -2 & -2 & 0\\ 2 & -4 & -4 & 0\\ -2 & 1 & -5 & -3\\ 2 & -4 & -4 & 0\end{bmatrix}
$$

Cópia Digital

```
linha 2 --> linha 2 + (-2)*linha 1
linha 3 --> linha 3 + (2)*linha 1
linha 4 --> linha 4 + (-2)*linha 1
```

$$\begin{bmatrix} 1 & -2 & -2 & 0 \\ 0 & 0 & 0 & 0 \\ 0 & -3 & -9 & -3 \\ 0 & 0 & 0 & 0 \end{bmatrix}$$

```
2a. eliminação:
linha 3<--> linha 2
```

$$\begin{bmatrix} 1 & -2 & -2 & 0 \\ 0 & -3 & -9 & -3 \\ 0 & 0 & 0 & 0 \\ 0 & 0 & 0 & 0 \end{bmatrix}$$

```
linha 2 --> -(1/3)*linha 2
```

$$\begin{bmatrix} 1 & -2 & -2 & 0 \\ 0 & 1 & 3 & 1 \\ 0 & 0 & 0 & 0 \\ 0 & 0 & 0 & 0 \end{bmatrix}$$

```
linha 1 --> linha 1 + (2)*linha 2
```

$$\begin{bmatrix} 1 & 0 & 4 & 2 \\ 0 & 1 & 3 & 1 \\ 0 & 0 & 0 & 0 \\ 0 & 0 & 0 & 0 \end{bmatrix}$$

Fazendo $w = \alpha$ e $z = \beta$, temos que $y = -\alpha - 3\beta$ e $x = -2\alpha - 4\beta$. Assim, a solução do sistema $AX = 2X$ é

$$X = \begin{bmatrix} x \\ y \\ z \\ w \end{bmatrix} = \begin{bmatrix} -2\alpha - 4\beta \\ -\alpha - 3\beta \\ \beta \\ \alpha \end{bmatrix}$$

$$= \alpha \begin{bmatrix} -2 \\ -1 \\ 0 \\ 1 \end{bmatrix} + \beta \begin{bmatrix} -4 \\ -3 \\ 1 \\ 0 \end{bmatrix}, \quad \alpha, \beta \in \mathbb{R}.$$

Assim, $V_1 = (-2, -1, 0, 1)$ e $V_2 = (-4, -3, 1, 0)$ formam uma base para o espaço solução do sistema homogêneo $(A - 2I_4)X = \bar{0}$, pois são LI(um não é múltiplo escalar do outro) e geram o subespaço.

Para $\lambda = 1$ temos que resolver o sistema $(A - I_4)X = \bar{0}$. Para isso vamos escalonar a matriz do sistema

Cópia Digital

$$A - I_4 = \begin{bmatrix} -1 & 1 & -5 & -3 \\ 2 & -3 & -4 & 0 \\ -1 & 2 & 3 & 0 \\ 2 & -4 & -4 & 1 \end{bmatrix}$$

```
1a. eliminação:
linha 1 --> -1*linha 1
```

$$\begin{bmatrix} 1 & -1 & 5 & 3 \\ 2 & -3 & -4 & 0 \\ -1 & 2 & 3 & 0 \\ 2 & -4 & -4 & 1 \end{bmatrix}$$

```
linha 2 --> linha 2 + (-2)*linha 1
linha 3 --> linha 3 + (1)*linha 1
linha 4 --> linha 4 + (-2)*linha 1
```

$$\begin{bmatrix} 1 & -1 & 5 & 3 \\ 0 & -1 & -14 & -6 \\ 0 & 1 & 8 & 3 \\ 0 & -2 & -14 & -5 \end{bmatrix}$$

```
2a. eliminação:
linha 2 --> -1*linha 2
```

$$\begin{bmatrix} 1 & -1 & 5 & 3 \\ 0 & 1 & 14 & 6 \\ 0 & 1 & 8 & 3 \\ 0 & -2 & -14 & -5 \end{bmatrix}$$

```
linha 1 --> linha 1 + (1)*linha 2
linha 3 --> linha 3 + (-1)*linha 2
linha 4 --> linha 4 + (2)*linha 2
```

$$\begin{bmatrix} 1 & 0 & 19 & 9 \\ 0 & 1 & 14 & 6 \\ 0 & 0 & -6 & -3 \\ 0 & 0 & 14 & 7 \end{bmatrix}$$

```
3a. eliminação:
linha 3 --> -(1/6)*linha 3
```

$$\begin{bmatrix} 1 & 0 & 19 & 9 \\ 0 & 1 & 14 & 6 \\ 0 & 0 & 1 & \frac{1}{2} \\ 0 & 0 & 14 & 7 \end{bmatrix}$$

Cópia Digital

```
linha 1 --> linha 1 + (-19)*linha 3
linha 2 --> linha 2 + (-14)*linha 3
linha 4 --> linha 4 + (-14)*linha 3
```

$$\begin{bmatrix} 1 & 0 & 0 & -\frac{1}{2} \\ 0 & 1 & 0 & -1 \\ 0 & 0 & 1 & \frac{1}{2} \\ 0 & 0 & 0 & 0 \end{bmatrix}$$

Fazendo $w = 2\alpha$, temos $z = -\alpha, y = 2\alpha$ e $x = \alpha$. Assim, a solução geral do sistema $AX = X$ é

$$X = \begin{bmatrix} x \\ y \\ z \\ w \end{bmatrix} = \begin{bmatrix} \alpha \\ 2\alpha \\ -\alpha \\ 2\alpha \end{bmatrix} = \alpha \begin{bmatrix} 1 \\ 2 \\ -1 \\ 2 \end{bmatrix}, \quad \alpha \in \mathbb{R}.$$

Assim, o vetor $V_3 = (1, 2, -1, 2)$ forma uma base para o espaço solução do sistema homogêneo $(A - I_4)X = \tilde{0}$, pois um vetor não nulo é LI e ele gera o subespaço.

Para $\lambda = -1$ temos que resolver o sistema $(A + I_4)X = \bar{0}$. Para isso vamos escalonar a matriz do sistema

$$A + I_4 = \begin{bmatrix} 1 & 1 & -5 & -3 \\ 2 & -1 & -4 & 0 \\ -1 & 2 & 5 & 0 \\ 2 & -4 & -4 & 3 \end{bmatrix}$$

```
1a. eliminação:
linha 2 --> linha 2 + (-2)*linha 1
linha 3 --> linha 3 + (1)*linha 1
linha 4 --> linha 4 + (-2)*linha 1
```

$$\begin{bmatrix} 1 & 1 & -5 & -3 \\ 0 & -3 & 6 & 6 \\ 0 & 3 & 0 & -3 \\ 0 & -6 & 6 & 9 \end{bmatrix}$$

```
2a. eliminação:
linha 2 --> -(1/3)*linha 2
```

$$\begin{bmatrix} 1 & 1 & -5 & -3 \\ 0 & 1 & -2 & -2 \\ 0 & 3 & 0 & -3 \\ 0 & -6 & 6 & 9 \end{bmatrix}$$

Cópia Digital

```
linha 1 --> linha 1 + (-1)*linha 2
linha 3 --> linha 3 + (-3)*linha 2
linha 4 --> linha 4 + (6)*linha 2
```

$$\begin{bmatrix} 1 & 0 & -3 & -1 \\ 0 & 1 & -2 & -2 \\ 0 & 0 & 6 & 3 \\ 0 & 0 & -6 & -3 \end{bmatrix}$$

```
3a. eliminação:
linha 3 --> (1/6)*linha 3
```

$$\begin{bmatrix} 1 & 0 & -3 & -1 \\ 0 & 1 & -2 & -2 \\ 0 & 0 & 1 & \frac{1}{2} \\ 0 & 0 & -6 & -3 \end{bmatrix}$$

```
linha 1 --> linha 1 + (3)*linha 3
linha 2 --> linha 2 + (2)*linha 3
linha 4 --> linha 4 + (6)*linha 3
```

$$\begin{bmatrix} 1 & 0 & 0 & \frac{1}{2} \\ 0 & 1 & 0 & -1 \\ 0 & 0 & 1 & \frac{1}{2} \\ 0 & 0 & 0 & 0 \end{bmatrix}$$

Fazendo $w = 2\alpha$, temos $z = -\alpha$, $y = 2\alpha$ e $x = -\alpha$. Assim, a solução geral do sistema $AX = X$ é

$$X = \begin{bmatrix} x \\ y \\ z \\ w \end{bmatrix} = \begin{bmatrix} -\alpha \\ 2\alpha \\ -\alpha \\ 2\alpha \end{bmatrix} = \alpha \begin{bmatrix} -1 \\ 2 \\ -1 \\ 2 \end{bmatrix}, \quad \alpha \in \mathbb{R}.$$

Assim, o vetor $V_4 = (-1, 2, -1, 2)$ forma uma base para o espaço solução do sistema homogêneo $(A + I_4)X = \bar{0}$, pois um vetor não nulo é LI e ele gera o subespaço.

5.3. Produto Escalar em $\mathbb{R}^n$ (página 356)

5.3.1. $X \cdot Y = a - 5 = 0 \iff a = 5$

Cópia Digital

5.3.2.

$$X \cdot Y = \frac{a}{\sqrt{2}} - \frac{b}{\sqrt{2}} = 0$$

$$||Y||^2 = b^2 + a^2 + \frac{1}{2} = 1$$

Logo, $a = b = 1/2$ ou $a = b = -1/2$.

5.3.3. O conjunto dado consiste dos vetores da forma:

$$\begin{aligned}(-\alpha - \beta, \beta, \alpha) &= (-\alpha, 0, \alpha) + (-\beta, \beta, 0) \\ &= \alpha(-1, 0, 1) + \beta(-1, 1, 0)\end{aligned}$$

$V_1 = (-1, 0, 1), V_2 = (-1, 1, 0)$ $W_1 = V_1 = (-1, 0, 1); W_2 = V_2 - \text{proj}_{W_1} V_2 = (-1/2, 1, -1/2);$

$$U_1 = W_1/||W_1|| = \left(-\tfrac{1}{2}\sqrt{2}, 0, \tfrac{1}{2}\sqrt{2} \right)$$

$$U_2 = W_2/||W_2|| = \left(-\tfrac{1}{6}\sqrt{3}\sqrt{2}, \tfrac{1}{3}\sqrt{3}\sqrt{2}, -\tfrac{1}{6}\sqrt{3}\sqrt{2} \right)$$

5.3.4. O conjunto dado consiste dos vetores da forma:

$$\begin{aligned}(-\alpha + 2\beta + \gamma, \gamma, \beta, \alpha) &= \\ (-\alpha, 0, 0, \alpha) + (2\beta, 0, \beta, 0) + (\gamma, \gamma, 0, 0) &= \\ \alpha(-1, 0, 0, 1) + \beta(2, 0, 1, 0) + \gamma(1, 1, 0, 0)\end{aligned}$$

$V_1 = (-1, 0, 0, 1); V_2 = (2, 0, 1, 0); V_3 = (1, 1, 0, 0);$
$W_1 = V_1 = (-1, 0, 0, 1); W_2 = V_2 - \text{proj}_{W_1} V_2 = (1, 0, 1, 1);$
$W_3 = V_3 - \text{proj}_{W_1} V_3 - \text{proj}_{W_2} V_3 = (1/6, 1, -1/3, 1/6);$

$$U_1 = W_1/||W_1|| = \left(-\tfrac{1}{2}\sqrt{2}, 0, 0, \tfrac{1}{2}\sqrt{2} \right)$$

$$U_2 = W_2/||W_2|| = \left(\tfrac{1}{3}\sqrt{3}, 0, \tfrac{1}{3}\sqrt{3}, \tfrac{1}{3}\sqrt{3} \right)$$

$$U_3 = W_3/||W_3|| = \left(\tfrac{1}{42}\sqrt{42}, \tfrac{1}{7}\sqrt{42}, -\tfrac{1}{21}\sqrt{42}, \tfrac{1}{42}\sqrt{42} \right)$$

Cópia Digital

5.3.5. Para encontrar o conjunto solução do sistema homogêneo vamos escalonar a matriz do sistema

$$\begin{bmatrix} 1 & 1 & -1 & 1 \\ 2 & 1 & 2 & -1 \\ 4 & 1 & 8 & -5 \\ -1 & 1 & -7 & 5 \end{bmatrix}$$

```
1a. eliminação:
linha 2 --> linha 2 + (-2)*linha 1
linha 3 --> linha 3 + (-4)*linha 1
linha 4 --> linha 4 + (1)*linha 1
```

$$\begin{bmatrix} 1 & 1 & -1 & 1 \\ 0 & -1 & 4 & -3 \\ 0 & -3 & 12 & -9 \\ 0 & 2 & -8 & 6 \end{bmatrix}$$

```
2a. eliminação:
linha 2 --> -1*linha 2
```

$$\begin{bmatrix} 1 & 1 & -1 & 1 \\ 0 & 1 & -4 & 3 \\ 0 & -3 & 12 & -9 \\ 0 & 2 & -8 & 6 \end{bmatrix}$$

```
linha 1 --> linha 1 + (-1)*linha 2
linha 3 --> linha 3 + (3)*linha 2
linha 4 --> linha 4 + (-2)*linha 2
```

$$\begin{bmatrix} 1 & 0 & 3 & -2 \\ 0 & 1 & -4 & 3 \\ 0 & 0 & 0 & 0 \\ 0 & 0 & 0 & 0 \end{bmatrix}$$

Cópia Digital

Temos duas variáveis livres para as quais atribuímos valores arbitrários, $z = \alpha$ e $w = \beta$. Estas são as variáveis que não estão associadas a pivôs. As outras variáveis devem ser escritas em função destas variáveis: $y = 4\alpha - 3\beta$ e $x = -3\alpha + 2\beta$. Assim, a solução geral do sistema é

$$X = \begin{bmatrix} x \\ y \\ z \\ w \end{bmatrix} = \begin{bmatrix} -3\alpha + 2\beta \\ 4\alpha - 3\beta \\ \alpha \\ \beta \end{bmatrix} = \alpha \begin{bmatrix} -3 \\ 4 \\ 1 \\ 0 \end{bmatrix} + \beta \begin{bmatrix} 2 \\ -3 \\ 0 \\ 1 \end{bmatrix}$$

Logo, os vetores $V_1 = (-3, 4, 1, 0)$ e $V_2 = (2, -3, 0, 1)$ geram o espaço solução do sistema homogêneo. Como um vetor não é múltiplo escalar do outro, então eles são LI e formam portanto uma base para o espaço solução. Vamos agora encontrar dois vetores ortogonais que estejam no espaço solução.

$W_1 = V_1 = (-3, 4, 1, 0)$ e

$W_2 = V_2 - \text{proj}_{W_1} V_2 = (-\frac{3}{7}, \frac{1}{7}, 1, \frac{9}{7})$

Agora, os vetores unitários na direção de cada um deles

$U_1 = \frac{W_1}{||W_1||} = (\frac{2}{\sqrt{14}}, -\frac{3}{\sqrt{14}}, 0, \frac{1}{\sqrt{14}})$ e

$U_2 = \frac{W_2}{||W_2||} = (-\frac{3}{2\sqrt{35}}, \frac{1}{2\sqrt{35}}, \frac{\sqrt{7}}{2\sqrt{5}}, \frac{9}{2\sqrt{35}})$.

5.3.6. $V_1 = (1, 2, -3); P_1 = (0, 0, 0);$

$V_2 = (2, 4, -6); P_2 = (0, 1, 2);$

$V_1 \times V_2 = (0, 0, 0)$

Como o produto vetorial de V_1 e V_2 (os dois vetores diretores das retas) é igual ao vetor nulo, então as retas são paralelas. Neste caso, os vetores V_1 e $\overrightarrow{P_1P_2}$ são não colineares e paralelos ao plano procurado.

$X = (x, y, z);$

$$\det \begin{bmatrix} \overrightarrow{P_1X} \\ V_1 \\ \overrightarrow{P_1P_2} \end{bmatrix} = \det \begin{bmatrix} x & y & z \\ 1 & 2 & -3 \\ 0 & 1 & 2 \end{bmatrix} = 7x - 2y + z$$

Assim, $7x - 2y + z = 0$ é a equação do plano, que passa pela origem, logo é um subespaço. Este subespaço consiste dos vetores da forma:

$$\begin{aligned} (\alpha, \beta, -7\alpha + 2\beta) &= (\alpha, 0, -7\alpha) + (0, \beta, 2\beta) \\ &= \alpha(1, 0, -7) + \beta(0, 1, 2) \end{aligned}$$

Cópia Digital

$V1 = (1, 0, -7); V2 = (0, 1, 2);$

$W1 = V1 = (1, 0, -7);$
$W2 = V2 - \text{proj}_{W1}\, V2 = (7/25, 1, 1/25)$

$U_1 = W_1/||W_1|| = \left(1/10\sqrt{2}, 0, -\frac{7}{10}\sqrt{2}\right)$

$U_2 = W_2/||W_2|| = \left(\frac{7}{45}\sqrt{3}, 5/9\sqrt{3}, 1/45\sqrt{3}\right)$

5.3.7. $V_1 = (1, 1, -1, 0); V_2 = (0, 2, 0, 1); V_3 = (-1, 0, 0, 1);$

$W_1 = V_1; W_2 = V_2 - \text{proj}_{W_1} V_2 = (-2/3, 4/3, 2/3, 1)$

$W_3 = V_3 - \text{proj}_{W_1} V_3 - \text{proj}_{W_2} V_3$
$= (-4/11, -3/11, -7/11, 6/11)$

$$U_1 = W_1/||W_1|| = \left(\frac{1}{3}\sqrt{3}, \frac{1}{3}\sqrt{3}, -\frac{1}{3}\sqrt{3}, 0\right)$$

$$U_2 = W_2/||W_2|| = \left(-\frac{2}{33}\sqrt{33}, \frac{4}{33}\sqrt{33}, \frac{2}{33}\sqrt{33}, \frac{1}{11}\sqrt{33}\right)$$

$U_3 = W_3/||W_3||$
$= \left(-\frac{2}{55}\sqrt{110}, -\frac{3}{110}\sqrt{110}, -\frac{7}{110}\sqrt{110}, \frac{3}{55}\sqrt{110}\right)$

5.3.8. $V_1 = (1, 1, 1); V_2 = (0, 1, 1); V_3 = (1, 2, 3);$

$W_1 = V_1; W_2 = V_2 - \text{proj}_{W_1} V_2 = (-2/3, 1/3, 1/3)$

$W_3 = V_3 - \text{proj}_{W_1} V_3 - \text{proj}_{W_2} V_3 = (0, -1/2, 1/2)$

$$U_1 = W_1/||W_1|| = \left(\tfrac{1}{3}\sqrt{3}, \tfrac{1}{3}\sqrt{3}, \tfrac{1}{3}\sqrt{3} \right)$$

$$U_2 = W_2/||W_2|| = \left(-\tfrac{1}{3}\sqrt{2}\sqrt{3}, \tfrac{1}{6}\sqrt{2}\sqrt{3}, \tfrac{1}{6}\sqrt{2}\sqrt{3} \right)$$

$$U_3 = W_3/||W_3|| = \left(0, -\tfrac{1}{2}\sqrt{2}, \tfrac{1}{2}\sqrt{2} \right)$$

5.3.9.

$$\frac{\overrightarrow{P_1P} \cdot N}{||N||} = \frac{|6+d|\sqrt{3}}{6} = \sqrt{3}$$

$$|6+d| = 6 \iff d = 0 \text{ ou } d = -12$$

Cópia Digital

Logo, os planos $2x+2y+2z=0$ e $2x+2y+2z-12=0$ satisfazem as condições do exercício. Apenas o primeiro plano é um subespaço. Este subespaço consiste dos vetores da forma:

$$\begin{aligned}(\alpha,\beta,-\alpha-\beta) &= (\alpha,0,-\alpha)+(0,\beta,-\beta)\\ &= \alpha(1,0,-1)+\beta(0,1,-1)\end{aligned}$$

$V_1=(1,0,-1); V_2=(0,1,-1);$

$W_1=V_1; W_2=V_2-\text{proj}_{W_1}V_2=(-1/2,1,-1/2)$

$U_1=W_1/||W_1||=\left(1/2\sqrt{2},0,-1/2\sqrt{2}\right)$

$U_2=W_2/||W_2||=\left(-1/6\sqrt{3}\sqrt{2},1/3\sqrt{3}\sqrt{2},-1/6\sqrt{3}\sqrt{2}\right).$

5.4. Mudança de Coordenadas (página 379)

5.4.1. (a) Resolvendo o sistema linear $AX=B$, em que

$$A=[V_1\ V_2]=\begin{bmatrix}\frac{1}{\sqrt{2}} & \frac{1}{\sqrt{2}} & 1\\ -\frac{1}{\sqrt{2}} & \frac{1}{\sqrt{2}} & 3\end{bmatrix}$$

$$A=[V_1\ V_2=\begin{bmatrix}\frac{1}{\sqrt{2}} & \frac{1}{\sqrt{2}}\\ -\frac{1}{\sqrt{2}} & \frac{1}{\sqrt{2}}\end{bmatrix},\quad B=P=\begin{bmatrix}1\\3\end{bmatrix}$$

obtemos as coordenadas de P em relação ao sistema $\mathcal{S}$:

$$X=A^tB=\begin{bmatrix}-\sqrt{2}\\ 2\sqrt{2}\end{bmatrix}.$$

(b) Resolvendo o sistema linear $AX=B$, em que

$$A=[V_1\ V_2\ V_3]=\begin{bmatrix}\frac{1}{\sqrt{2}} & 0 & \frac{1}{\sqrt{2}}\\ -\frac{1}{\sqrt{2}} & 0 & \frac{1}{\sqrt{2}}\\ 0 & 1 & 0\end{bmatrix}, B=P=\begin{bmatrix}2\\-1\\2\end{bmatrix}$$

obtemos as coordenadas de P em relação ao sistema $\mathcal{S}$:

$$X=A^tB=\begin{bmatrix}3\sqrt{2}/2\\ 2\\ \sqrt{2}/2\end{bmatrix}$$

Cópia Digital

5.4.2. (a)

$$\begin{bmatrix} -\frac{1}{\sqrt{2}} & \frac{1}{\sqrt{2}} \\ \frac{1}{\sqrt{2}} & \frac{1}{\sqrt{2}} \end{bmatrix} \begin{bmatrix} 2 \\ 1 \end{bmatrix} = \begin{bmatrix} -\frac{1}{\sqrt{2}} \\ \frac{3}{\sqrt{2}} \end{bmatrix}$$

(b)

$$\begin{bmatrix} 0 & 1 & 0 \\ \frac{1}{\sqrt{2}} & 0 & \frac{1}{\sqrt{2}} \\ -\frac{1}{\sqrt{2}} & 0 & \frac{1}{\sqrt{2}} \end{bmatrix} \begin{bmatrix} -1 \\ 1 \\ 2 \end{bmatrix} = \begin{bmatrix} 1 \\ \frac{1}{\sqrt{2}} \\ \frac{3}{\sqrt{2}} \end{bmatrix}$$

5.4.3. As coordenadas de U_1, U_2 e U_3 em relação ao sistema $\mathcal{S} = \{O, U_1, U_2, U_3\}$ são dadas por $\begin{bmatrix} 1 \\ 0 \\ 0 \end{bmatrix}$, $\begin{bmatrix} 0 \\ 1 \\ 0 \end{bmatrix}$ e $\begin{bmatrix} 0 \\ 0 \\ 1 \end{bmatrix}$, respectivamente. Assim, $U_1 = \begin{bmatrix} 1 & 0 & 0 \\ 0 & 1/2 & -\sqrt{3}/2 \\ 0 & \sqrt{3}/2 & 1/2 \end{bmatrix} \begin{bmatrix} 1 \\ 0 \\ 0 \end{bmatrix} = \begin{bmatrix} 1 \\ 0 \\ 0 \end{bmatrix}$, $U_2 = \begin{bmatrix} 1 & 0 & 0 \\ 0 & 1/2 & -\sqrt{3}/2 \\ 0 & \sqrt{3}/2 & 1/2 \end{bmatrix} \begin{bmatrix} 0 \\ 1 \\ 0 \end{bmatrix} = \begin{bmatrix} 0 \\ 1/2 \\ \sqrt{3}/2 \end{bmatrix}$ e $U_3 = \begin{bmatrix} 1 & 0 & 0 \\ 0 & 1/2 & -\sqrt{3}/2 \\ 0 & \sqrt{3}/2 & 1/2 \end{bmatrix} \begin{bmatrix} 0 \\ 0 \\ 1 \end{bmatrix} = \begin{bmatrix} 0 \\ -\sqrt{3}/2 \\ 1/2 \end{bmatrix}$

5.4.4. Sejam $a = \cos\theta$ e $b = \operatorname{sen}\theta$.

$$\begin{bmatrix} a & -b \\ b & a \end{bmatrix} \begin{bmatrix} \sqrt{3} \\ -1 \end{bmatrix} = \begin{bmatrix} b + \sqrt{3}\,a \\ \sqrt{3}\,b - a \end{bmatrix} = \begin{bmatrix} \sqrt{3} \\ 1 \end{bmatrix}$$

Resolvendo-se o sistema $b + \sqrt{3}\,a = \sqrt{3}$ e $\sqrt{3}\,b - a = 1$ obtemos $a = 1/2$ e $b = \sqrt{3}/2$.
Logo, a rotação é de $\arccos(1/2) = \pi/3$.

5.4.5. (a) Fazendo $z = 0$ obtemos $3x - \sqrt{3}y = 0$. Tomando $x = \sqrt{3}$, obtemos $y = 3$. Assim, podemos tomar como primeiro vetor da base do plano.

$$V_1 = (\sqrt{3}, 3, 0).$$

Fazendo $y = 0$ obtemos $3x + 2z = 0$. Tomando $x = -2$, obtemos $z = 3$. Assim, podemos tomar como segundo vetor da base do plano

$$V_2 = (-2, 0, 3).$$

Agora vamos encontrar uma base ortogonal do plano

$$W_1 = V_1 = (\sqrt{3}, 3, 0)$$

Cópia Digital

$$\begin{aligned} W_2 &= V_2 - \text{proj}_{W_1} V_2 \\ &= (-2,0,3) - \frac{-2\sqrt{3}}{12}(\sqrt{3},3,0) \\ &= (-\frac{3}{2},\frac{\sqrt{3}}{2},3) = \frac{1}{2}(-3,\sqrt{3},6) \end{aligned}$$

(b) Para completar a uma base ortogonal de $\mathbb{R}^3$ basta completarmos com o vetor normal do plano $W_3 = (3,-\sqrt{3},2)$. Assim, a base ortonormal do $\mathbb{R}^3$ é

$$U_1 = \frac{1}{2\sqrt{3}}(\sqrt{3},3,0) = (\frac{1}{2},\frac{\sqrt{3}}{2},0)$$

$$U_2 = \frac{1}{4\sqrt{3}}(-3,\sqrt{3},6) = (-\frac{\sqrt{3}}{4},\frac{1}{4},\frac{\sqrt{3}}{2})$$

$$U_3 = \frac{1}{4}(3,-\sqrt{3},2) = (\frac{3}{4},-\frac{\sqrt{3}}{4},\frac{1}{2})$$

(c) Seja

$$Q = [\, U_1\ U_2\ U_3 \,]$$

$$X = QX' \quad X' = Q^t X$$

$$[\vec{i}]_{\{O,U_1,U_2,U_3\}} = Q^t[\,1\,0\,0\,]^t = (\frac{1}{2},-\frac{\sqrt{3}}{4},\frac{3}{4})$$

$$[\vec{j}]_{\{O,U_1,U_2,U_3\}} = Q^t[\,0\,1\,0\,]^t = (\frac{\sqrt{3}}{2},\frac{1}{4},-\frac{\sqrt{3}}{4})$$

$$[\vec{k}]_{\{O,U_1,U_2,U_3\}} = Q^t[\,0\,0\,1\,]^t = (0,\frac{\sqrt{3}}{2},\frac{1}{2})$$

5.4.6.

$$\begin{bmatrix} x' \\ y' \\ z' \end{bmatrix} = \begin{bmatrix} 1 & 0 & 0 \\ 0 & \cos\theta & \operatorname{sen}\theta \\ 0 & -\operatorname{sen}\theta & \cos\theta \end{bmatrix} \begin{bmatrix} x \\ y \\ z \end{bmatrix}$$

Cópia Digital

6.1. Diagonalização de Matrizes (página 409)

6.1.1.

(a) $\det(A-\lambda I_2) = \det\begin{bmatrix} 1-\lambda & 1 \\ 1 & 1-\lambda \end{bmatrix} = -2\lambda+\lambda^2 = 0 \iff \lambda = 0$ ou $\lambda = 2$

Para $\lambda = 0$, a solução do sistema $(A-\lambda I_2)X = \bar{0}$ é

$$\mathbb{V}_0 = \{(-\alpha,\alpha) \mid \alpha \in \mathbb{R}\}$$

Para $\lambda = 2$, a solução do sistema $(A-\lambda I_2)X = \bar{0}$ é

$$\mathbb{V}_2 = \{(\alpha,\alpha) \mid \alpha \in \mathbb{R}\}$$

(b) $\det(A-\lambda I_2) = \det\begin{bmatrix} 1-\lambda & -1 \\ 2 & 4-\lambda \end{bmatrix} = 6-5\lambda+\lambda^2 = 0 \iff \lambda = 2$ ou $\lambda = 3$

Para $\lambda = 2$, a solução do sistema $(A-\lambda I_2)X = \bar{0}$ é

$$\mathbb{V}_2 = \{(-\alpha,\alpha) \mid \alpha \in \mathbb{R}\}$$

Para $\lambda = 3$, a solução do sistema $(A-\lambda I_2)X = \bar{0}$ é

$$\mathbb{V}_3 = \{(-\alpha,2\alpha) \mid \alpha \in \mathbb{R}\}$$

(c) $\det(A-\lambda I_3) = \det\begin{bmatrix} -\lambda & 1 & 2 \\ 0 & -\lambda & 3 \\ 0 & 0 & -\lambda \end{bmatrix} = -\lambda^3 = 0 \iff \lambda = 0$. Para $\lambda = 0$, a solução do sistema $(A-\lambda I_3)X = \bar{0}$ é

$$\mathbb{V}_0 = \{(\alpha,0,0) \mid \alpha \in \mathbb{R}\}$$

(d)

$$\det(A-\lambda I_3) = \det\begin{bmatrix} 1-\lambda & 0 & 0 \\ -1 & 3-\lambda & 0 \\ 3 & 2 & -\lambda-2 \end{bmatrix} = 0 \iff \lambda = -2 \text{ ou } \lambda = 1 \text{ ou } \lambda = 3$$

Para $\lambda = -2$, a solução do sistema $(A-\lambda I_3)X = \bar{0}$ é

$$\mathbb{V}_{-2} = \{(0,0,\alpha) \mid \alpha \in \mathbb{R}\}$$

Cópia Digital

Para $\lambda = 1$, a solução do sistema $(A - \lambda I_3)X = \bar{0}$ é

$$\mathbb{V}_1 = \{(6\alpha, 3\alpha, 8\alpha) \mid \alpha \in \mathbb{R}\}$$

Para $\lambda = 3$, a solução do sistema $(A - \lambda I_3)X = \bar{0}$ é

$$\mathbb{V}_3 = \{(0, 5\alpha, 2\alpha) \mid \alpha \in \mathbb{R}\}$$

(e)

$$\det(A - \lambda I_3) = \det \begin{bmatrix} 2-\lambda & -2 & 3 \\ 0 & 3-\lambda & -2 \\ 0 & -1 & 2-\lambda \end{bmatrix} = 0 \iff \lambda = 1 \text{ ou } \lambda = 2 \text{ ou } \lambda = 4.$$

Para $\lambda = 1$, a solução do sistema $(A - \lambda I_3)X = \bar{0}$ é

$$\mathbb{V}_1 = \{(-\alpha, \alpha, \alpha) \mid \alpha \in \mathbb{R}\}$$

Para $\lambda = 2$, a solução do sistema $(A - \lambda I_3)X = \bar{0}$ é

$$\mathbb{V}_2 = \{(\alpha, 0, 0) \mid \alpha \in \mathbb{R}\}$$

Para $\lambda = 4$, a solução do sistema $(A - \lambda I_3)X = \bar{0}$ é

$$\mathbb{V}_4 = \{(7\alpha, -4\alpha, 2\alpha) \mid \alpha \in \mathbb{R}\}$$

(f)

$$\det(A - \lambda I_3) = \det \begin{bmatrix} 2-\lambda & 2 & 3 \\ 1 & 2-\lambda & 1 \\ 2 & -2 & 1-\lambda \end{bmatrix} = 0 \iff \lambda = -1 \text{ ou } \lambda = 2 \text{ ou } \lambda = 4.$$

Para $\lambda = -1$, a solução do sistema $(A - \lambda I_3)X = \bar{0}$ é $\mathbb{V}_{-1} = \{(-\alpha, 0, \alpha) \mid \alpha \in \mathbb{R}\}$,
Para $\lambda = 2$, a solução do sistema $(A - \lambda I_3)X = \bar{0}$ é $\mathbb{V}_2 = \{(-2\alpha, -3\alpha, 2\alpha) \mid \alpha \in \mathbb{R}\}$
Para $\lambda = 4$, a solução do sistema $(A - \lambda I_3)X = \bar{0}$ é $\mathbb{V}_4 = \{(8\alpha, 5\alpha, 2\alpha) \mid \alpha \in \mathbb{R}\}$

6.1.2. (a)

$$\det(A - \lambda I_3) = \det \begin{bmatrix} 2-\lambda & 0 & 0 \\ 3 & -\lambda-1 & 0 \\ 0 & 4 & 3-\lambda \end{bmatrix} = 0 \iff \lambda = -1 \text{ ou } \lambda = 2 \text{ ou } \lambda = 3.$$

Para $\lambda = -1$, a solução do sistema $(A - \lambda I_3)X = \bar{0}$ é $\mathbb{V}_{-1} = \{(0, -\alpha, \alpha) \mid \alpha \in \mathbb{R}\}$. $\{(0, -1, 1)\}$ é base para $\mathbb{V}_{-1}$, pois gera $\mathbb{V}_{-1}$ $((0, -\alpha, \alpha) = \alpha(0, -1, 1))$ e um vetor não nulo é LI.
Para $\lambda = 2$, a solução do sistema $(A - \lambda I_3)X = \bar{0}$ é $\mathbb{V}_2 = \{(-\alpha, -\alpha, 4\alpha) \mid \alpha \in \mathbb{R}\}$. $\{(-1, -1, 4)\}$ é base para $\mathbb{V}_2$, pois gera $\mathbb{V}_2$ $((-\alpha, -\alpha, 4\alpha) = \alpha(-1, -1, 4))$ e um vetor não nulo é LI.
Para $\lambda = 3$, a solução do sistema $(A - \lambda I_3)X = \bar{0}$ é $\mathbb{V}_3 = \{(0, 0, \alpha) \mid \alpha \in \mathbb{R}\}$. $\{(0, 0, 1)\}$ é base para $\mathbb{V}_3$, pois gera $\mathbb{V}_3$ $((0, 0, \alpha) = \alpha(0, 0, 1))$ e um vetor não nulo é LI.

Cópia Digital

(b)

$$\det(A-\lambda I_3) = \det\begin{bmatrix} 2-\lambda & 3 & 0 \\ 0 & 1-\lambda & 0 \\ 0 & 0 & 2-\lambda \end{bmatrix} = 0 \iff \lambda = 1 \text{ ou } \lambda = 2.$$

Para $\lambda = 1$, a solução do sistema $(A-\lambda I_3)X = \bar{0}$ é $\mathbb{V}_1 = \{(-3\alpha, \alpha, 0) \mid \alpha \in \mathbb{R}\}$. $\{(-3,1,0)\}$ é base para $\mathbb{V}_1$, pois gera $\mathbb{V}_1$ $((-3\alpha,\alpha,0) = \alpha(-3,1,0))$ e um vetor não nulo é LI.
Para $\lambda = 2$, a solução do sistema $(A-\lambda I_3)X = \bar{0}$ é $\mathbb{V}_2 = \{(\alpha, 0, \beta) \mid \alpha, \beta \in \mathbb{R}\}$. $\{V_1 = (1,0,0), V_2 = (0,0,1)\}$ é base para $\mathbb{V}_2$, pois gera $\mathbb{V}_2$ $((\alpha,0,\beta) = \alpha(1,0,0) + \beta(0,0,1))$ e é LI ($xV_1 + yV_2 = \bar{0}$ se, e somente se, $(x,0,y) = (0,0,0)$ ou $x = 0$ e $y = 0$).

(c)

$$\det(A-\lambda I_4) = \det\begin{bmatrix} 1-\lambda & 2 & 3 & 4 \\ 0 & -\lambda-1 & 3 & 2 \\ 0 & 0 & 3-\lambda & 3 \\ 0 & 0 & 0 & 2-\lambda \end{bmatrix} = 0 \iff \lambda = -1 \text{ ou } \lambda = 1 \text{ ou } \lambda = 2 \text{ ou } \lambda = 3.$$

Para $\lambda = -1$, a solução do sistema $(A-\lambda I_4)X = \bar{0}$ é $\mathbb{V}_{-1} = \{(-\alpha, \alpha, 0, 0) \mid \alpha \in \mathbb{R}\}$. $\{(-1,1,0,0)\}$ é base para $\mathbb{V}_{-1}$, pois gera $\mathbb{V}_{-1}$ $((-\alpha,\alpha,0,0) = \alpha(-1,1,0,0))$ e um vetor não nulo é LI.
Para $\lambda = 1$, a solução do sistema $(A-\lambda I_4)X = \bar{0}$ é $\mathbb{V}_1 = \{(\alpha, 0, 0, 0) \mid \alpha \in \mathbb{R}\}$. $\{(1,0,0,0)\}$ é base para $\mathbb{V}_1$, pois gera $\mathbb{V}_1$ $((\alpha,0,0,0) = \alpha(1,0,0,0))$ e um vetor não nulo é LI.
Para $\lambda = 2$, a solução do sistema $(A-\lambda I_4)X = \bar{0}$ é $\mathbb{V}_2 = \{(-29\alpha, -7\alpha, -9\alpha, 3\alpha) \mid \alpha \in \mathbb{R}\}$. $\{(-29,-7,-9,3)\}$ é base para $\mathbb{V}_2$, pois gera $\mathbb{V}_2$ $((-29\alpha,-7\alpha,-9\alpha,3\alpha) = \alpha(-29,-7,-9,3))$ e um vetor não nulo é LI.
Para $\lambda = 3$, a solução do sistema $(A-\lambda I_4)X = \bar{0}$ é $\mathbb{V}_3 = \{(9\alpha, 3\alpha, 4\alpha, 0) \mid \alpha \in \mathbb{R}\}$. $\{(9,3,4,0)\}$ é base para $\mathbb{V}_3$, pois gera $\mathbb{V}_3$ $((9\alpha,3\alpha,4\alpha,0) = \alpha(9,3,4,0))$ e um vetor não nulo é LI.

(d)

$$\det(A-\lambda I_4) = \det\begin{bmatrix} 2-\lambda & 2 & 3 & 4 \\ 0 & 2-\lambda & 3 & 2 \\ 0 & 0 & 1-\lambda & 1 \\ 0 & 0 & 0 & 1-\lambda \end{bmatrix} = 0 \iff \lambda = 1 \text{ ou } \lambda = 2.$$

Para $\lambda = 1$, a solução do sistema $(A-\lambda I_4)X = \bar{0}$ é $\mathbb{V}_1 = \{(3\alpha, -3\alpha, \alpha, 0) \mid \alpha \in \mathbb{R}\}$. $\{(3,-3,1,0)\}$ é base para $\mathbb{V}_1$, pois gera $\mathbb{V}_1$ $((3\alpha,-3\alpha,\alpha,0) = \alpha(3,-3,1,0))$ e um vetor não nulo é LI.
Para $\lambda = 2$, a solução do sistema $(A-\lambda I_4)X = \bar{0}$ é $\mathbb{V}_2 = \{(\alpha, 0, 0, 0) \mid \alpha \in \mathbb{R}\}$. $\{(1,0,0,0)\}$ é base para $\mathbb{V}_2$, pois gera $\mathbb{V}_2$ $((\alpha,0,0,0) = \alpha(1,0,0,0))$ e um vetor não nulo é LI.

6.1.3. (a)

$$\det(A-\lambda I_2) = \det\begin{bmatrix} 1-\lambda & 4 \\ 1 & -\lambda-2 \end{bmatrix} = 0 \iff \lambda = -3 \text{ ou } \lambda = 2.$$

A matriz A possui dois autovalores diferentes, logo possui dois autovetores LI. A matriz A é diagonalizável pois, é 2×2 e possui dois autovetores LI.

Cópia Digital

(b)

$$\det(A-\lambda I_2) = \det\begin{bmatrix} 1-\lambda & 0 \\ -2 & 1-\lambda \end{bmatrix} = 0 \iff \lambda = 1.$$

Para $\lambda = 1$, a solução do sistema $(A-\lambda I_2)X = \bar{0}$ é

$$\mathbb{V}_1 = \{(\alpha, 0) \mid \alpha \in \mathbb{R}\}$$

A matriz A não é diagonalizável pois, é 2×2 e não possui dois autovetores LI.

(c)

$$\det(A-\lambda I_3) = \det\begin{bmatrix} 1-\lambda & 1 & -2 \\ 4 & -\lambda & 4 \\ 1 & -1 & 4-\lambda \end{bmatrix} = 0 \iff \lambda = 0 \text{ ou } \lambda = 2 \text{ ou } \lambda = 3.$$

A matriz A possui três autovalores diferentes, logo possui três autovetores LI. A matriz A é diagonalizável pois, é 3×3 e possui três autovetores LI.

(d)

$$\det(A-\lambda I_3) = \det\begin{bmatrix} 1-\lambda & 2 & 3 \\ 0 & -\lambda-1 & 2 \\ 0 & 0 & 2-\lambda \end{bmatrix} = 0 \iff \lambda = -1 \text{ ou } \lambda = 1 \text{ ou } \lambda = 2.$$

A matriz A possui três autovalores diferentes, logo possui três autovetores LI. A matriz A é diagonalizável pois, é 3×3 e possui três autovetores LI.

6.1.4. (a)

$$\det(A-\lambda I_3) = \det\begin{bmatrix} 1-\lambda & 1 & 2 \\ 0 & 1-\lambda & 0 \\ 0 & 1 & 3-\lambda \end{bmatrix} = 0 \iff \lambda = 1 \text{ ou } \lambda = 3.$$

Para $\lambda = 1$, a solução do sistema $(A-\lambda I_3)X = \bar{0}$ é $\mathbb{V}_1 = \{(\beta, -2\alpha, \alpha) \mid \alpha, \beta \in \mathbb{R}\}$. $\{(1,0,0), (0,-2,1)\}$ é base para $\mathbb{V}_1$, pois gera $\mathbb{V}_1$ $((\beta, -2\alpha, \alpha) = \alpha(0,-2,1) + \beta(1,0,0))$ e são LI (um vetor não é múltiplo escalar do outro).
Para $\lambda = 3$, a solução do sistema $(A-\lambda I_3)X = \bar{0}$ é $\mathbb{V}_3 = \{((\alpha, 0, \alpha) \mid \alpha \in \mathbb{R}\}$. $\{(1,0,1)\}$ é base para $\mathbb{V}_3$, pois gera $\mathbb{V}_3$ $((\alpha, 0, \alpha) = \alpha(1,0,1))$ e um vetor não nulo é LI.

$$P = \begin{bmatrix} 1 & 0 & 1 \\ 0 & -2 & 0 \\ 0 & 1 & 1 \end{bmatrix} \quad \text{e} \quad D = \begin{bmatrix} 1 & 0 & 0 \\ 0 & 1 & 0 \\ 0 & 0 & 3 \end{bmatrix}$$

(b)

$$\det(A-\lambda I_3) = \det\begin{bmatrix} 4-\lambda & 2 & 3 \\ 2 & 1-\lambda & 2 \\ -1 & -2 & -\lambda \end{bmatrix} = 0 \iff \lambda = 1 \text{ ou } \lambda = 3.$$

Cópia Digital

Para $\lambda = 1$, a solução do sistema $(A - \lambda I_3)X = \bar{0}$ é $\mathbb{V}_1 = \{(-\alpha, 0, \alpha) \mid \alpha \in \mathbb{R}\}$. $\{(-1, 0, 1)\}$ é base para $\mathbb{V}_1$, pois gera $\mathbb{V}_1$ $((-\alpha, 0, \alpha) = \alpha(-1, 0, 1))$ e um vetor não nulo é LI.

Para $\lambda = 2$, a solução do sistema $(A - \lambda I_3)X = \bar{0}$ é $\mathbb{V}_2 = \{(-5\alpha, -2\alpha, 3\alpha) \mid \alpha \in \mathbb{R}\}$. $\{(-5, -2, 3)\}$ é base para $\mathbb{V}_2$, pois gera $\mathbb{V}_2$ $((-5\alpha, -2\alpha, 3\alpha) = \alpha(-5, -2, 3))$ e um vetor não nulo é LI.

A matriz não é diagonalizável pois só possui dois autovalores e cada um deles só possui um autovetor LI associado.

(c)

$$\det(A - \lambda I_3) = \det \begin{bmatrix} 1-\lambda & 2 & 3 \\ 0 & 1-\lambda & 0 \\ 2 & 1 & 2-\lambda \end{bmatrix} = 0 \iff \lambda = -1 \text{ ou } \lambda = 1 \text{ ou } \lambda = 4.$$

Para $\lambda = -1$, a solução do sistema $(A - \lambda I_3)X = \bar{0}$ é $\mathbb{V}_{-1} = \{(-3\alpha, 0, 2\alpha) \mid \alpha \in \mathbb{R}\}$. $\{(-3, 0, 2)\}$ é base para $\mathbb{V}_{-1}$, pois gera $\mathbb{V}_{-1}$ $((-3\alpha, 0, 2\alpha) = \alpha(-3, 0, 2))$ e um vetor não nulo é LI.

Para $\lambda = 1$, a solução do sistema $(A - \lambda I_3)X = \bar{0}$ é $\mathbb{V}_1 = \{(\alpha, -6\alpha, 4\alpha) \mid \alpha \in \mathbb{R}\}$. $\{(1, -6, 4)\}$ é base para $\mathbb{V}_1$, pois gera $\mathbb{V}_1$ $((\alpha, -6\alpha, 4\alpha) = \alpha(1, -6, 4))$ e um vetor não nulo é LI.

Para $\lambda = 4$, a solução do sistema $(A - \lambda I_3)X = \bar{0}$ é $\mathbb{V}_4 = \{(\alpha, 0, \alpha) \mid \alpha \in \mathbb{R}\}$. $\{(1, 0, 1)\}$ é base para $\mathbb{V}_4$, pois gera $\mathbb{V}_4$ $((\alpha, 0, \alpha) = \alpha(1, 0, 1))$ e um vetor não nulo é LI.

$$P = \begin{bmatrix} -3 & 1 & 1 \\ 0 & -6 & 0 \\ 2 & 4 & 1 \end{bmatrix} \quad \text{e} \quad D = \begin{bmatrix} -1 & 0 & 0 \\ 0 & 1 & 0 \\ 0 & 0 & 4 \end{bmatrix}$$

(d)

$$\det(A - \lambda I_3) = \det \begin{bmatrix} 3-\lambda & -2 & 1 \\ 0 & 2-\lambda & 0 \\ 0 & 0 & -\lambda \end{bmatrix} = 0 \iff \lambda = 0 \text{ ou } \lambda = 2 \text{ ou } \lambda = 3.$$

Para $\lambda = 0$, a solução do sistema $(A - \lambda I_3)X = \bar{0}$ é $\mathbb{V}_0 = \{(-\alpha, 0, 3\alpha) \mid \alpha \in \mathbb{R}\}$. $\{(-1, 0, 3)\}$ é base para $\mathbb{V}_0$, pois gera $\mathbb{V}_0$ $((-\alpha, 0, 3\alpha) = \alpha(-1, 0, 3))$ e um vetor não nulo é LI.

Para $\lambda = 2$, a solução do sistema $(A - \lambda I_3)X = \bar{0}$ é $\mathbb{V}_2 = \{(2\alpha, \alpha, 0) \mid \alpha \in \mathbb{R}\}$. $\{(2, 1, 0)\}$ é base para $\mathbb{V}_2$, pois gera $\mathbb{V}_2$ $((2\alpha, \alpha, 0) = \alpha(2, 1, 0))$ e um vetor não nulo é LI.

Para $\lambda = 3$, a solução do sistema $(A - \lambda I_3)X = \bar{0}$ é $\mathbb{V}_3 = \{(\alpha, 0, 0) \mid \alpha \in \mathbb{R}\}$. $\{(1, 0, 0)\}$ é base para $\mathbb{V}_3$, pois gera $\mathbb{V}_3$ $((\alpha, 0, 0) = \alpha(1, 0, 0))$ e um vetor não nulo é LI.

$$P = \begin{bmatrix} -1 & 2 & 1 \\ 0 & 1 & 0 \\ 3 & 0 & 0 \end{bmatrix} \quad \text{e} \quad D = \begin{bmatrix} 0 & 0 & 0 \\ 0 & 2 & 0 \\ 0 & 0 & 3 \end{bmatrix}$$

6.1.5. (a) Se V é autovetor de A então $AV = \lambda V$, ou seja, AV é um múltiplo escalar de V. Assim, concluímos que V_1 é autovetor associado a $\lambda_1 = 1/2$, V_2 é autovetor associado a $\lambda_2 = 1/3$ e V_3 é autovetor associado a $\lambda_3 = 1/2$.

Cópia Digital

(b) V_1 e V_3 são autovetores associados a $1/2$ e V_2 associado a $1/3$. Como $\{V_1, V_3\}$ é LI (um não é múltiplo escalar do outro) e ao juntarmos autovetores LI associados a diferentes autovalores eles continuam LI, então a matriz A tem 3 autovetores LI. Como ela é 3×3, é portanto diagonalizável.

6.1.6. (a)

$$\begin{bmatrix} 0 & 1 \\ -a^2 & 0 \end{bmatrix}, \ a \neq 0$$

(b)

$$\begin{bmatrix} 0 & 1 \\ -a^2 & -2a \end{bmatrix}$$

(c)

$$\begin{bmatrix} 0 & 1 & 0 \\ -a^2 & -2a & 0 \\ 0 & 0 & 1 \end{bmatrix}$$

6.1.7. (a) Os autovalores da matriz A são os valores de λ tais que existe $X \neq \tilde{0}$ tal que $AX = \lambda X$ ou equivalentemente $(A - \lambda I_4)X = \tilde{0}$ tem solução não trivial.

$(A - \lambda I_4)X = \tilde{0}$ tem solução não trivial se, e somente se, $\det(A - \lambda I_4) = 0$.

$$\det(A - \lambda I_4) = \begin{bmatrix} -\lambda & 1 & -5 & -3 \\ 2 & -\lambda - 2 & -4 & 0 \\ -1 & 2 & 4 - \lambda & 0 \\ 2 & -4 & -4 & 2 - \lambda \end{bmatrix}$$

```
1a. eliminação:
linha 3<--> linha 1
```

$$\det(A - \lambda I_4) = -\det \begin{bmatrix} -1 & 2 & 4 - \lambda & 0 \\ 2 & -\lambda - 2 & -4 & 0 \\ -\lambda & 1 & -5 & -3 \\ 2 & -4 & -4 & 2 - \lambda \end{bmatrix}$$

```
linha 1 --> -linha 1
```

$$\det(A - \lambda I_4) = \det \begin{bmatrix} 1 & -2 & \lambda - 4 & 0 \\ 2 & -\lambda - 2 & -4 & 0 \\ -\lambda & 1 & -5 & -3 \\ 2 & -4 & -4 & 2 - \lambda \end{bmatrix}$$

Cópia Digital

```
linha 2 --> linha 2 + (-2)*linha 1
linha 3 --> linha 3 + (lambda)*linha 1
linha 4 --> linha 4 + (-2)*linha 1
```

$$\det(A-\lambda I_4) = \det\begin{bmatrix} 1 & -2 & \lambda-4 & 0 \\ 0 & 2-\lambda & 4-2\lambda & 0 \\ 0 & 1-2\lambda & \lambda^2-4\lambda-5 & -3 \\ 0 & 0 & 4-2\lambda & 2-\lambda \end{bmatrix}$$

Expandindo-se em cofatores em relação a 1ª coluna obtemos

$$\det(A-\lambda I_4) = \det\begin{bmatrix} 2-\lambda & 4-2\lambda & 0 \\ 1-2\lambda & \lambda^2-4\lambda-5 & -3 \\ 0 & 4-2\lambda & 2-\lambda \end{bmatrix}$$

Expandindo-se em cofatores em relação a 1ª linha obtemos

$$\begin{aligned}\det(A-\lambda I_4) &= (2-\lambda)\det\begin{bmatrix} \lambda^2-4\lambda-5 & -3 \\ 4-2\lambda & 2-\lambda \end{bmatrix} - (4-2\lambda)\det\begin{bmatrix} 1-2\lambda & -3 \\ 0 & 2-\lambda \end{bmatrix} \\ &= (2-\lambda)\left(\det\begin{bmatrix} \lambda^2-4\lambda-5 & -3 \\ 4-2\lambda & 2-\lambda \end{bmatrix} - 2\det\begin{bmatrix} 1-2\lambda & -3 \\ 0 & 2-\lambda \end{bmatrix}\right) \\ &= (2-\lambda)^2\left(\det\begin{bmatrix} \lambda^2-4\lambda-5 & -3 \\ 2 & 1 \end{bmatrix} - 2\det\begin{bmatrix} 1-2\lambda & -3 \\ 0 & 1 \end{bmatrix}\right) \\ &= (2-\lambda)^2(\lambda^2-1) = (2-\lambda)^2(\lambda-1)(\lambda+1)\end{aligned}$$

Assim, $\det(A-\lambda I_4) = 0$ se, e somente se, $\lambda = 2$ ou $\lambda = 1$ ou $\lambda = -1$.

(b) Para $\lambda_1 = 2$ temos que resolver o sistema $(A-2I_4)X = \bar{0}$. Para isso vamos escalonar a matriz do sistema

$$A - 2I_4 = \begin{bmatrix} -2 & 1 & -5 & -3 \\ 2 & -4 & -4 & 0 \\ -1 & 2 & 2 & 0 \\ 2 & -4 & -4 & 0 \end{bmatrix}$$

```
1a. eliminação:
linha 3<--> linha 1
```

$$\begin{bmatrix} -1 & 2 & 2 & 0 \\ 2 & -4 & -4 & 0 \\ -2 & 1 & -5 & -3 \\ 2 & -4 & -4 & 0 \end{bmatrix}$$

Cópia Digital

```
linha 1 --> -1*linha 1
```

$$\begin{bmatrix} 1 & -2 & -2 & 0 \\ 2 & -4 & -4 & 0 \\ -2 & 1 & -5 & -3 \\ 2 & -4 & -4 & 0 \end{bmatrix}$$

```
linha 2 --> linha 2 + (-2)*linha 1
linha 3 --> linha 3 + (2)*linha 1
linha 4 --> linha 4 + (-2)*linha 1
```

$$\begin{bmatrix} 1 & -2 & -2 & 0 \\ 0 & 0 & 0 & 0 \\ 0 & -3 & -9 & -3 \\ 0 & 0 & 0 & 0 \end{bmatrix}$$

```
2a. eliminação:
linha 3<--> linha 2
```

$$\begin{bmatrix} 1 & -2 & -2 & 0 \\ 0 & -3 & -9 & -3 \\ 0 & 0 & 0 & 0 \\ 0 & 0 & 0 & 0 \end{bmatrix}$$

```
linha 2 --> -(1/3)*linha 2
```

$$\begin{bmatrix} 1 & -2 & -2 & 0 \\ 0 & 1 & 3 & 1 \\ 0 & 0 & 0 & 0 \\ 0 & 0 & 0 & 0 \end{bmatrix}$$

```
linha 1 --> linha 1 + (2)*linha 2
```

$$\begin{bmatrix} 1 & 0 & 4 & 2 \\ 0 & 1 & 3 & 1 \\ 0 & 0 & 0 & 0 \\ 0 & 0 & 0 & 0 \end{bmatrix}$$

Fazendo $w = \alpha$ e $z = \beta$, temos que $y = -\alpha - 3\beta$ e $x = -2\alpha - 4\beta$. Assim, a solução do sistema $AX = 2X$ é

$$X = \begin{bmatrix} x \\ y \\ z \\ w \end{bmatrix} = \begin{bmatrix} -2\alpha - 4\beta \\ -\alpha - 3\beta \\ \beta \\ \alpha \end{bmatrix} = \alpha \begin{bmatrix} -2 \\ -1 \\ 0 \\ 1 \end{bmatrix} + \beta \begin{bmatrix} -4 \\ -3 \\ 1 \\ 0 \end{bmatrix}, \quad \alpha, \beta \in \mathbb{R}.$$

Assim, $V_1 = (-2, -1, 0, 1)$ e $V_2 = (-4, -3, 1, 0)$ formam uma base para o espaço solução do sistema homogêneo $(A - 2I_4)X = \bar{0}$, pois são LI(um não é múltiplo escalar do outro) e geram o subespaço.

Cópia Digital

Para $\lambda_2 = 1$ temos que resolver o sistema $(A - I_4)X = \bar{0}$. Para isso vamos escalonar a matriz do sistema

$$A - I_4 = \begin{bmatrix} -1 & 1 & -5 & -3 \\ 2 & -3 & -4 & 0 \\ -1 & 2 & 3 & 0 \\ 2 & -4 & -4 & 1 \end{bmatrix}$$

```
1a. eliminação:
linha 1 --> -1*linha 1
```

$$\begin{bmatrix} 1 & -1 & 5 & 3 \\ 2 & -3 & -4 & 0 \\ -1 & 2 & 3 & 0 \\ 2 & -4 & -4 & 1 \end{bmatrix}$$

```
linha 2 --> linha 2 + (-2)*linha 1
linha 3 --> linha 3 + (1)*linha 1
linha 4 --> linha 4 + (-2)*linha 1
```

$$\begin{bmatrix} 1 & -1 & 5 & 3 \\ 0 & -1 & -14 & -6 \\ 0 & 1 & 8 & 3 \\ 0 & -2 & -14 & -5 \end{bmatrix}$$

```
2a. eliminação:
linha 2 --> -1*linha 2
```

$$\begin{bmatrix} 1 & -1 & 5 & 3 \\ 0 & 1 & 14 & 6 \\ 0 & 1 & 8 & 3 \\ 0 & -2 & -14 & -5 \end{bmatrix}$$

```
linha 1 --> linha 1 + (1)*linha 2
linha 3 --> linha 3 + (-1)*linha 2
linha 4 --> linha 4 + (2)*linha 2
```

$$\begin{bmatrix} 1 & 0 & 19 & 9 \\ 0 & 1 & 14 & 6 \\ 0 & 0 & -6 & -3 \\ 0 & 0 & 14 & 7 \end{bmatrix}$$

```
3a. eliminação:
linha 3 --> -(1/6)*linha 3
```

Cópia Digital

$$\begin{bmatrix} 1 & 0 & 19 & 9 \\ 0 & 1 & 14 & 6 \\ 0 & 0 & 1 & \frac{1}{2} \\ 0 & 0 & 14 & 7 \end{bmatrix}$$

```
linha 1 --> linha 1 + (-19)*linha 3
linha 2 --> linha 2 + (-14)*linha 3
linha 4 --> linha 4 + (-14)*linha 3
```

$$\begin{bmatrix} 1 & 0 & 0 & -\frac{1}{2} \\ 0 & 1 & 0 & -1 \\ 0 & 0 & 1 & \frac{1}{2} \\ 0 & 0 & 0 & 0 \end{bmatrix}$$

Fazendo $w = 2\alpha$, temos $z = -\alpha, y = 2\alpha$ e $x = \alpha$. Assim, a solução geral do sistema $AX = X$ é

$$X = \begin{bmatrix} x \\ y \\ z \\ w \end{bmatrix} = \begin{bmatrix} \alpha \\ 2\alpha \\ -\alpha \\ 2\alpha \end{bmatrix} = \alpha \begin{bmatrix} 1 \\ 2 \\ -1 \\ 2 \end{bmatrix}, \quad \alpha \in \mathbb{R}.$$

Assim, o vetor $V_3 = (1, 2, -1, 2)$ forma uma base para o espaço solução do sistema homogêneo $(A - I_4)X = \bar{0}$, pois um vetor não nulo é LI e ele gera o subespaço.

Para $\lambda_3 = -1$ temos que resolver o sistema $(A + I_4)X = \bar{0}$. Para isso vamos escalonar a matriz do sistema

$$A + I_4 = \begin{bmatrix} 1 & 1 & -5 & -3 \\ 2 & -1 & -4 & 0 \\ -1 & 2 & 5 & 0 \\ 2 & -4 & -4 & 3 \end{bmatrix}$$

```
1a. eliminação:
linha 2 --> linha 2 + (-2)*linha 1
linha 3 --> linha 3 + (1)*linha 1
linha 4 --> linha 4 + (-2)*linha 1
```

$$\begin{bmatrix} 1 & 1 & -5 & -3 \\ 0 & -3 & 6 & 6 \\ 0 & 3 & 0 & -3 \\ 0 & -6 & 6 & 9 \end{bmatrix}$$

```
2a. eliminação:
linha 2 --> -(1/3)*linha 2
```

Cópia Digital

$$\begin{bmatrix} 1 & 1 & -5 & -3 \\ 0 & 1 & -2 & -2 \\ 0 & 3 & 0 & -3 \\ 0 & -6 & 6 & 9 \end{bmatrix}$$

```
linha 1 --> linha 1 + (-1)*linha 2
linha 3 --> linha 3 + (-3)*linha 2
linha 4 --> linha 4 + (6)*linha 2
```

$$\begin{bmatrix} 1 & 0 & -3 & -1 \\ 0 & 1 & -2 & -2 \\ 0 & 0 & 6 & 3 \\ 0 & 0 & -6 & -3 \end{bmatrix}$$

```
3a. eliminação:
linha 3 --> (1/6)*linha 3
```

$$\begin{bmatrix} 1 & 0 & -3 & -1 \\ 0 & 1 & -2 & -2 \\ 0 & 0 & 1 & \frac{1}{2} \\ 0 & 0 & -6 & -3 \end{bmatrix}$$

```
linha 1 --> linha 1 + (3)*linha 3
linha 2 --> linha 2 + (2)*linha 3
linha 4 --> linha 4 + (6)*linha 3
```

$$\begin{bmatrix} 1 & 0 & 0 & \frac{1}{2} \\ 0 & 1 & 0 & -1 \\ 0 & 0 & 1 & \frac{1}{2} \\ 0 & 0 & 0 & 0 \end{bmatrix}$$

Fazendo $w = 2\alpha$, temos $z = -\alpha, y = 2\alpha$ e $x = -\alpha$. Assim, a solução geral do sistema $AX = X$ é

$$X = \begin{bmatrix} x \\ y \\ z \\ w \end{bmatrix} = \begin{bmatrix} -\alpha \\ 2\alpha \\ -\alpha \\ 2\alpha \end{bmatrix} = \alpha \begin{bmatrix} -1 \\ 2 \\ -1 \\ 2 \end{bmatrix}, \quad \alpha \in \mathbb{R}.$$

Assim, o vetor $V_4 = (-1, 2, -1, 2)$ forma uma base para o espaço solução do sistema homogêneo $(A + I_4)X = \bar{0}$, pois um vetor não nulo é LI e ele gera o subespaço.

(c) Pelo item anterior, a matriz A tem quatro autovetores LI e como ela é 4×4, então é diagonalizável e

$$P = [\ V_1\ V_2\ V_3\ V_4\ ] = \begin{bmatrix} -2 & -4 & 1 & -1 \\ -1 & -3 & 2 & 2 \\ 0 & 1 & -1 & -1 \\ 1 & 0 & 2 & 2 \end{bmatrix}$$

Cópia Digital

e

$$D = \begin{bmatrix} \lambda_1 & 0 & 0 & 0 \\ 0 & \lambda_1 & 0 & 0 \\ 0 & 0 & \lambda_2 & 0 \\ 0 & 0 & 0 & \lambda_3 \end{bmatrix} = \begin{bmatrix} 2 & 0 & 0 & 0 \\ 0 & 2 & 0 & 0 \\ 0 & 0 & 1 & 0 \\ 0 & 0 & 0 & -1 \end{bmatrix}$$

são tais que $A = PDP^{-1}$.

6.1.8.
```
>> B=randi(2), A=[B-B',zeros(2,1);zeros(1,2),randi]
B =  5    -1
     3     0
A =  0    -4     0
     4     0     0
     0     0    -3
>> syms x, p=det(A-x*eye(3)), solve(p)
p = -3*x^2-x^3-48-16*x
ans = [   -3][  4*i][ -4*i]
>> escalona(A+3*eye(3))
ans =[ 1, 0, 0]
     [ 0, 1, 0]
     [ 0, 0, 0]
```

A matriz A não é diagonalizável pois ela só tem um autovalor e auto espaço associado a este autovalor tem dimensão 2. Assim, não é possível encontrar 3 autovetores LI.

6.1.9.
```
>> L=[eye(2),zeros(2,1);randi(1,2),0]; A=L*L'
A =  1     0     2
     0     1    -2
     2    -2     8
>> syms x, p=det(A-x*eye(3)), solve(p)
p = -9*x+10*x^2-x^3
ans = [ 0][ 1][ 9]
>> escalona(A)
ans =[  1,  0,  2]
     [  0,  1, -2]
     [  0,  0,  0]
```

O autoespaço associado ao autovalor $\lambda = 0$ é

$$\mathbb{V}_0 = \{(-2\alpha, 2\alpha, \alpha) \mid \alpha \in \mathbb{R}\}.$$

Assim, $\{V_1 = (-2, 2, 1)\}$ é um conjunto com o maior número possível de autovetores LI associado a $\lambda = 0$.

```
>> escalona(A-eye(3))
ans =[  1, -1,  0]
     [  0,  0,  1]
     [  0,  0,  0]
```

Cópia Digital

O autoespaço associado ao autovalor $\lambda = 1$ é

$$\mathbb{V}_1 = \{(\alpha, \alpha, 0) \mid \alpha \in \mathbb{R}\}.$$

Assim, $\{V_2 = (1, 1, 0)\}$ é um conjunto com o maior número possível de autovetores LI associado a $\lambda = 1$.

```
>> escalona(A-9*eye(3))
ans =[    1,    0, -1/4]
     [    0,    1,  1/4]
     [    0,    0,    0]
```

O autoespaço associado ao autovalor $\lambda = 9$ é

$$\mathbb{V}_9 = \{(\alpha, -\alpha, 4\alpha) \mid \alpha \in \mathbb{R}\}.$$

Assim, $\{V_3 = (1, -1, 4)\}$ é um conjunto com o maior número possível de autovetores LI associado a $\lambda = 9$.

```
>> V1=[-2,2,1];V2=[1,1,0];V3=[1,-1,4];
>> P=[V1',V2',V3'], D=diag([0,1,9])
P = -2     1     1
     2     1    -1
     1     0     4
D =  0     0     0
     0     1     0
     0     0     9
>> inv(P)*A*P
ans =    0    0    0
         0    1    0
         0    0    9
>> [P,D]=eig(sym(A))
P =[ -1, -2,  1]
   [  1,  2,  1]
   [ -4,  1,  0]
D =[ 9, 0, 0]
   [ 0, 0, 0]
   [ 0, 0, 1]
```

Os elementos da diagonal da matriz D têm que ser os autovalores de A. As matrizes D podem diferir na ordem com que os autovalores aparecem. As colunas de P são autovetores associados aos autovalores que aparecem nas colunas correspondentes de D. Assim, fazendo uma reordenação das colunas das matrizes P e D de forma que as matrizes D sejam iguais, as colunas de uma matriz P são múltiplos escalares das colunas correspondentes da outra matriz P.

6.2. Diagonalização de Matrizes Simétricas (página 423)

6.2.1.

Cópia Digital

(a)
```
>> A=[2,2;2,2];
>> B=A-x*eye(2)
[2-x,   2]
[  2, 2-x]
>> p=det(B)
p =-4*x+x^2
>> solve(p)
[0][4]
>> B0=subs(B,x,0)
[2, 2]
[2, 2]
>> escalona(B0)
[1, 1]
[0, 0]
```

```
>> B4=subs(B,x,4)
[-2,  2]
[ 2, -2]
>> escalona(B4)
[1, -1]
[0,  0]
```

$\mathbb{V}_0 = \{(-\alpha,\alpha) \mid \alpha \in \mathbb{R}\}$. $\{V_1 = (-1,1)\}$ é base para $\mathbb{V}_0$, pois gera $\mathbb{V}_0$ $((-\alpha,\alpha) = \alpha(-1,1))$ e um vetor não nulo é LI. Seja $W_1 = (1/||V_1||)V_1 = (-1/\sqrt{2},1/\sqrt{2})$. $\{W_1 = (-1/\sqrt{2},1/\sqrt{2})\}$ é base ortonormal de $\mathbb{V}_0$.

$\mathbb{V}_4 = \{(\alpha,\alpha) \mid \alpha \in \mathbb{R}\}$. $\{V_2 = (1,1)\}$ é base para $\mathbb{V}_4$, pois gera $\mathbb{V}_4$ $((\alpha,\alpha) = \alpha(1,1))$ e um vetor não nulo é LI. Seja $W_2 = (1/||V_2||)V_2 = (1/\sqrt{2},1/\sqrt{2})$. $\{W_2 = (1/\sqrt{2},1/\sqrt{2})\}$ é base ortonormal de $\mathbb{V}_4$.

$$P = \begin{bmatrix} -1/\sqrt{2} & 1/\sqrt{2} \\ 1/\sqrt{2} & 1/\sqrt{2} \end{bmatrix} \quad \text{e} \quad D = \begin{bmatrix} 0 & 0 \\ 0 & 4 \end{bmatrix}$$

(b)
```
>> A=[2,1;1,2];
>> B=A-x*eye(2)
[2-x,   1]
[  1, 2-x]
>> p=det(B)
p =3-4*x+x^2
>> solve(p)
[3][1]
>> B1=subs(B,x,1)
[1, 1]
[1, 1]
>> escalona(numeric(B1))
[1, 1]
[0, 0]
```

```
>> B3=subs(B,x,3)
[-1,  1]
[ 1, -1]
>> escalona(B3)
[1, -1]
[0,  0]
```

$\mathbb{V}_1 = \{(-\alpha,\alpha) \mid \alpha \in \mathbb{R}\}$. $\{V_1 = (-1,1)\}$ é base para $\mathbb{V}_1$, pois gera $\mathbb{V}_1$ $((-\alpha,\alpha) = \alpha(-1,1))$ e um vetor não nulo é LI. Seja $W_1 = (1/||V_1||)V_1 = (-1/\sqrt{2},1/\sqrt{2})$. $\{W_1 = (-1/\sqrt{2},1/\sqrt{2})\}$ é base ortonormal de $\mathbb{V}_1$.

$\mathbb{V}_3 = \{(\alpha,\alpha) \mid \alpha \in \mathbb{R}\}$. $\{V_2 = (1,1)\}$ é base para $\mathbb{V}_3$, pois gera $\mathbb{V}_3$ $((\alpha,\alpha) = \alpha(1,1))$ e um vetor não nulo é LI. Seja $W_2 = (1/||V_2||)V_2 = (1/\sqrt{2},1/\sqrt{2})$. $\{W_2 = (1/\sqrt{2},1/\sqrt{2})\}$ é base ortonormal de $\mathbb{V}_3$.

$$P = \begin{bmatrix} -1/\sqrt{2} & 1/\sqrt{2} \\ 1/\sqrt{2} & 1/\sqrt{2} \end{bmatrix} \quad \text{e} \quad D = \begin{bmatrix} 1 & 0 \\ 0 & 3 \end{bmatrix}$$

Cópia Digital

(c)
```
>> A=[0,0,1;0,0,0;1,0,0];
>> B=A-x*eye(3)
[-x,  0,  1]
[ 0, -x,  0]
[ 1,  0, -x]
>> p=det(B)
p =-x^3+x
>> solve(p)
[ 0][-1][ 1]
>> Bm1=subs(B,x,-1)
[1, 0, 1]
[0, 1, 0]
[1, 0, 1]
>> escalona(Bm1)
[1, 0, 1]
[0, 1, 0]
[0, 0, 0]
```

```
>> B1=subs(B,x,1)
[-1,  0,  1]
[ 0, -1,  0]
[ 1,  0, -1]
>> escalona(B1)
[1, 0, -1]
[0, 1,  0]
[0, 0,  0]
```

```
>> B0=subs(B,x,0)
[0, 0, 1]
[0, 0, 0]
[1, 0, 0]
>> escalona(B0)
[1, 0, 0]
[0, 0, 1]
[0, 0, 0]
```

$$\mathbb{V}_0 = \{(0,\alpha,0) \mid \alpha \in \mathbb{R}\}.$$

$\{V_1 = (0,1,0)\}$ é base para $\mathbb{V}_0$, pois gera $\mathbb{V}_0$ ($(0,\alpha,0) = \alpha(0,1,0)$) e um vetor não nulo é LI. $\{V_1 = (0,1,0)\}$ é base ortonormal de $\mathbb{V}_0$, pois $||V_1|| = 1$.

$\mathbb{V}_{-1} = \{(-\alpha,0,\alpha) \mid \alpha \in \mathbb{R}\}$. $\{V_2 = (-1,0,1)\}$ é base para $\mathbb{V}_{-1}$, pois gera $\mathbb{V}_{-1}$ ($(-\alpha,0,\alpha) = \alpha(-1,0,1)$) e um vetor não nulo é LI. Seja $W_2 = (1/||V_2||)V_2 = (-1/\sqrt{2},0,1/\sqrt{2})$. $\{W_2 = (-1/\sqrt{2},0,1/\sqrt{2})\}$ é base ortonormal de $\mathbb{V}_{-1}$.

$\mathbb{V}_1 = \{(\alpha,0,\alpha) \mid \alpha \in \mathbb{R}\}$. $\{V_3 = (1,0,1)\}$ é base para $\mathbb{V}_1$, pois gera $\mathbb{V}_1$ ($(\alpha,0,\alpha) = \alpha(1,0,1)$) e um vetor não nulo é LI. Seja $W_3 = (1/||V_3||)V_3 = (1/\sqrt{2},0,1/\sqrt{2})$. $\{W_3 = (1/\sqrt{2},0,1/\sqrt{2})\}$ é base ortonormal de $\mathbb{V}_1$.

Como a matriz A é simétrica, autovetores associados a autovalores diferentes são ortogonais (Proposição 6.6 na página 418). Portanto, $\{W_1, W_2, W_3\}$ é uma base ortonormal de autovetores de A.

$$P = \begin{bmatrix} 0 & -1/\sqrt{2} & 1/\sqrt{2} \\ 1 & 0 & 0 \\ 0 & 1/\sqrt{2} & 1/\sqrt{2} \end{bmatrix} \quad \text{e} \quad D = \begin{bmatrix} 0 & 0 & 0 \\ 0 & -1 & 0 \\ 0 & 0 & 1 \end{bmatrix}$$

(d)
```
>> A=[0,0,0;0,2,2;0,2,2];
>> B=A-x*eye(3)
[-x,   0,   0]
[ 0, 2-x,   2]
[ 0,   2, 2-x]
>> p=det(B)
p =-x*(-4*x+x^2)
>> solve(p)
[0][0][4]
>> B0=subs(B,x,0)
[0, 0, 0]
[0, 2, 2]
[0, 2, 2]
```

```
>> escalona(B0)
[0, 1, 1]
[0, 0, 0]
[0, 0, 0]
>> B4=subs(B,x,4)
[-4,  0,  0]
[ 0, -2,  2]
[ 0,  2, -2]
>> escalona(B4)
[1, 0,  0]
[0, 1, -1]
[0, 0,  0]
```

Cópia Digital

$\mathbb{V}_0 = \{(\alpha, -\beta, \beta) \mid \alpha, \beta \in \mathbb{R}\}$. $\{V_1 = (1,0,0), V_2 = (0,-1,1)\}$ é base para $\mathbb{V}_0$, pois gera $\mathbb{V}_0$ ($(\alpha, -\beta, \beta) = \alpha(1,0,0) + \beta(0,-1,1)$) e é LI ($xV_1 + yV_2 = \bar{0}$ se, e somente se, $(x, -y, y) = (0,0,0)$ ou $x = 0$ e $y = 0$). Sejam $W_1 = V_1$, $W_2 = V_2 - \text{proj}_{W_1} V_2 = V_2 - \bar{0} = V_2$. Sejam $U_1 = (1/||W_1||)W_1 = W_1 = V_1 = (1,0,0)$ e $U_2 = (1/||W_2||)W_2 = (0, -1/\sqrt{2}, 1/\sqrt{2})$. $\{U_1 = (1,0,0), U_2 = ((0, -1/\sqrt{2}, 1/\sqrt{2})\}$ é base ortonormal de $\mathbb{V}_0$.
$\mathbb{V}_4 = \{(0, \alpha, \alpha) \mid \alpha \in \mathbb{R}\}$. $\{V_3 = (0,1,1)\}$ é base para $\mathbb{V}_4$, pois gera $\mathbb{V}_4$ ($(0, \alpha, \alpha) = \alpha(0,1,1)$) e um vetor não nulo é LI. Seja $U_3 = (1/||V_3||)V_3 = (0, 1/\sqrt{2}, 1/\sqrt{2})$. $\{U_3 = (0, 1/\sqrt{2}, 1/\sqrt{2})\}$ é base ortonormal de $\mathbb{V}_4$. Como a matriz A é simétrica, autovetores associados a autovalores diferentes são ortogonais (Proposição 6.6 na página 418). Portanto, $\{U_1, U_2, U_3\}$ é uma base ortonormal de autovetores de A.

$$P = \begin{bmatrix} 1 & 0 & 0 \\ 0 & -1/\sqrt{2} & 1/\sqrt{2} \\ 0 & 1/\sqrt{2} & 1/\sqrt{2} \end{bmatrix} \quad \text{e} \quad D = \begin{bmatrix} 0 & 0 & 0 \\ 0 & 0 & 0 \\ 0 & 0 & 4 \end{bmatrix}$$

(e)
```
>> A=[1,1,0;1,1,0;0,0,1];
>> B=A-x*eye(3)
[1-x,   1,   0]
[  1, 1-x,   0]
[  0,   0, 1-x]
>> p=det(B)
p =-2*x+3*x^2-x^3
>> solve(p)
[0][1][2]
>> B1=subs(B,x,1)
[0, 1, 0]
[1, 0, 0]
[0, 0, 0]
>> escalona(B1)
[1, 0, 0]
[0, 1, 0]
[0, 0, 0]
```

```
>> B0=subs(B,x,0)
[1, 1, 0]
[1, 1, 0]
[0, 0, 1]
>> escalona(B0)
[1, 1, 0]
[0, 0, 1]
[0, 0, 0]
>> B2=subs(B,x,2)
[-1,  1,  0]
[ 1, -1,  0]
[ 0,  0, -1]
>> escalona(B2)
[1, -1, 0]
[0,  0, 1]
[0,  0, 0]
```

$\mathbb{V}_0 = \{(-\alpha, \alpha, 0) \mid \alpha \in \mathbb{R}\}$. $\{V_1 = (-1,1,0)\}$ é base para $\mathbb{V}_0$, pois gera $\mathbb{V}_0$ ($(-\alpha, \alpha, 0) = \alpha(-1,1,0)$) e um vetor não nulo é LI. Seja $U_1 = (1/||V_1||)V_1 = (-1/\sqrt{2}, 1/\sqrt{2}, 0)$. $\{U_1 = (-1/\sqrt{2}, 1/\sqrt{2}, 0)\}$ é base ortonormal de $\mathbb{V}_0$.
$\mathbb{V}_1 = \{(0,0,\alpha) \mid \alpha \in \mathbb{R}\}$. $\{V_2 = (0,0,1)\}$ é base para $\mathbb{V}_1$, pois gera $\mathbb{V}_1$ ($(0,0,\alpha) = \alpha(0,0,1)$) e um vetor não nulo é LI. Seja $W_2 = (1/||V_2||)V_2 = (0,0,1)$. $\{W_2 = (0,0,1)\}$ é base ortonormal de $\mathbb{V}_1$.
$\mathbb{V}_2 = \{(\alpha, \alpha, 0) \mid \alpha \in \mathbb{R}\}$. $\{V_3 = (1,1,0)\}$ é base para $\mathbb{V}_1$, pois gera $\mathbb{V}_1$ ($(\alpha, \alpha, 0) = \alpha(1,1,0)$) e um vetor não nulo é LI. Seja $W_3 = (1/||V_3||)V_3 = (1/\sqrt{2}, 1/\sqrt{2}, 0)$. $\{W_3 = (1/\sqrt{2}, 1/\sqrt{2}, 0)\}$ é base ortonormal de $\mathbb{V}_1$.
Como a matriz A é simétrica, autovetores associados a autovalores diferentes são ortogonais (Proposição 6.6 na página 418). Portanto, $\{W_1, W_2, W_3\}$ é uma base ortonormal de autovetores de A.

$$P = \begin{bmatrix} -1/\sqrt{2} & 0 & 1/\sqrt{2} \\ 1/\sqrt{2} & 0 & 1/\sqrt{2} \\ 0 & 1 & 0 \end{bmatrix} \quad \text{e} \quad D = \begin{bmatrix} 0 & 0 & 0 \\ 0 & 1 & 0 \\ 0 & 0 & 2 \end{bmatrix}$$

Cópia Digital

(f)
```
>> A=[2,1,1;1,2,1;1,1,2];
>> B=A-x*eye(3)
[2-x,   1,   1]
[  1, 2-x,   1]
[  1,   1, 2-x]
>> p=det(B)
p =4-9*x+6*x^2-x^3
>> solve(p)
[4][1][1]
>> B1=subs(B,x,1)
[1, 1, 1]
[1, 1, 1]
[1, 1, 1]
```

```
>> escalona(B1)
[1, 1, 1]
[0, 0, 0]
[0, 0, 0]
>> B4=subst(B,x,4)
[-2,  1,  1]
[ 1, -2,  1]
[ 1,  1, -2]
>> escalona(B4)
[1, 0, -1]
[0, 1, -1]
[0, 0,  0]
```

$\mathbb{V}_1 = \{(-\alpha-\beta,\alpha,\beta) \mid \alpha,\beta \in \mathbb{R}\}$. $\{V_1 = (-1,1,0), V_2 = (-1,0,1)\}$ é base para $\mathbb{V}_1$, pois gera $\mathbb{V}_0$ ($(-\alpha-\beta,\alpha,\beta) = \alpha(-1,1,0)+\beta(-1,0,1)$) e é LI(um vetor não é múltiplo escalar do outro). Sejam $W_1 = V_1$, $W_2 = V_2 - \text{proj}_{W_1} V_2 = V_2 - (-1/2,1/2,0) = (-1/2,-1/2,1)$. Sejam $U_1 = (1/||W_1||)W_1 = (-1/\sqrt{2},1/\sqrt{2},0)$ e $U_2 = (1/||W_2||)W_2 = (-\frac{1}{\sqrt{6}},-\frac{1}{\sqrt{6}},\frac{\sqrt{6}}{3})$. $\{U_1,U_2\}$ é base ortonormal de $\mathbb{V}_1$.

$\mathbb{V}_4 = \{(\alpha,\alpha,\alpha) \mid \alpha \in \mathbb{R}\}$. $\{V_3 = (1,1,1)\}$ é base para $\mathbb{V}_4$, pois gera $\mathbb{V}_4$ ($(\alpha,\alpha,\alpha) = \alpha(1,1,1)$) e um vetor não nulo é LI. Seja $U_3 = (1/||V_3||)V_3 = (1/\sqrt{3},1/\sqrt{3},1/\sqrt{3})$. $\{U_3 = (1/\sqrt{3},1/\sqrt{3},1/\sqrt{3})\}$ é base ortonormal de $\mathbb{V}_4$. Como a matriz A é simétrica, autovetores associados a autovalores diferentes são ortogonais (Proposição 6.6 na página 418). Portanto, $\{U_1,U_2,U_3\}$ é uma base ortonormal de autovetores de A.

$$P = \begin{bmatrix} -\sqrt{2}/2 & -\sqrt{6}/6 & \sqrt{3}/3 \\ \sqrt{2}/2 & -\sqrt{6}/6 & \sqrt{3}/3 \\ 0 & \sqrt{6}/3 & \sqrt{3}/3 \end{bmatrix} \quad \text{e} \quad D = \begin{bmatrix} 1 & 0 & 0 \\ 0 & 1 & 0 \\ 0 & 0 & 4 \end{bmatrix}$$

(g)
```
>> A=[1,2,0,0;2,1,0,0;0,0,1,2;0,0,2,1];
>> B=A-x*eye(4)
[1-x,   2,   0,   0]
[  2, 1-x,   0,   0]
[  0,   0, 1-x,   2]
[  0,   0,   2, 1-x]
>> p=det(B)
p =9+12*x-2*x^2-4*x^3+x^4
>> solve(p)
[-1][-1][ 3][ 3]
```

Cópia Digital

```
>> Bm1=subs(B,x,-1)
[2, 2, 0, 0]
[2, 2, 0, 0]
[0, 0, 2, 2]
[0, 0, 2, 2]
>> escalona(Bm1)
[1, 1, 0, 0]
[0, 0, 1, 1]
[0, 0, 0, 0]
[0, 0, 0, 0]
```

```
>> B3=subs(B,x,3)
[-2,  2,  0,  0]
[ 2, -2,  0,  0]
[ 0,  0, -2,  2]
[ 0,  0,  2, -2]
>> escalona(B3)
[1, -1, 0,  0]
[0,  0, 1, -1]
[0,  0, 0,  0]
[0,  0, 0,  0]
```

$\mathbb{V}_{-1} = \{(-\alpha,\alpha,-\beta,\beta) \mid \alpha,\beta \in \mathbb{R}\}$. $\{V_1 = (-1,1,0,0), V_2 = (0,0,-1,1)\}$ é base para $\mathbb{V}_{-1}$, pois gera $\mathbb{V}_{-1}$ ($(-\alpha,\alpha,-\beta,\beta) = \alpha(-1,1,0,0) + \beta(0,0,-1,1)$) e é LI(um vetor não é múltiplo escalar do outro). Sejam $W_1 = V_1$, $W_2 = V_2 - \text{proj}_{W_1} V_2 = V_2 - \bar{0} = V_2$. Sejam $U_1 = (1/||W_1||)W_1 = (-1/\sqrt{2}, 1/\sqrt{2}, 0, 0)$ e $U_2 = (1/||W_2||)W_2 = (0,0,-1/\sqrt{2},1/\sqrt{2})$. $\{U_1, U_2\}$ é base ortonormal de $\mathbb{V}_{-1}$.

$\mathbb{V}_3 = \{(\alpha,\alpha,\beta,\beta) \mid \alpha,\beta \in \mathbb{R}\}$. $\{V_3 = (1,1,0,0), V_4 = (0,0,1,1)\}$ é base para $\mathbb{V}_3$, pois gera $\mathbb{V}_{-1}$ ($(\alpha,\alpha,\beta,\beta) = \alpha(1,1,0,0) + \beta(0,0,1,1)$) e é LI(um vetor não é múltiplo escalar do outro). Sejam $W_3 = V_3$, $W_4 = V_4 - \text{proj}_{W_3} V_4 = V_4 - \bar{0} = V_4$. Sejam $U_3 = (1/||W_3||)W_3 = (1/\sqrt{2}, 1/\sqrt{2}, 0, 0)$ e $U_4 = (1/||W_4||)W_4 = (0,0,1/\sqrt{2},1/\sqrt{2})$. $\{U_1, U_2\}$ é base ortonormal de $\mathbb{V}_3$. Como a matriz A é simétrica, autovetores associados a autovalores diferentes são ortogonais (Proposição 6.6 na página 418). Portanto, $\{U_1, U_2, U_3, U_4\}$ é uma base ortonormal de autovetores de A.

$$P = \begin{bmatrix} -1/\sqrt{2} & 0 & 1/\sqrt{2} & 0 \\ 1/\sqrt{2} & 0 & 1/\sqrt{2} & 0 \\ 0 & -1/\sqrt{2} & 0 & 1/\sqrt{2} \\ 0 & 1/\sqrt{2} & 0 & 1/\sqrt{2} \end{bmatrix} \quad \text{e} \quad D = \begin{bmatrix} -1 & 0 & 0 & 0 \\ 0 & -1 & 0 & 0 \\ 0 & 0 & 3 & 0 \\ 0 & 0 & 0 & 3 \end{bmatrix}$$

(h)
```
>> A=[0,0,0,0;0,0,0,0;0,0,0,1;0,0,1,0];
>> B=A-x*eye(4)
[-x,  0,  0,  0]
[ 0, -x,  0,  0]
[ 0,  0, -x,  1]
[ 0,  0,  1, -x]
>> p=det(B)
p =x^2*(x^2-1)
>> solve(p)
[ 0][ 0][ 1][-1]
```

```
>> B0=subs(B,x,0)
[0, 0, 0, 0]
[0, 0, 0, 0]
[0, 0, 0, 1]
[0, 0, 1, 0]
>> escalona(B0)
[0, 0, 1, 0]
[0, 0, 0, 1]
[0, 0, 0, 0]
[0, 0, 0, 0]
```

Cópia Digital

```
>> Bm1=subs(B,x,-1)
[1, 0, 0, 0]
[0, 1, 0, 0]
[0, 0, 1, 1]
[0, 0, 1, 1]
>> escalona(Bm1)
[1, 0, 0, 0]
[0, 1, 0, 0]
[0, 0, 1, 1]
[0, 0, 0, 0]
```

```
>> B1=subs(B,x,1)
B1 =
[-1,  0,  0,  0]
[ 0, -1,  0,  0]
[ 0,  0, -1,  1]
[ 0,  0,  1, -1]
>> escalona(B1)
[1, 0, 0,  0]
[0, 1, 0,  0]
[0, 0, 1, -1]
[0, 0, 0,  0]
```

$\mathbb{V}_0 = \{(\alpha,\beta,0,0) \mid \alpha,\beta \in \mathbb{R}\}$. $\{V_1 = (1,0,0,0), V_2 = (0,1,0,0)\}$ é base para $\mathbb{V}_0$, pois gera $\mathbb{V}_{-1}$ $((\alpha,\beta,0,0) = \alpha(1,0,0,0) + \beta(0,1,0,0))$ e é LI(um vetor não é múltiplo escalar do outro). Claramente $V_1 \cdot V_2 = 0$ e possuem norma igual à 1. Sejam $U_1 = V_1$ e $U_2 = V_2$. $\{U_1, U_2\}$ é base ortonormal de $\mathbb{V}_0$.

$\mathbb{V}_1 = \{(0,0,-\alpha,\alpha) \mid \alpha \in \mathbb{R}\}$. $\{V_3 = (0,0,-1,1)\}$ é base para $\mathbb{V}_1$, pois gera $\mathbb{V}_1$ $((0,0,-\alpha,\alpha) = \alpha(0,0,-1,1))$ e um vetor não nulo é LI. Seja $U_3 = (1/||V_3||)V_3 = (0,0,-1/\sqrt{2},1/\sqrt{2})$. $\{U_3 = (0,0,-1/\sqrt{2},1/\sqrt{2})\}$ é base ortonormal de $\mathbb{V}_1$.

$\mathbb{V}_{-1} = \{(0,0,\alpha,\alpha) \mid \alpha \in \mathbb{R}\}$. $\{V_4 = (0,0,1,1)\}$ é base para $\mathbb{V}_{-1}$, pois gera $\mathbb{V}_{-1}$ $((0,0,\alpha,\alpha) = \alpha(0,0,1,1))$ e um vetor não nulo é LI. Seja $U_4 = (1/||V_4||)V_4 = (0,0,1/\sqrt{2},1/\sqrt{2})$. $\{U_4 = (0,0,1/\sqrt{2},1/\sqrt{2})\}$ é base ortonormal de $\mathbb{V}_{-1}$. Como a matriz A é simétrica, autovetores associados a autovalores diferentes são ortogonais (Proposição 6.6 na página 418). Portanto, $\{U_1, U_2, U_3, U_4\}$ é uma base ortonormal de autovetores de A.

$$P = \begin{bmatrix} 1 & 0 & 0 & 0 \\ 0 & 1 & 0 & 0 \\ 0 & 0 & -1/\sqrt{2} & 1/\sqrt{2} \\ 0 & 0 & 1/\sqrt{2} & 1/\sqrt{2} \end{bmatrix} \quad \text{e} \quad D = \begin{bmatrix} 0 & 0 & 0 & 0 \\ 0 & 0 & 0 & 0 \\ 0 & 0 & 1 & 0 \\ 0 & 0 & 0 & -1 \end{bmatrix}$$

6.2.2. Como a matriz é simétrica ela é diagonalizável. Além disso, também por ser simétrica, autovetores associados a autovalores diferentes são ortogonais. Assim, basta ortogonalizar dentro de cada autoespaço.

```
>> W1=V1;
>> W2=V2-proj(W1,V2)
W2 = [  2, -1,  0,  2]
>> W3=V3;
>> W4=V4-proj(W3,V4)
W4 = [ -1, -2, -2,  0]
>> U1=W1/no(W1)
U1 = [    0,  2/3, -2/3,  1/3]
>> U2=W2/no(W2)
U2 = [  2/3, -1/3,    0,  2/3]
>> U3=W3/no(W3)
U3 = [ -2/3,    0,  1/3,  2/3]
```

Cópia Digital

$$P = [\, U_1\ U_2\ U_3\ U_4 \,] = \begin{bmatrix} 0 & 2/3 & -2/3 & 1/3 \\ 2/3 & -1/3 & 0 & 2/3 \\ -2/3 & 0 & 1/3 & 2/3 \\ 1/3 & 2/3 & 2/3 & 0 \end{bmatrix}, \quad D = \begin{bmatrix} 2 & 0 & 0 & 0 \\ 0 & 2 & 0 & 0 \\ 0 & 0 & 2 & 0 \\ 0 & 0 & 0 & 4 \end{bmatrix}$$

6.3. Aplicação ao Estudo de Cônicas (página 465)

6.3.1.

```
>> A=[9,-2;-2,6];
>> syms x y; X=[x;y];
>> expr=simplify(X.'*A*X-30)
```

$9\,x^2 - 4\,xy + 6\,y^2 - 30$

```
>> [P,D]=diagonal(A)
```

$$P = \begin{bmatrix} \sqrt{5}/5 & -2\sqrt{5}/5 \\ 2\sqrt{5}/5 & \sqrt{5}/5 \end{bmatrix}$$

```
D=[5, 0]
  [0,10]
>> syms x1 y1; X1=[x1;y1];
>> expr=subst(expr,X,P*X1)
```

$5\,{x_1}^2 + 10\,{y_1}^2 - 30$

```
>> expr=expr/30
```

${x_1}^2/6 + {y_1}^2/3 - 1$

```
>> elipse(sqrt(6),sqrt(3),P)
```

6.3.2.

```
>> A=[3,-4;-4,-12];
>> expr=simplify(X.'*A*X+81)
```

$3\,x^2 - 8\,xy - 12\,y^2 + 81$

```
>> [P,D]=diagonal(A)
```

Cópia Digital

$$P = \begin{bmatrix} \sqrt{17}/17 & -4\sqrt{17}/17 \\ 4\sqrt{17}/17 & \sqrt{17}/17 \end{bmatrix}$$

```
D=[-13,0]
  [  0,4]
>> expr=subst(expr,X,P*X1)
```

$$-13\,{x_1}^2 + 4\,{y_1}^2 + 81$$

```
>> expr=expr/81
```

$$-\tfrac{13}{81}\,{x_1}^2 + \tfrac{4}{81}\,{y_1}^2 + 1$$

```
>> hiperbx(9/sqrt(13),9/2,P)
```

6.3.3.
```
>> A=[2,-2;-2,-1];
>> expr=simplify(X.'*A*X+K*X+24)
```

$$2\,x^2 - 4\,xy - y^2 + 24$$

```
>> [P,D]=diagonal(A)
```

$$P = \begin{bmatrix} \sqrt{5}/5 & -2\sqrt{5}/5 \\ 2\sqrt{5}/5 & 1\sqrt{5}/5 \end{bmatrix}$$

```
D =[-2, 0]
   [ 0, 3]
>> expr=subst(expr,X,P*X1)
```

$$-2\,{x_1}^2 + 3\,{y_1}^2 + 24$$

```
>> expr=expr/24
```

$$-{x_1}^2/12 + {y_1}^2/8 + 1$$

```
>> hiperbx(sqrt(12),sqrt(8),P)
```

Cópia Digital

6.3.4.
```
>> A=[21,3;3,13];
>> expr=simplify(X.'*A*X-132)
```

$$21\,x^2 + 6\,xy + 13\,y^2 - 132$$

```
>> [P,D]=diagonal(A)
```

$$P = \begin{bmatrix} \sqrt{10}/10 & 3\sqrt{10}/10 \\ -3\sqrt{10}/10 & \sqrt{10}/10 \end{bmatrix}$$

```
D=[12, 0]
  [ 0,22]
>> expr=subst(expr,X,P*X1)
```

$$12\,{x_1}^2 + 22\,{y_1}^2 - 132$$

```
>> expr=expr/132
```

$${x_1}^2/11 + {y_1}^2/6 - 1$$

```
>> elipse(sqrt(11),sqrt(6),P)
```

6.3.5.
```
>> A=[4,-10;-10,25];
>> K=[-15,-6];
>> expr=simplify(X.'*A*X+K*X)
```

$$4\,x^2 - 20\,xy + 25\,y^2 - 15\,x - 6\,y$$

```
>> [P,D]=diagonal(A)
```

$$P = \begin{bmatrix} \frac{5}{29}\sqrt{29} & -\frac{2}{29}\sqrt{29} \\ \frac{2}{29}\sqrt{29} & \frac{5}{29}\sqrt{29} \end{bmatrix}$$

```
D =[0,  0]
   [0, 29]
>> expr=subst(expr,X,P*X1)
```

Cópia Digital

$29\,{y_1}^2 - 3\,\sqrt{29}x_1$

```
>> expr=expr/29
```

${y_1}^2 - \frac{3}{29}\,\sqrt{29}x_1$

```
>> parabx(3/(4*sqrt(29)),P)
```

6.3.6.
```
>> A=[9,3;3,1]; K=[-10*10^(1/2),10*10^(1/2)];
>> expr=simplify(X.'*A*X+K*X+90)
```

$9\,x^2 + 6\,xy + y^2 - 10\,\sqrt{10}x + 10\,\sqrt{10}y + 90$

```
>> [P,D]=diagonal(A)
```

$$P = \begin{bmatrix} \sqrt{10}/10 & 3\sqrt{10}/10 \\ -3\sqrt{10}/10 & \sqrt{10}/10 \end{bmatrix}$$

```
D =[0,  0]
   [0, 10]
>> expr=subst(expr,X,P*X1)
```

$10\,{y_1}^2 - 20\,y_1 - 40\,x_1 + 90$

```
>> expr=subst(expr,y1,y2+1)
```

$10\,{y_2}^2 + 80 - 40\,x_1$

```
>> expr=subst(expr,x1,x2+2)
```

$10\,{y_2}^2 - 40\,x_2$

```
>> expr=expr/10
```

${y_2}^2 - 4\,x_2$

Cópia Digital

```
>> paraby(1,P,[2;1])
```

6.3.7.
```
>> A=[5,-3;-3,5];
>> K=[-30*(2)^(1/2),18*(2)^(1/2)];
>> expr=simplify(X.'*A*X+K*X+82)
```

$5\,x^2 - 6\,xy + 5\,y^2 - 30\,\sqrt{2}x + 18\,\sqrt{2}y + 82$

```
>> [P,D]=diagonal(A)
```

$$P = \begin{bmatrix} \sqrt{2}/2 & -\sqrt{2}/2 \\ \sqrt{2}/2 & \sqrt{2}/2 \end{bmatrix}$$

```
D =[2, 0]
   [0, 8]
>> expr=subst(expr,X,P*X1)
```

$2\,{x_1}^2 + 8\,{y_1}^2 - 12\,x_1 + 48\,y_1 + 82$

```
>> X0=[3;-3];
>> expr=subst(expr,X1,X2+X0)
```

$2\,{x_2}^2 - 8 + 8\,{y_2}^2$

```
>> expr=expr/8
```

${x_2}^2/4 - 1 + {y_2}^2$

```
>> elipse(2,1,P,X0)
```

6.3.8.
```
>> A=[5,6;6,0];
>> K=[-12*(13)^(1/2),0];
>> expr=simplify(X.'*A*X+K*X-36)
```

$5\,x^2 + 12\,xy - 12\,\sqrt{13}x - 36$

```
>> [P,D]=diagonal(A)
```

Cópia Digital

$$P = \begin{bmatrix} 2/\sqrt{13} & 3/\sqrt{13} \\ -3/\sqrt{13} & 2/\sqrt{13} \end{bmatrix}$$

```
D =[-4, 0]
   [ 0, 9]
>> expr=subst(expr,X,P*X1)
```

$$-4\,{x_1}^2 + 9\,{y_1}^2 - 24\,x_1 - 36\,y_1 - 36$$

```
>> X0=[-3;2];
>> expr=subst(expr,X1,X2+X0)
```

$$-4\,{x_2}^2 - 36 + 9\,{y_2}^2$$

```
>> expr=expr/36
```

$$-{x_2}^2/9 - 1 + {y_2}^2/4$$

```
>> hiperby(2,3,P,X0)
```

6.3.9.
```
>> A=[6,-2;-2,9];
>> K=[-4*5^(1/2),-18*5^(1/2)];
>> expr=simplify(X.'*A*X+K*X-5)
```

$$6\,x^2 - 4\,xy + 9\,y^2 - 4\,\sqrt{5}x - 18\,\sqrt{5}y - 5$$

```
>> [P,D]=diagonal(A)
```

$$P = \begin{bmatrix} 2/\sqrt{5} & -1/\sqrt{5} \\ 1/\sqrt{5} & 2/\sqrt{5} \end{bmatrix}$$

```
D =[5,  0]
   [0, 10]
>> expr=subst(expr,X,P*X1)
```

$$5\,{x_1}^2 + 10\,{y_1}^2 - 26\,x_1 - 32\,y_1 - 5$$

```
>> X0=[26/10;32/20];
>> expr=subst(expr,X1,X2+X0)
```

Cópia Digital

$5\,{x_2}^2 - \frac{322}{5} + 10\,{y_2}^2$

```
>> expr=expr*5/322
```

$\frac{25}{322}\,{x_2}^2 - 1 + \frac{25}{161}\,{y_2}^2$

```
>> elipse(sqrt(322)/5,sqrt(161)/5,P,X0)
```

6.3.10.
```
>> A=[1,3^(1/2);3^(1/2),-1];
>> K=[6,0];
>> expr=simplify(X.'*A*X+K*X)
```

$x^2 + 2\,xy\sqrt{3} - y^2 + 6\,x$

```
>> [P,D]=diagonal(A)
```

$$P = \begin{bmatrix} \sqrt{3}/2 & -1/2 \\ 1/2 & \sqrt{3}/2 \end{bmatrix}$$

```
D =[ 2, 0]
   [ 0,-2]
>> expr=subst(expr,X,P*X1)
```

$2\,{x_1}^2 - 2\,{y_1}^2 + 3\,\sqrt{3}x_1 - 3\,y_1$

```
>> X0=[-3*3^(1/2)/4;-3/4];
>> expr=subst(expr,X1,X2+X0)
```

$2\,{x_2}^2 - 9/4 - 2\,{y_2}^2$

```
>> expr=expr*4/9
```

$\frac{8}{9}\,{x_2}^2 - 1 - \frac{8}{9}\,{y_2}^2$

```
>> hiperbx(3/sqrt(8),3/sqrt(8),P,X0)
```

Cópia Digital

6.3.11.
```
>> A=[8,-8;-8,8];
>> K=[33*2^(1/2),-31*2^(1/2)];
>> expr=simplify(X.'*A*X+K*X+70)
```

$$8\,x^2 - 16\,xy + 8\,y^2 + 33\,\sqrt{2}x - 31\,\sqrt{2}y + 70$$

```
>> [P,D]=diagonal(A)
```

$$P = \begin{bmatrix} \sqrt{2}/2 & -\sqrt{2}/2 \\ \sqrt{2}/2 & \sqrt{2}/2 \end{bmatrix}$$

```
D =[0,  0]
   [0, 16]
>> expr=subst(expr,X,P*X1)
```

$$16\,{y_1}^2 + 2\,x_1 - 64\,y_1 + 70$$

```
>> expr=subst(expr,y1,y2+2)
```

$$16\,{y_2}^2 + 6 + 2\,x_1$$

```
>> expr=subst(expr,x1,x2-3)
```

$$16\,{y_2}^2 + 2\,x_2$$

```
>> expr=expr/16
```

$${y_2}^2 + x_2/8$$

```
>> parabx(-1/32,P,[-3;2])
```

6.3.12.
```
>> A=[1,-3;-3,-7];
>> K=[10,2];
>> expr=simplify(X.'*A*X+K*X+9)
```

$$x^2 - 6\,xy - 7\,y^2 + 10\,x + 2\,y + 9$$

```
>> [P,D]=diagonal(A)
```

Cópia Digital

$$P = \begin{bmatrix} 1/\sqrt{10} & -3/\sqrt{10} \\ 3/\sqrt{10} & 1/\sqrt{10} \end{bmatrix}$$

```
D =[-8,  0]
   [ 0,  2]
>> expr=subst(expr,X,P*X1)
```

$$-8\,{x_1}^2 + 2\,{y_1}^2 + \frac{8}{5}\sqrt{10}x_1 - \frac{14}{5}\sqrt{10}y_1 + 9$$

```
>> X0=[1/10^(1/2);7/10^(1/2)];
>> expr=subst(expr,X1,X2+X0)
```

$$-8\,{x_2}^2 + 2\,{y_2}^2$$

```
>> hiperby(4,1,P,X0,'d')
```

Esta é uma cônica degenerada. A equação representa as duas retas $y''^2 = 4x''^2$, ou $y'' = \pm 2x''$.

Cópia Digital

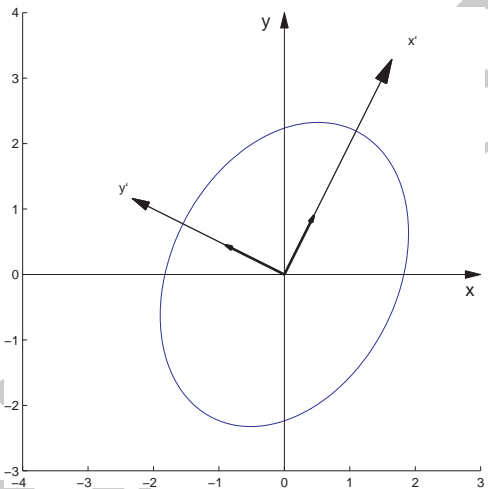

Cópia digital

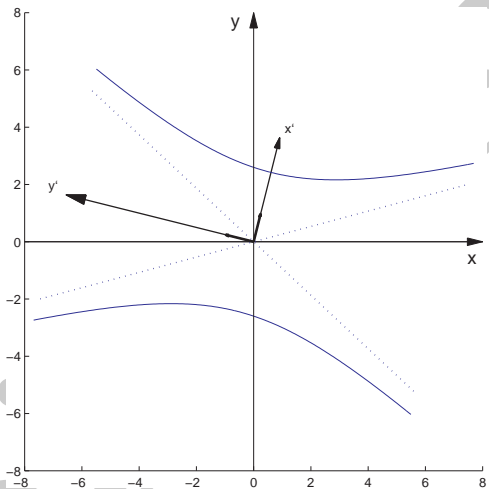

Cópia digital

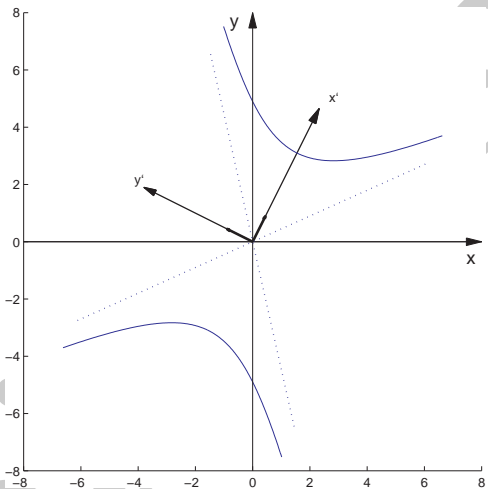

Cópia digital

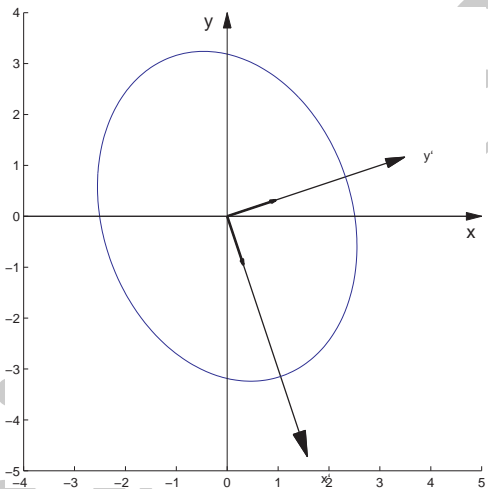

Cópia digital

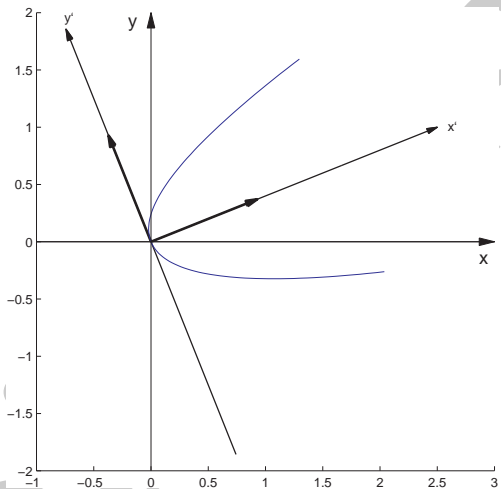

Cópia digital

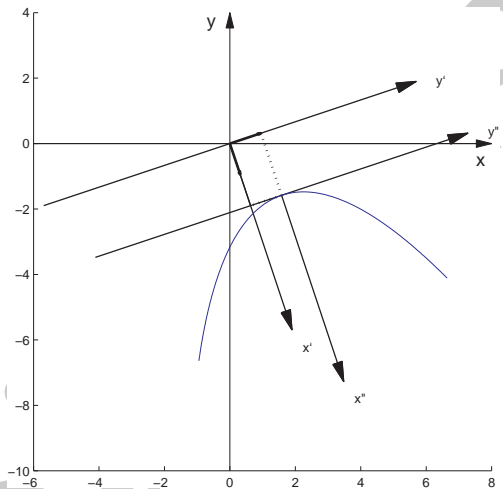

Cópia digital

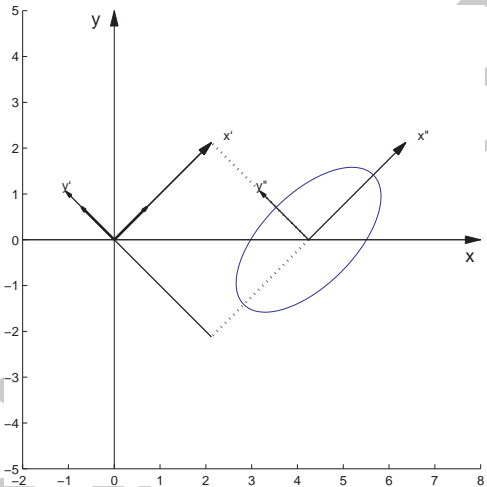

Cópia digital

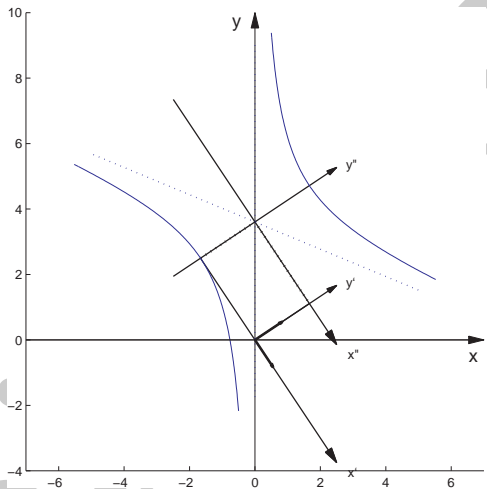

Cópia digital

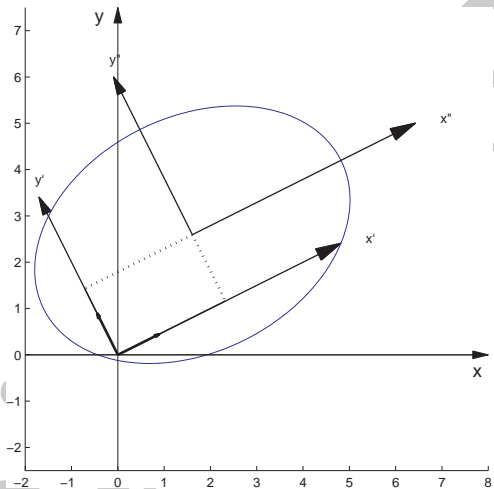

Cópia digital

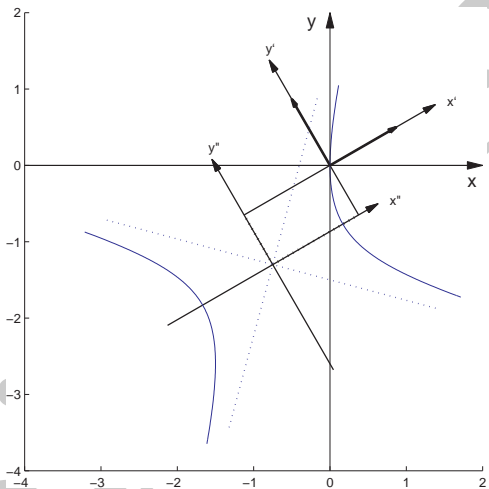

Cópia digital

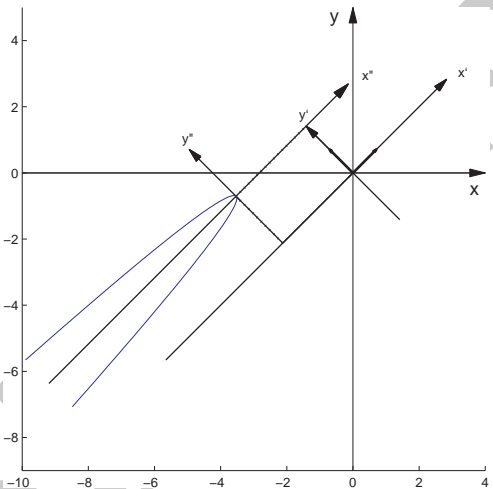

Cópia digital

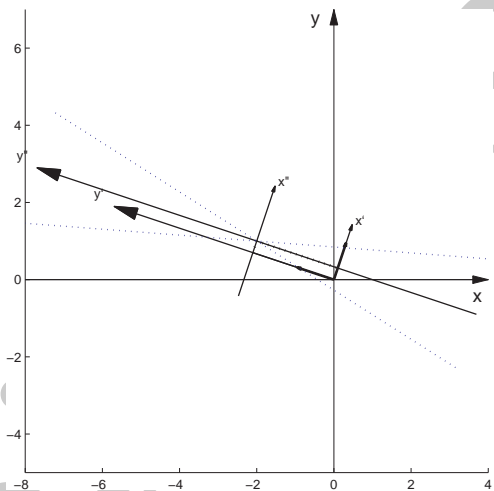

Cópia digital

Bibliografia

[1] Howard Anton e Chris Rorres: *Álgebra Linear com Aplicações*. Bookman, São Paulo, 8a. edição, 2001.

[2] José L. Boldrini, Sueli I. R. Costa, Vera L. Figueiredo e Henry G. Wetzler: *Álgebra Linear*. Ed. Harbra Ltda., São Paulo, 3a. edição, 1986.

[3] Paulo Boulos e Ivan de C. e Oliveira: *Geometria Analítica - um tratamento vetorial*. Makron Books, São Paulo, 3a. edição, 2005.

[4] Frederico F. C., filho: *Introdução ao MATLAB*. Departamento de Ciência da Computação - UFMG, Belo Horizonte, Fevereiro de 2000.

[5] Carlos A. Callioli, Hygino H. Domingues e Roberto C. F. Costa: *Álgebra Linear e Aplicações*. Atual Editora, São Paulo, 6a. edição, 1995.

[6] Adilson Gonçalves e Rita M. L. de Souza: *Introdução à Álgebra Linear*. Edgard Blücher, Rio de Janeiro, 1977.

[7] Alésio de Caroli, Carlos A. Callioli e Miguel O. Feitosa: *Matrizes, Vetores, Geometria Analítica*. Nobel, São Paulo, 1976.

[8] João Pitombeira de Carvalho: *Álgebra Linear - Introdução*. Livros Técnicos e Científicos Editora S.A., Rio de Janeiro, 2a. edição, 1977.

[9] John B. Fraleigh e Raymond A. Beauregard: *Linear Algebra*. Addison Wesley, Reading, Massachusetts, 3a. edição, 1995.

Cópia Digital

[10] Stephen H. Friedberg, Arnold J. Insel e Lawrence E. Spence: *Linear Algebra*. Prentice Hall, Upper Saddle River, New Jersey, 3a. edição, 1997.

[11] Emília Giraldes, Vitor H. Fernandes e Maria P. M Smith: *Curso de Álgebra Linear e Geometria Analítica*. Mc Graw Hill, Lisboa, 1995.

[12] G. H. Golub e C. F. Van Loan: *Matrix Computations*. Johns Hopkins U.P., Baltimore, 3a. edição, 1996.

[13] Stanley I. Grossman: *Elementary Linear Algebra*. Saunders College Publishing, New York, 5a. edição, 1994.

[14] David R. Hill e David E. Zitarelli: *Linear Algebra Labs with MATLAB*. Macmillan Publishing Company, New York, 1994.

[15] Morris W. Hirsch e Stephen Smale: *Differential Equations, Dynamical Systems and Linear Algebra*. Academic Press, Inc., New York, 1974.

[16] Kenneth Hoffman e Ray Kunze: *Álgebra Linear*. Livros Técnicos e Científicos Ed. S.A., Rio de Janeiro, 3a. edição, 1979.

[17] Bernard Kolman e David R. Hill: *Introdução à Álgebra Linear com Aplicações*. LTC, Rio de Janeiro, 8a. edição, 2008.

[18] Serge Lang: *Introduction to Linear Algebra*. Springer, New York, 2a. edição, 1986.

[19] Serge Lang: *Linear Algebra*. Springer Verlag, New York, 3a. edição, 1987.

[20] David C. Lay: *Álgebra Linear e suas Aplicações*. Livros Técnicos e Científicos Editora S.A., Rio de Janeiro, 2a. edição, 1999.

[21] Steven Leon, Eugene Herman e Richard Faulkenberry: *ATLAST Computer Exercises for Linear Algebra*. Prentice Hall, Upper Saddle River, New Jersey, 1996.

[22] Steven J. Leon: *Álgebra Linear com Aplicações*. Livros Técnicos e Científicos Editora S.A., Rio de Janeiro, 5a. edição, 1998.

Cópia Digital

[23] Elon L. Lima: *Coordenadas no Espaço*. SBM, Rio de Janeiro, 1993.

[24] Elon L. Lima: *Álgebra Linear*. IMPA, Rio de Janeiro, 2a. edição, 1996.

[25] Elon L. Lima: *Geometria Analítica e Álgebra Linear*. IMPA, Rio de Janeiro, 2008.

[26] Seymour Lipschutz: *Álgebra Linear*. McGraw-Hill, São Paulo, 3a. edição, 1994.

[27] Mathworks Inc.: *Student Edition of MATLAB Version 5 for Windows*. Prentice Hall, Upper Saddle River, New Jersey, 1997.

[28] Carl D. Meyer: *Matrix Analysis and Applied Linear Algebra*. SIAM, Philadelphia, 2000.

[29] Ben Noble e James W. Daniel: *Applied Linear Algebra*. Prentice Hall, Upper Saddle River, New Jersey, 3a. edição, 1988.

[30] Nathan M. dos Santos: *Vetores e Matrizes*. Thomson, São Paulo, 4a. edição, 2007.

[31] Reginaldo J. Santos: *Álgebra Linear e Aplicações*. Imprensa Universitária da UFMG, Belo Horizonte, 2012.

[32] Reginaldo J. Santos: *Introdução à Álgebra Linear*. Imprensa Universitária da UFMG, Belo Horizonte, 2012.

[33] Reginaldo J. Santos: *Matrizes Vetores e Geometria Analítica*. Imprensa Universitária da UFMG, Belo Horizonte, 2012.

[34] Shayle R. Searle: *Matrix Algebra Useful for Statistics*. John Wiley and Sons, New York, 1982.

[35] Georgi E. Shilov: *Linear Algebra*. Dover Publications Inc., New York, 1977.

[36] Carl P. Simon e Lawrence Blume: *Mathematics for Economists*. W. W. Norton and Co. Inc., New York, 1994.

[37] Alfredo Steinbruch e Paulo Winterle: *Álgebra Linear*. Makron Books, São Paulo, 2a. edição, 1987.

[38] Alfredo Steinbruch e Paulo Winterle: *Geometria Analítica*. Makron Books, São Paulo, 2a. edição, 1987.

[39] Gilbert Strang: *Linear Algebra and its Applications*. Harcourt Brace Jovanovich, Inc., Orlando, 3a. edição, 1988.

Cópia Digital

[40] Gilbert Strang: *Introduction to Linear Algebra*. Wellesley-Cambridge Press, Wellesley, 1993.

Cópia Digital

Índice Alfabético

Ângulo
- entre planos, 247
- entre reta e plano, 275
- entre retas, 245
- entre vetores, 165

Assíntota, 444
Autoespaço, 396
Autovalor(es), 388
Autovetor(es), 388
`axiss`, 155, 176, 200

Base
- canônica, 316, 352
- de subespaço, 315
- ortogonal, 352
- ortonormal, 352

`box`, 155, 176, 200

Cadeia de Markov, 15, 404
Círculo, 438
`clf`, 64
Cofator de um elemento, 99, 100
Combinação linear, 103, 151, 196, 282
Complemento ortogonal, 358
Cônicas, 415, 430
- (não) degeneradas, 430
- identificação de, 430, 459

Conjugado de uma matriz, 426

Decomposição polar de uma matriz, 424
Dependência linear, 289
Desigualdade de Cauchy-Schwarz, 343
Desigualdade triangular, 343
`desvet`, 155, 175, 200
`det`, 122
Determinante, 98
- de Vandermonde, 123
- desenvolvimento em cofatores do, 101, 106
- expansão em cofatores do, 101
- propriedades do, 103

`detopelp`, 122
`diag`, 21

Cópia Digital

`diagonal`, 465
Diagonalização
de matrizes, 386
de matrizes simétricas, 415
Dimensão, 318
Distância
de um ponto a um plano, 256
de um ponto a uma reta, 259
de uma reta a um plano, 275
entre dois planos, 264
entre dois pontos, 164
entre duas retas, 264

`eig`, 411
Eixo(s)
da elipse, 438
`eixos`, 65, 155, 176, 200
Elipse, 430
excentricidade da, 438
`elipse`, 466
Equação (equações)
da reta, 224
geral do plano, 206
linear, 30
na forma simétrica da reta, 237
paramétricas da reta, 226
paramétricas do plano, 220
vetorial da reta, 226
Escalar, 4
`escalona`, 65
Espaço (espaços)
$\mathbb{R}^n$, 278
solução, 308
vetoriais, 282
Excentricidade
da elipse, 438
da hipérbole, 446
`eye`, 21

Foco(s)
da elipse, 434
da Hipérbole, 442
da parábola, 450

Geradores, 313
Gerar, 313
Gram-Schmidt (processo de ortogonalização), 352
Grandezas vetoriais, 130

Hipérbole, 440
`hiperbx`, 466
`hiperby`, 466

Identidade de Lagrange, 201
Identidade polar, 357
Identificação de cônicas, 430, 459
Independência linear, 289
Interpolação polinomial, 88
`inv`, 411

LD, 289
Lei do paralelogramo, 357
Lei dos cossenos, 176

Cópia Digital

LI, 289
lin, 243
lineplan, 244
lineseg, 155, 176, 200

Matriz (matrizes), 1
(definida) positiva, 424
escalonada, 38
escalonada reduzida, 37
anti-simétrica, 26
aumentada, 32
coluna, 2, 147, 280
coluna de, 1
companheira, 124, 413
conjugado de, 426
de rotação, 368, 424
de transição, 15
de Vandermonde, 90
decomposição polar de, 424
determinante de, 98
diagonal, 23, 96
diagonal (principal) de, 2
diagonalizável, 386
diferença entre, 13
do sistema linear, 31
elementar, 51
elemento de, 2
entrada de, 2
equivalente por linhas, 44
identidade, 10
iguais, 3
inversa de, 70
invertível, 70
linha, 2, 147, 280
linha de, 1
múltiplo escalar de, 4
multiplicação por escalar, 4
não invertível, 70
nilpotente, 27, 412
nula, 10
ortogonal, 363, 417
potência, 13
produto de, 5
propriedades de, 9
quadrada, 2
raiz quadrada de, 424
semelhantes, 412
simétrica, 26
singular, 70
soma de, 3
submatriz principal de, 424
traço de, 27
transposta de, 8
triangular inferior, 102
triangular superior, 123
matvand, 65
Menor de um elemento, 98
Método de Gauss, 43
Método de Gauss-Jordan, 39
Mudança de coordenadas, 359
Múltiplo escalar, 4, 136, 280

Cópia Digital

no, 175
Norma de um vetor, 162, 341
Notação de somatório, 6, 9, 28
numeric, 21, 411

oe, 64
opel, 64
Operação elementar, 32

Parábola, 448
parabx, 466
paraby, 466
pe, 175
Pivô, 34
Plano (planos), 206
    vetor normal do, 206
    concorrentes, 302
    equação geral do, 206
    equações paramétricas do, 220
    mediador, 273
    paralelos, 302
plotci, 65
plotf1, 65
po, 155, 176, 200
Polinômio característico, 390
poline, 243
poly2sym, 64
poly2sym2, 65
Pontos
    colineares, 154
    coplanares, 195
Posições relativas
    de dois planos, 302
    de duas retas, 300
    de plano e reta, 304
Processo de ortogonalização de Gram-Schmidt, 352
Produto
    vetorial em $\mathbb{R}^n$, 358
    escalar ou interno, 166, 341
        propriedades do, 170
    misto, 190
    vetorial, 178
        propriedades do, 182
    vetorial duplo, 202
Projeção ortogonal, 171, 346
Projeção ortográfica, 371
pv, 200

Raiz quadrada de uma matriz, 424
randi, 21, 411
Regra da mão direita, 180
Regra de Cramer, 116
Reta (retas), 224
    concorrentes, 245
    diretriz da parábola, 450
    equação vetorial da, 226
    equações na forma simétrica da, 237
    equações paramétricas da, 226
    geratriz do cone, 438
    paralelas, 245
    reversas, 245
    vetor diretor da, 226

Cópia Digital

`rota`, 156, 176, 200
Rotação, 368

Segmento (de reta) orientado, 130
Sistema de coordenadas, 361
    cartesianas, 138
    retangulares, 138
    retangulares no espaço, 142
Sistema de equações lineares, 30
Sistema homogêneo, 47
    solução trivial de, 47
Sistema(s) linear(es), 30
    conjunto solução de, 31
    consistente, 63
    equivalentes, 34
    homogêneo, 47
    solução (geral) de, 31
Solução
    geral de sistema linear, 31
    trivial de sistema homogêneo, 47
`solve`, 21
Soma de subespaços, 331
Subespaço(s), 308
    dimensão de, 318
    gerado por, 313
    soma de, 331
Submatriz principal, 424
`subs`, 64
`subst`, 466
`sym`, 21, 411
`syms`, 20
`tex`, 155, 176, 200
Translação, 370

Variáveis livres, 42
Vértice(s)
    da elipse, 438
    da hipérbole, 446
    da parábola, 454
Vetor (vetores), 2, 130, 279
    ângulo entre, 165
    canônicos, 184
    colineares, 136
    combinação linear de, 282
    componentes de, 138, 142, 144, 147
    comprimento de, 162
    coplanares, 195
    de estado, 15
    diferença de, 134, 280
    geradores, 313
    iguais, 279
    independência linear de, 289
    linearmente (in)dependentes, 289
    multiplicação por escalar, 136, 140, 146, 280
    múltiplo escalar, 136, 280
    norma de, 162, 341
    normal ao plano, 206
    nulo, 134, 280
    ortogonais, 165, 344
    paralelos, 136
    produto escalar ou interno de, 166, 341
    produto misto de, 190

Cópia Digital

produto vetorial de, 178
simétrico, 134, 280
soma de, 132, 140, 146, 280
unitário, 164, 352
unitários, 351

`zeros`, 21
`zoom3`, 156, 176, 200

Cópia Digital